เล่ม 1

ติวลูกเตรียมสอบ

คู่มือเตรียมสอบเข้า ป.1 โรงเรียนในเครือสาธิต

ใช้เป็นแนวข้อสอบเซาน์โรงเรียนในเครือคาทอลิก

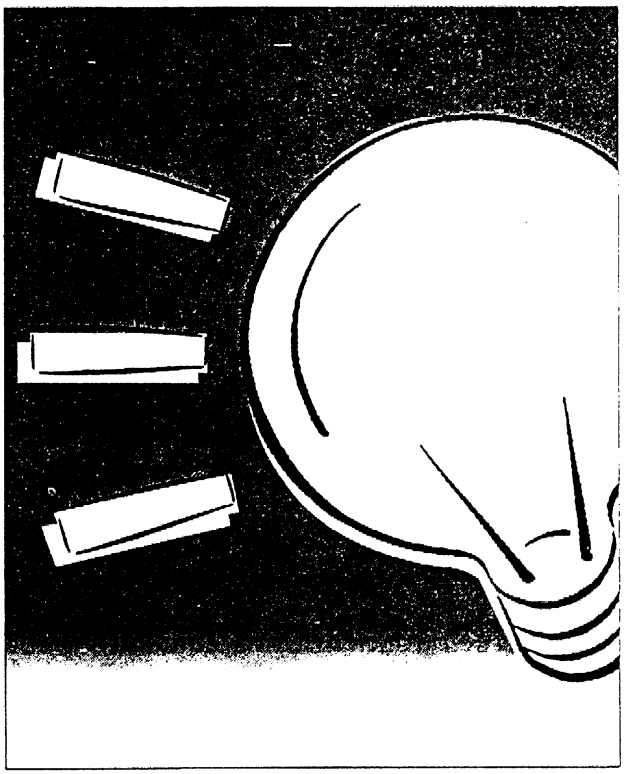

จัดทำโดย

สำนักพิมพ์ พาสพับลิชชิ่ง

PASS PUBLISHING

ชื่อ..... นามสกุล .....

สารบัญ

		หน้า
ตอนที่ 1	**ความรู้ทางคณิตศาสตร์**	4
	จงขีด ✓ ข้อที่มีจำนวนพระอาทิตย์เท่ากับไม้บล็อก	5-8
	จงขีด ✓ ข้อที่มีจำนวนเท่ากับภาพในช่องแรก	9-10
	จง ○ ข้อที่มีจำนวนมากกว่าภาพในช่องแรก	11-12
	จงขีด ✓ ข้อที่มีจำนวนน้อยกว่าภาพในช่องแรก	13-14
	จง ✗ ข้อที่มีจำนวนใกล้เคียงกับภาพในช่องแรก	15-16
	อ่านคำถามแต่ละข้อให้นักเรียนฟังแล้วให้ ✓ ทับข้อที่ถูกต้อง	17-26
	จงนับจำนวนกล่องสีขาวที่สัมผัสกับกล่องสีเทาแล้ว ✗ ข้อที่ถูก	27-31
	จงขีด ✓ ข้อที่มีสัตว์ตรงกับจำนวนรอยเท้าในช่องแรก	32-36
ตอนที่ 2	**การจัดลำดับภาพต่อเนื่อง**	37
	จงขีด ✓ ข้อที่มีภาพต่อเนื่องที่นำมาเติมในช่องว่างได้	38-42
	จงเติมจุดใน □□ ให้ถูกต้อง	43-47
ตอนที่ 3	**การหาภาพที่สมบูรณ์**	48
	จง ✗ ข้อที่มีชิ้นส่วนที่นำมาเติมภาพที่กำหนดได้พอดี	49-58
	จงขีด ✓ ข้อที่เป็นรูปเต็มของภาพแรกเมื่อกางกระดาษออก	59-62
	จงขีด ✓ ข้อที่พับแล้วได้กล่องเหมือนภาพในช่องแรก	63-67
ตอนที่ 4	**การเปรียบเทียบ ปริมาณ น้ำหนัก ระยะทาง พื้นที่ว่าง**	68
	จงหาความสัมพันธ์ของปริมาณน้ำที่กำหนดในภาพแรกโดย ✓ หน้าข้อ	69-73
	จงขีด ✓ ข้อที่น้ำหนักสัมพันธ์กับภาพในช่องแรก	74-78
	จงขีด ✓ ข้อที่มีระยะทางยาวเท่ากับภาพในช่องแรก	79-83
	จงขีด ✓ ข้อที่มีพื้นที่ว่าง เท่ากับภาพแรก	84-88
ตอนที่ 5	**ความรู้เรื่องเวลาและนาฬิกา**	89
	จงขีด ✓ ข้อที่นาฬิกาบอกเวลาตามภาพที่กำหนดในช่องแรก	90-93
เฉลย		94-96

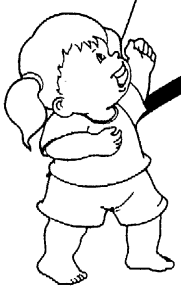

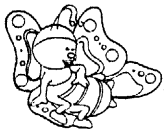

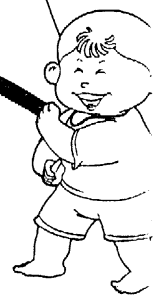

6

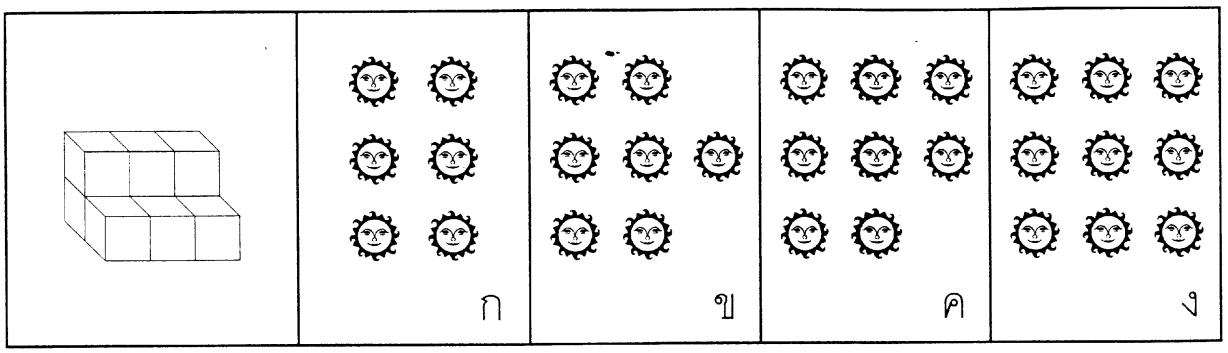

7

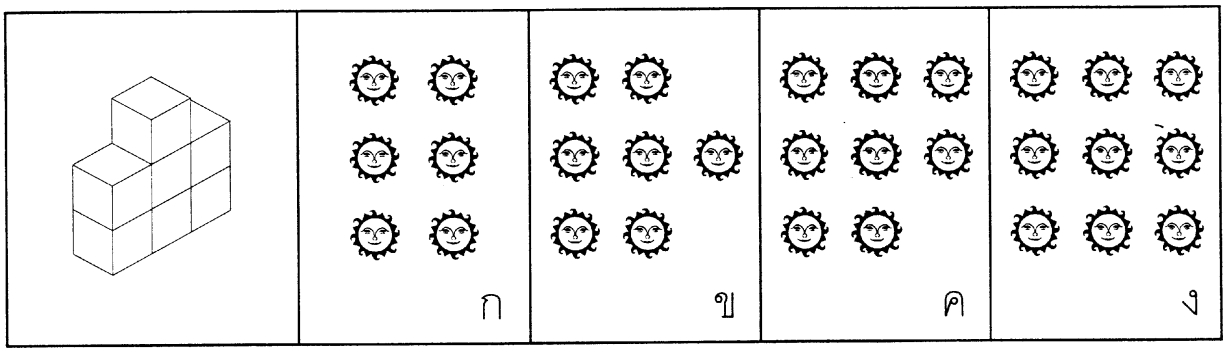

8

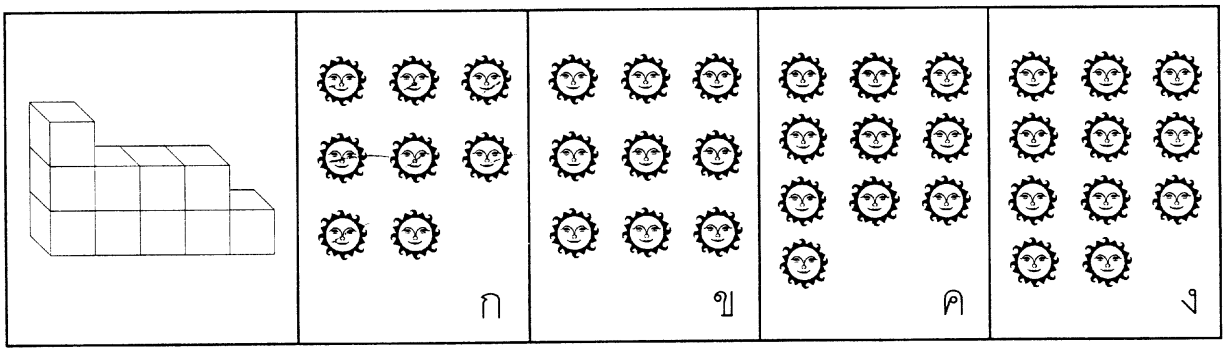

9

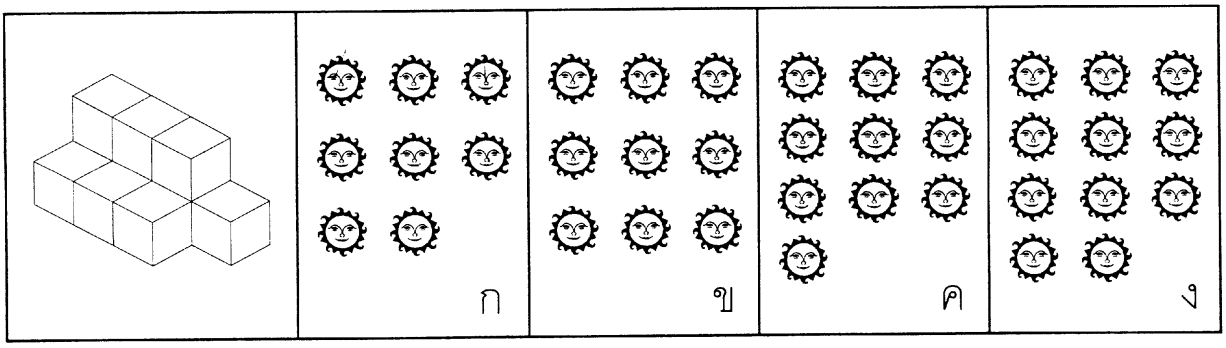

10

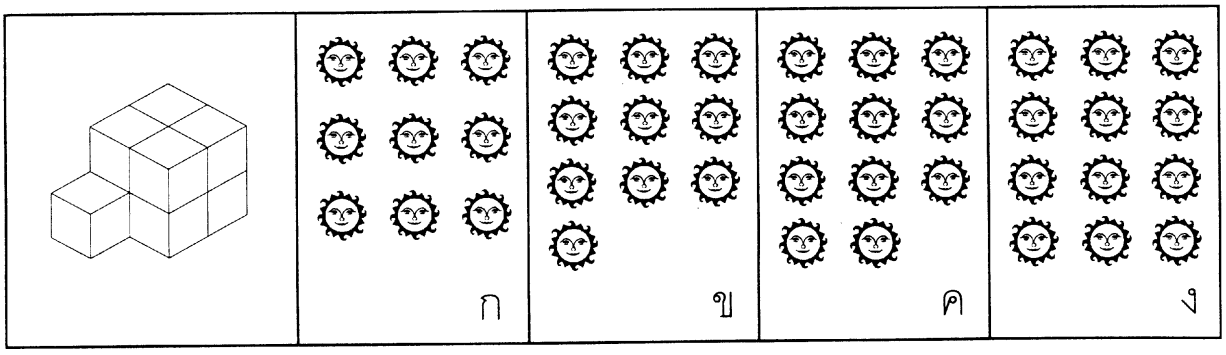

จงขีด ✓ ข้อที่มีจำนวนพระอาทิตย์เท่ากับไม้บล็อก

1

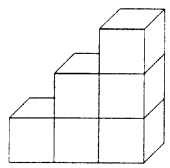

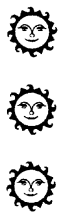
ก

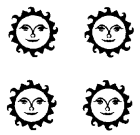
ข

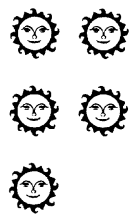
ค

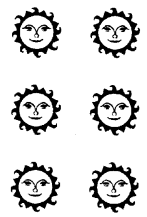
ง

2

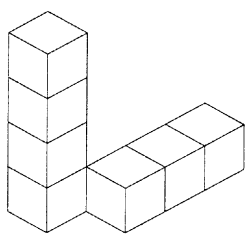

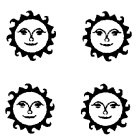
ก

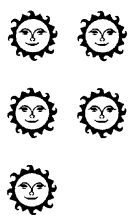
ข

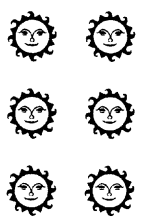
ค

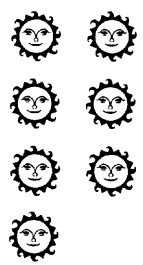
ง

3

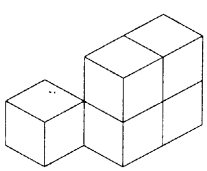

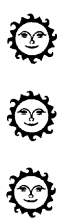
ก

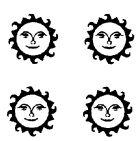
ข

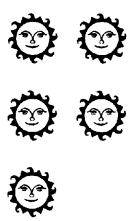
ค

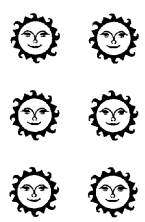
ง

4

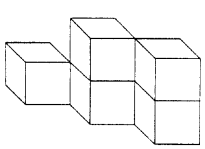

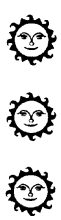
ก

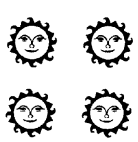
ข

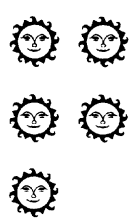
ค

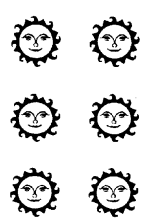
ง

5

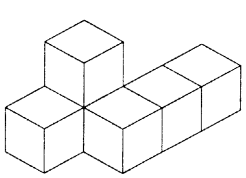

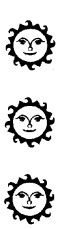
ก

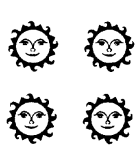
ข

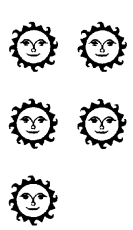
ค

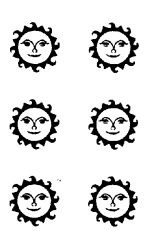
ง

11

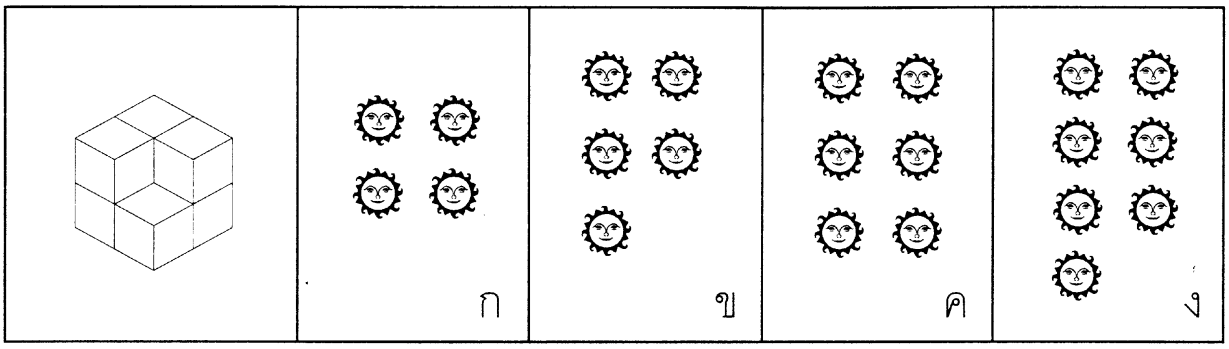

12

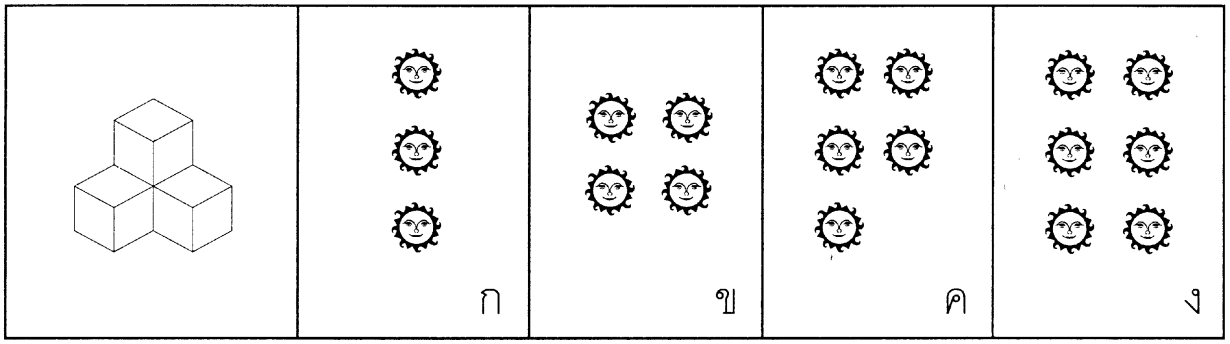

13

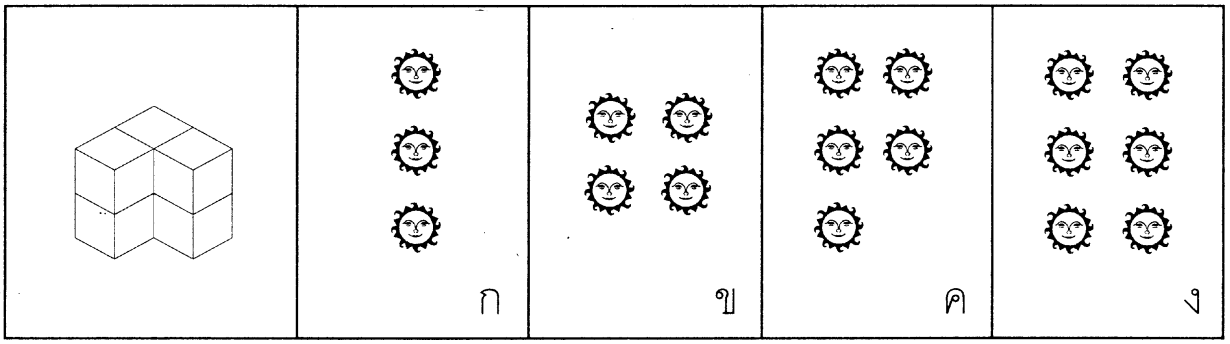

14

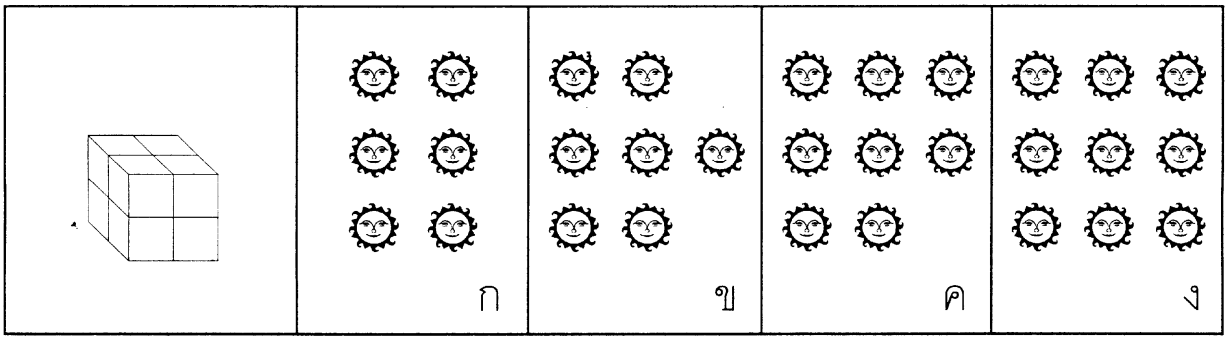

15

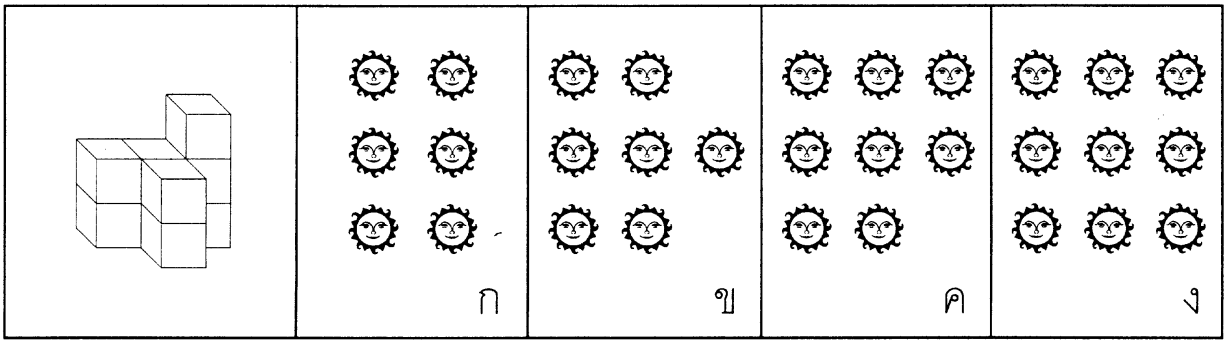

16

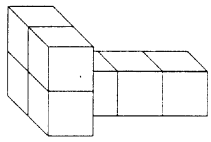

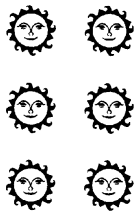
ก

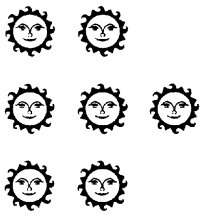
ข

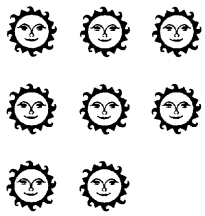
ค

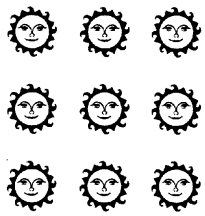
ง

17

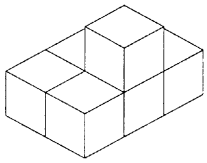

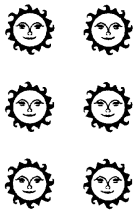
ก

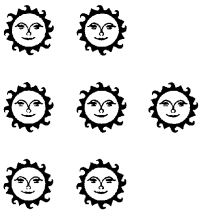
ข

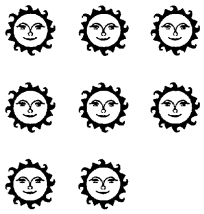
ค

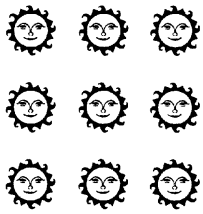
ง

18

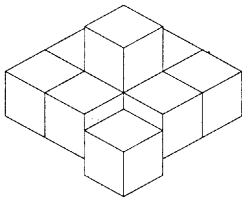

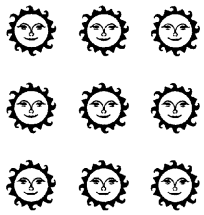
ก

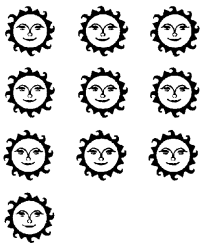
ข

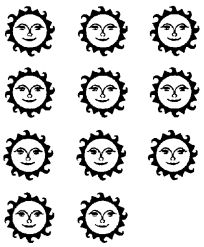
ค

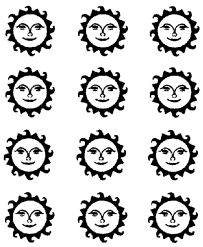
ง

19

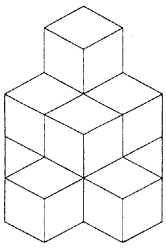

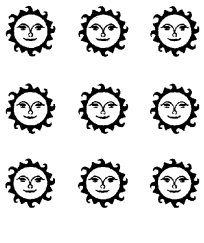
ก

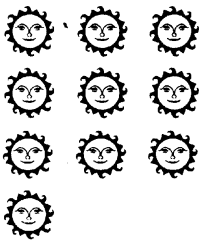
ข

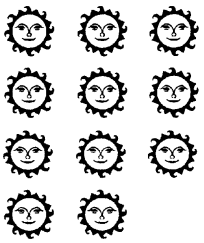
ค

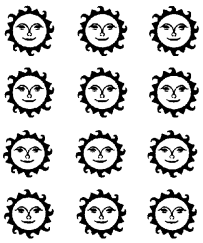
ง

20

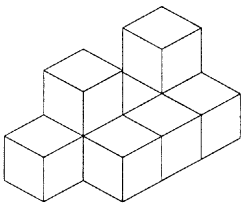

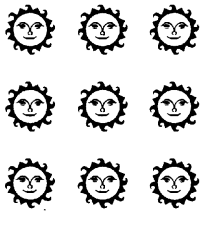
ก

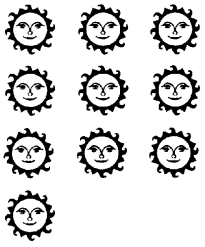
ข

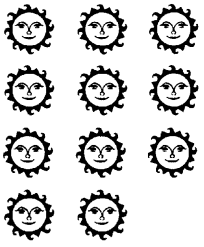
ค

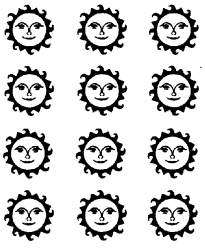
ง

จงขีด ✔ ข้อที่มีจำนวนเท่ากับภาพในช่องแรก

1

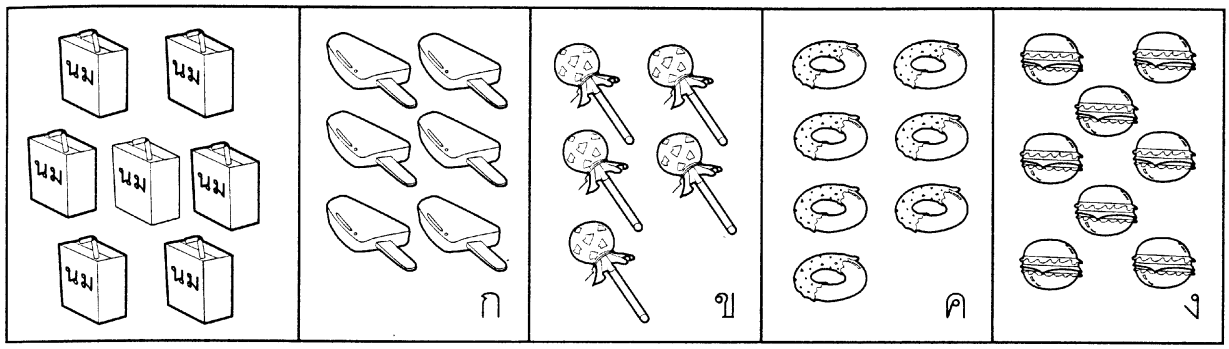

2

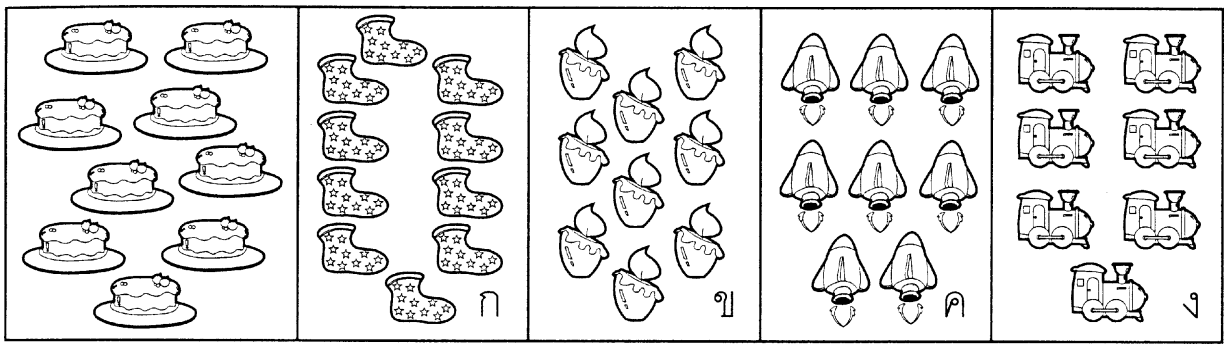

3

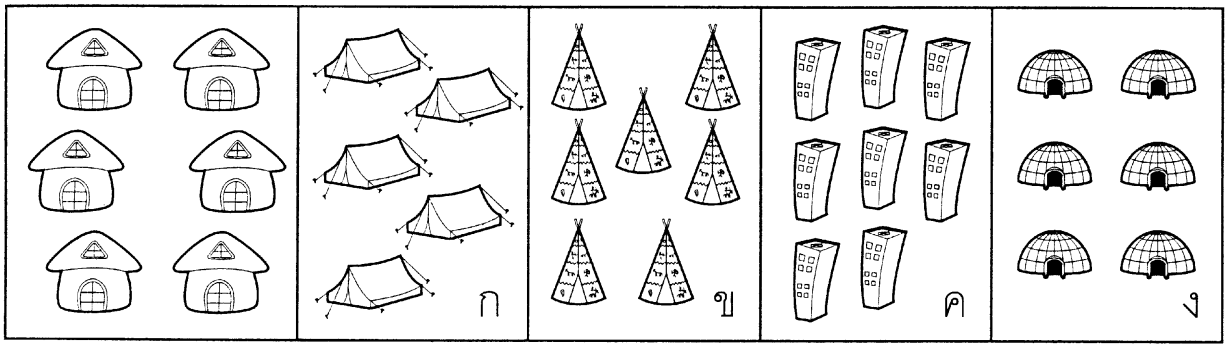

4

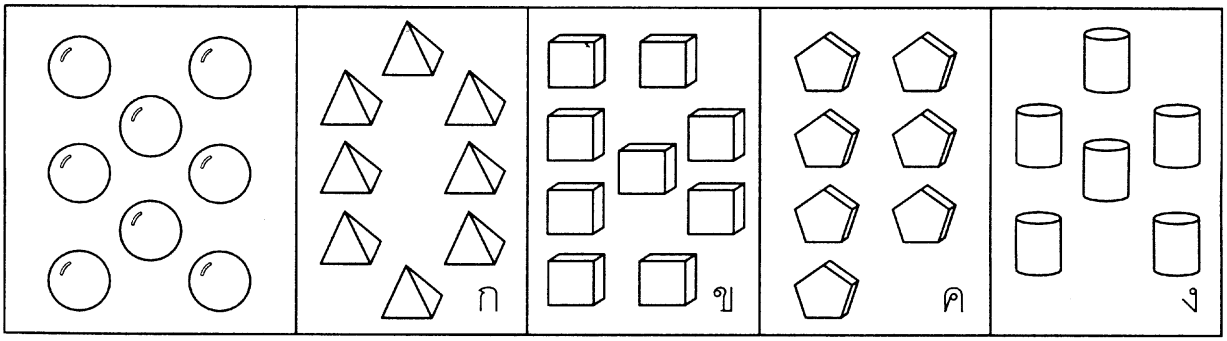

5

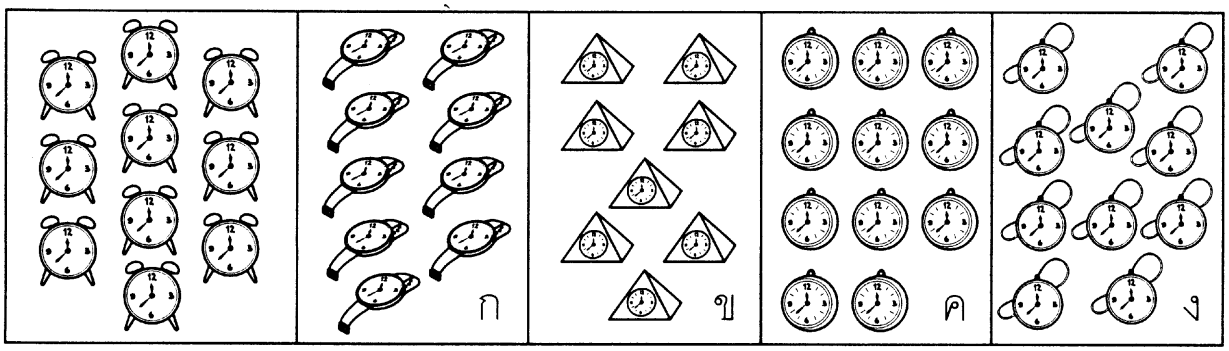

6

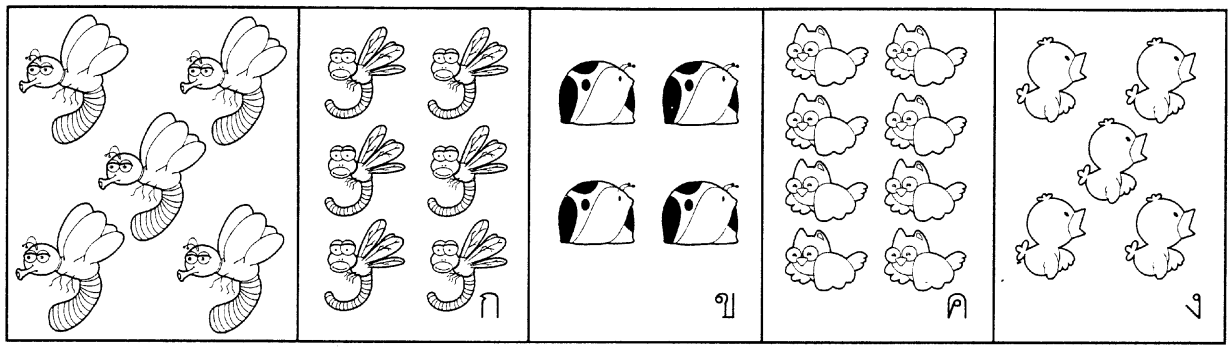

7

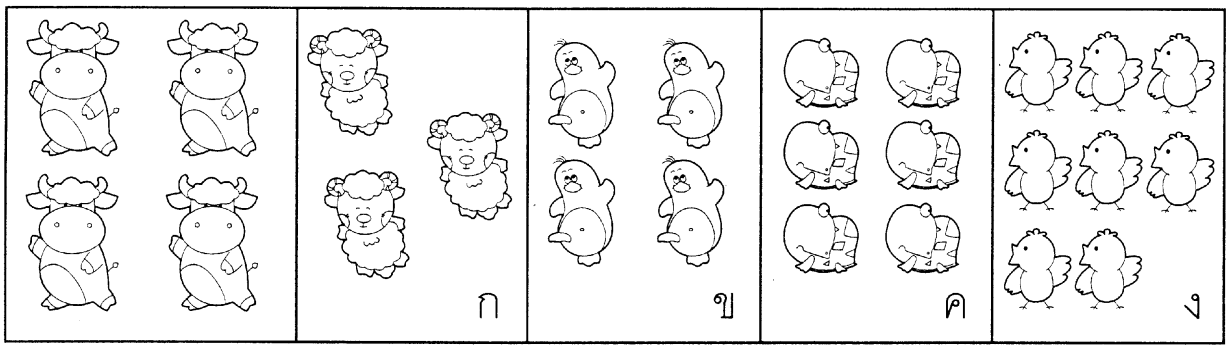

8

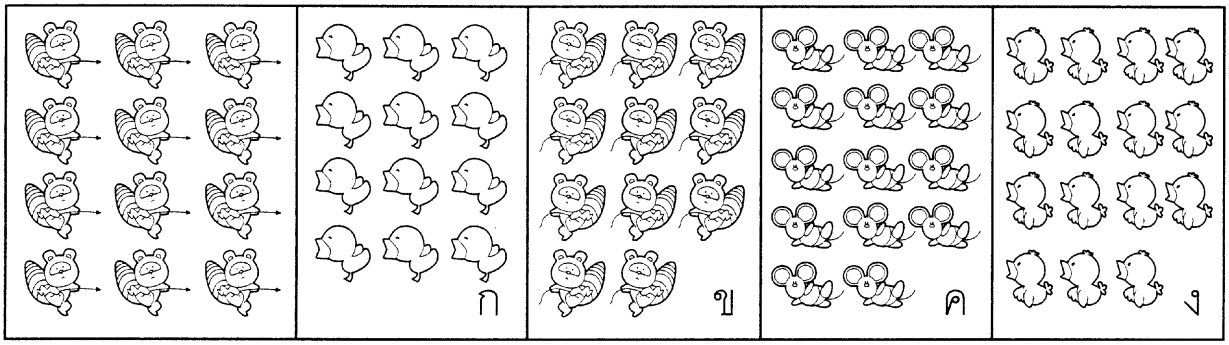

9

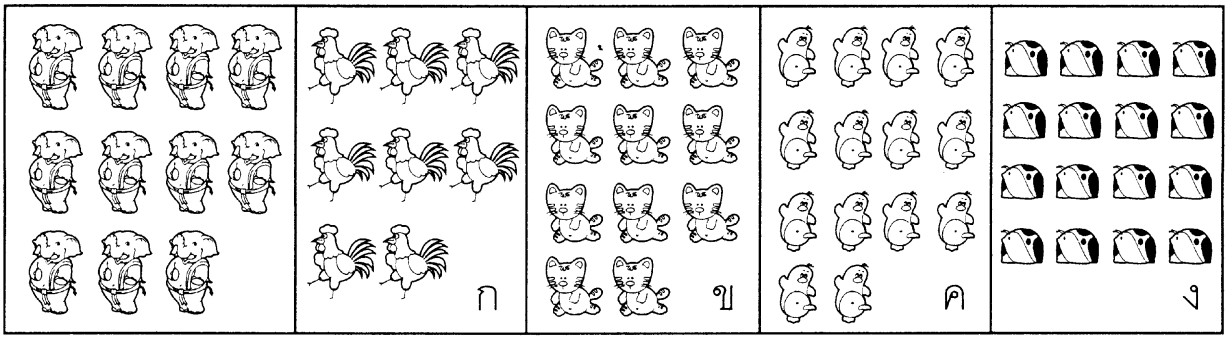

10

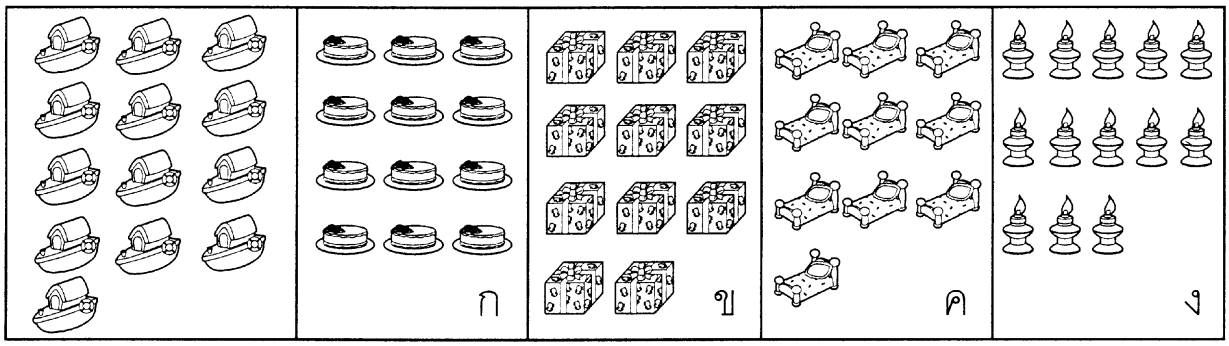

จง ◯ ข้อที่มีจำนวนมากกว่าภาพในช่องแรก

1

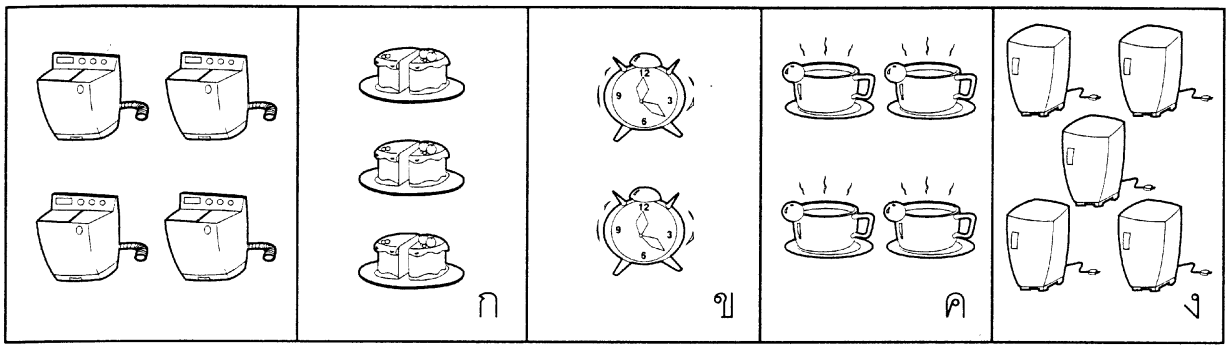

2

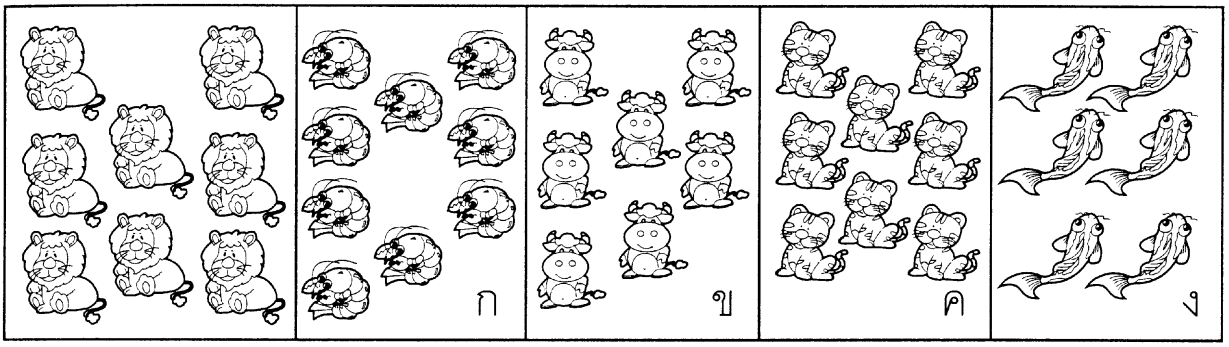

3

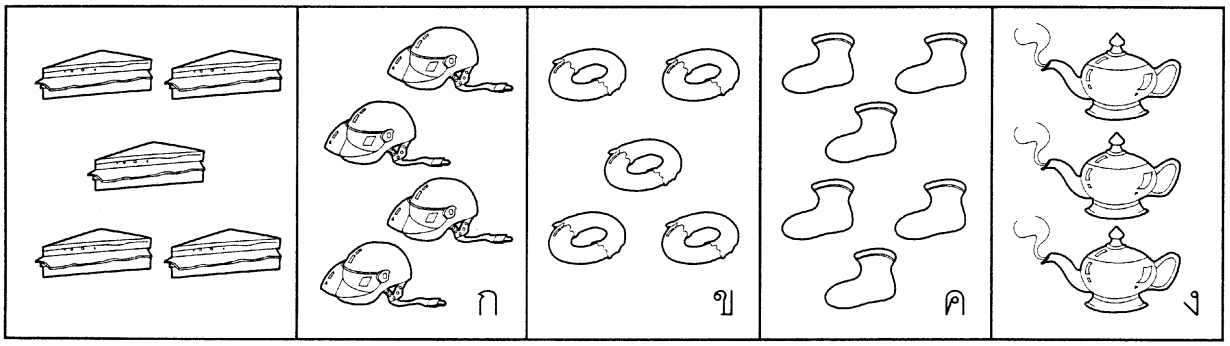

4

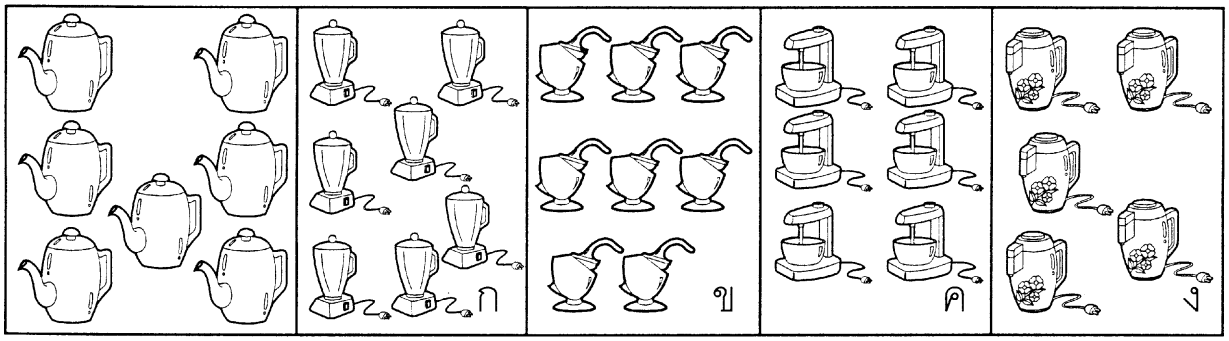

5

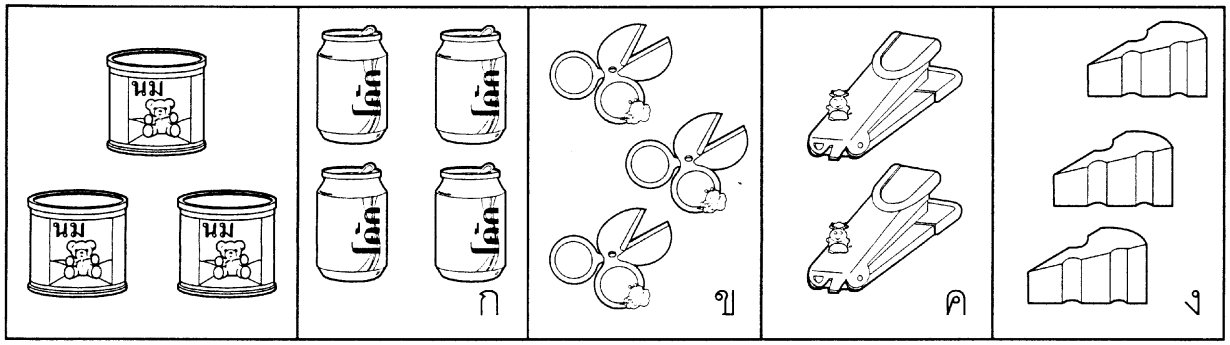

6

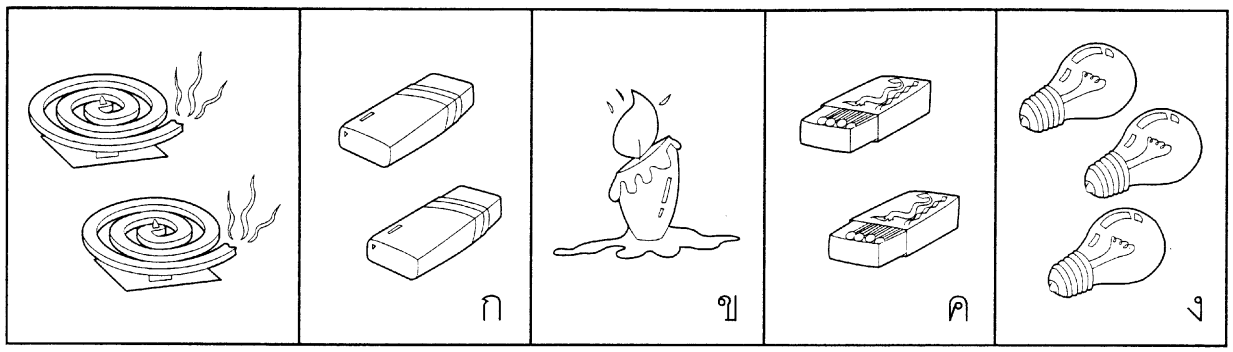

7

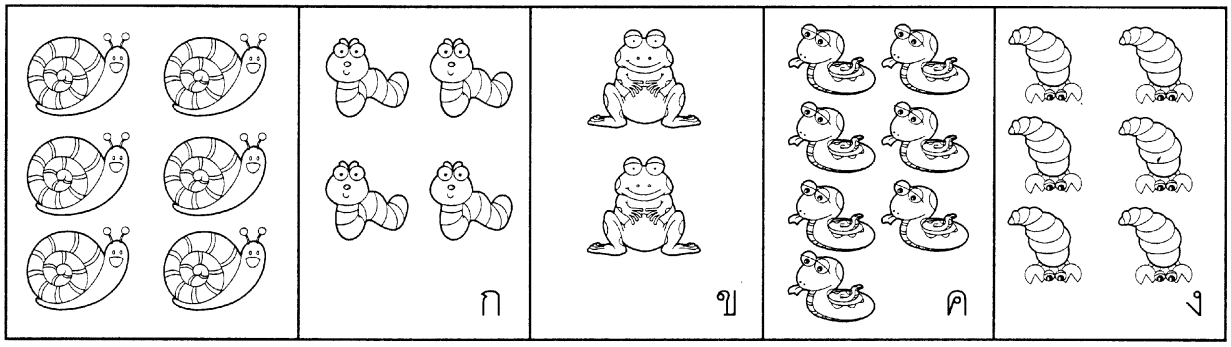

8

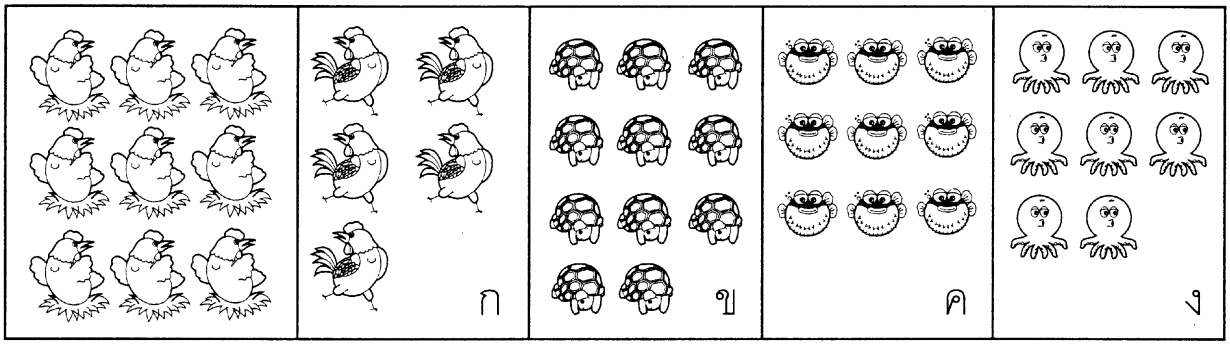

9

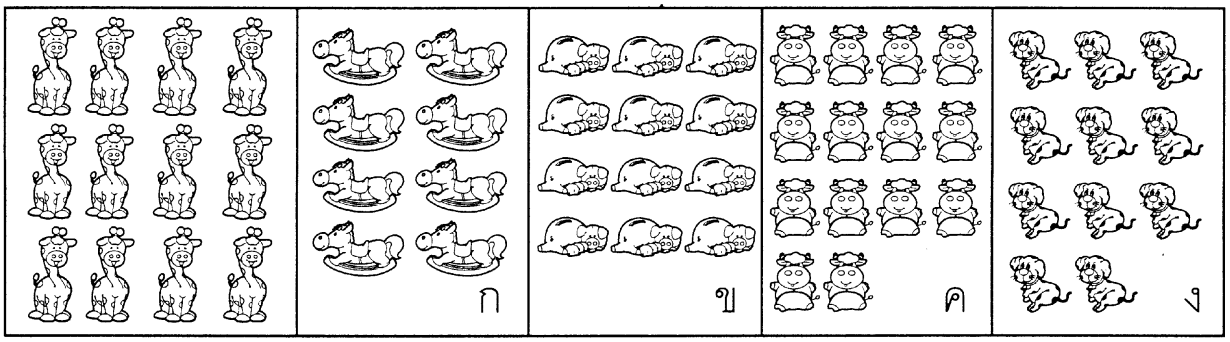

10

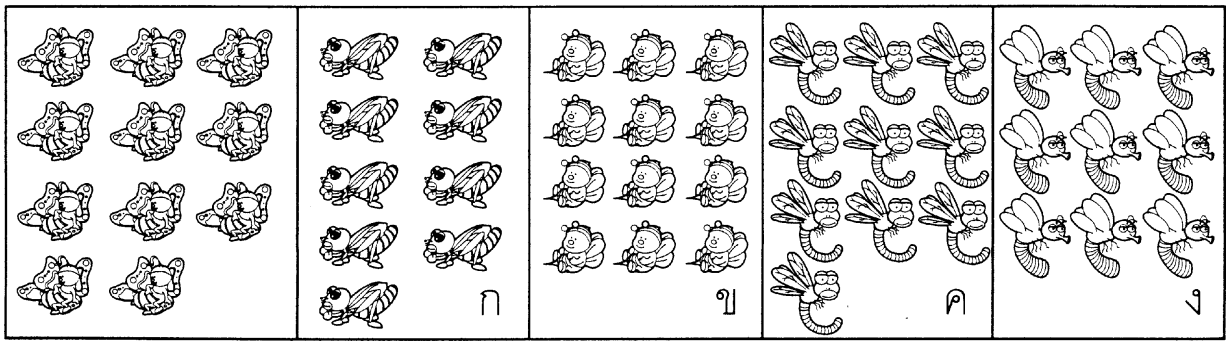

จงขีด ✓ ข้อที่มีจำนวนน้อยกว่าภาพในช่องแรก

1

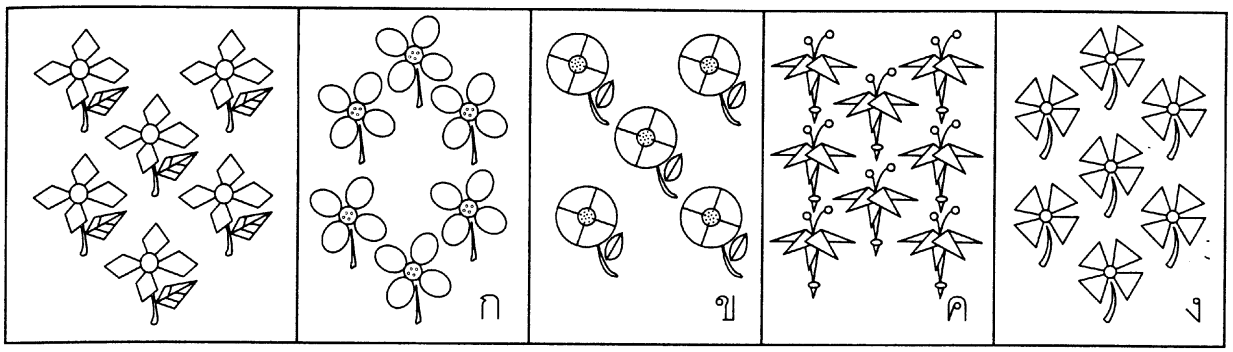

2

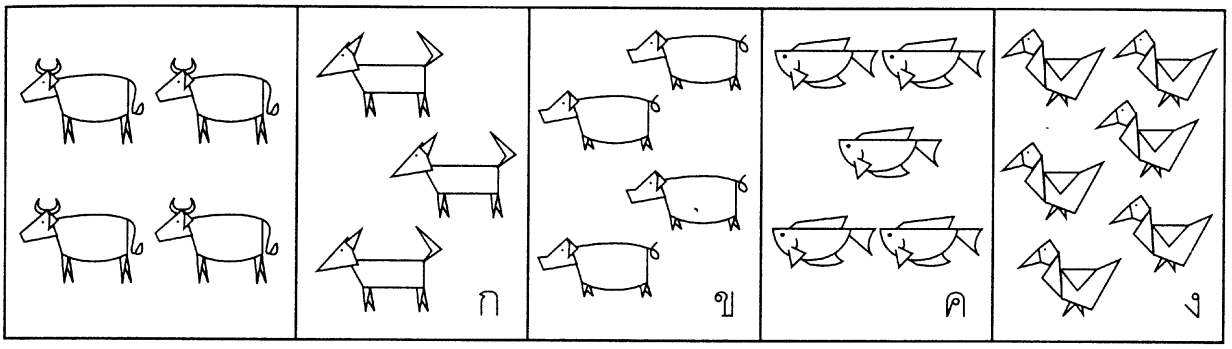

3

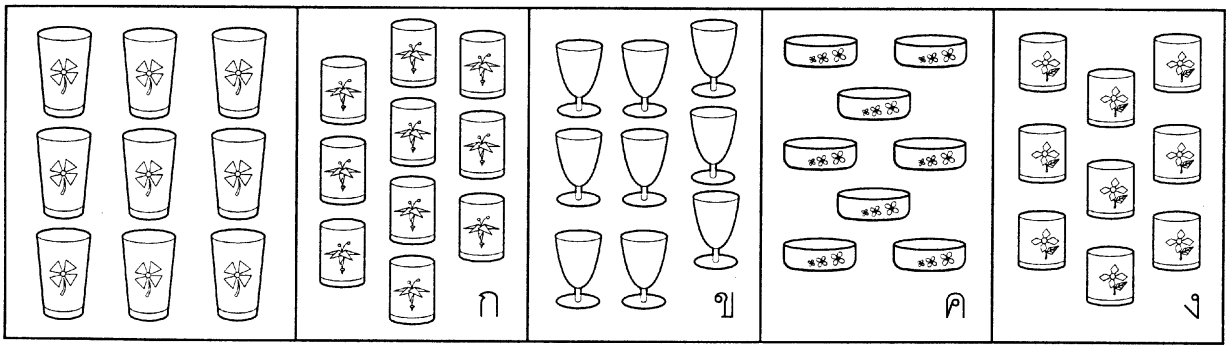

4

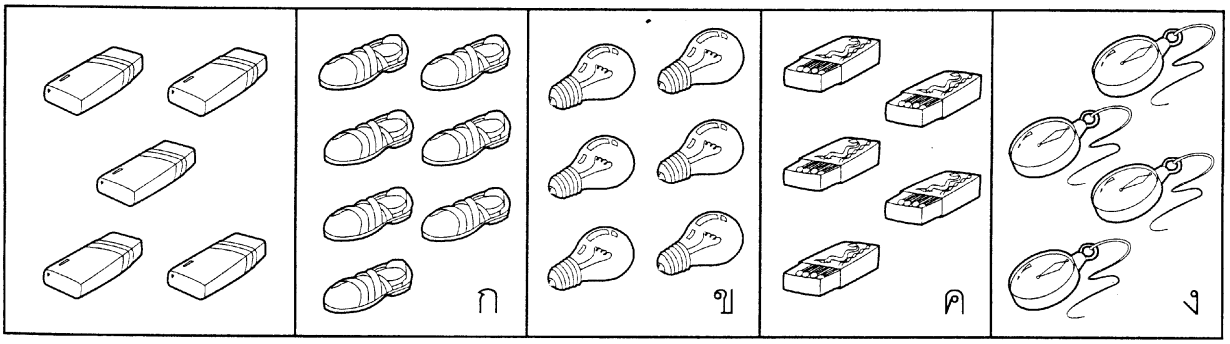

5

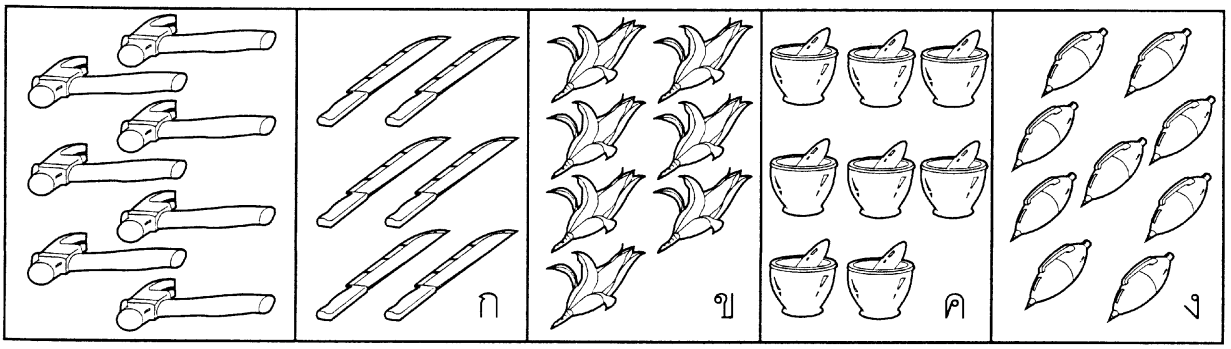

6

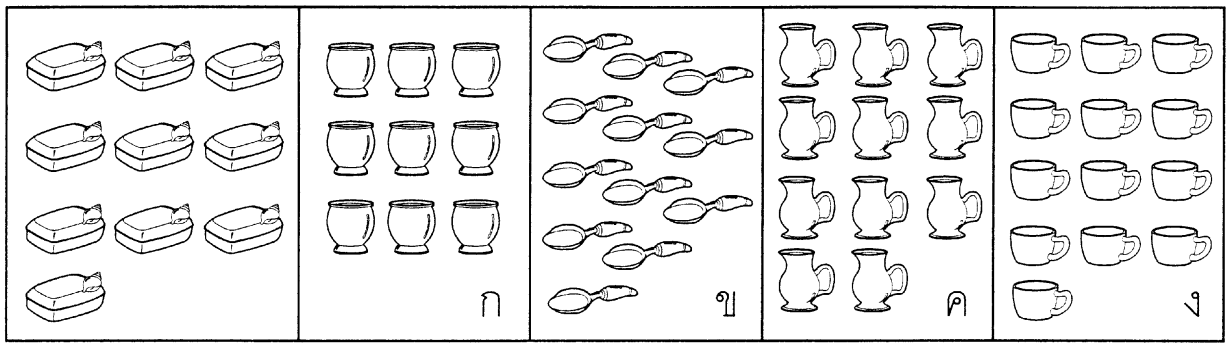

7

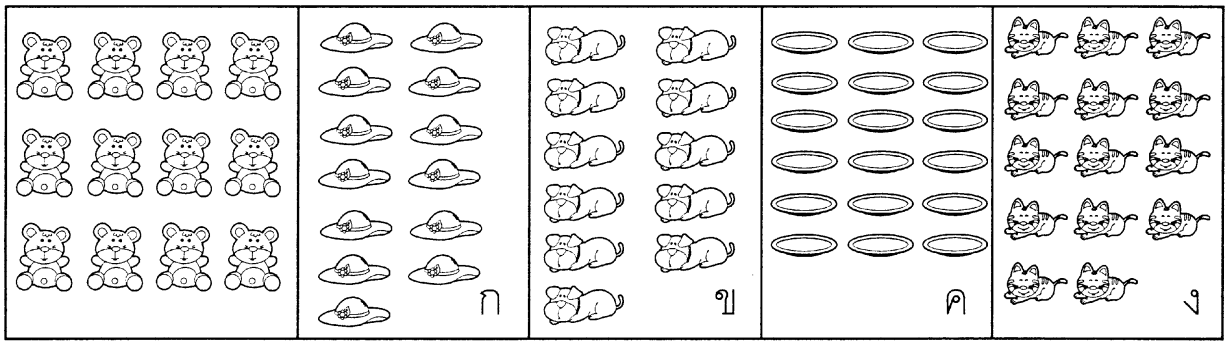

8

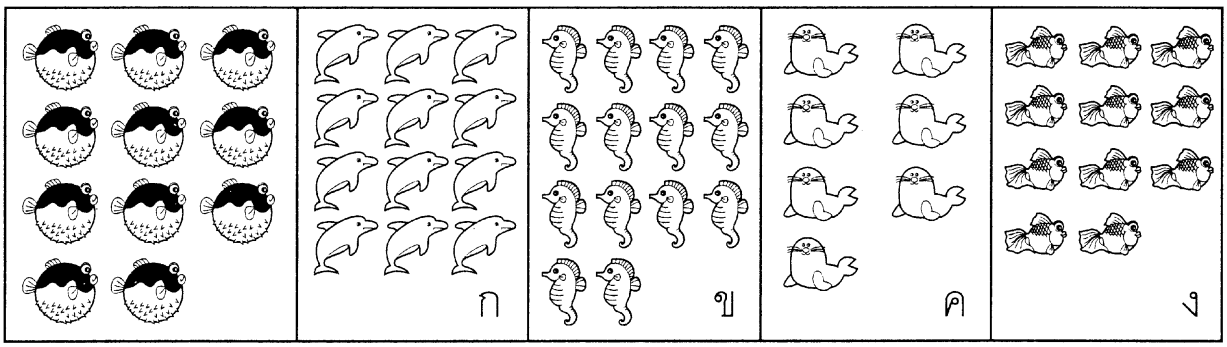

9

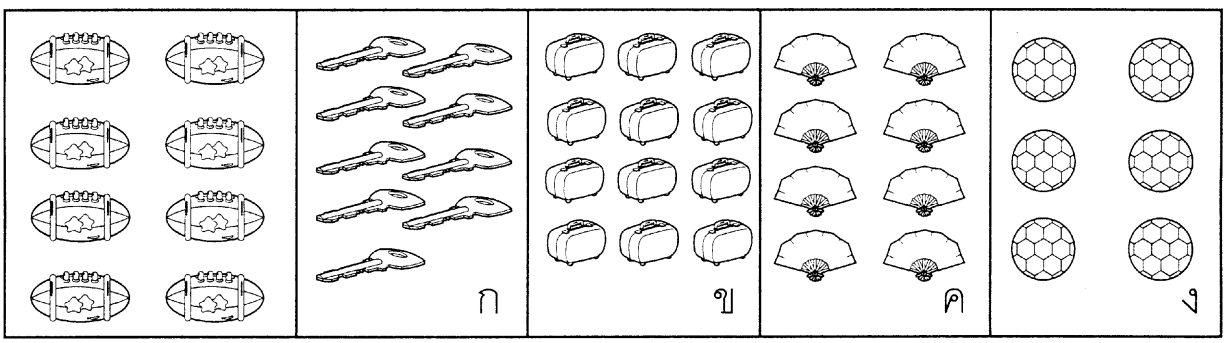

10

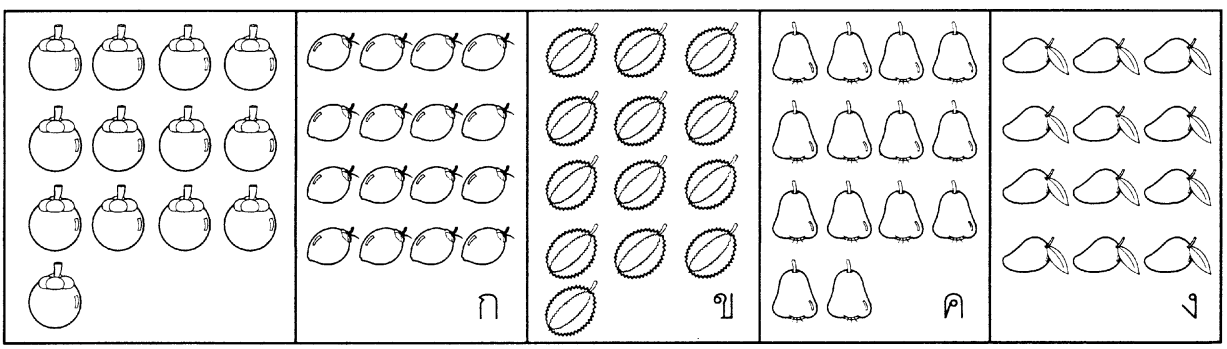

จงขีด ✗ ข้อที่มีจำนวนใกล้เคียงกับภาพในช่องแรก

1

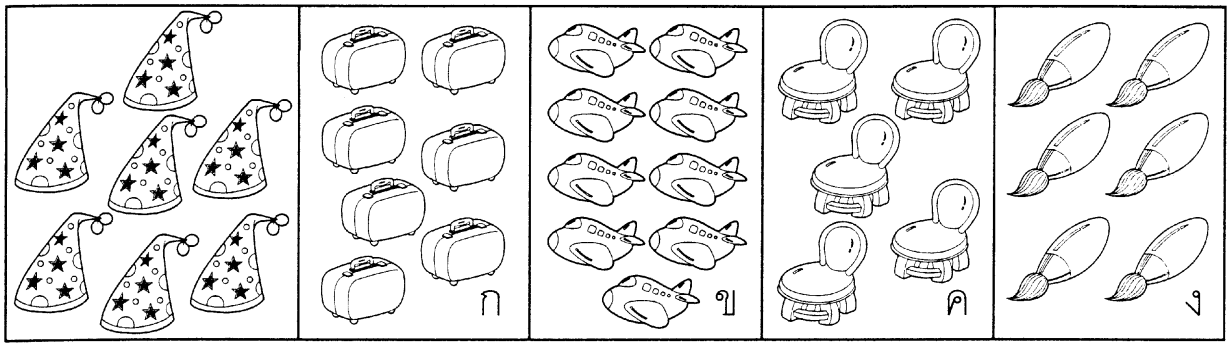

2

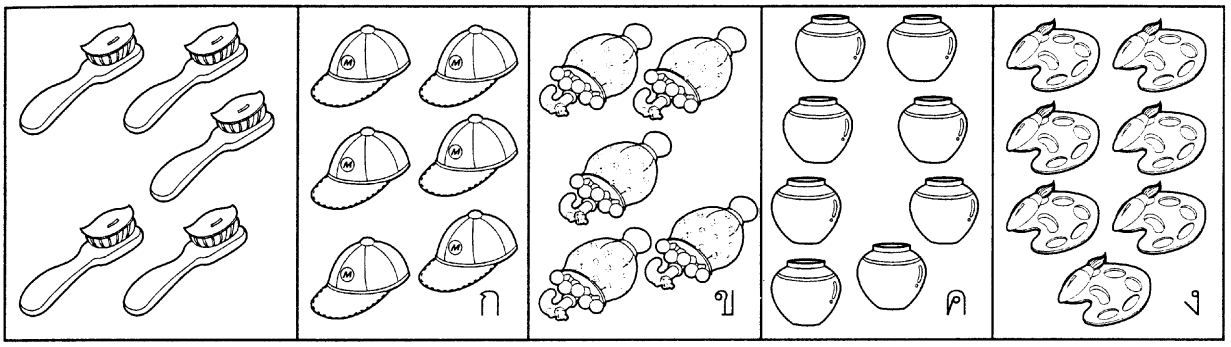

3

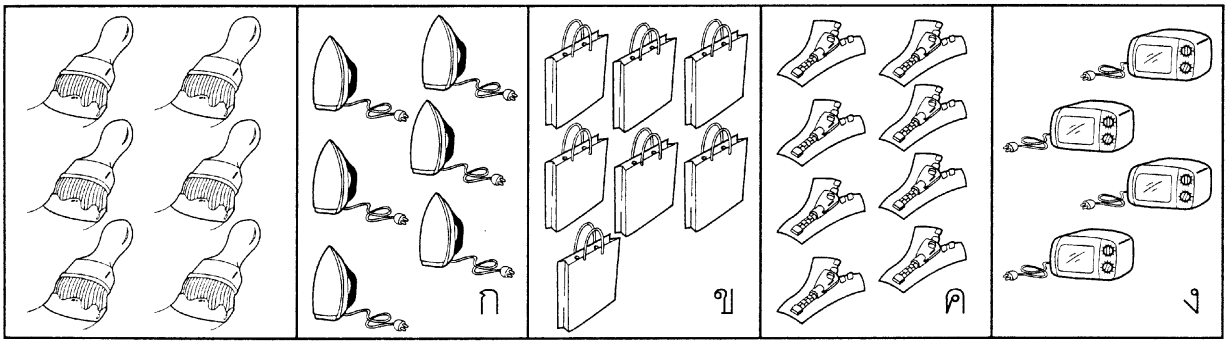

4

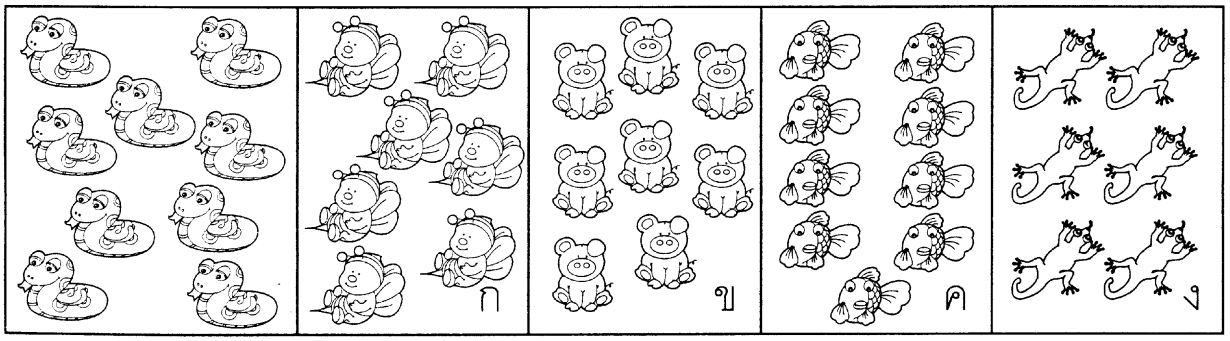

5

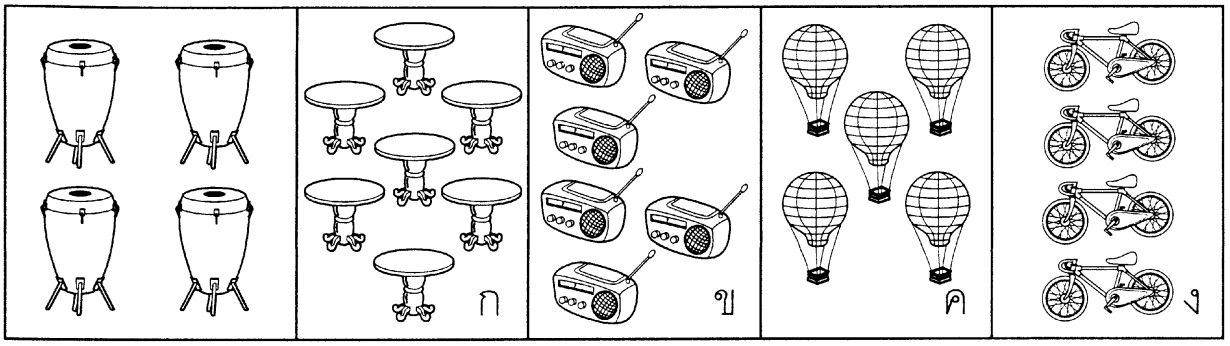

6

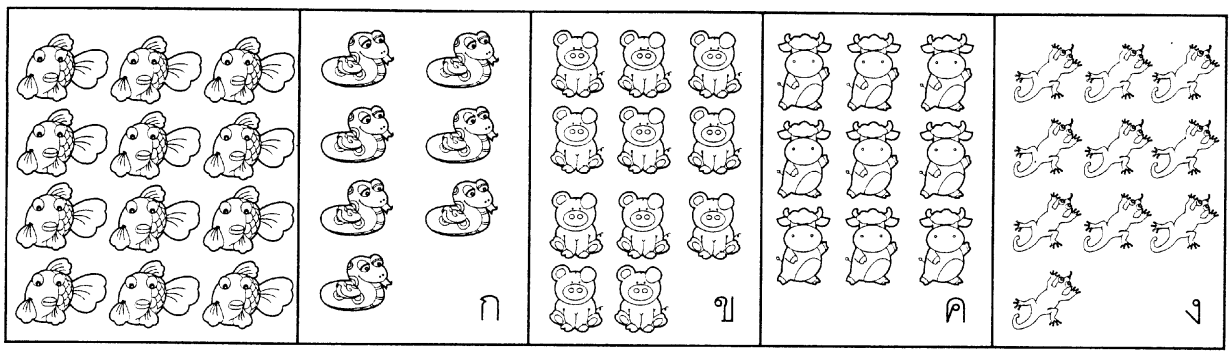

7

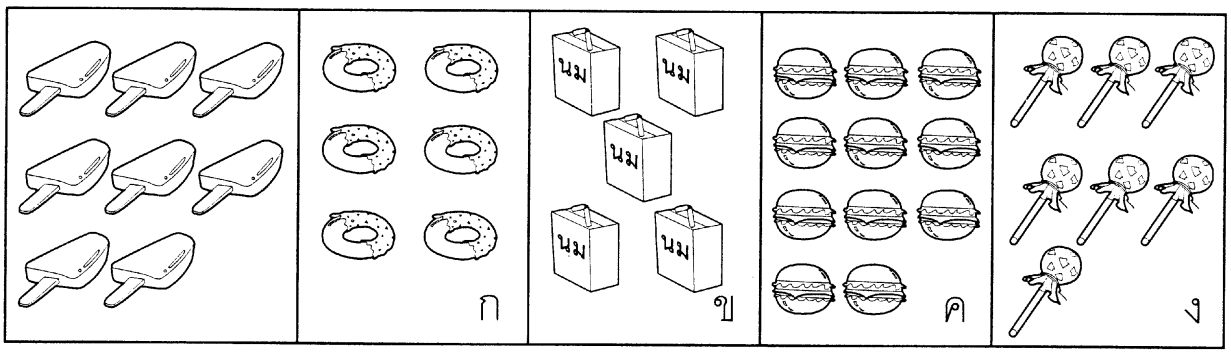

8

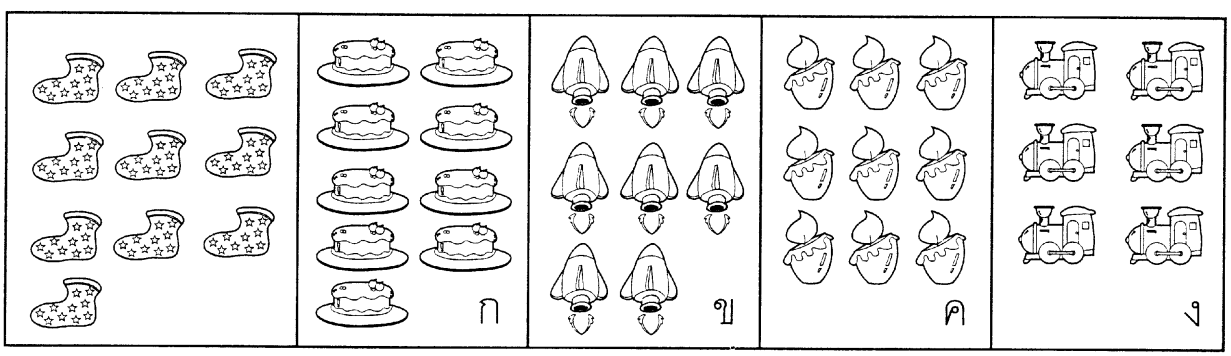

9

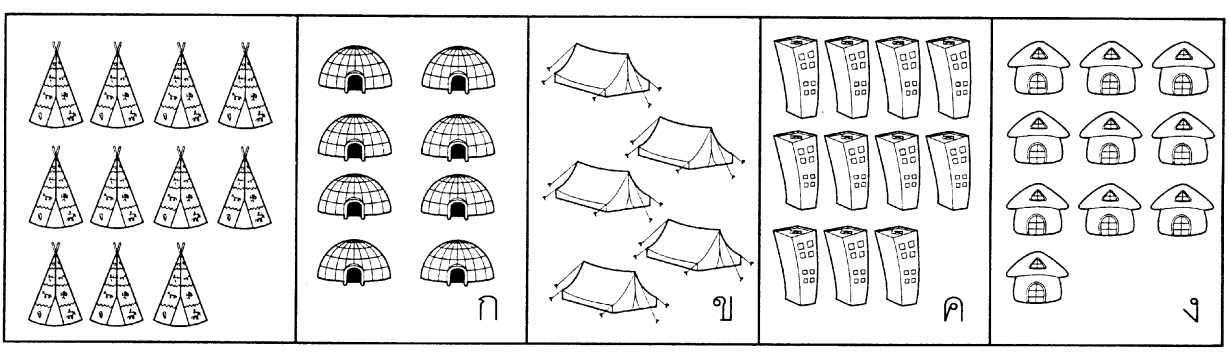

10

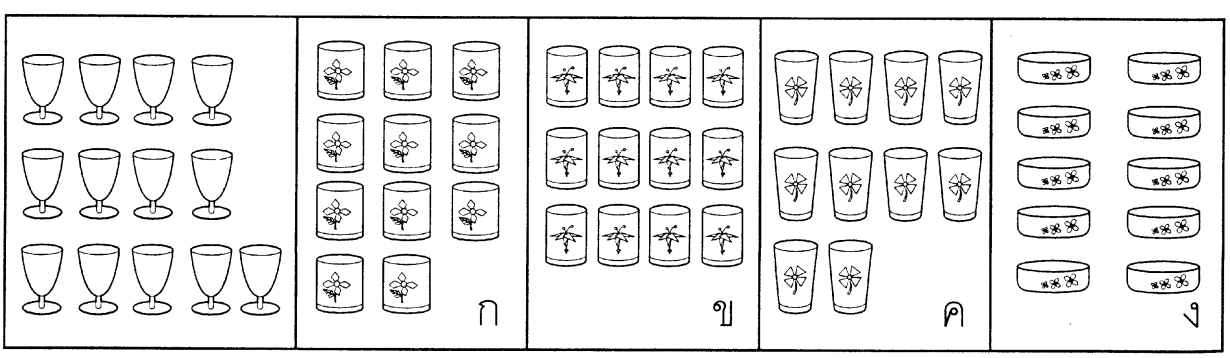

อ่านคำถามแต่ละข้อให้นักเรียนฟังแล้วให้ ✔ ทับข้อที่ถูกต้อง

1 มีปลาอยู่ในอ่าง 3 ตัว
ออกลูกมาอีก 4 ตัว
มีปลาอยู่ในอ่างกี่ตัว

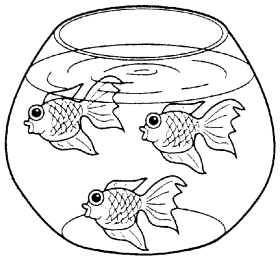

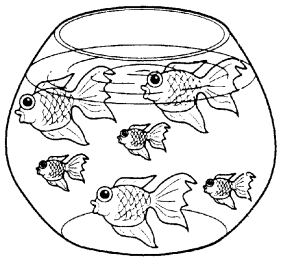
ก

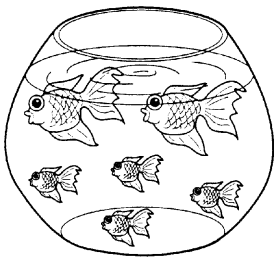
ข

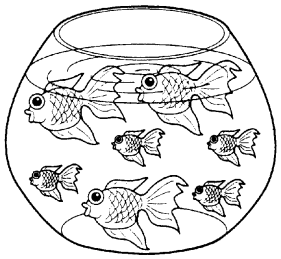
ค

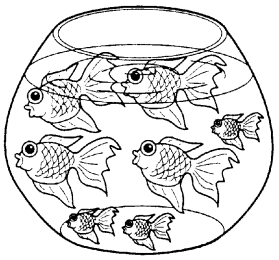
ง

2 มีมะม่วงอยู่ 8 ผล
มีส้มอยู่ 3 ผล ต้องหาส้ม
มาเพิ่มอีกกี่ผลจึง
จะเท่ากับมะม่วง

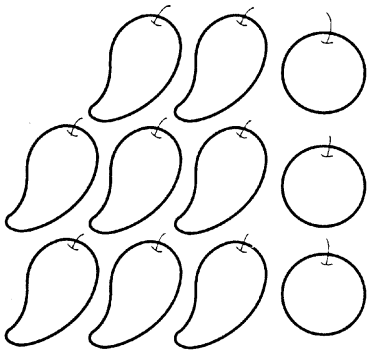

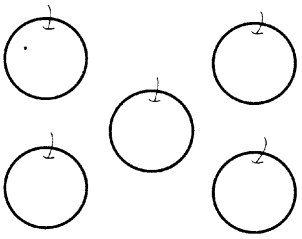
ก

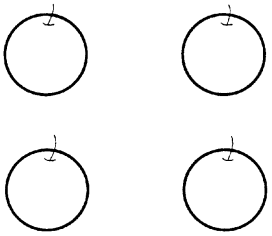
ข

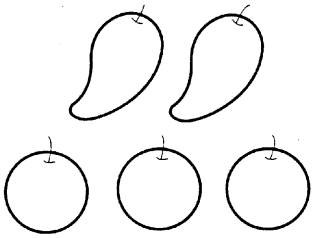
ค

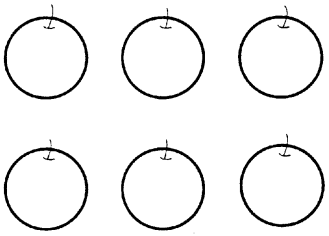
ง

3 ลุงเลี้ยงไก่ 7 ตัว
ขายไป 5 ตัว ลุงมีไก่กี่ตัว

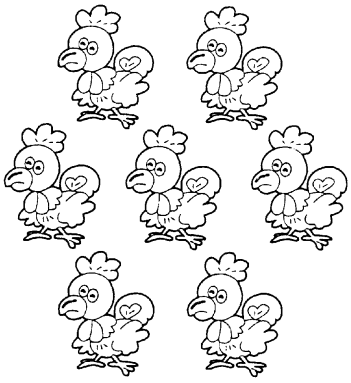

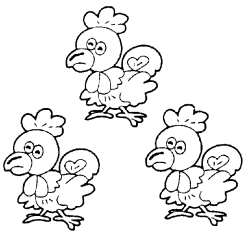
ก

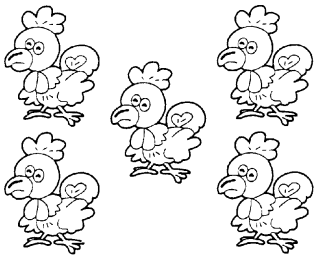
ข

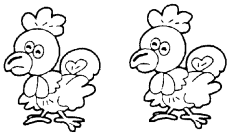
ค

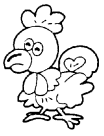
ง

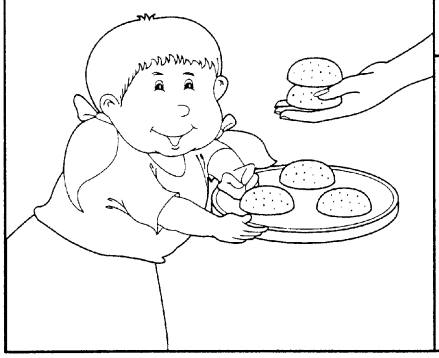

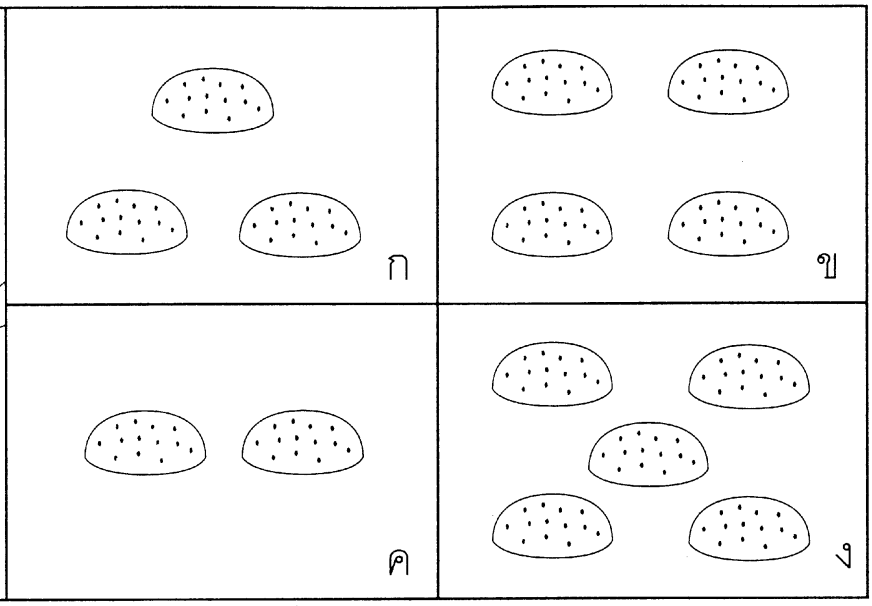

4 น้องมีขนม 3 ชิ้น
แม่ให้มาอีก 2 ชิ้น
น้องมีขนมกี่ชิ้น

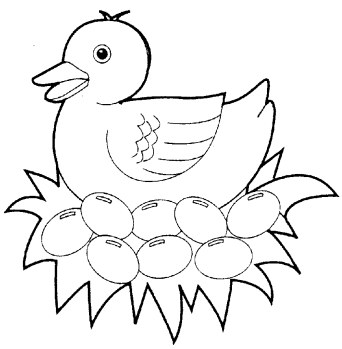

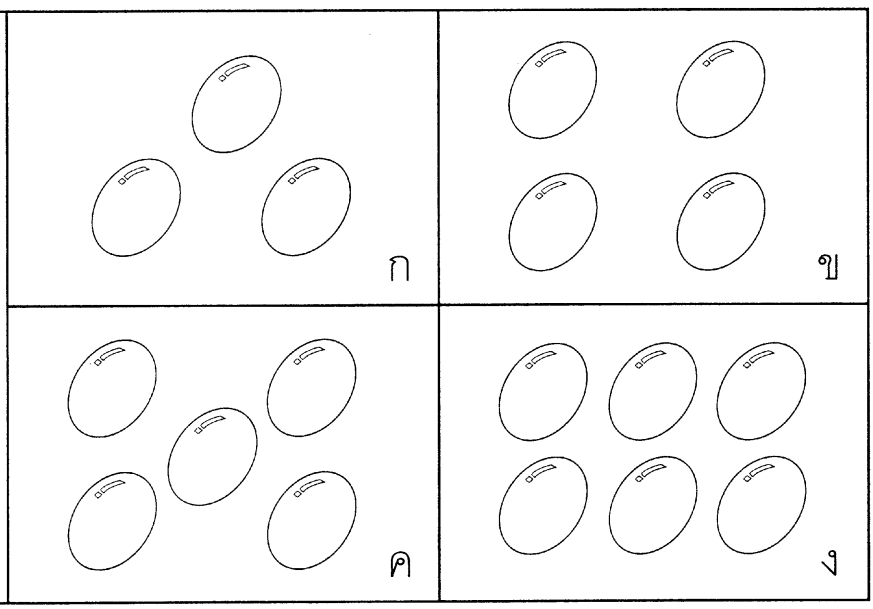

5 เป็ดออกไข่มา 8 ฟอง
ฟักเป็นตัว 4 ฟอง
ยังไม่ฟักอีกกี่ฟอง

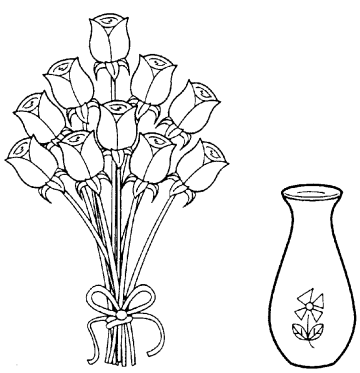

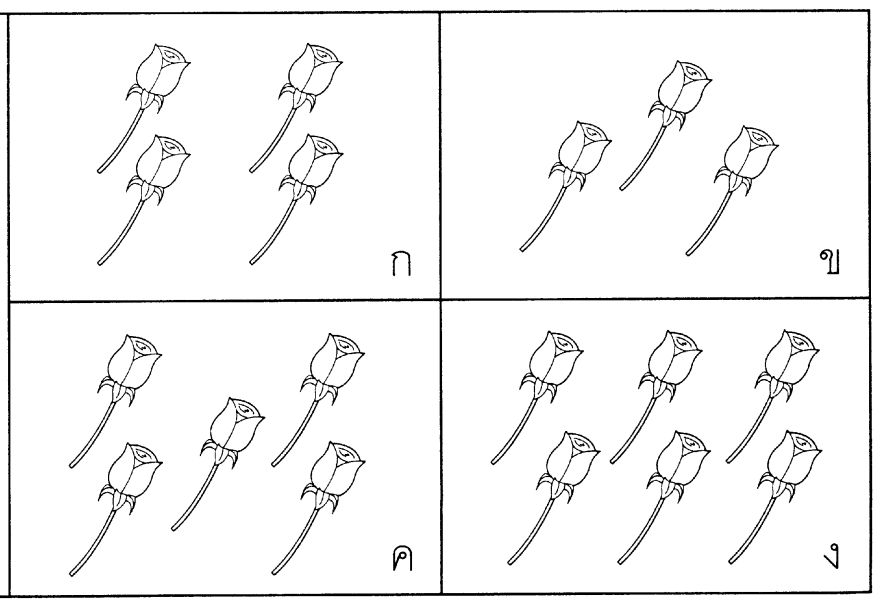

6 มีดอกไม้ 10 ดอก
จัดใส่แจกัน 6 ดอก
จะเหลือกี่ดอก

7 ฉันเลี้ยงนก 3 ตัว
นับขาทั้งหมดได้กี่ขา

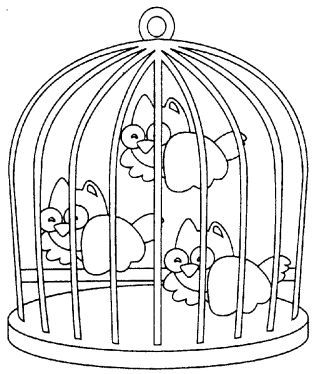

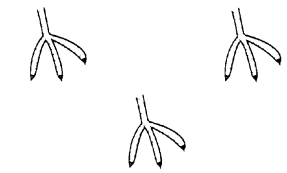

ก

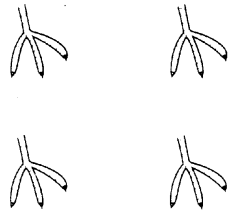

ข

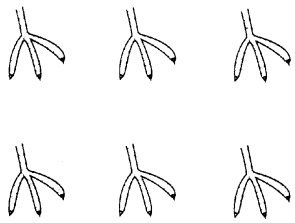

ค

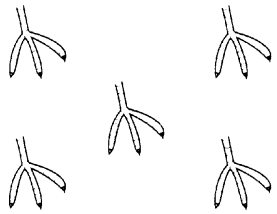

ง

8 คุณแม่มีช้อนและส้อม
รวมแล้วนับได้ 6 อัน
เอาจัดใส่จาน จานละ 1 คู่
จะต้องใช้จานกี่ใบ

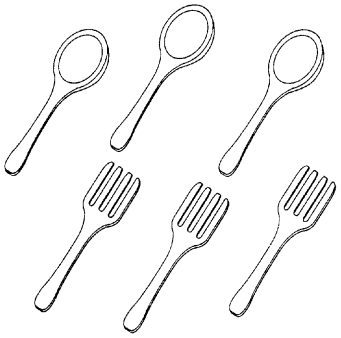

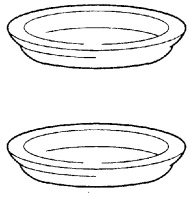

ก

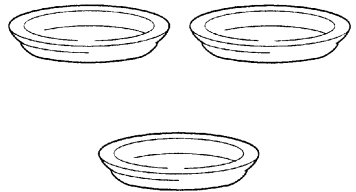

ข

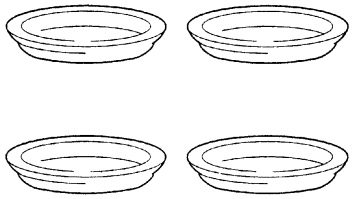

ค

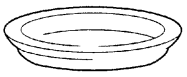

ง

9 จับกบใส่อ่างไว้ 5 ตัว
รุ่งเช้านับกบได้ 2 ตัว
กบหายไปกี่ตัว

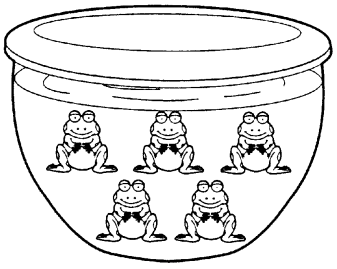

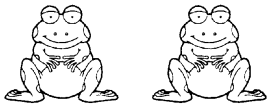

ก

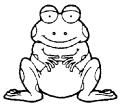

ข

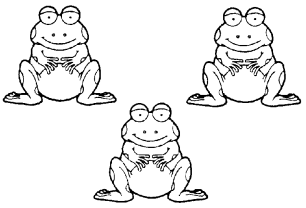

ค

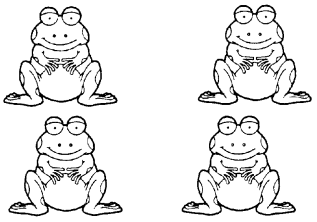

ง

10 ฉันมีเงิน 5 บาท ซื้อท๊อฟฟี่เม็ดละ 1 บาท ได้กี่เม็ด

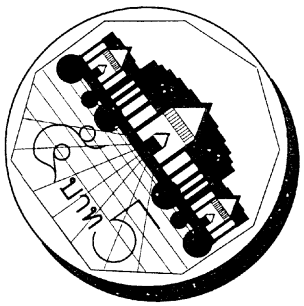

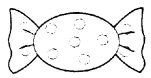
ก

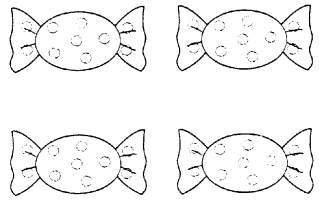
ข

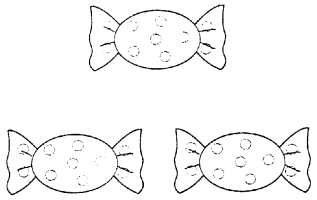
ค

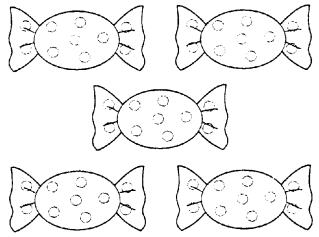
ง

11 จัดผลไม้ใส่ตะกร้า 3 ชนิด ชนิดละ 3 ผลให้มีจำนวนเท่า ๆ กัน ต้องหาผลไม้ชนิดใดมาเพิ่มอีกเท่าไร

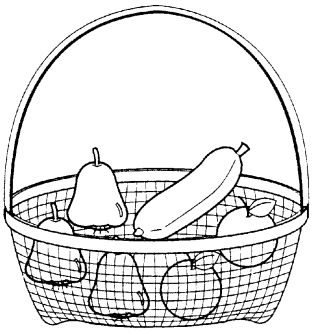

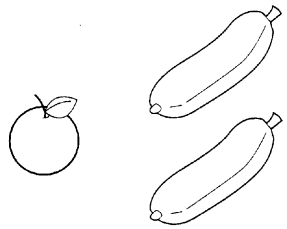
ก

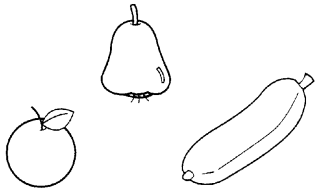
ข

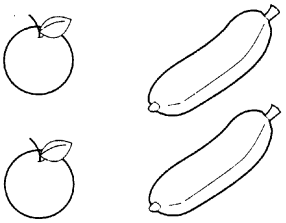
ค

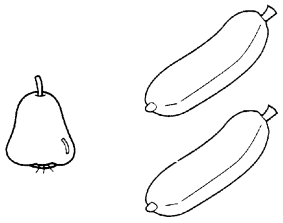
ง

12 เลี้ยงแมวไว้ 3 ตัว สุนัข 2 ตัว ต่อมาแมวตายไป 1 ตัว สุนัขออกลูกมาอีก 3 ตัว เวลานี้มีแมวและสุนัขกี่ตัว

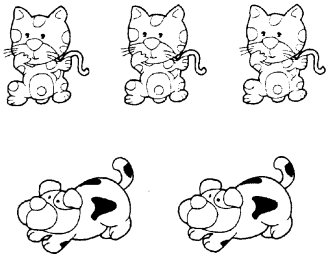

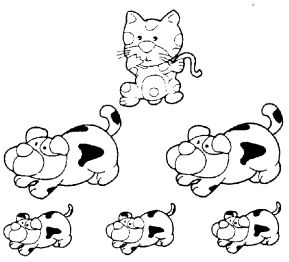
ก

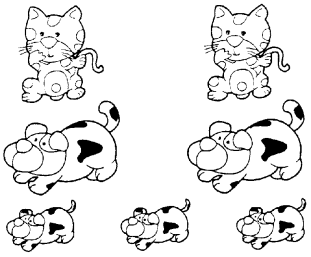
ข

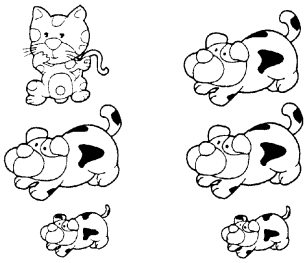
ค

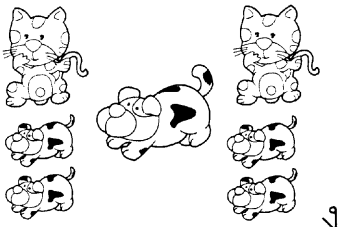
ง

13 มีถ้วยกาแฟ 5 ใบ มีช้อนอยู่ 3 คัน ทำถ้วยแตกไป 3 ใบ แล้วซื้อช้อนมาเพิ่ม 4 คัน จะมีถ้วย + ช้อน ทั้งหมดเท่าไร

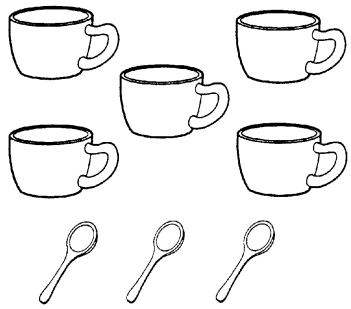

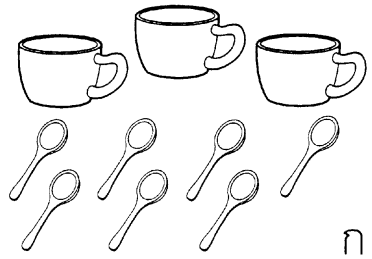

ก

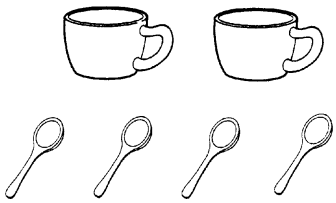

ข

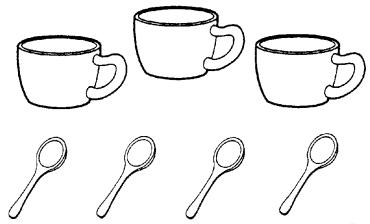

ค

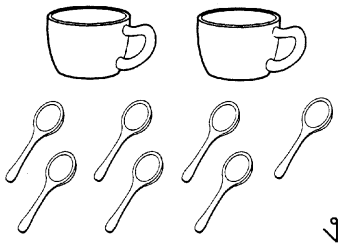

ง

14 ในกล่องดินสอมีดินสอ 4 แท่ง มียางลบ 2 ก้อน เอาดินสอออกไปเหลา 1 แท่งและเอายางลบมาใส่อีก 2 ก้อนในกล่อง จะมีดินสอและยางลบเท่าไร

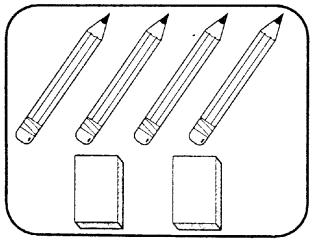

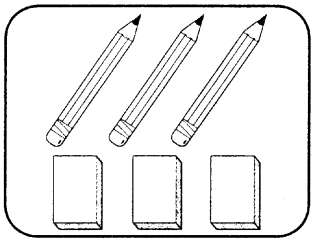

ก

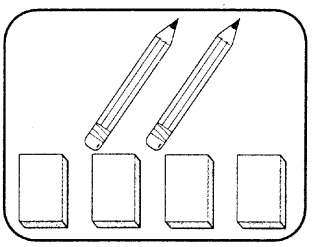

ข

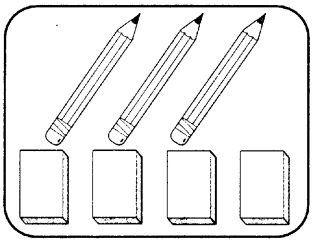

ค

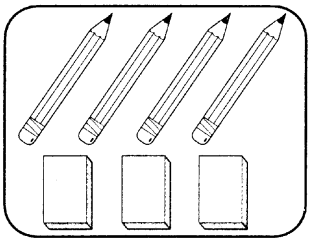

ง

15 แจกันมีดอกไม้ 5 ดอก เอาดอกเหี่ยวออกไป 4 ดอก แล้วซื้อมาเพิ่มใหม่ 5 ดอก ในแจกันจะมีดอกไม้กี่ดอก

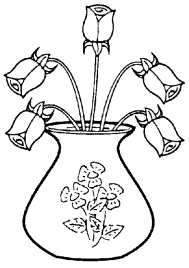

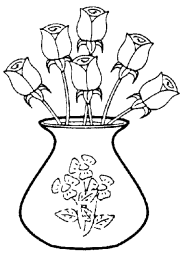

ก

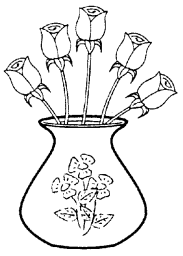

ข

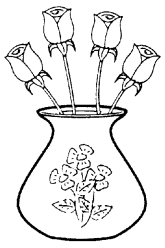

ค

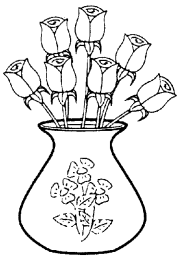

ง

16 องุ่นพวงหนึ่งมี 10 ลูก
เน่าไป 3 ลูก
ให้น้องไป 3 ลูก
เหลือไว้กินเองกี่ลูก

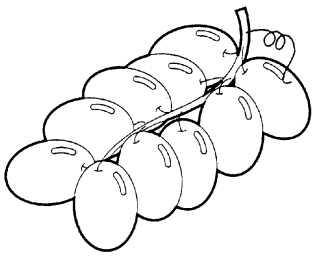

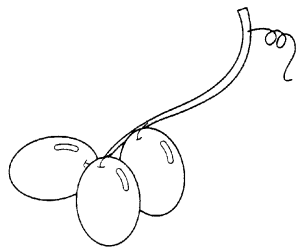

ก

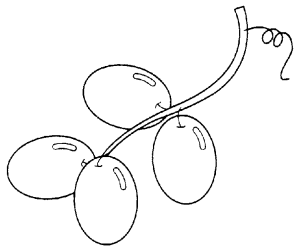

ข

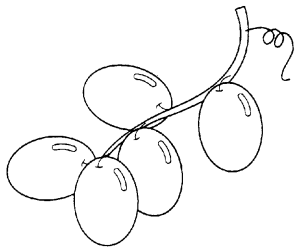

ค

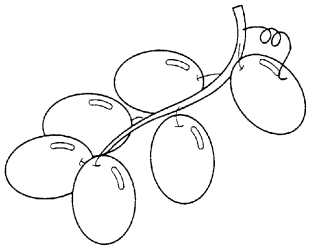

ง

17 ฉันมีลูกโป่ง 3 ใบ
เพื่อนให้มาอีก 4 ใบ
ทำแตกไป 2 ใบ
เหลือลูกโป่งกี่ใบ

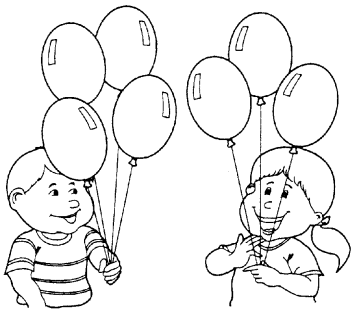

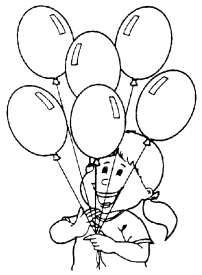

ก

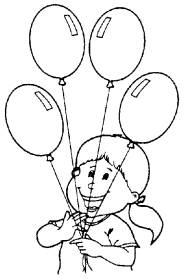

ข

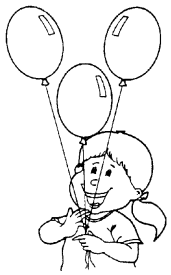

ค

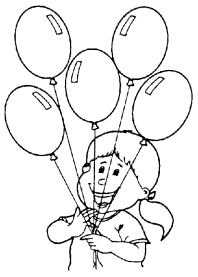

ง

18 แม่ซื้อไข่มา 5 ฟอง ปลา 2 ตัว
และมะเขือ 3 ผล เอาปลา ไข่
และมะเขือมาทำกับข้าวกิน
อย่างละ 2 ยังคงมีกับข้าว
เหลืออีกจำนวนเท่าไร

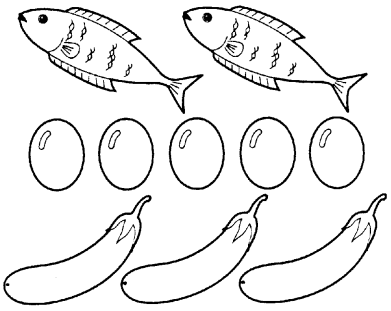

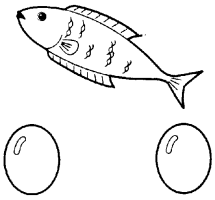

ก

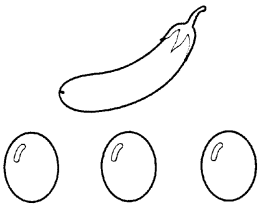

ข

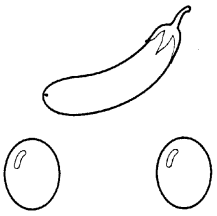

ค

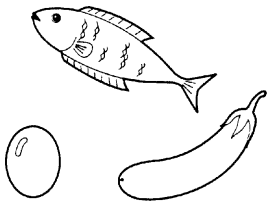

ง

19 น้องวาดภาพ ◯ 3 บรรทัด
บรรทัดละ 2 ภาพ
ถ้าวาดเพิ่มบรรทัดละ 1 ภาพ
จะต้องวาดทั้งหมดกี่ภาพ

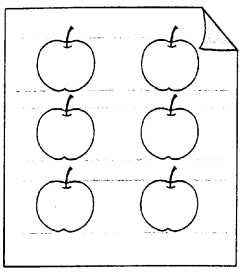

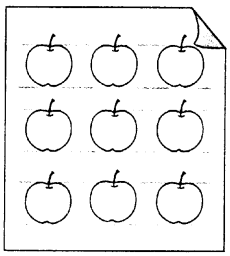

ก

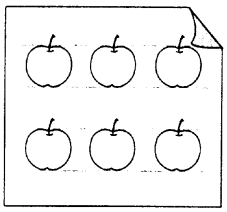

ข

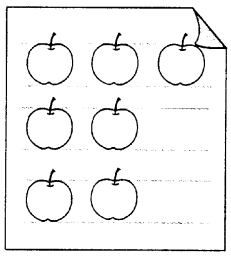

ค

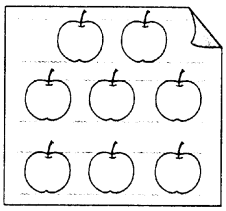

ง

20 มีโดนัท 4 ชิ้น คุ๊กกี้ 3 ชิ้น
เอาไปกินอย่างละ 1 ชิ้น
จะเหลือกี่ชิ้น

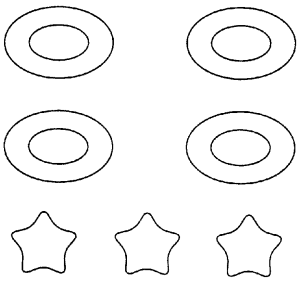

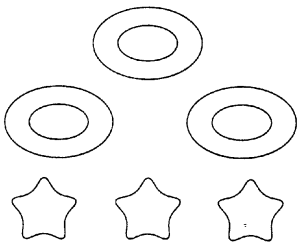

ก

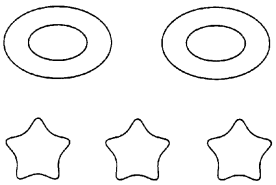

ข

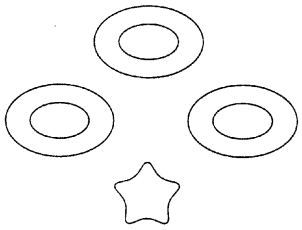

ค

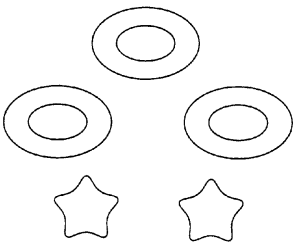

ง

21 มีมังคุด 5 ผลกับมะพร้าว
อีก 2 ลูก กินมังคุดไป 3 ผล
แล้วซื้อมะพร้าวมาเพิ่ม 1 ลูก
จะมีผลไม้แต่ละชนิดเหลือ
ไว้กินเท่าไร

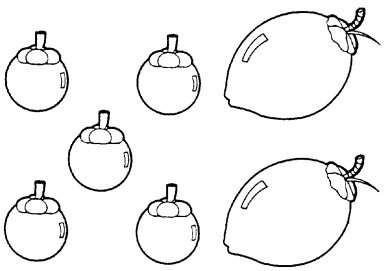

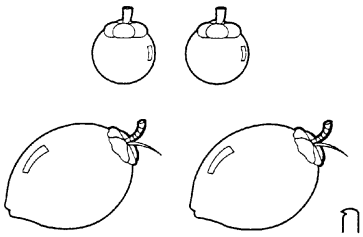

ก

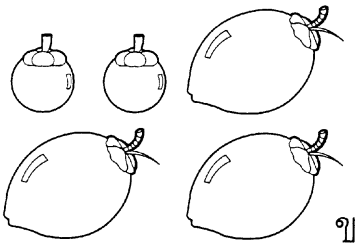

ข

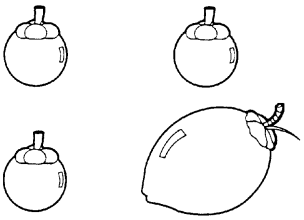

ค

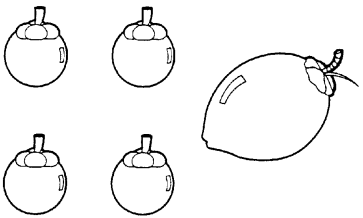

ง

22 มีเรือจอดเทียบท่าอยู่ 7 ลำ ต่อมาวิ่งออกทะเลไป 3 ลำ จะมีเรือเหลือกี่ลำ

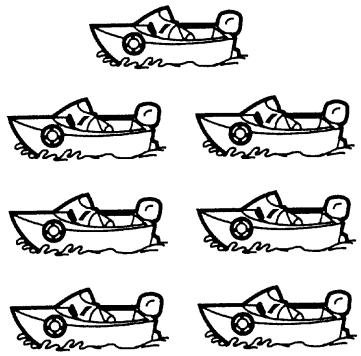

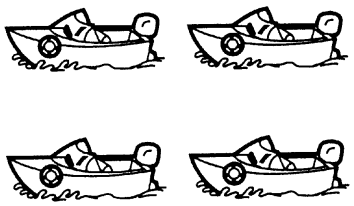

ก

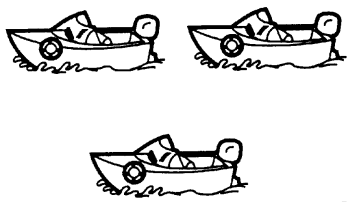

ข

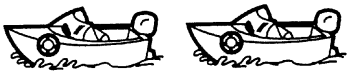

ค

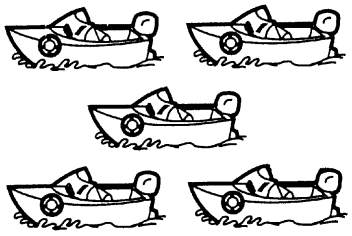

ง

23 มีตุ๊กตาหิมะอยู่ 6 ตัว ต่อมาละลายไป 3 ตัว ต้องปั้นเพิ่มกี่ตัวจึงจะเท่าเดิม

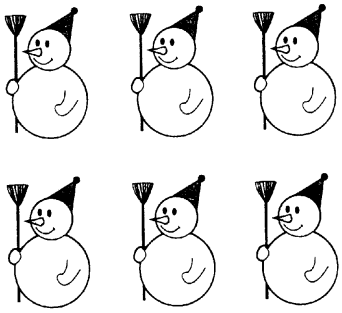

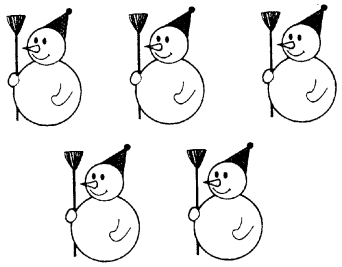

ก

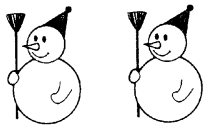

ข

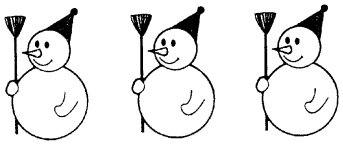

ค

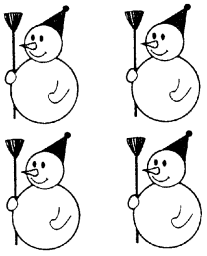

ง

24 มีกุ้ง 5 ตัว มีปู 3 ตัว ต้องซื้อปูมาเพิ่มอีกกี่ตัว จึงจะมีจำนวนเท่ากัน

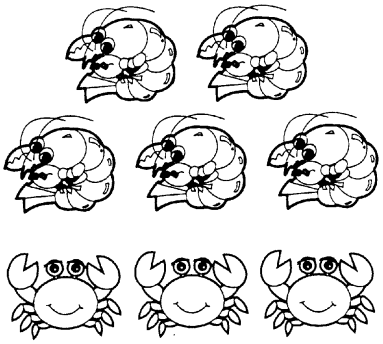

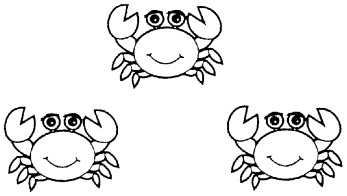

ก

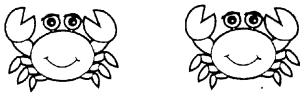

ข

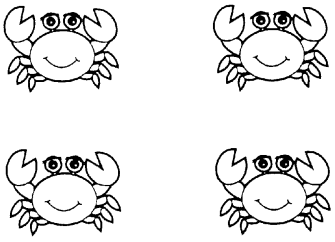

ค

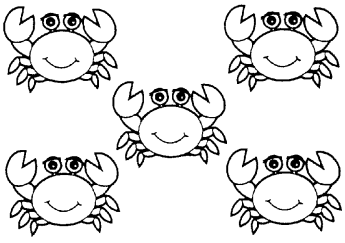

ง

25 มีนกเกาะอยู่บนกิ่งไม้ 4 ตัว บินออกไป 2 ตัวจะเหลือนกบนกิ่งไม้กี่ตัว

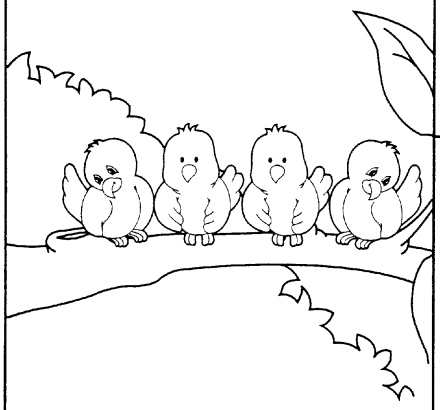

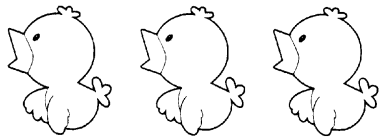

ก

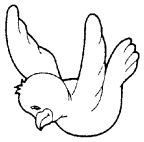

ข

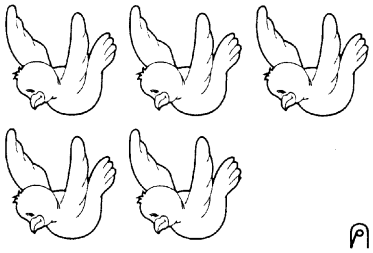

ค

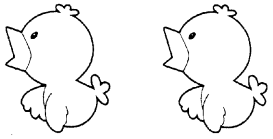

ง

26 แม่มีแอ๊ปเปิ้ล 5 ผล เสียไป 2 ผล ตอนนี้แม่จะเหลือแอ๊ปเปิ้ลกี่ผล

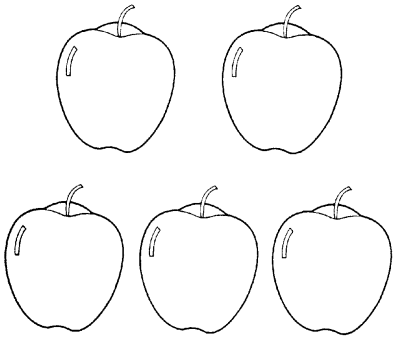

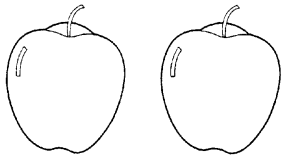

ก

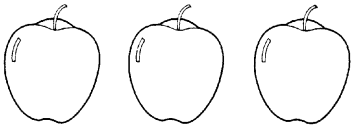

ข

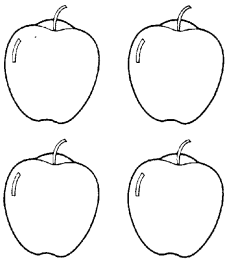

ค

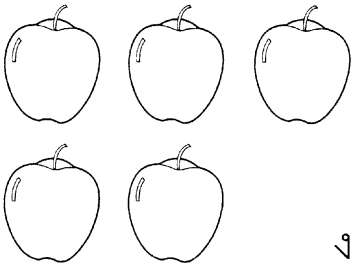

ง

27 พี่มีดินสออยู่ 6 แท่ง ซื้อมาเพิ่มอีก 3 แท่ง พี่จะมีดินสออยู่กี่แท่ง

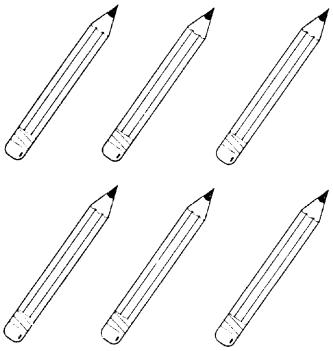

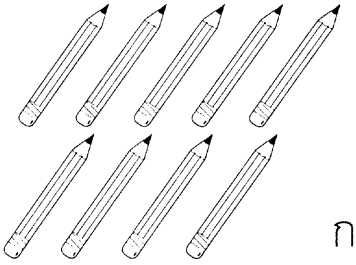

ก

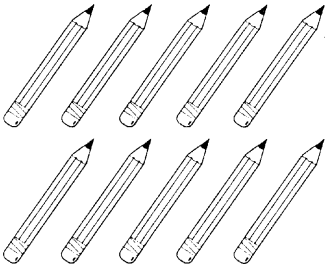

ข

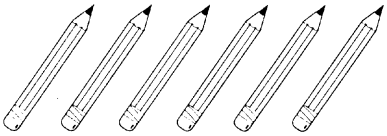

ค

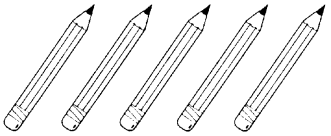

ง

28 ทุเรียนต้นหนึ่งออกลูกมา 7 ลูกเก็บไปขาย 4 ลูก จะเหลือทุเรียนอยู่บนต้นกี่ลูก

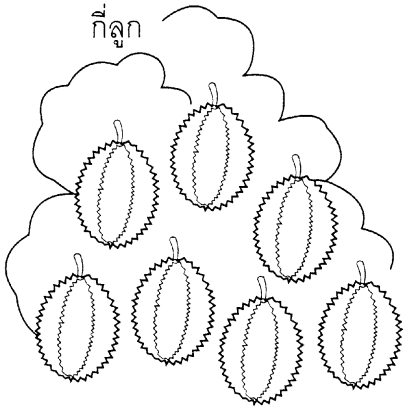

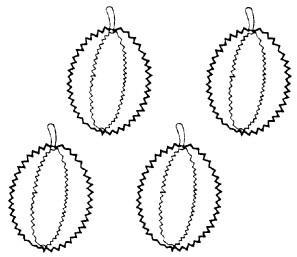

ก

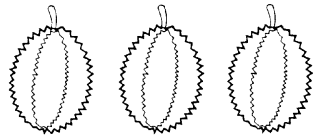

ข

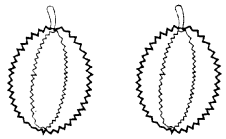

ค

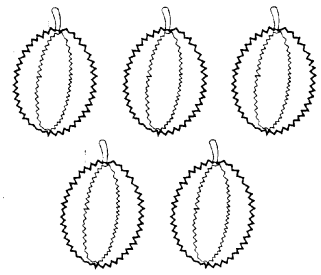

ง

29 พ่อเลี้ยงแกะ 8 ตัว ออกลูกมา 3 ตัวตอนนี้ พ่อมีแกะอยู่กี่ตัว

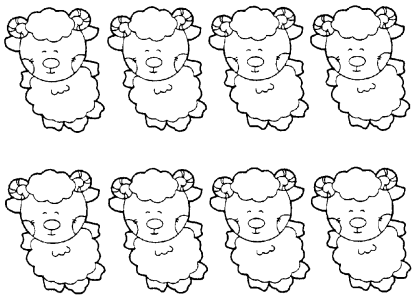

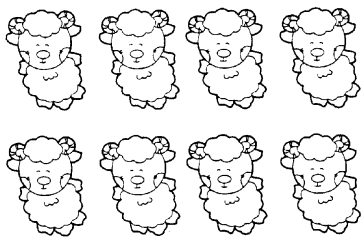

ก

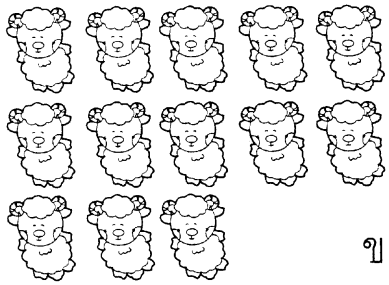

ข

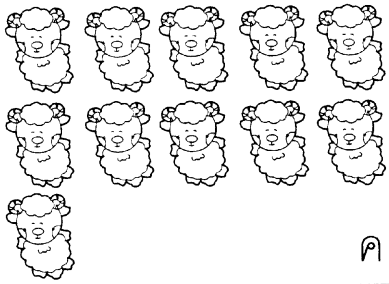

ค

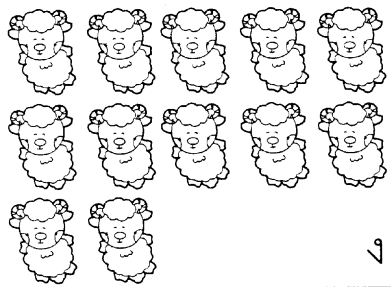

ง

30 มีวัวอยู่ 5 ตัว มีเต่า 2 ตัว จะมีวัวมากกว่าเต่ากี่ตัว

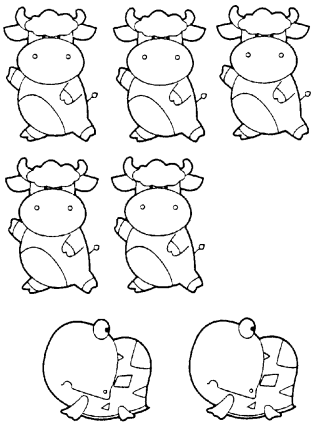

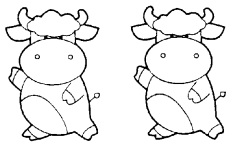

ก

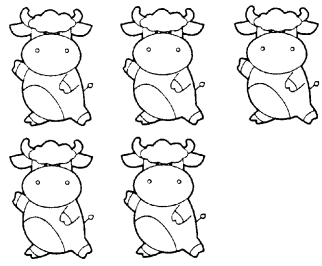

ข

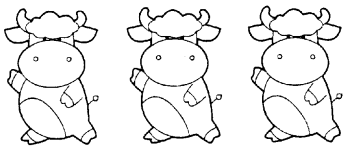

ค

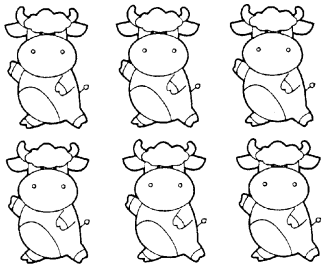

ง

จงนับจำนวน**กล่องสีขาว**ที่สัมผัสกับ**กล่องสีเทา**แล้ว ✗ ข้อที่ถูก

1

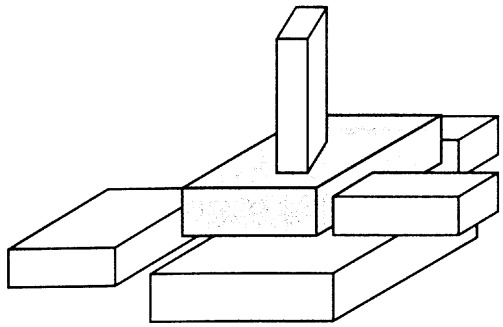

ก 5 ข 4 ค 3 ง 2

2

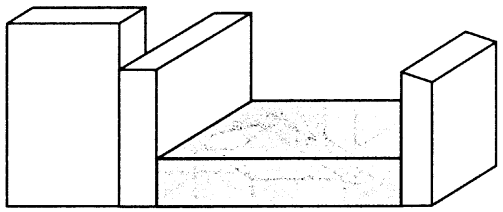

ก 1 ข 4 ค 3 ง 2

3

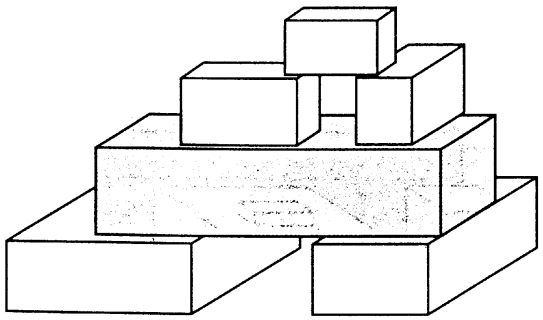

ก 2 ข 4 ค 3 ง 5

4

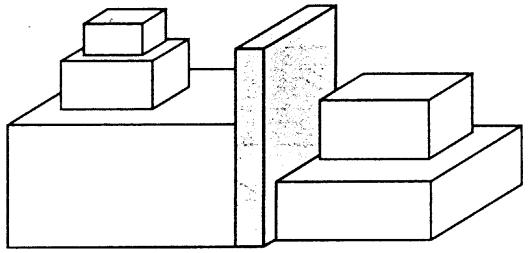

ก 3 ข 4 ค 2 ง 5

5

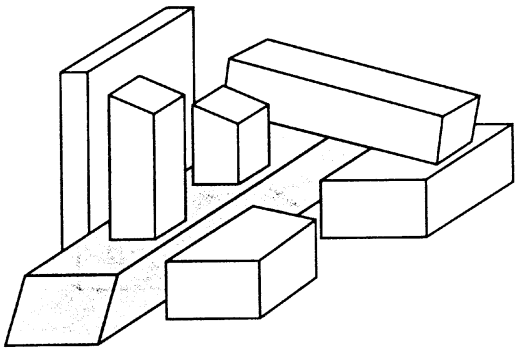

ก 3 ข 4 ค 5 ง 6

6

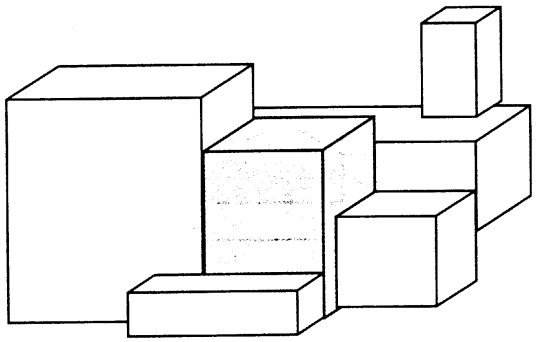

ก 6 ข 5 ค 4 ง 3

7

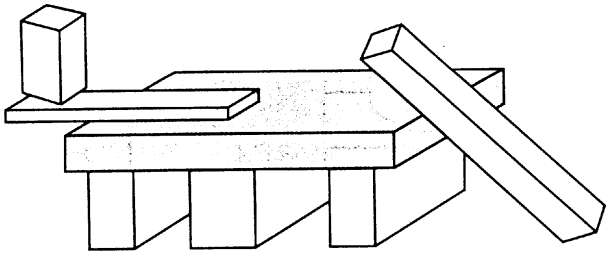

ก 3 ข 4 ค 6 ง 5

8

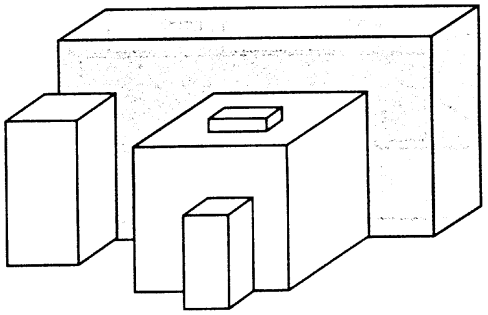

ก 5 ข 4 ค 3 ง 2

9

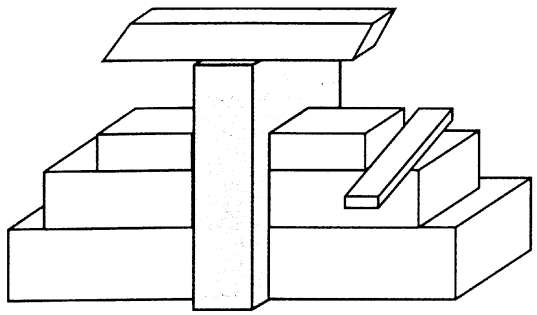

ก 5 ข 6 ค 7 ง 8

10

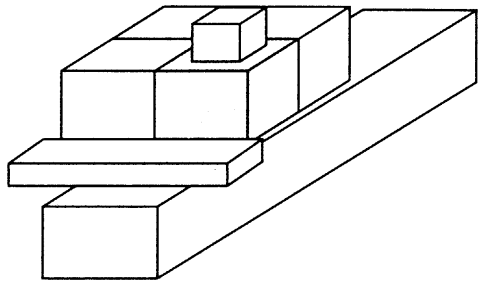

ก 5 ข 6 ค 7 ง 8

11

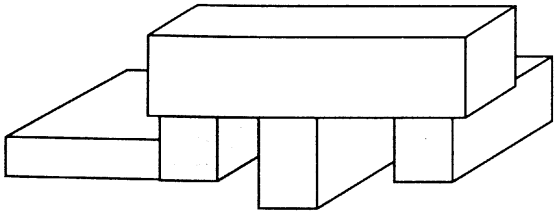

ก 4 ข 2 ค 3 ง 1

12

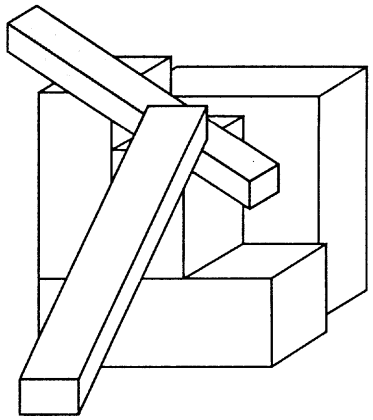

ก 3 ข 2 ค 5 ง 4

13

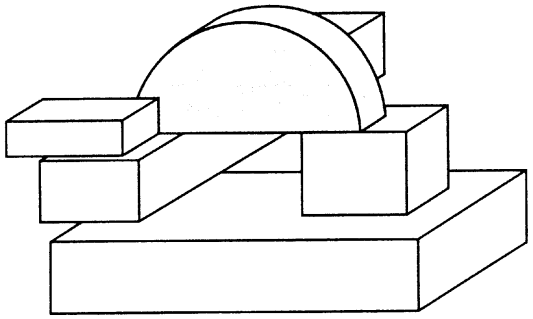

ก 2 ข 3 ค 4 ง 1

14

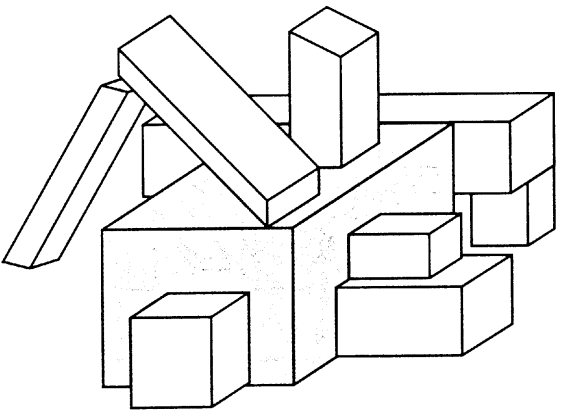

ก 7 ข 6 ค 4 ง 5

15

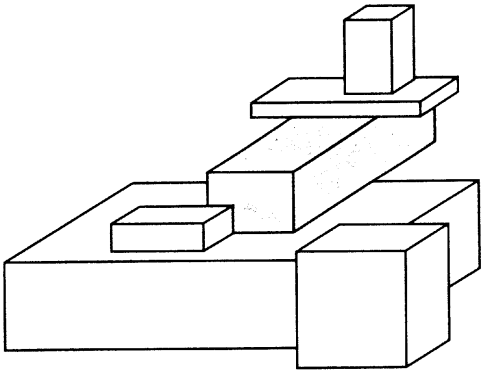

ก 3 ข 2 ค 5 ง 4

16

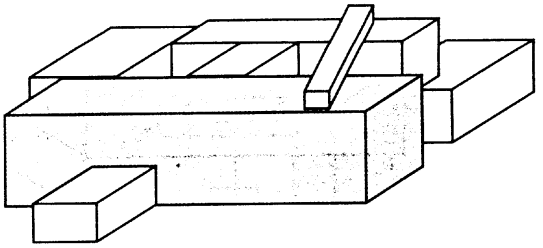

ก 3 ข 2 ค 4 ง 5

17

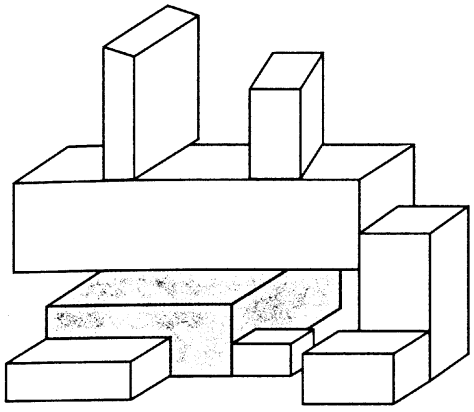

ก 5 ข 4 ค 3 ง 2

18

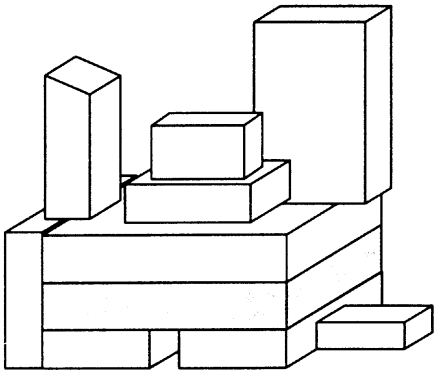

ก 1 ข 4 ค 3 ง 2

19

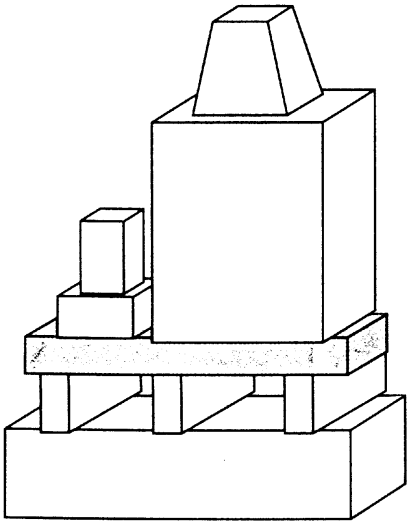

ก 2 ข 4 ค 3 ง 5

20

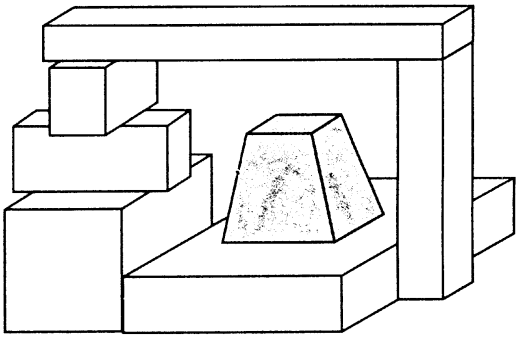

ก 1 ข 3 ค 2 ง 4

จงขีด ✓ ข้อที่มีสัตว์ตรงกับจำนวนรอยเท้าในช่องแรก

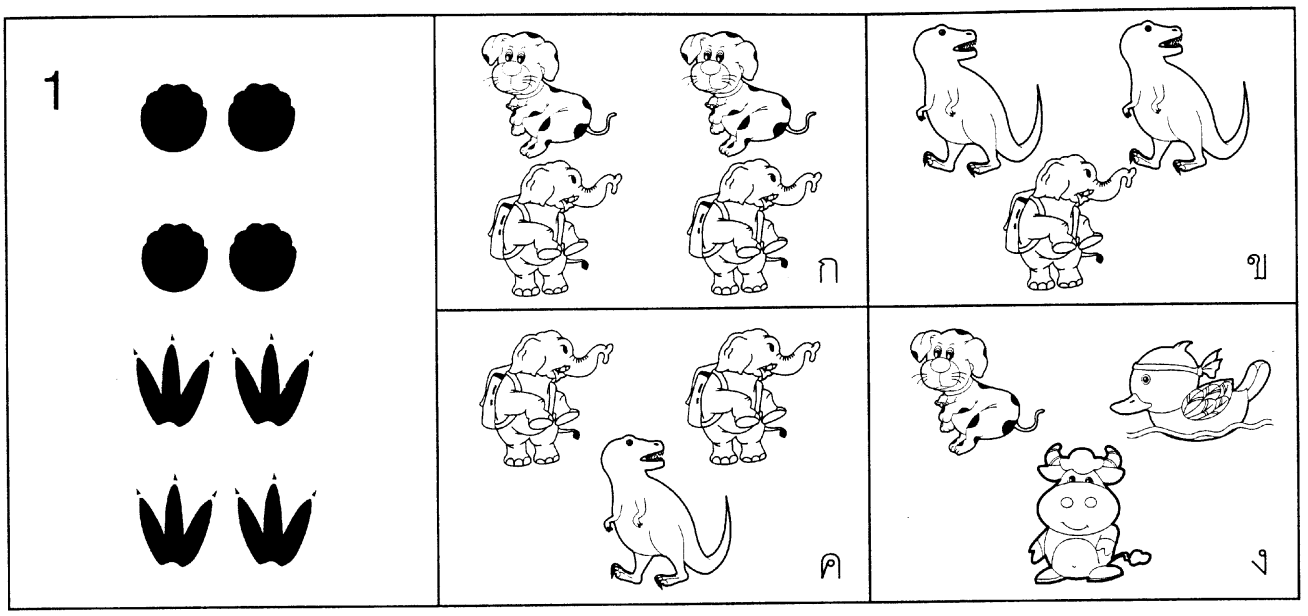

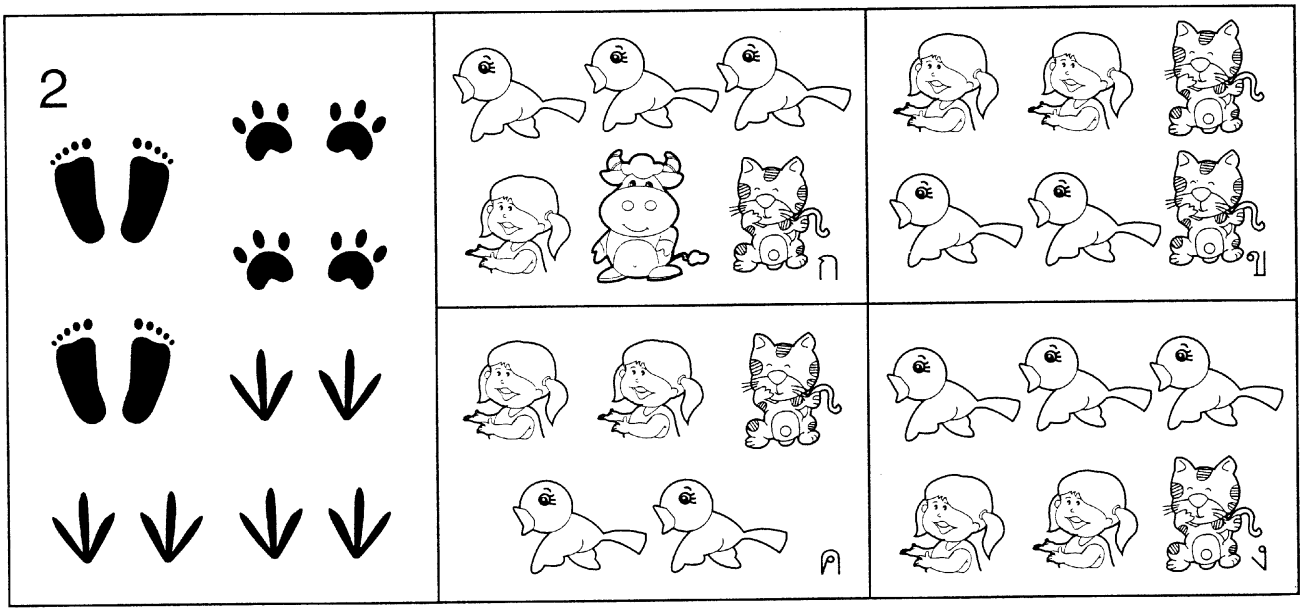

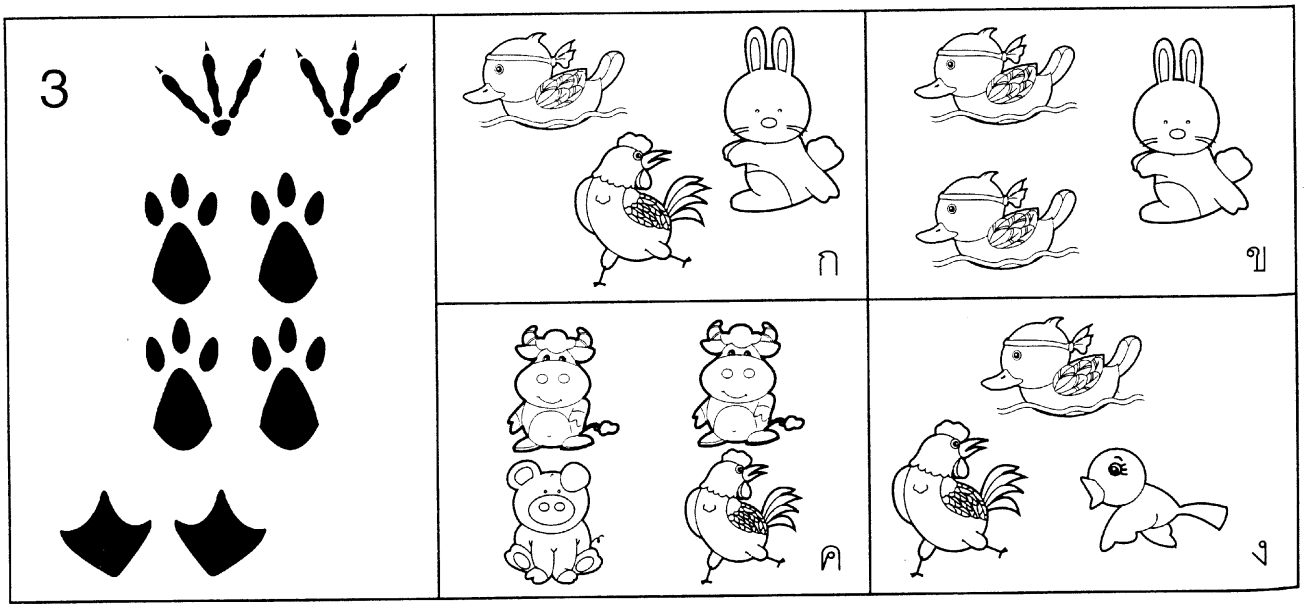

4

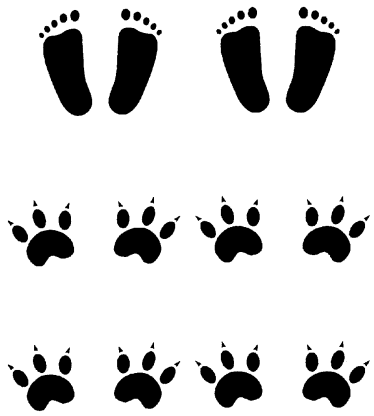

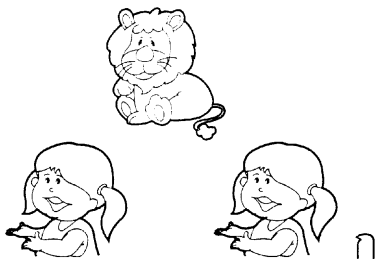

ก

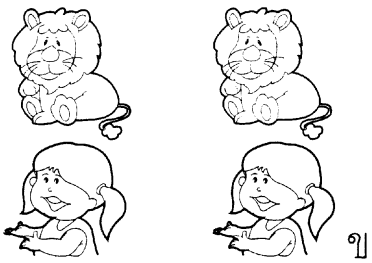

ข

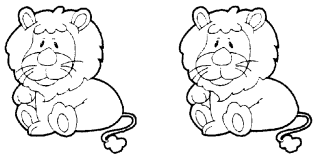

ค

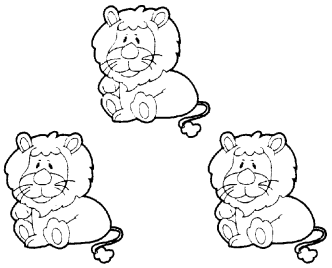

ง

5

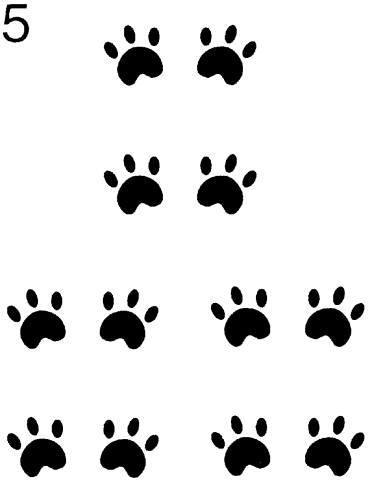

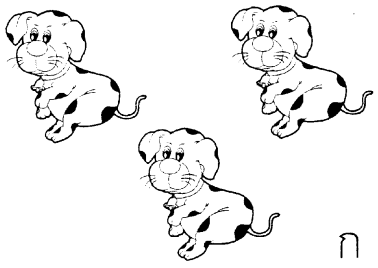

ก

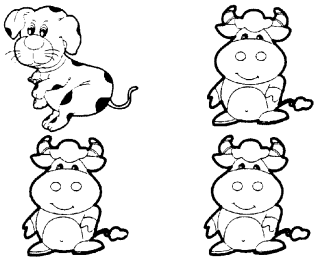

ข

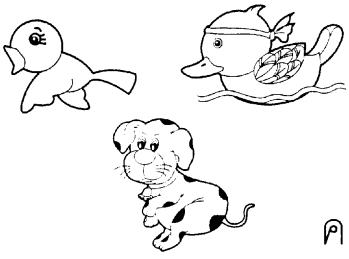

ค

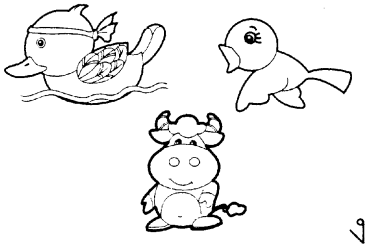

ง

6

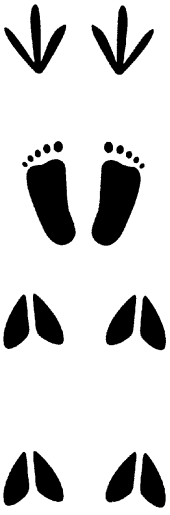

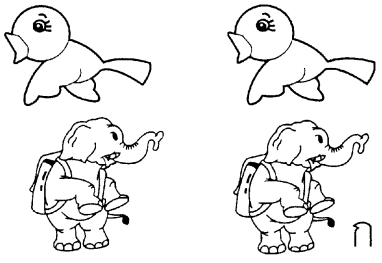

ก

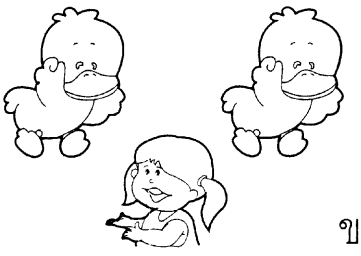

ข

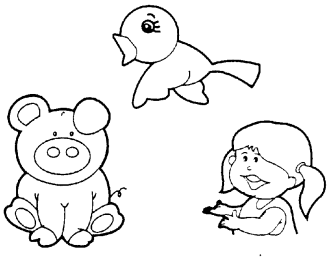

ค

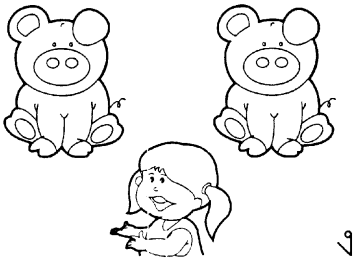

ง

7

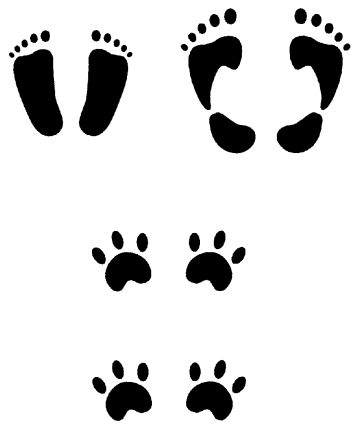

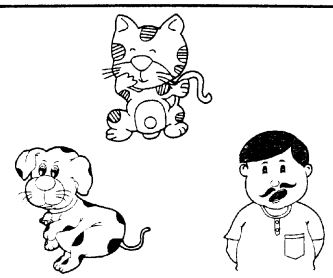

ก

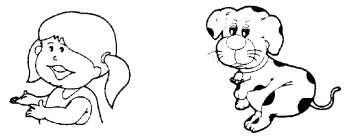

ข

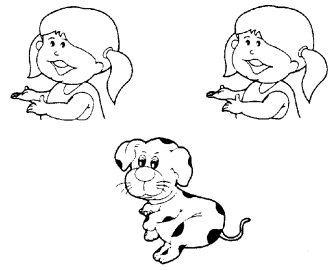

ค

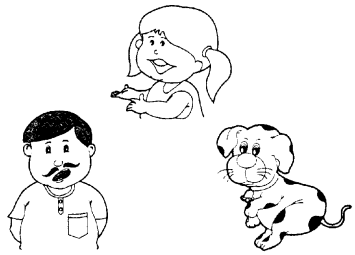

ง

8

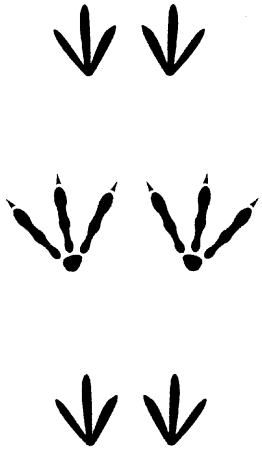

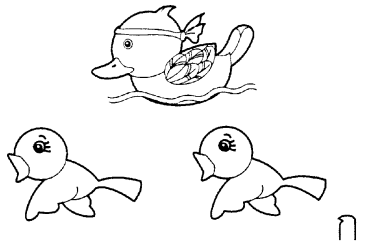

ก

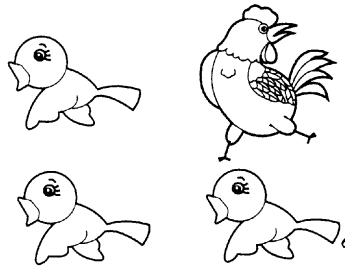

ข

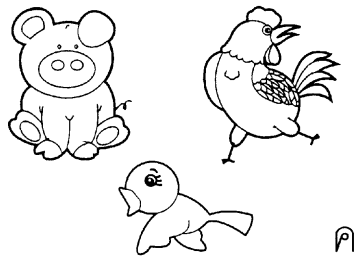

ค

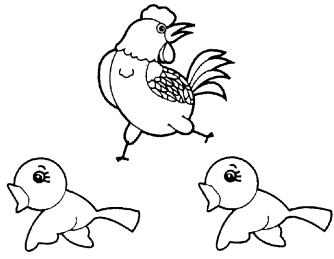

ง

9

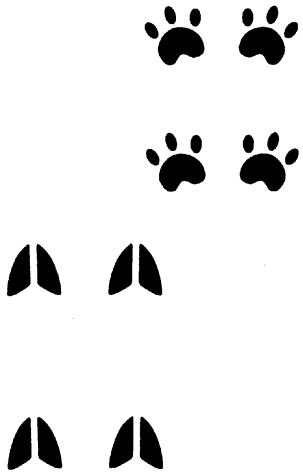

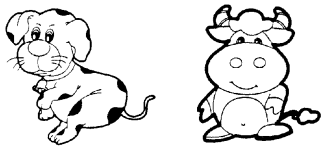

ก

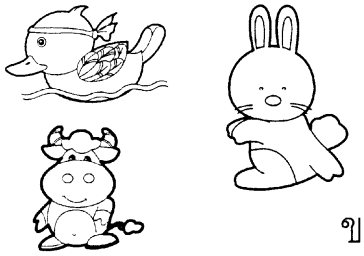

ข

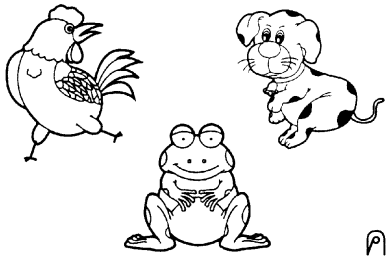

ค

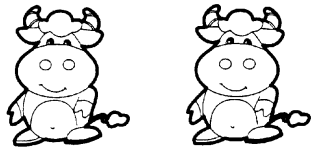

ง

10

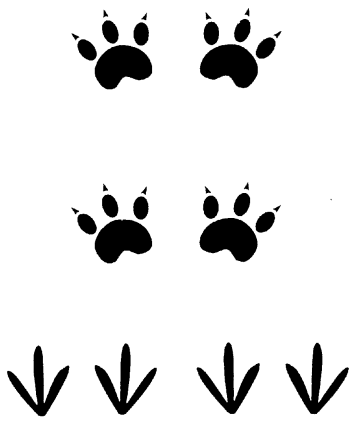

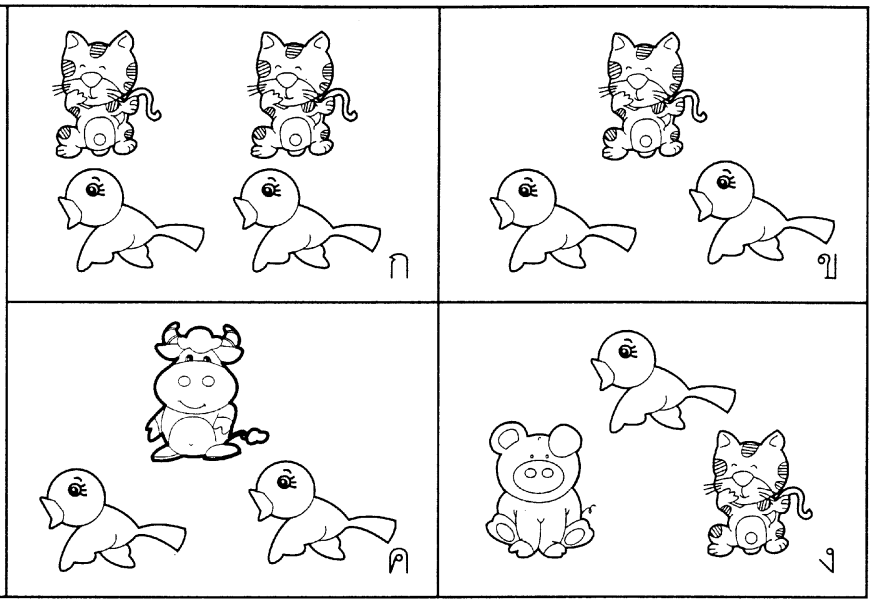

11

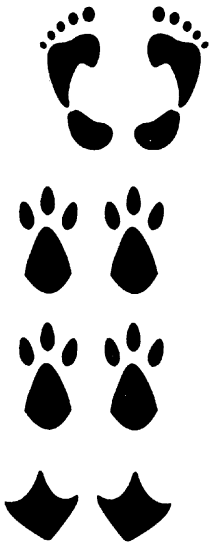

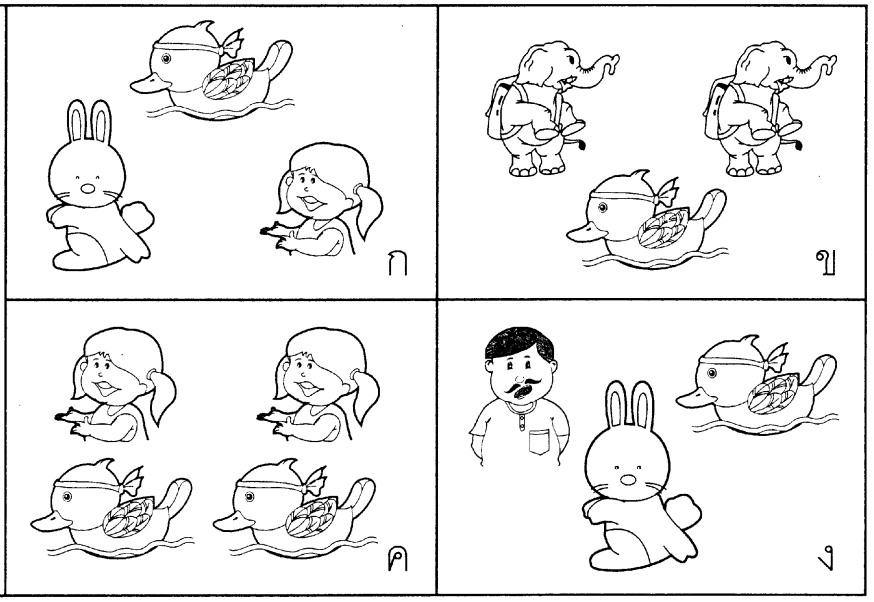

12

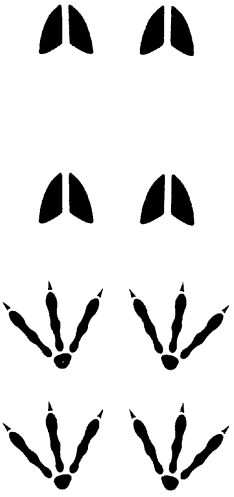

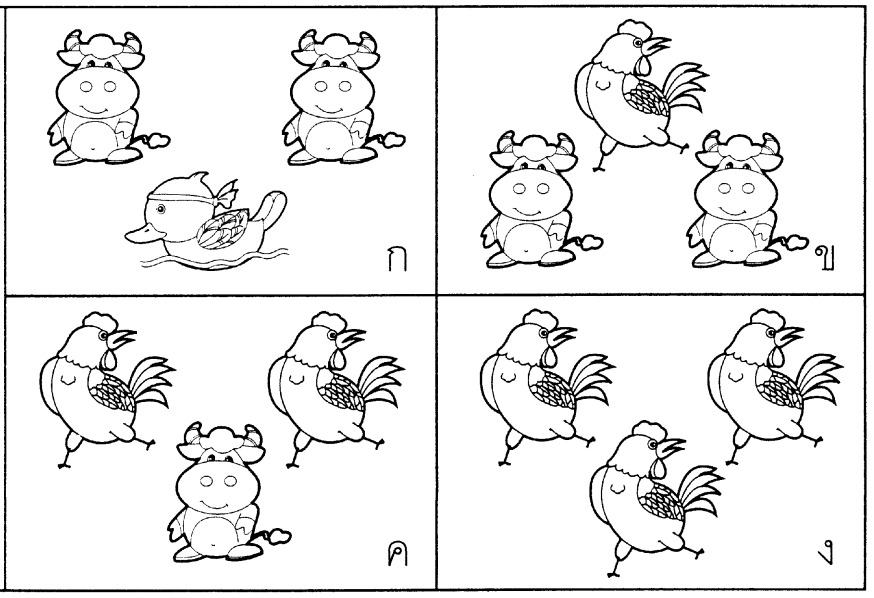

13

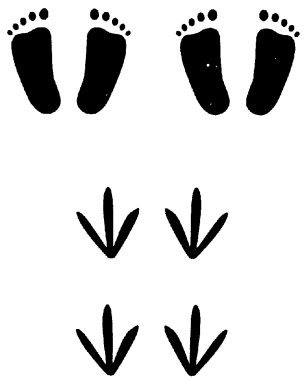

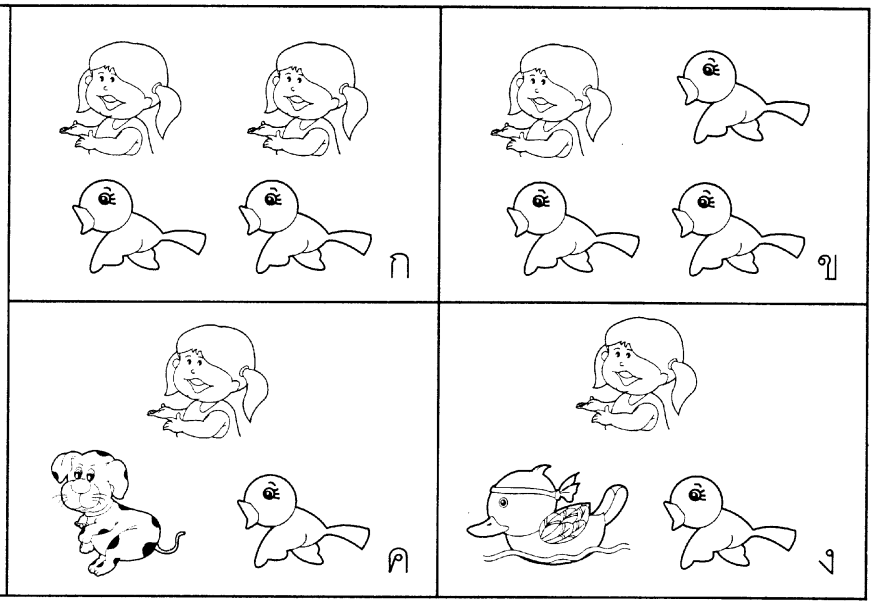

14

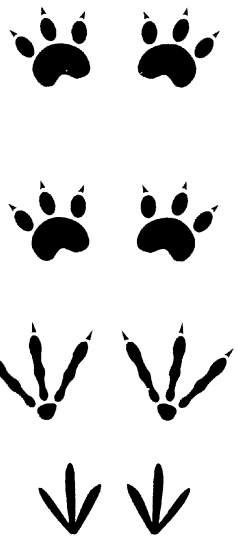

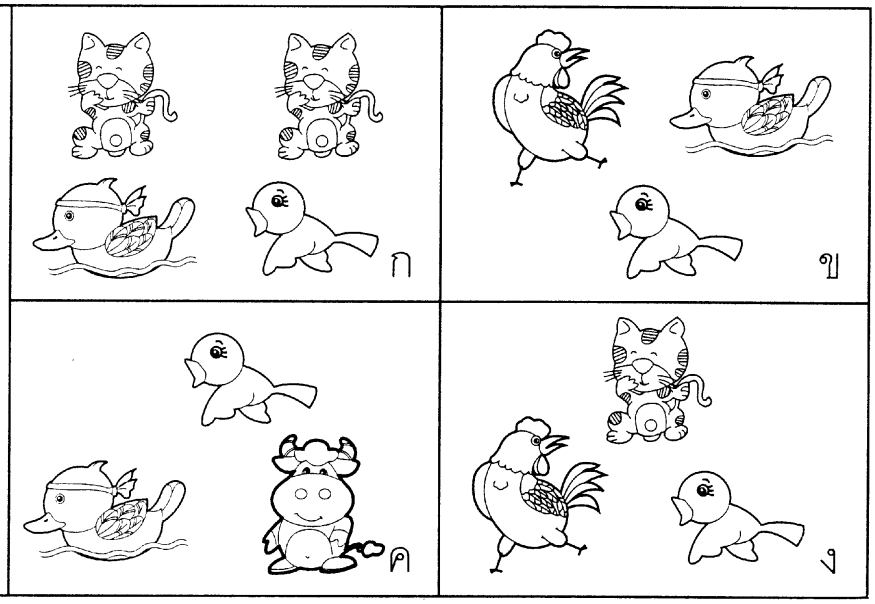

15

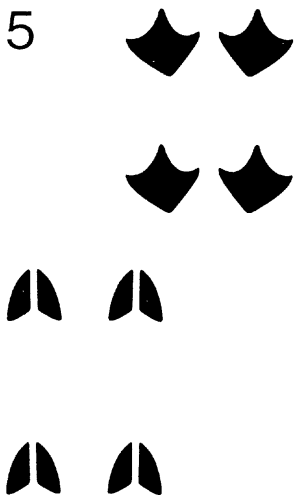

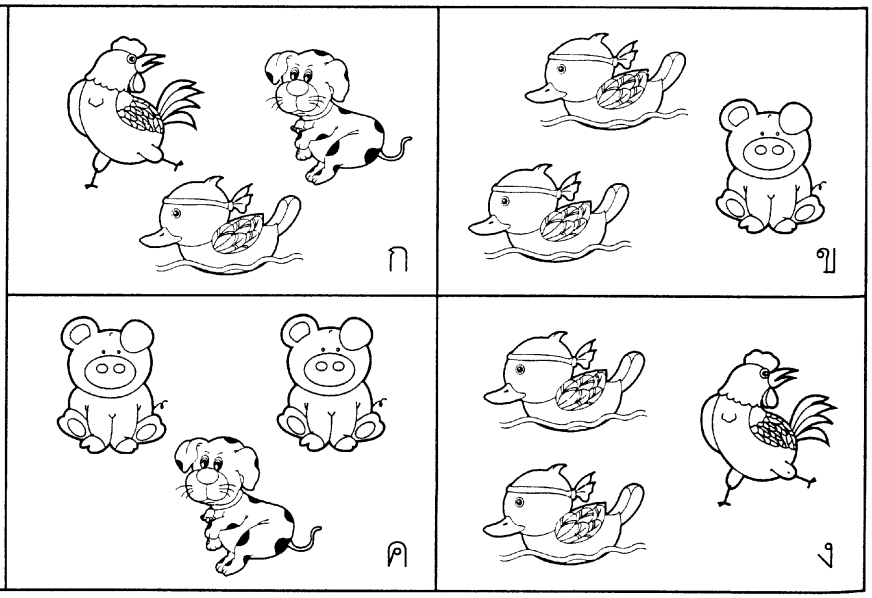

จงขีด ✓ ข้อที่มีภาพต่อเนื่องที่นำมาเติมในช่องว่างได้

1

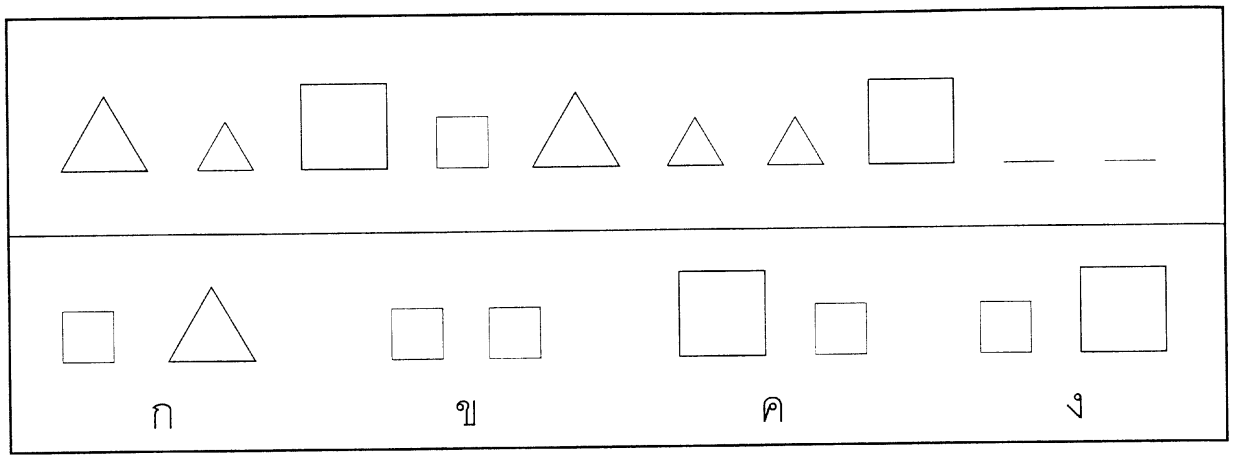

2

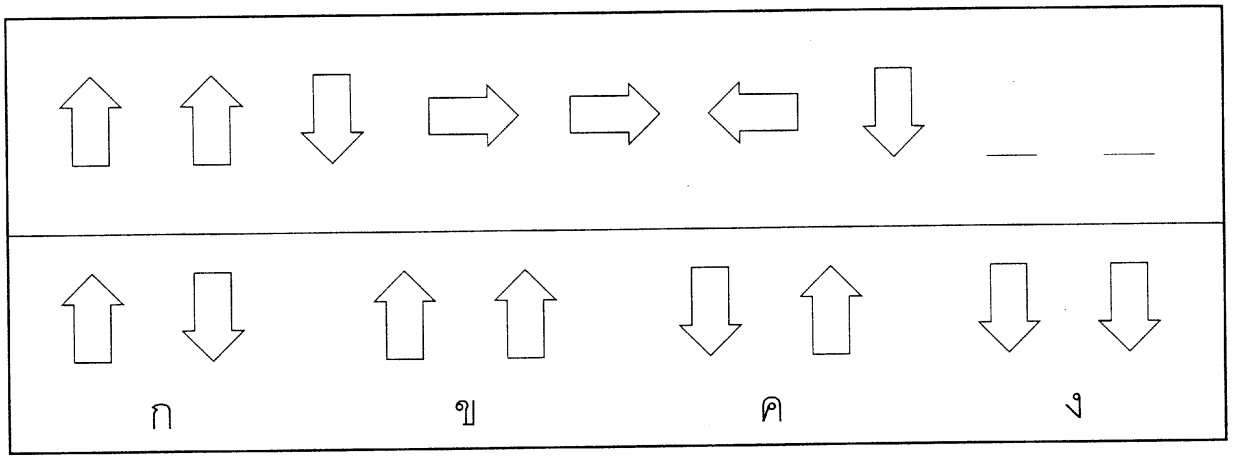

3

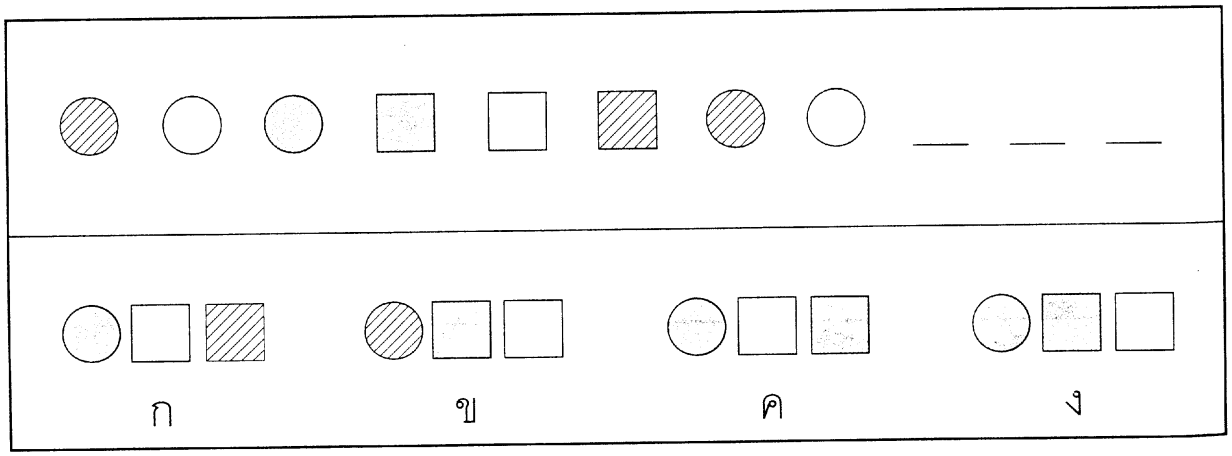

4

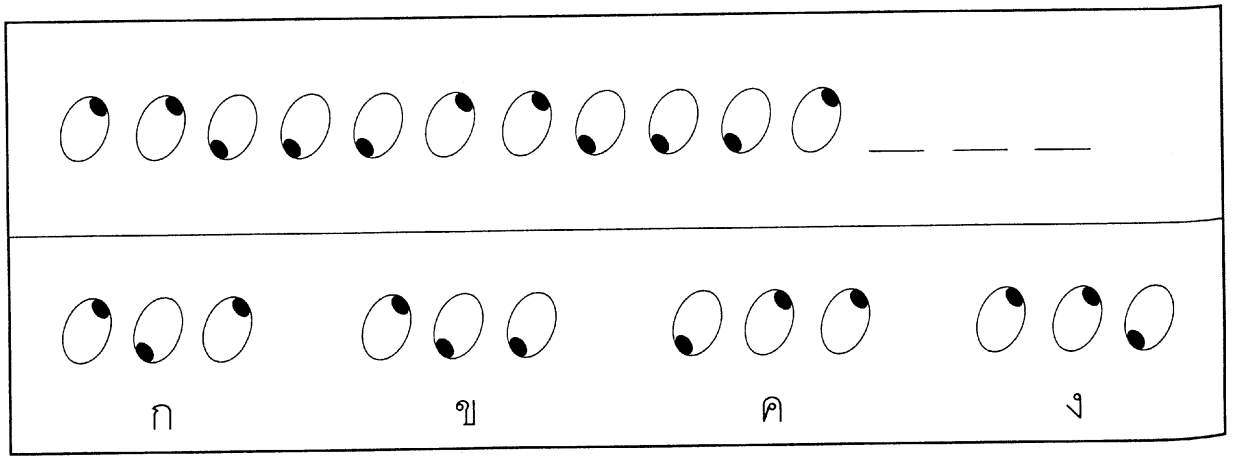

5

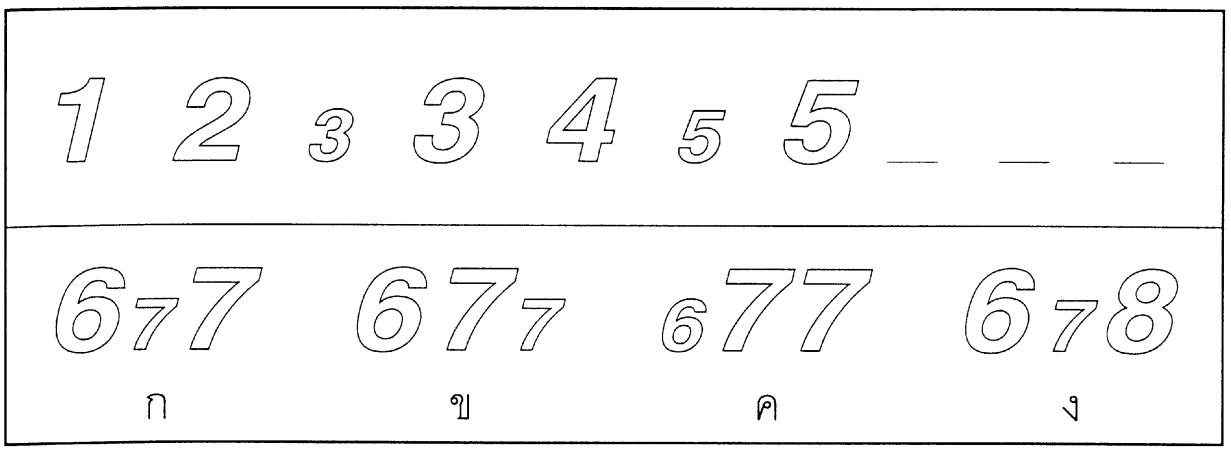

6

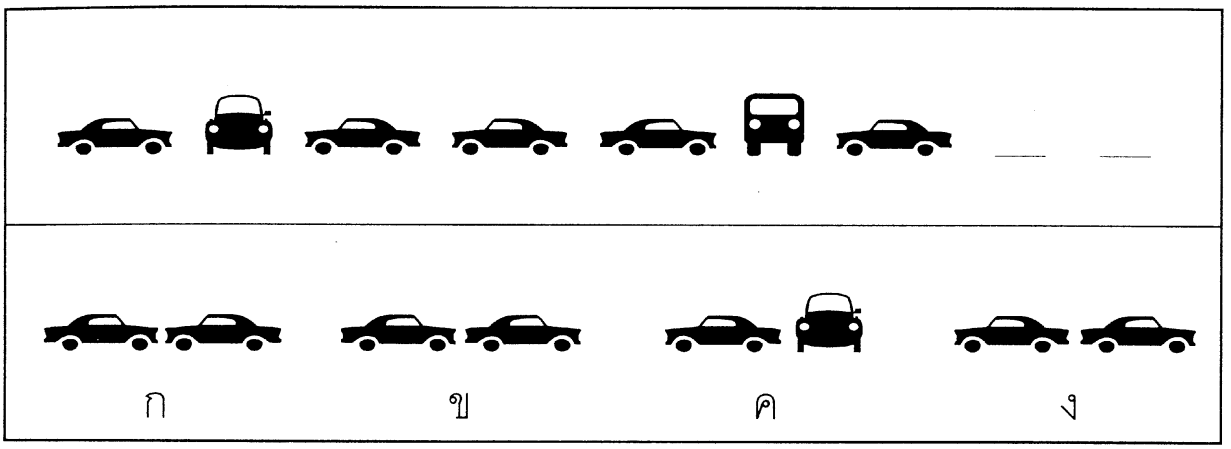

7

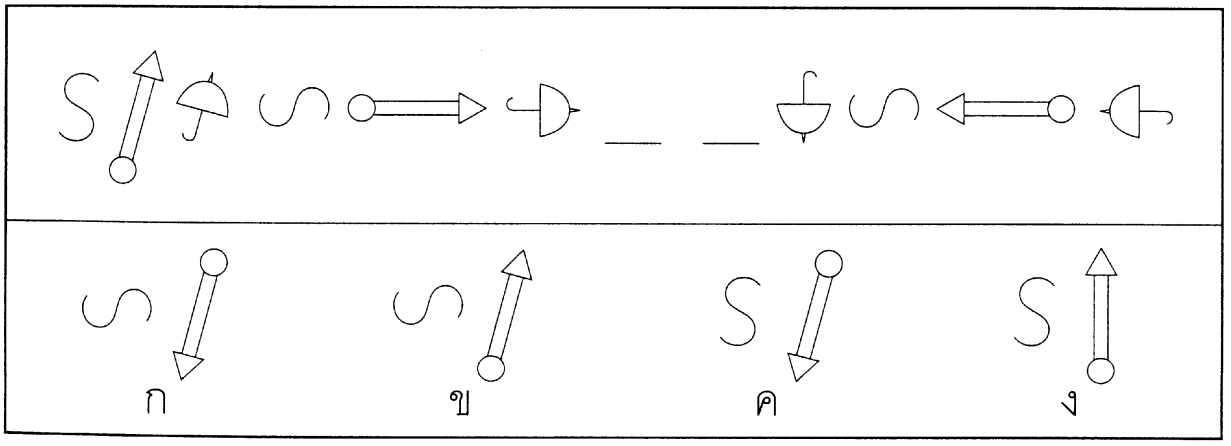

8

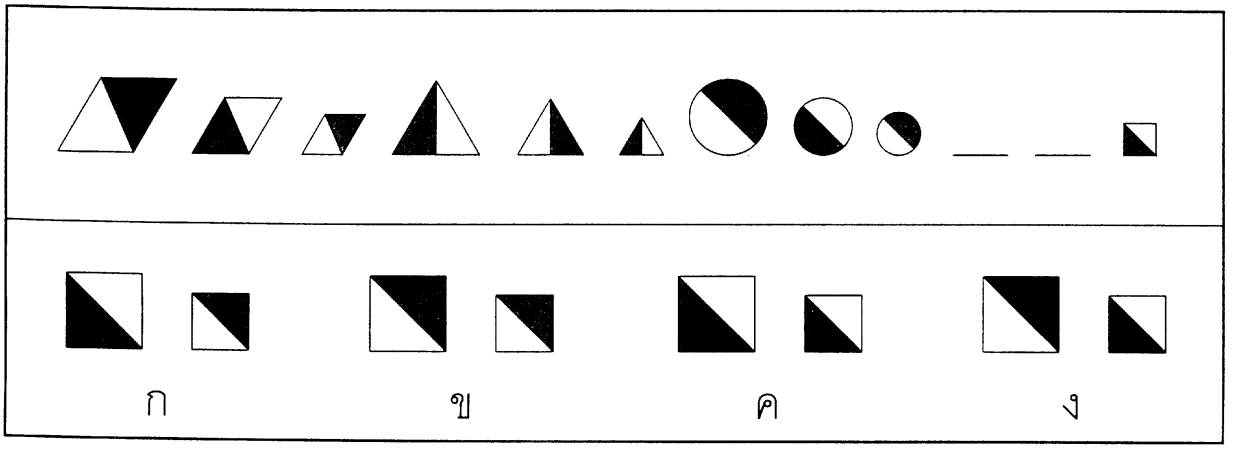

9

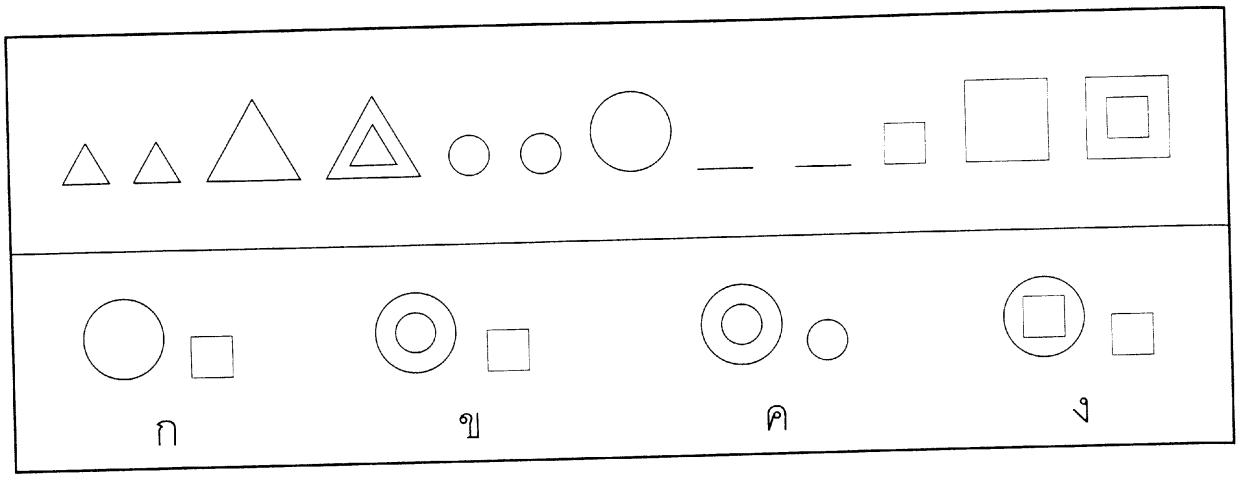

10

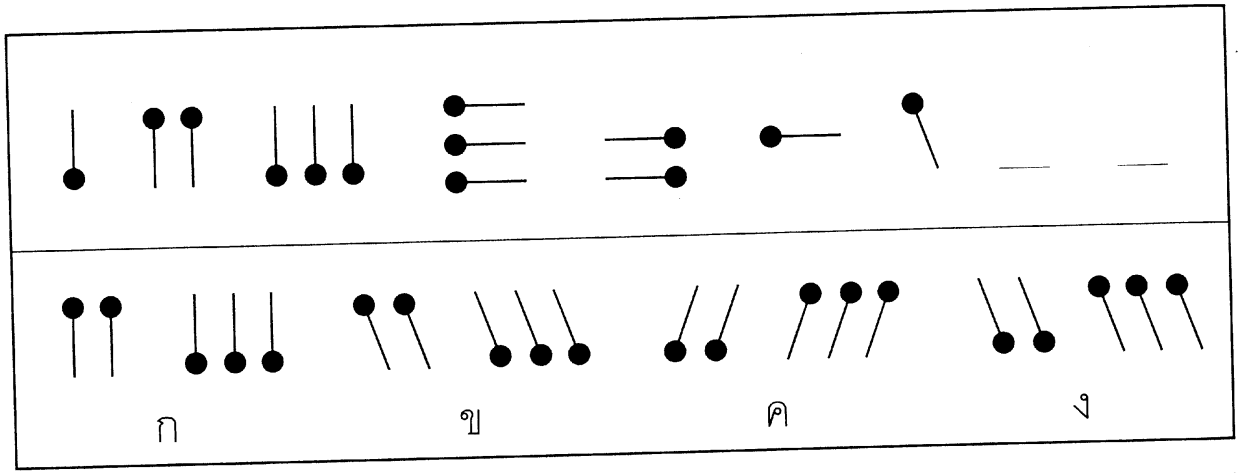

11

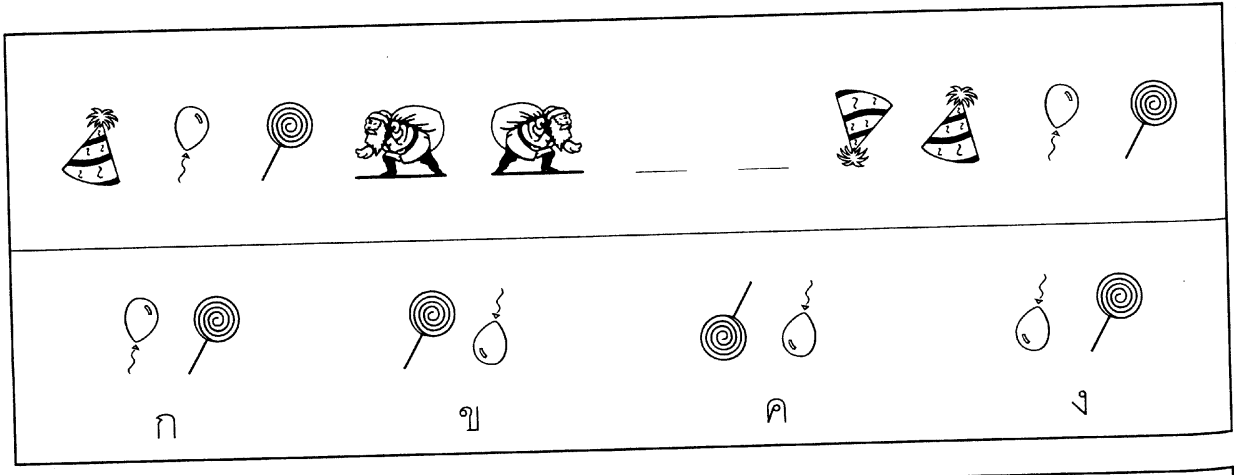

12

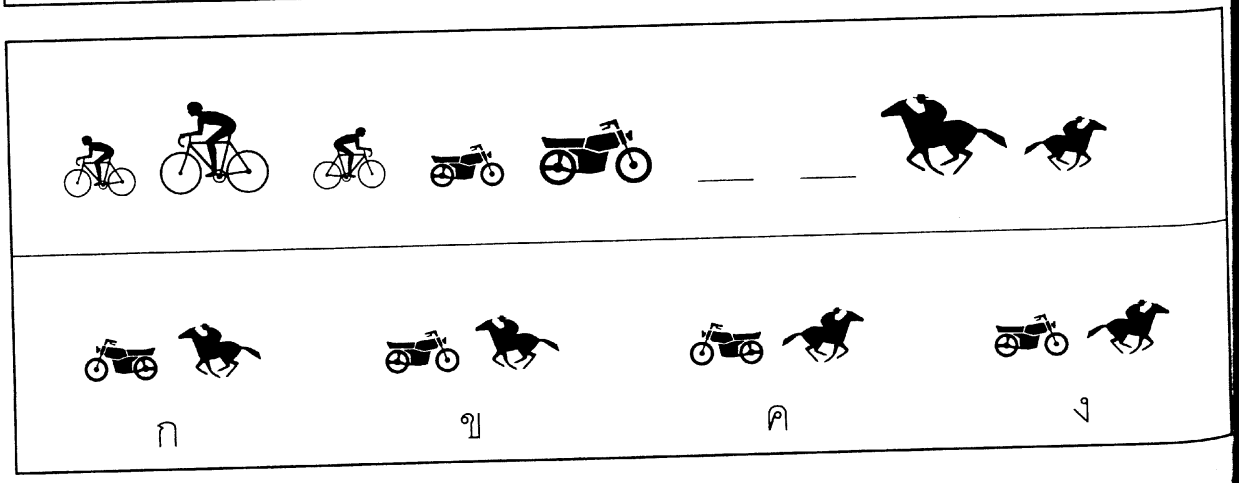

13

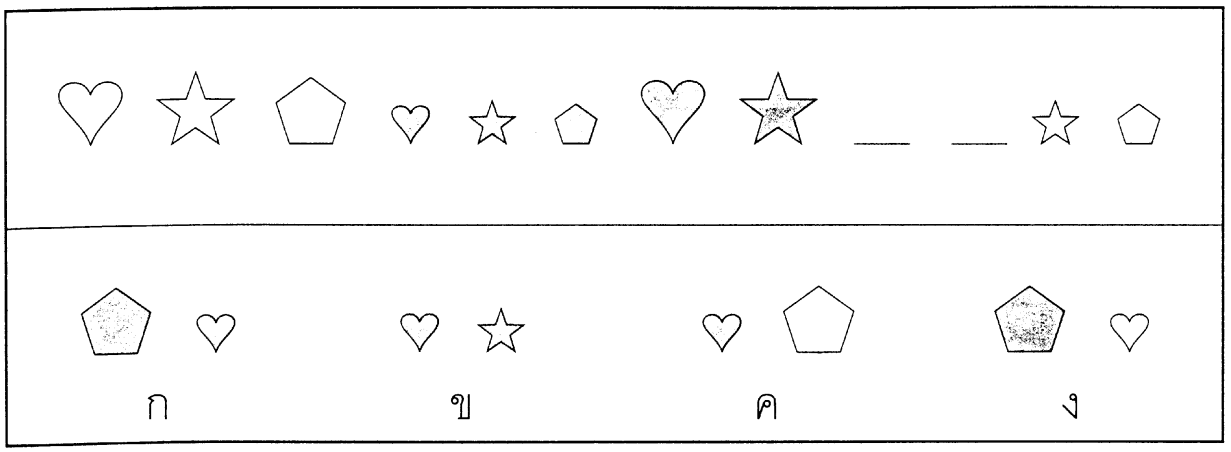

14

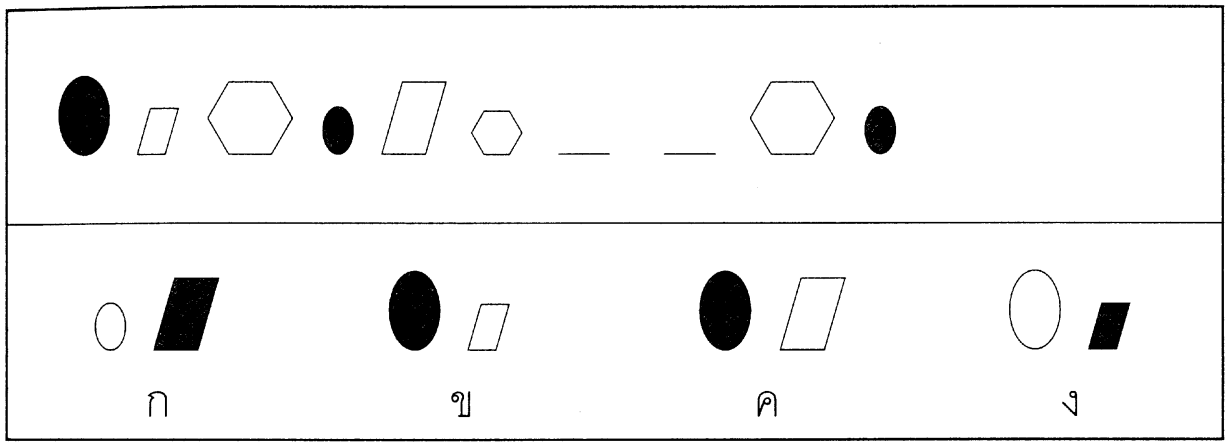

15

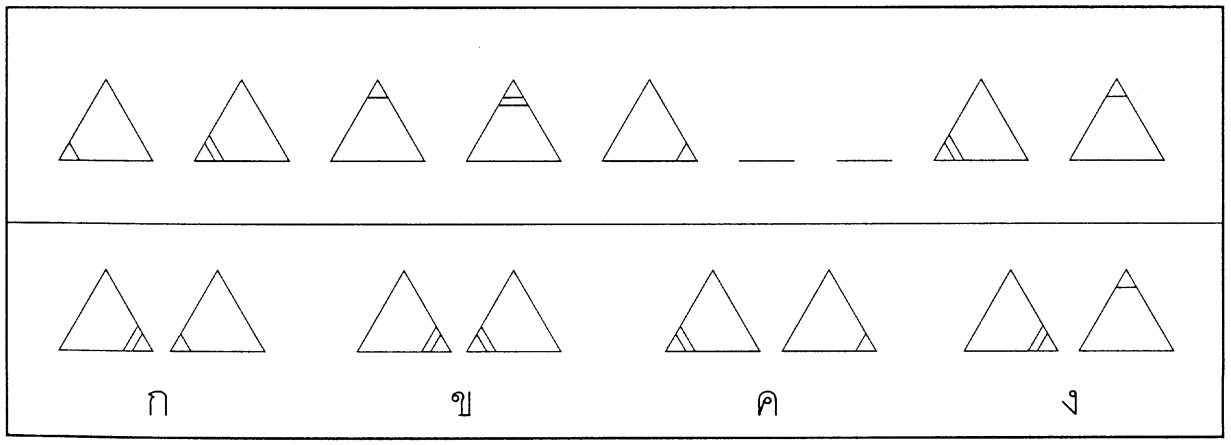

16

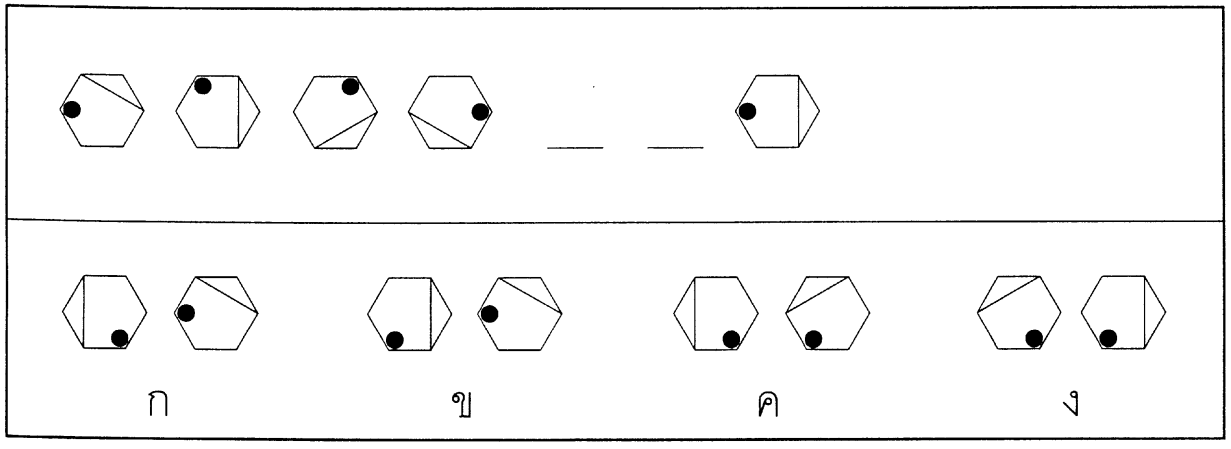

17

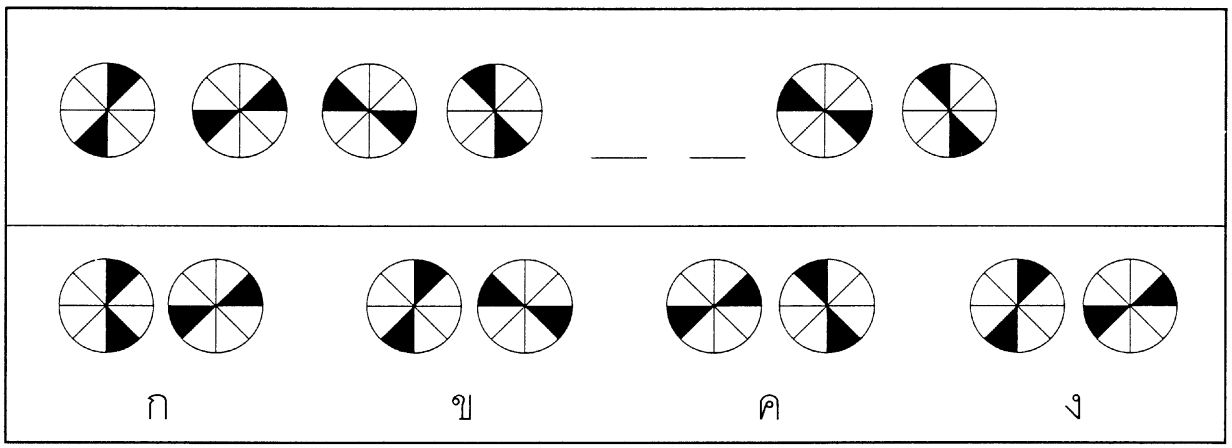

18

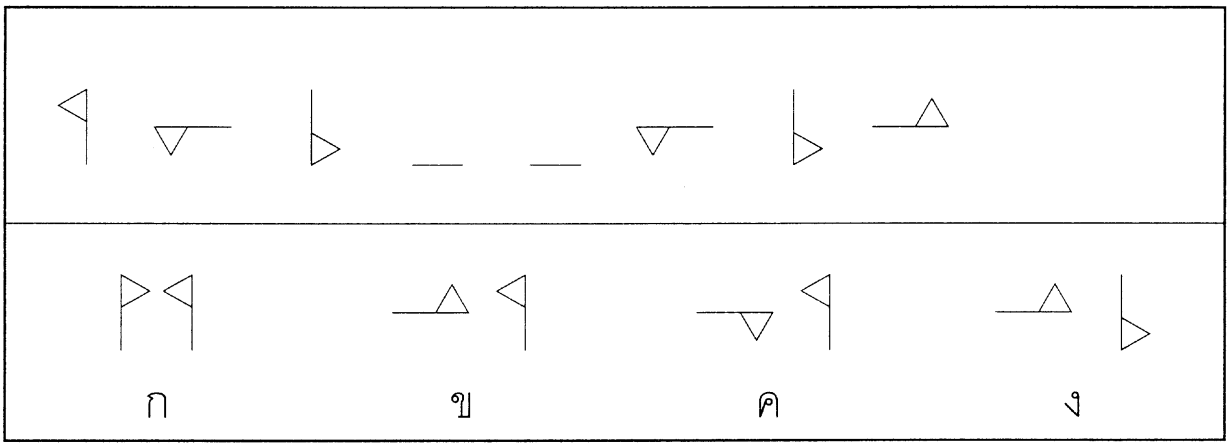

19

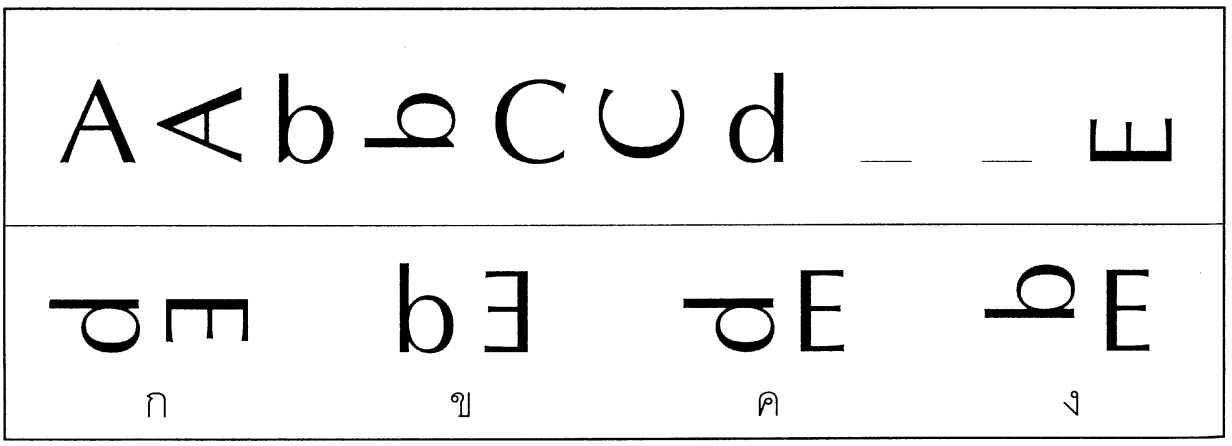

20

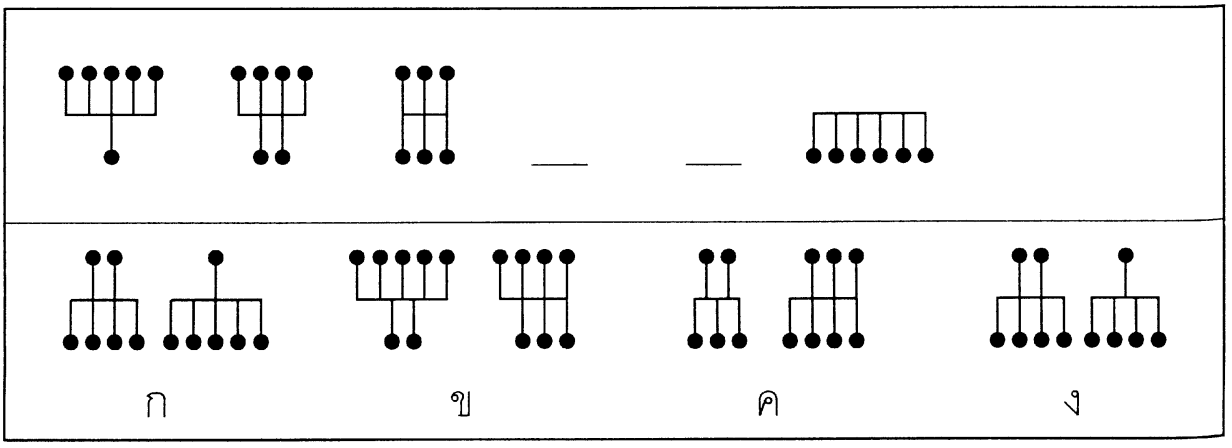

จงเติมจุดในรูป ☐☐ ให้ถูกต้อง

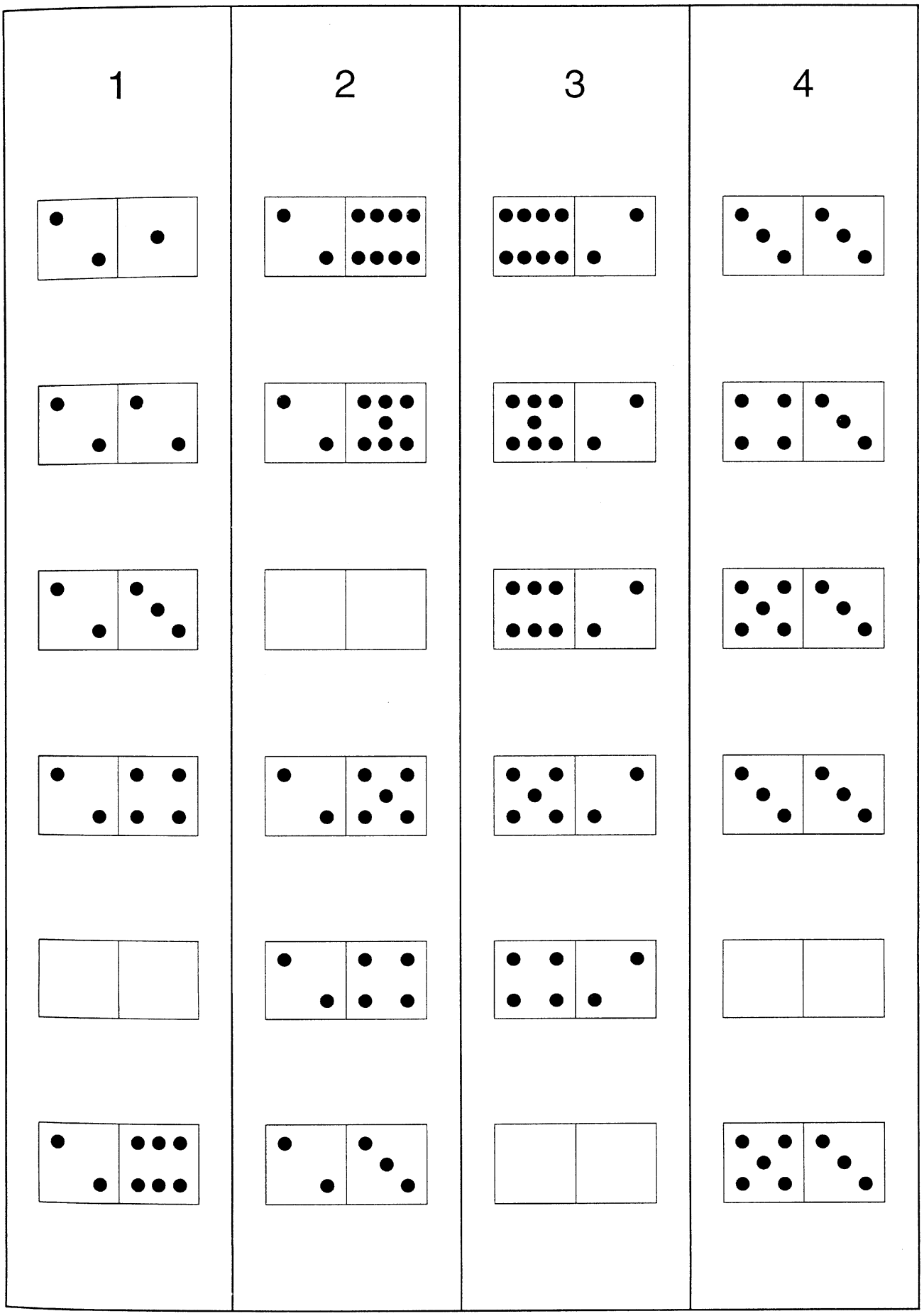

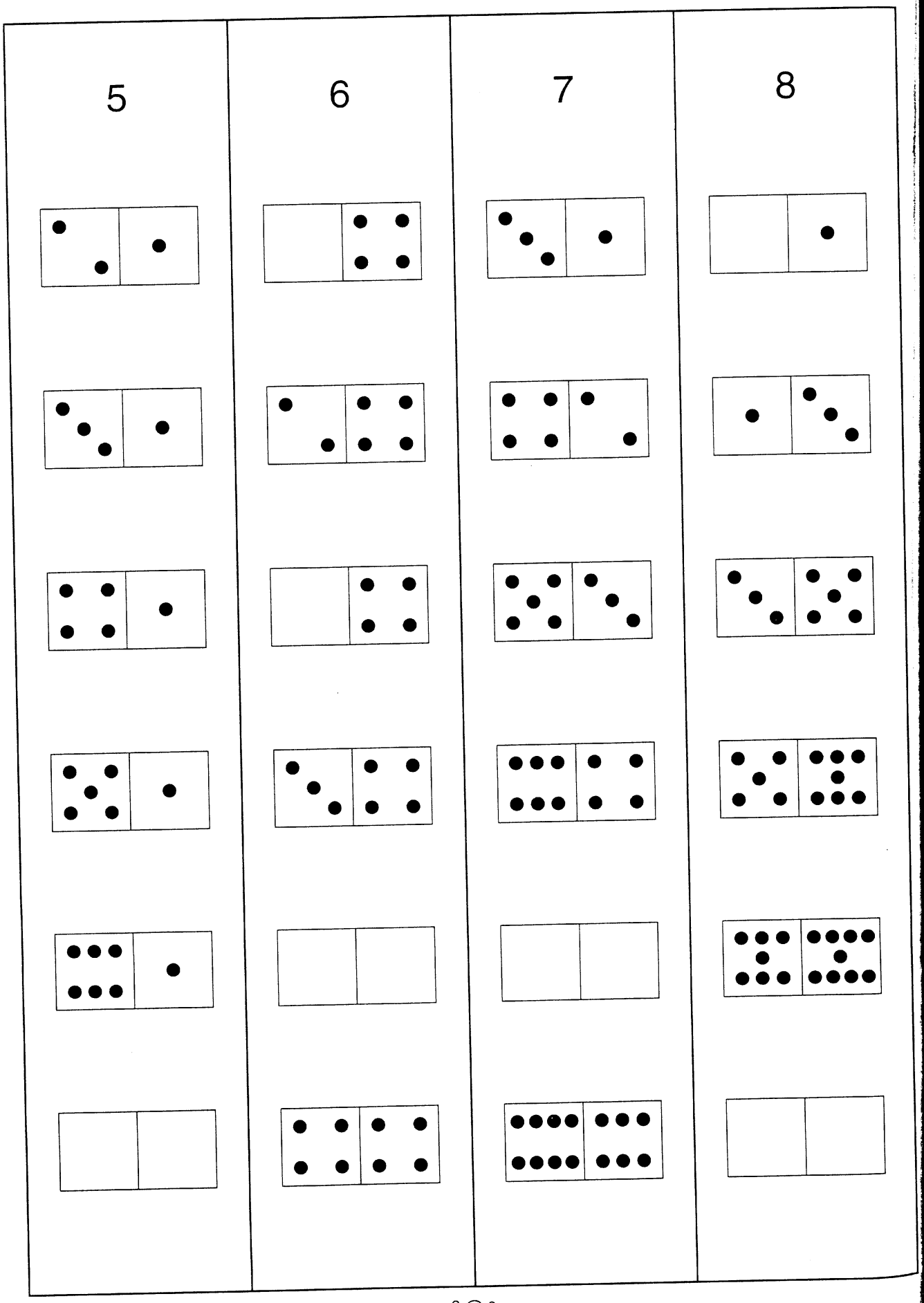
5
6
7
8

9	10	11	12
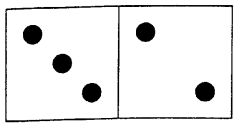	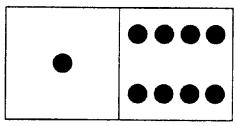	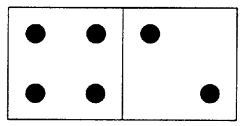	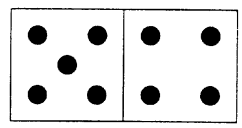
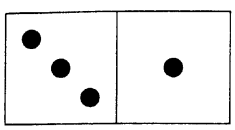	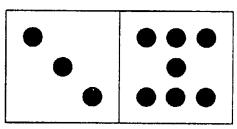	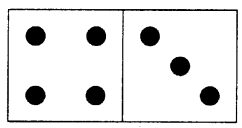	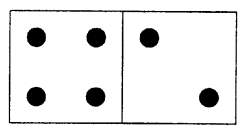
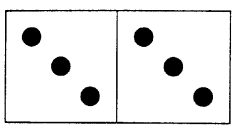	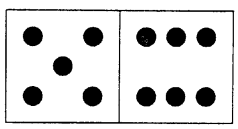	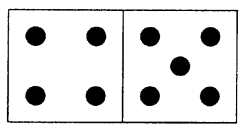	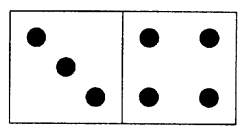
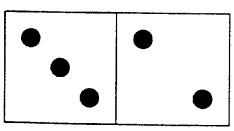		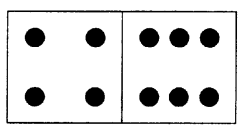	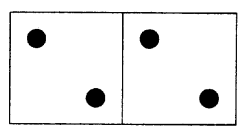
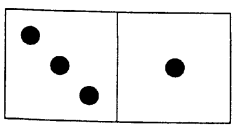	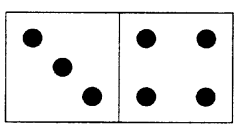	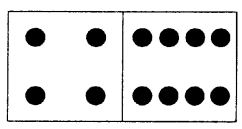	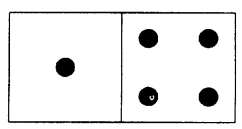
	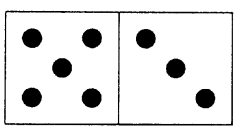		

13

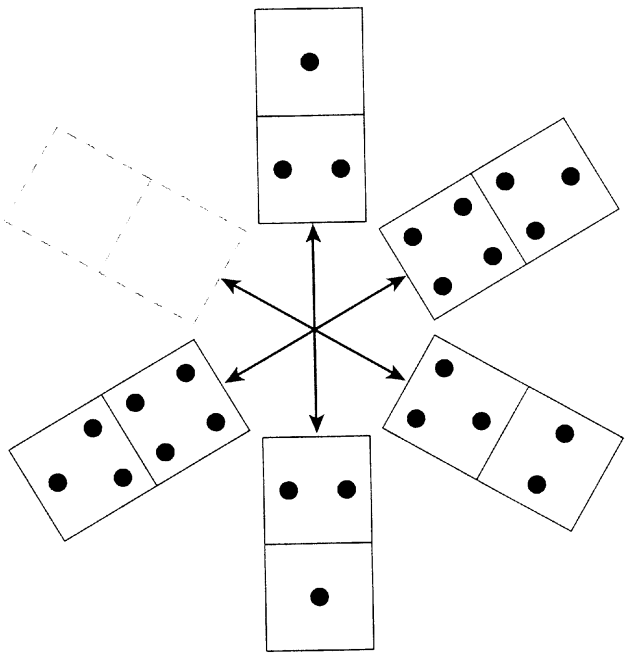

14

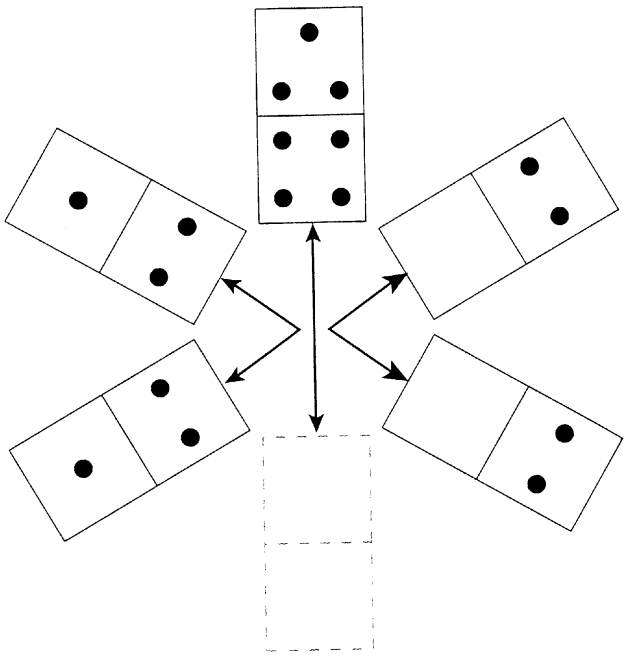

15

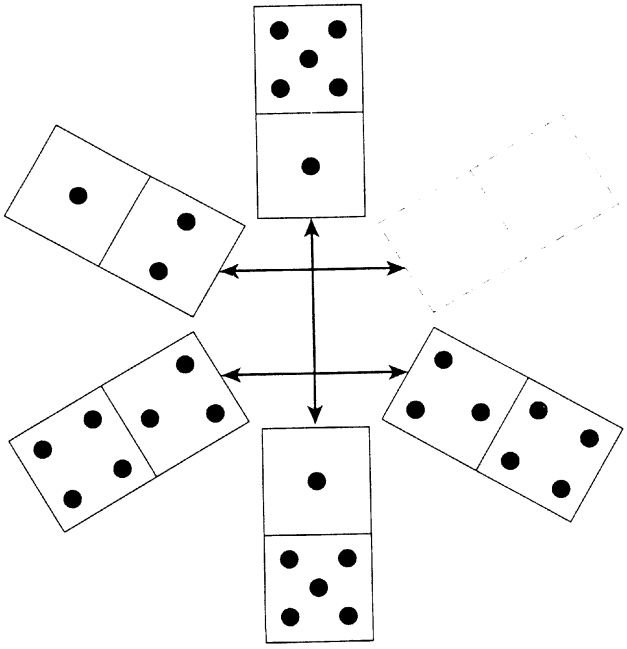

16

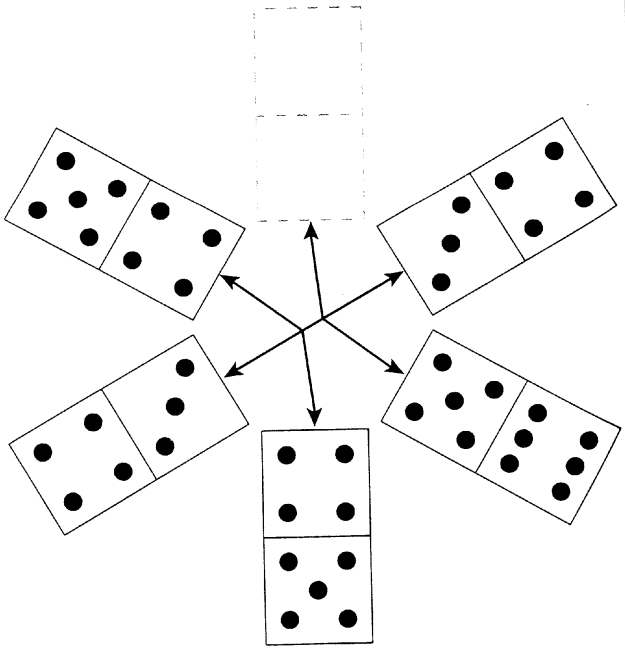

17

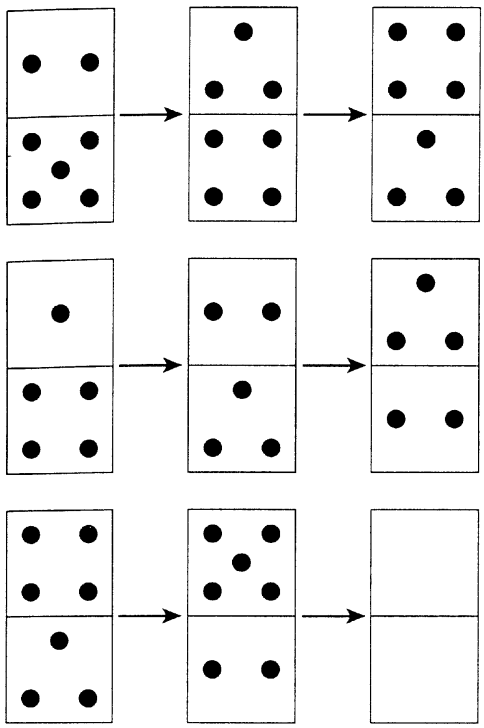

18

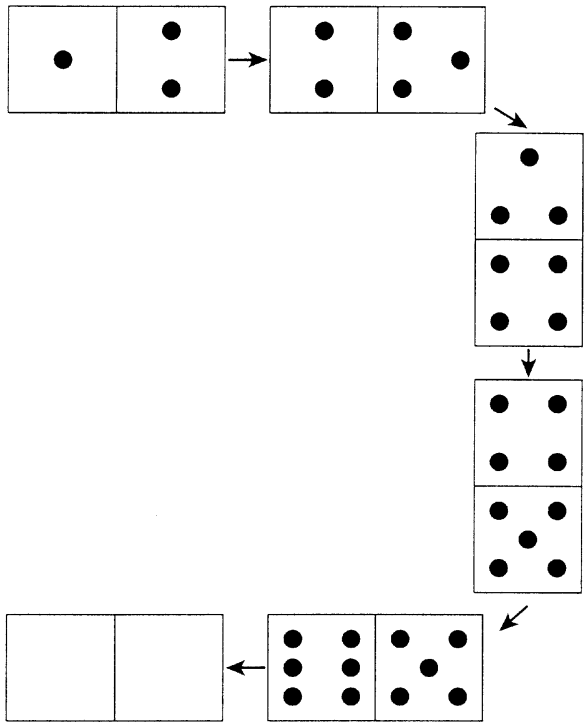

19

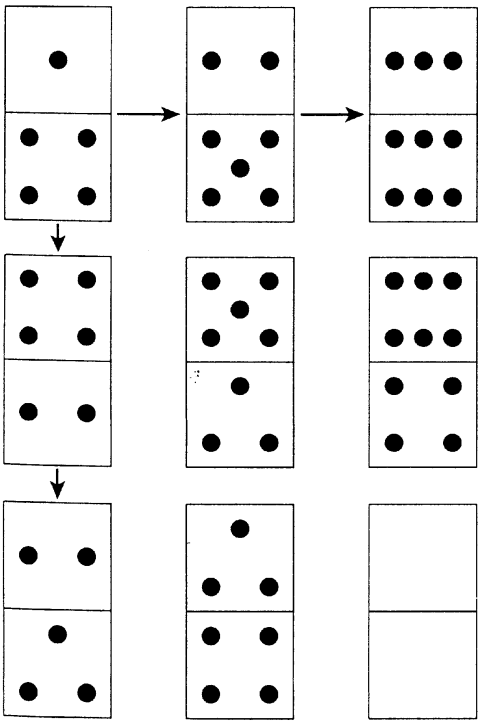

20

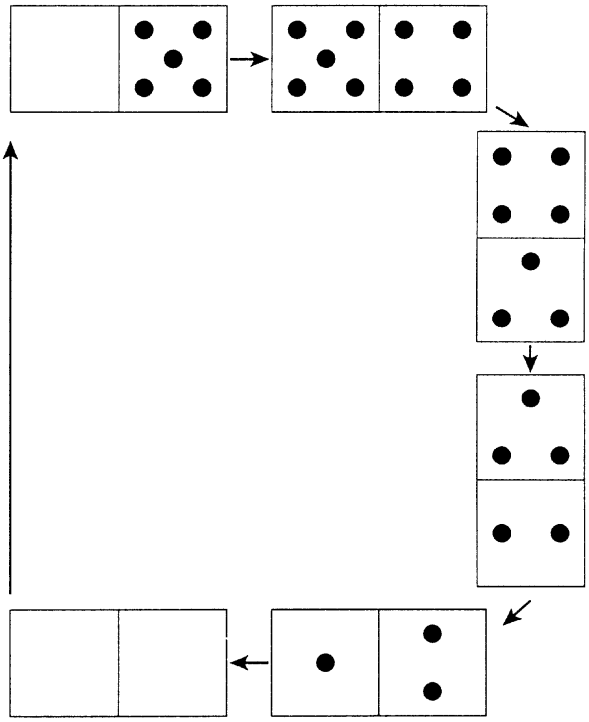

หาความสัมพันธ์ของปริมาณน้ำที่กำหนดในภาพแรก โดย ✓

1 ภาพใดแสดงการรินน้ำจากแก้วลงในอ่างอย่างถูกวิธี

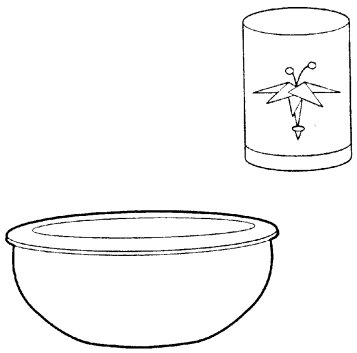

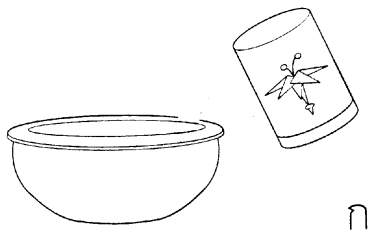

ก

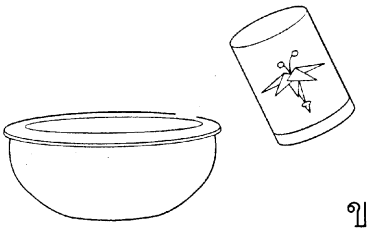

ข

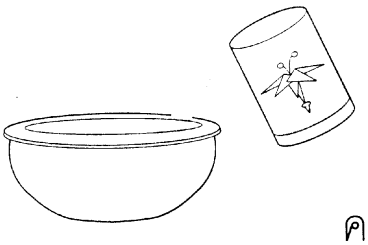

ค

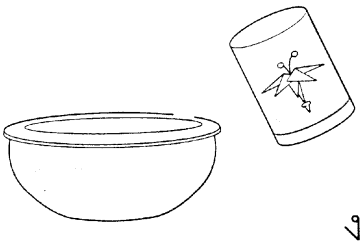

ง

2 น้ำในแก้ว ข้อใดเท่ากับภาพแรก

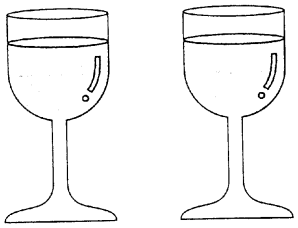

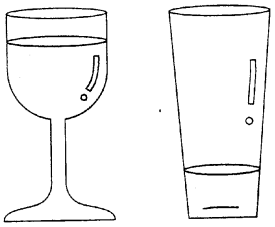

ก

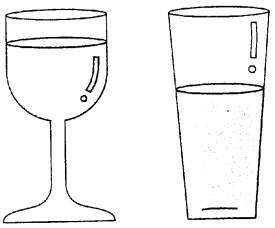

ข

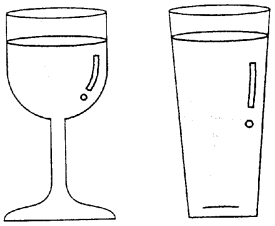

ค

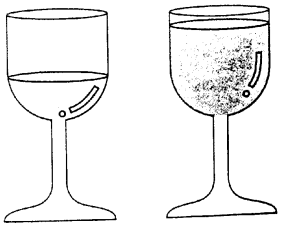

ง

3 น้ำในแก้ว ข้อใดมีปริมาณเท่ากับภาพแรก

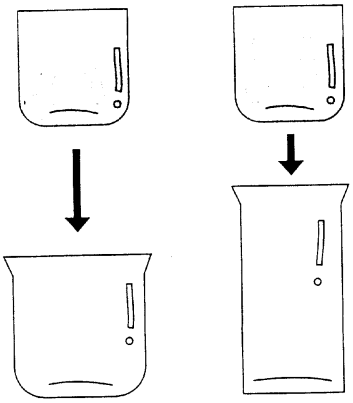

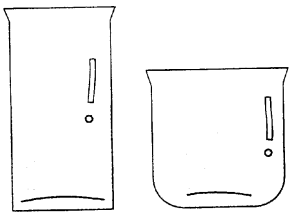

ก

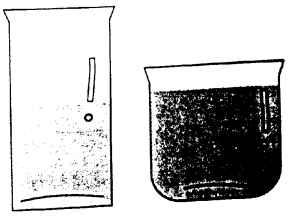

ข

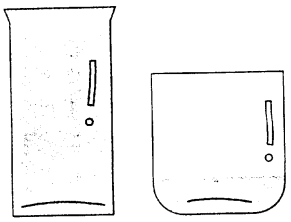

ค

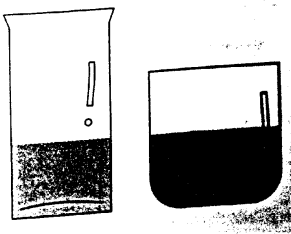

ง

4 เทน้ำลงภาชนะใด ไม่ล้น

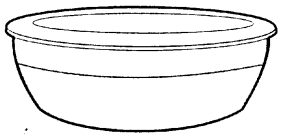

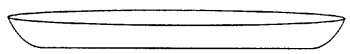

ก

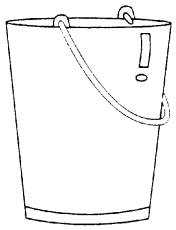

ข

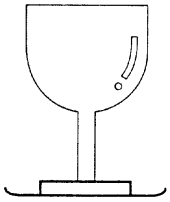

ค

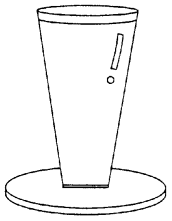

ง

5 น้ำข้อใด เท่ากับภาพแรก

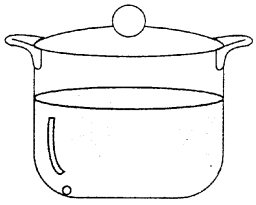

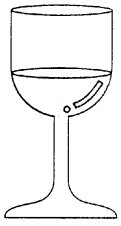

ก

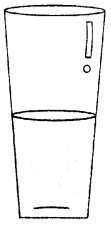

ข

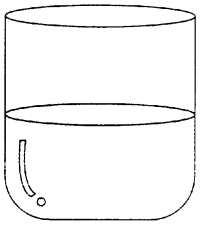

ค

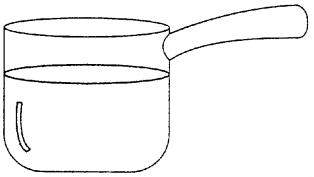

ง

6 นำน้ำในแก้วที่ 2 เทลงในแก้วที่มีขนาดเล็กกว่า ระดับน้ำจะเป็นอย่างไร

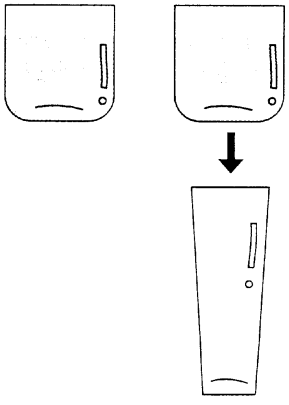

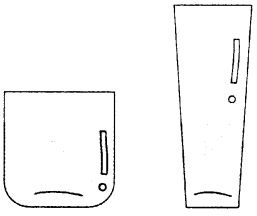

ก

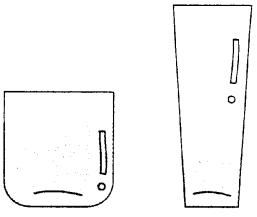

ข

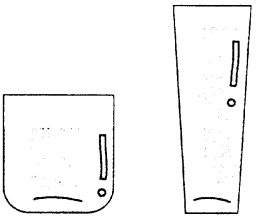

ค

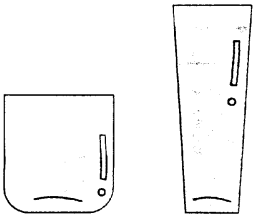

ง

7 อ่างแก้ว 2 ใบ มีระดับน้ำเท่ากันนำเต่า 2 ตัวขนาดเล็กและใหญ่ ใส่ในอ่างแก้วอ่างละ 1 ตัว ระดับน้ำจะเป็นอย่างไร

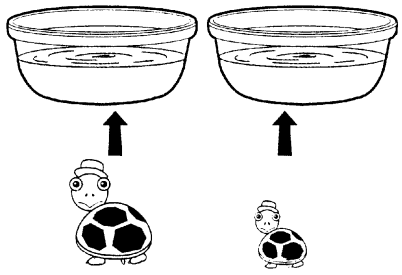

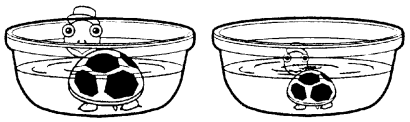

ก

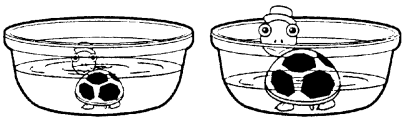

ข

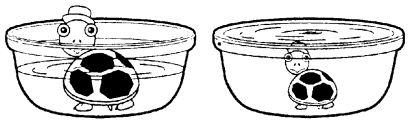

ค

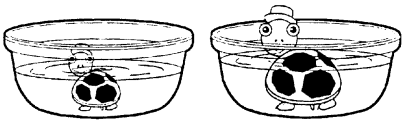

ง

8 อ่างน้ำมีน้ำอยู่ครึ่งอ่าง ถ้าหมูลงไปนอนอาบน้ำในอ่างระดับน้ำจะเป็นอย่างไร

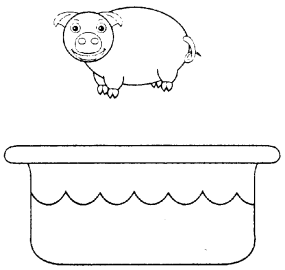

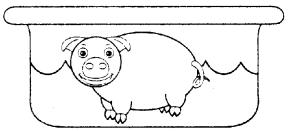

ก

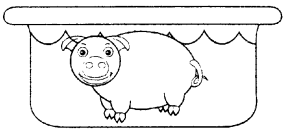

ข

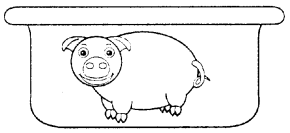

ค

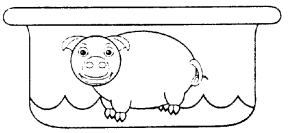

ง

9 ท่าเรือแห่งหนึ่งมีเรือบรรทุกสินค้าจอดอยู่ถ้าขนลังสินค้าใส่เรือจนเต็มลำ ระดับน้ำจะเป็นอย่างไร

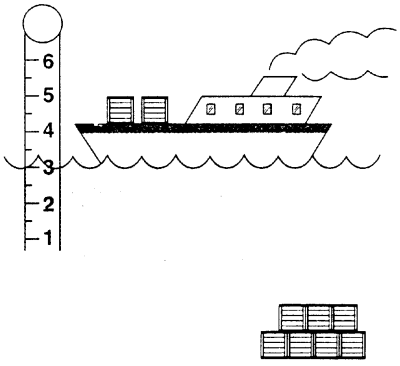

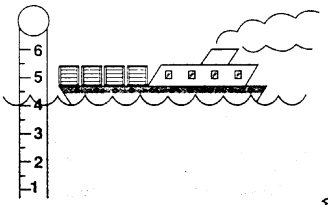

ก

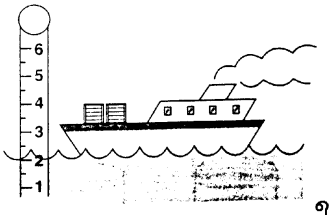

ข

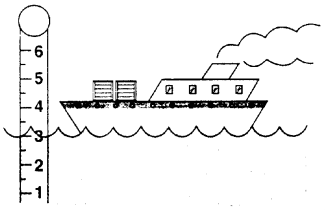

ค

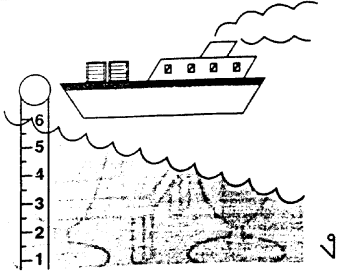

ง

10 นำน้ำในขัน 2 ใบ ซึ่งมีปริมาณเท่ากันใส่ในแก้ว 2 ใบที่มีขนาดเท่ากันแต่ต่างกันตรงก้น คือใบหนึ่งก้นลึกกว่า ระดับน้ำในแก้วจะเป็นอย่างไร

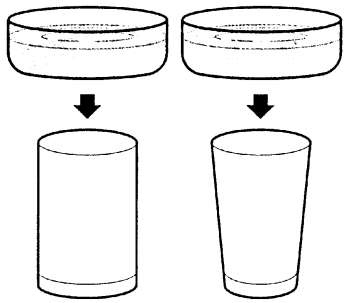

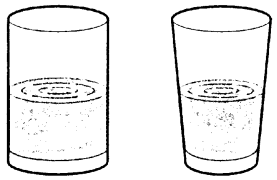

ก

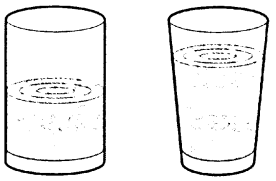

ข

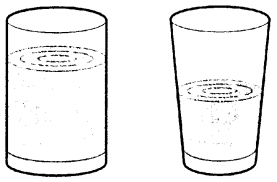

ค

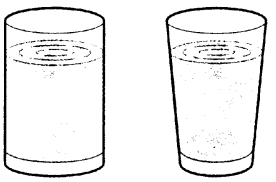

ง

11 อ่างอาบน้ำมีน้ำอยู่ครึ่งอ่าง ถ้าเจ้าตูบจอมซน 2 ตัวนี้ลงไปนอนอาบน้ำในอ่าง ระดับน้ำจะเป็นอย่างไร

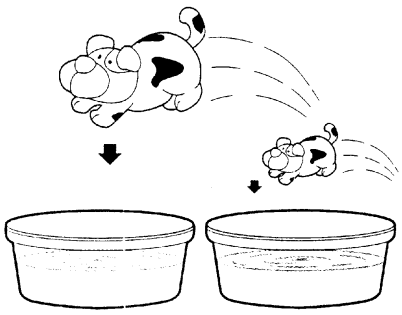

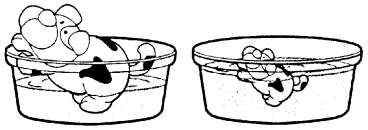

ก

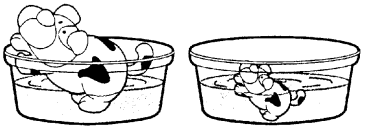

ข

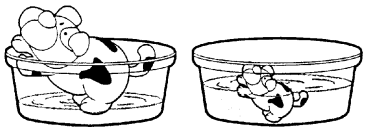

ค

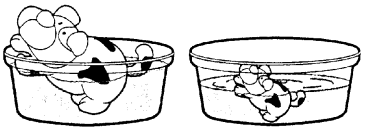

ง

12 นำน้ำในแก้ว 2 ใบที่มีขนาดต่างกันแต่มีปริมาณน้ำเท่ากันมาใส่ในแก้วที่มีขนาดและแบบเดียวกัน จะเป็นอย่างไร

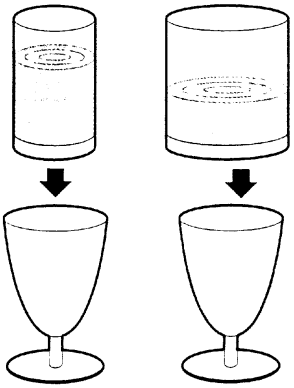

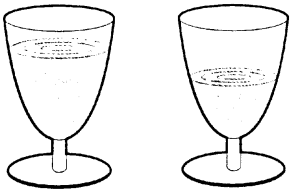

ก

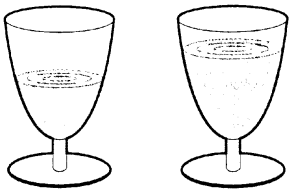

ข

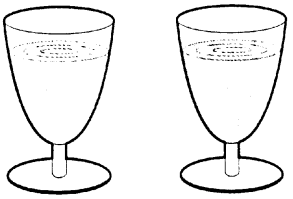

ค

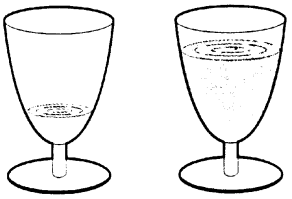

ง

13

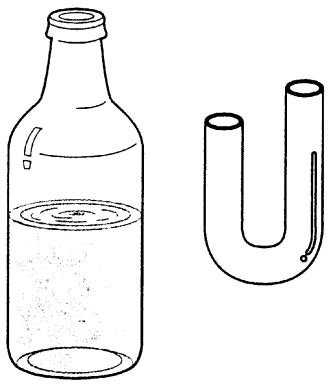

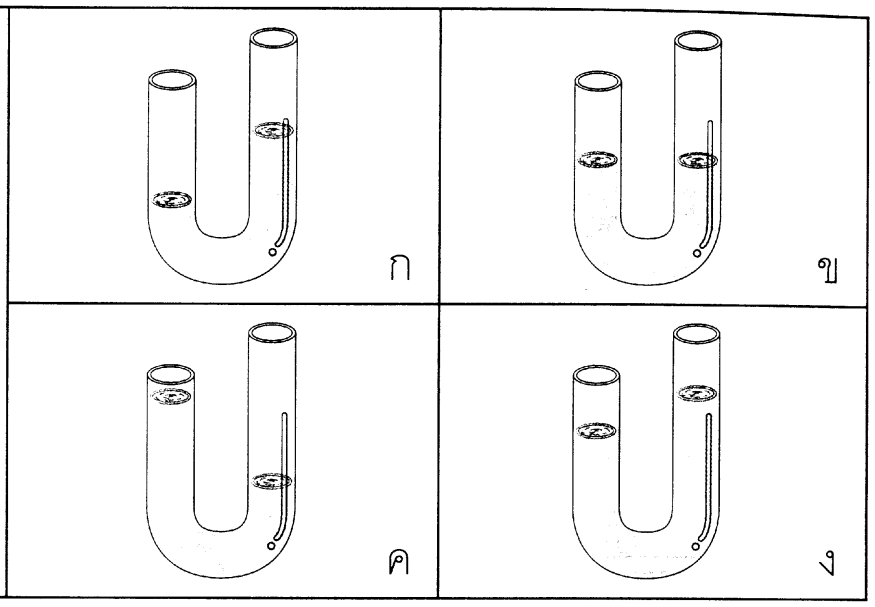

ถ้าเอาน้ำจากขวดเทลงในหลอดแก้วรูปตัว **U** ระดับน้ำจะเป็นอย่างไร

14

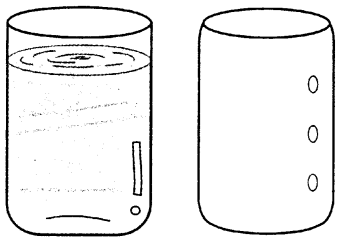

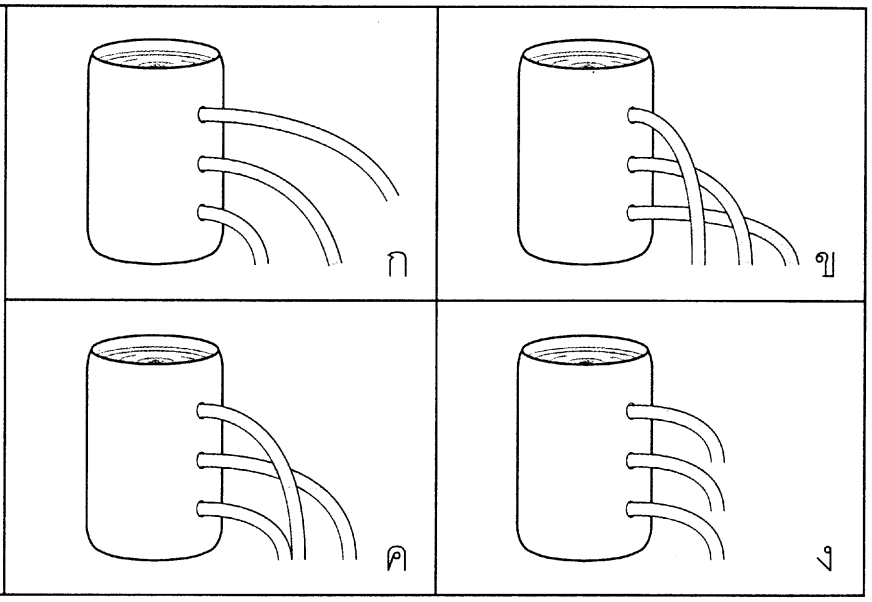

ถ้าเอาน้ำใส่กระป๋องที่เจาะรูไว้เรียงจากบนลงล่างขนาดรูเท่า ๆ น้ำที่ไหลออกจากรูจะมีลักษณะอย่างไร

15 ถ้าต้องการจะถ่ายน้ำจากถังลงใส่ขวดโหลโดยใช้สายยาง ต้องวางถังและขวดในลักษณะใดจึงถ่ายได้สะดวกที่สุด

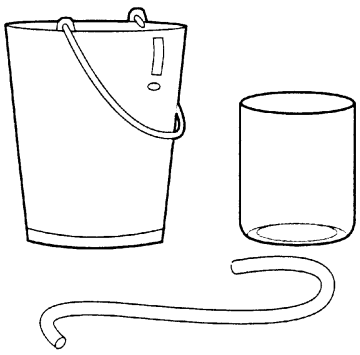

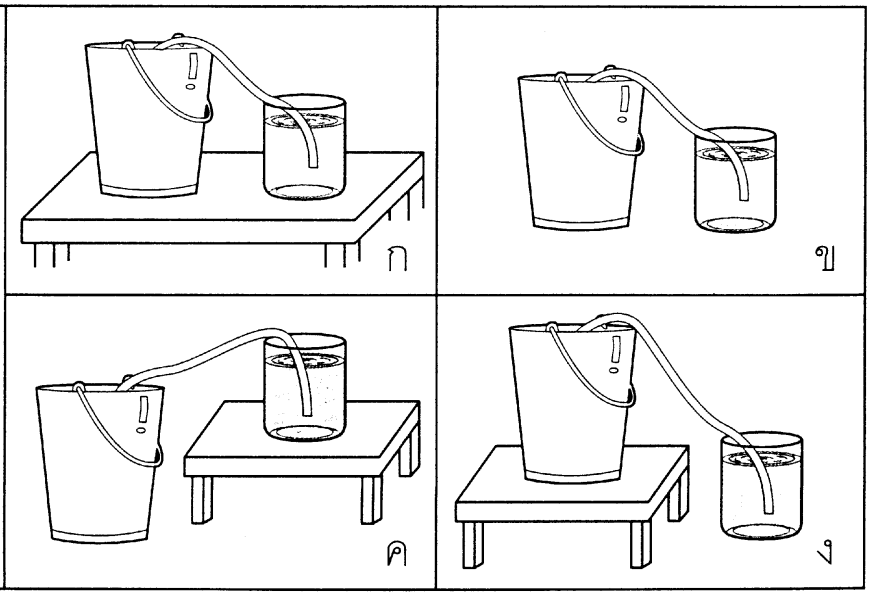

จงขีด ✓ ข้อที่มีน้ำหนักสัมพันธ์กับภาพในช่องแรก

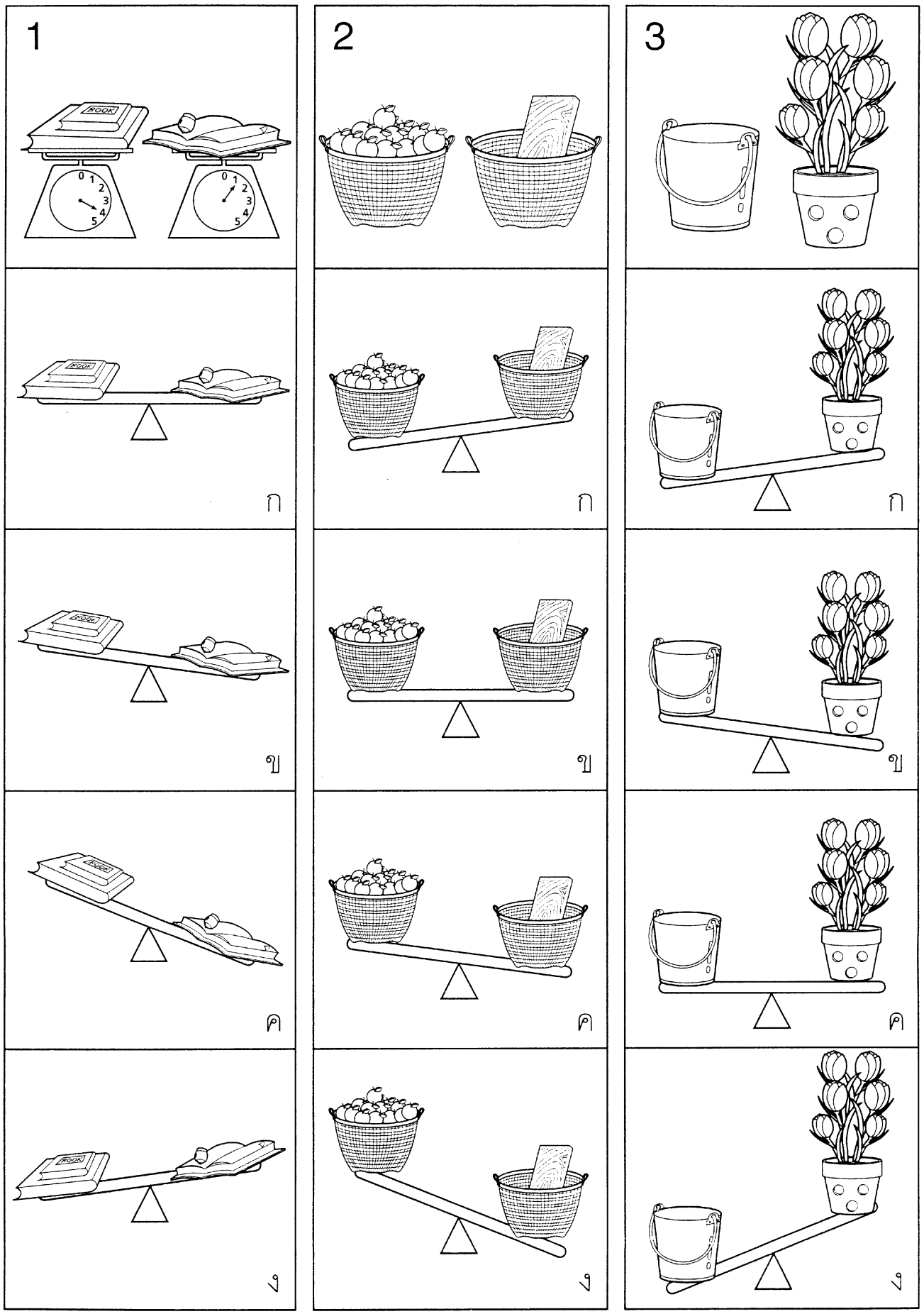

4

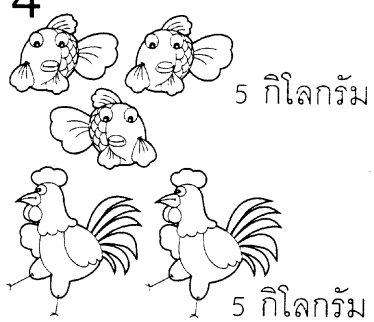

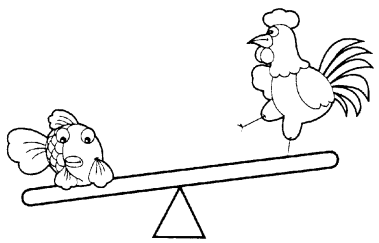

ก

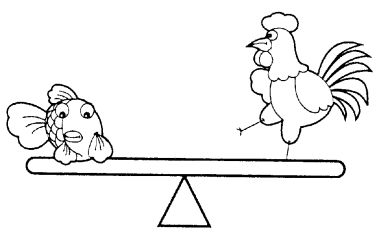

ข

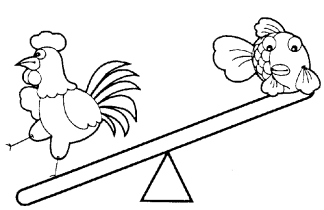

ค

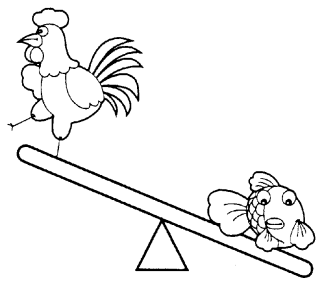

ง

5

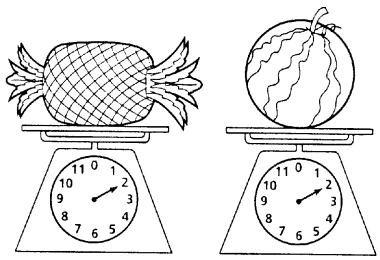

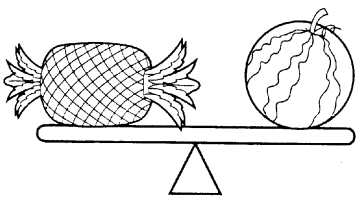

ก

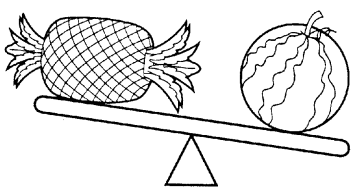

ข

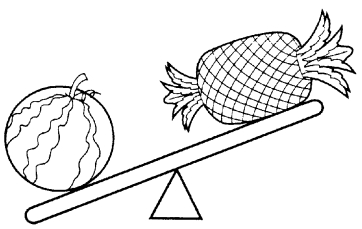

ค

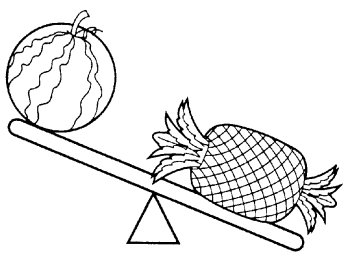

ง

6

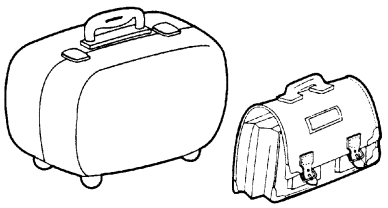

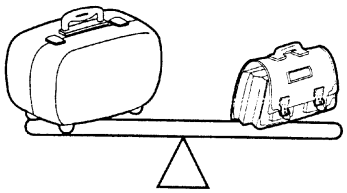

ก

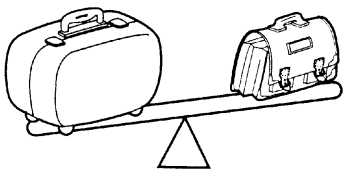

ข

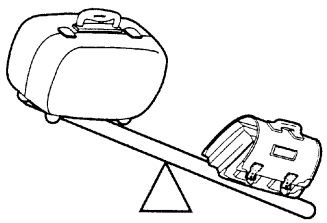

ค

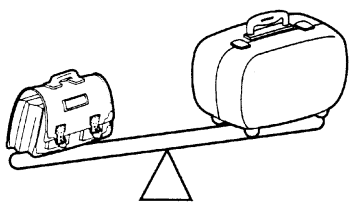

ง

7

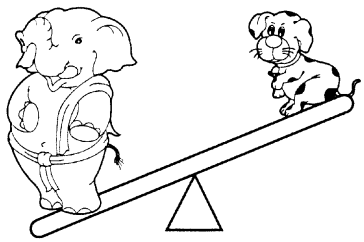

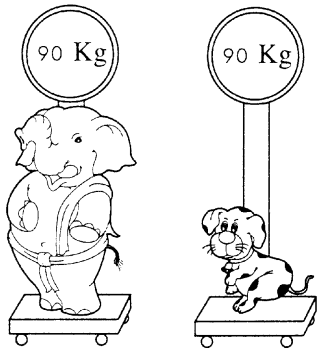

ก

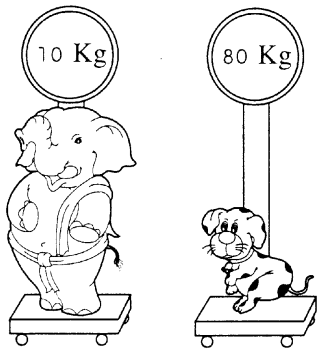

ข

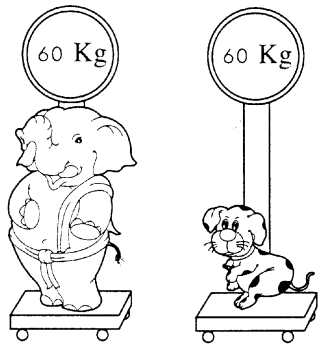

ค

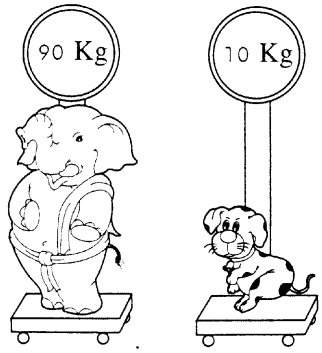

ง

8

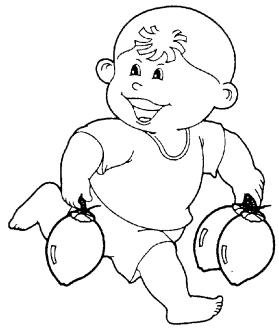

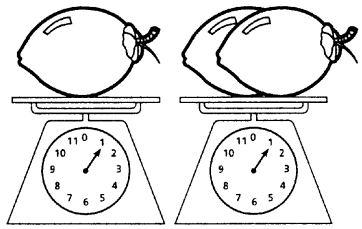

ก

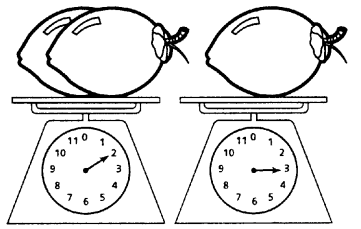

ข

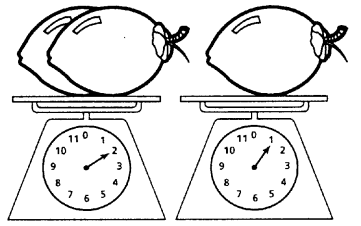

ค

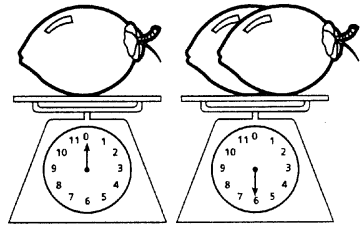

ง

9

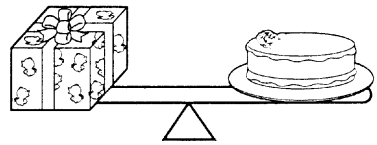

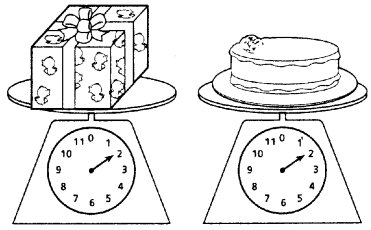

ก

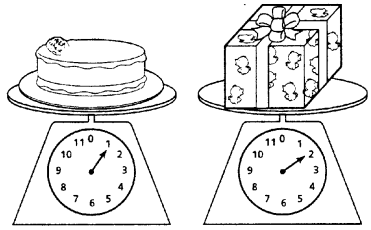

ข

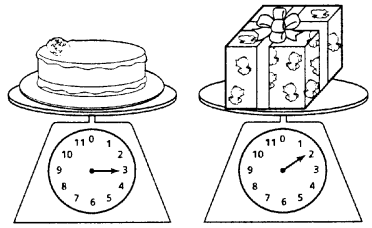

ค

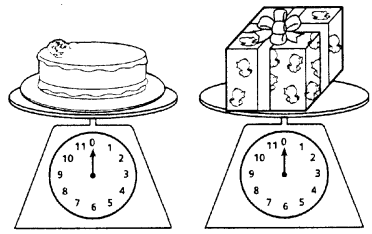

ง

10

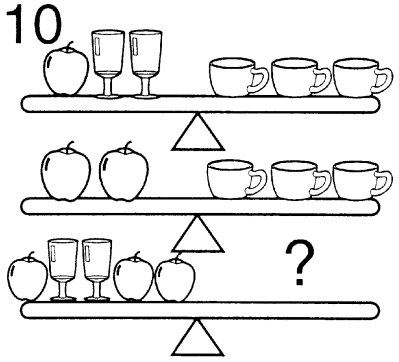

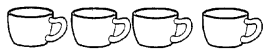
ก

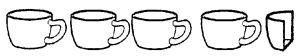
ข

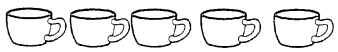
ค

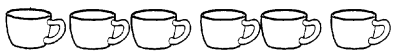
ง

11

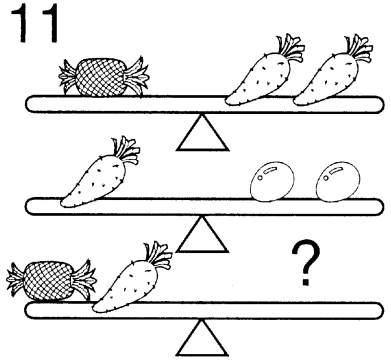

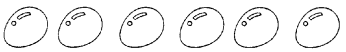
ก

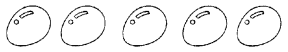
ข

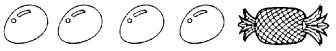
ค

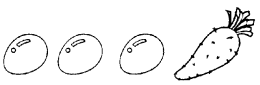
ง

12

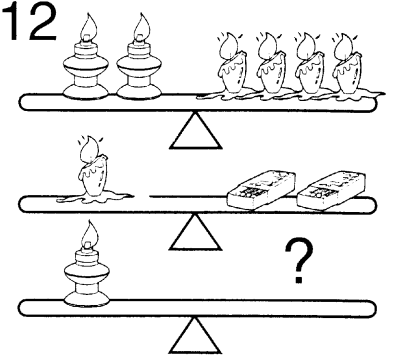

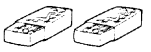
ก

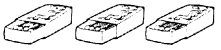
ข

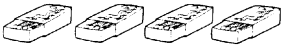
ค

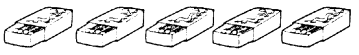
ง

13

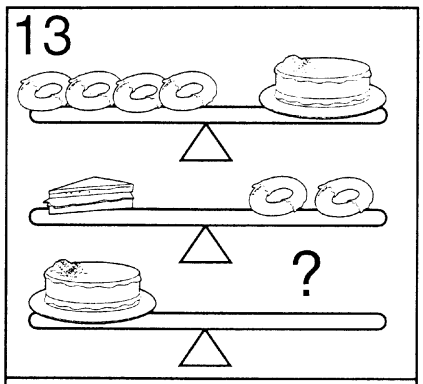

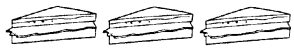

ก

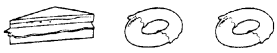

ข

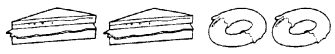

ค

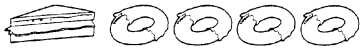

ง

14

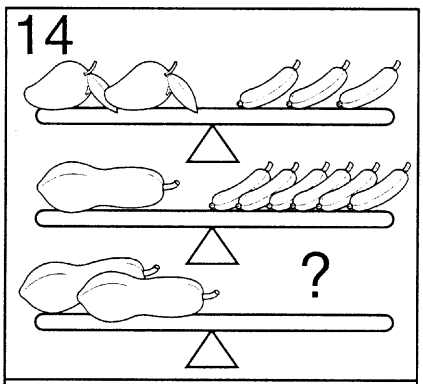

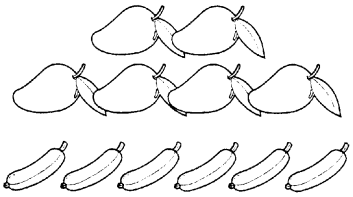

ก

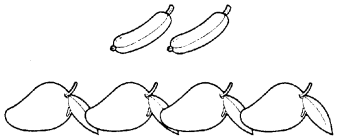

ข

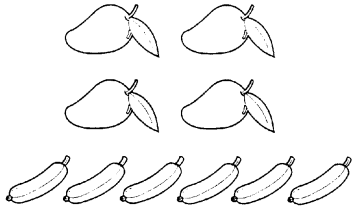

ค

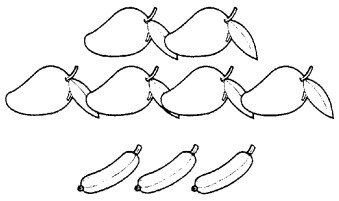

ง

15

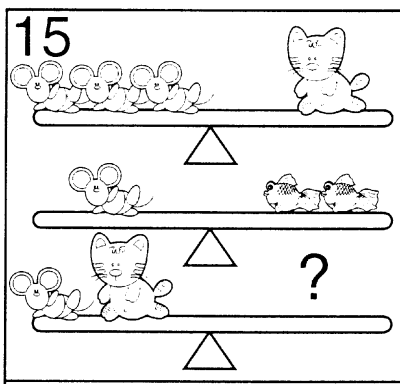

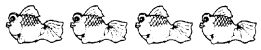

ก

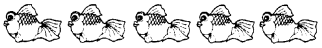

ข

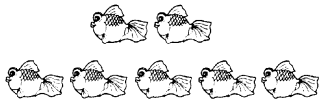

ค

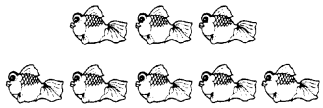

ง

จงขีด ✓ ข้อที่มีระยะทางยาวเท่ากับภาพในช่องแรก

1 เด็กคนใดที่ขี่จักรยานได้ระยะทางเท่ากับเด็กในภาพแรก

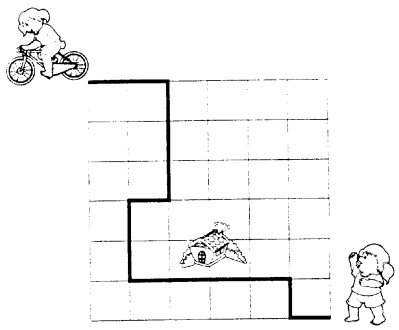

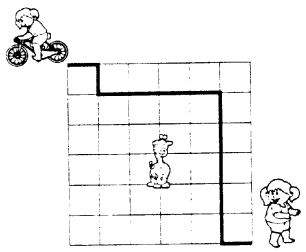

ก

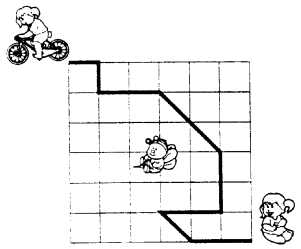

ข

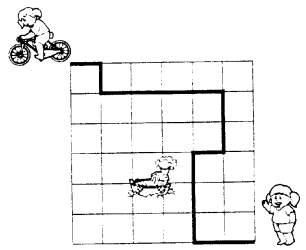

ค

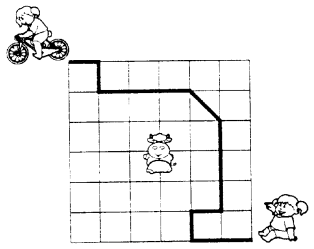

ง

2 เด็กในภาพใดเดินได้ระยะทางยาวเท่ากับเด็กในภาพแรก

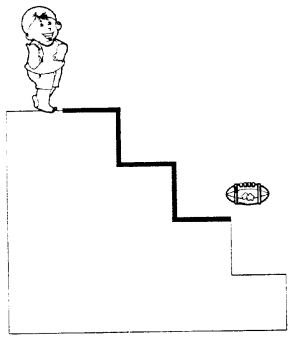

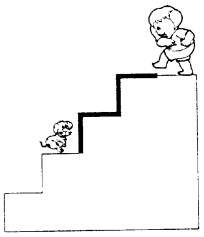

ก

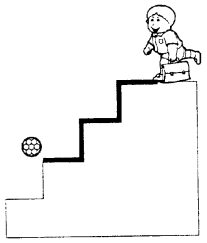

ข

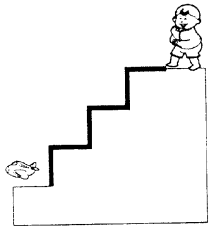

ค

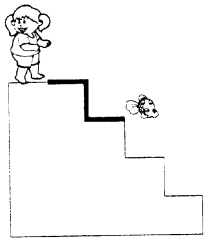

ง

3 แมลงในภาพใดบินได้ระยะทางยาวเท่ากับภาพแรก

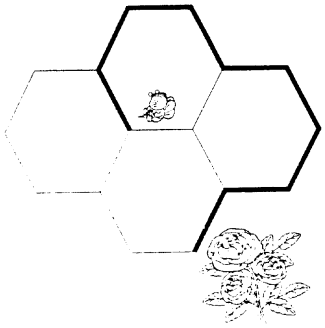

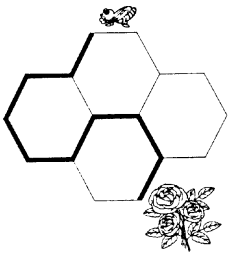

ก

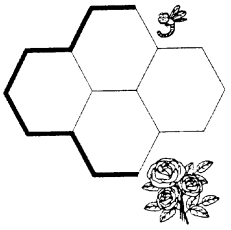

ข

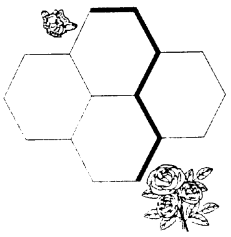

ค

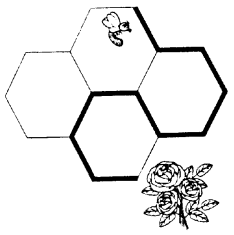

ง

4 คนงานในภาพใดทาสีราวสะพานได้ความยาวเท่ากับภาพแรก

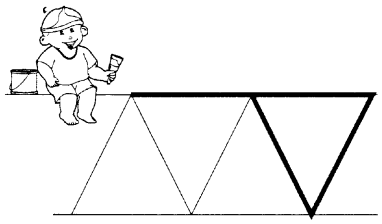

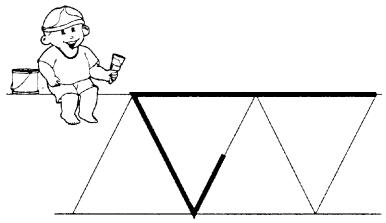

ก

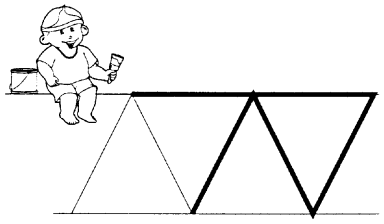

ข

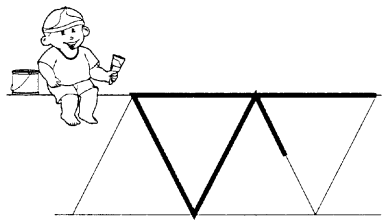

ค

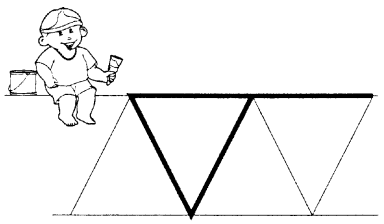

ง

5 คนงานกำลังเลื่อยไม้เป็น 4 ชิ้น ไม้ที่เลื่อยแล้วต่อได้มีความยาวเท่ากับไม้ในภาพแรก

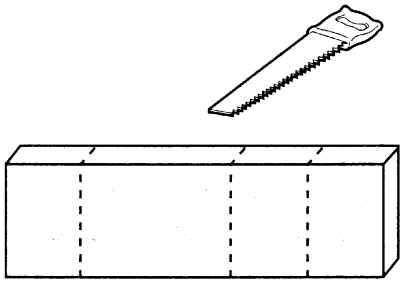

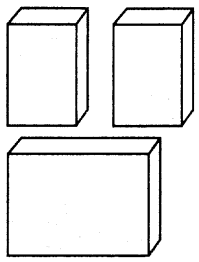

ก

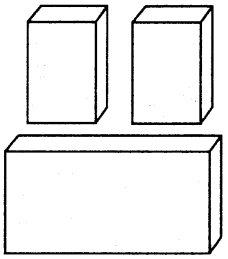

ข

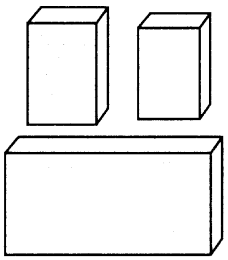

ค

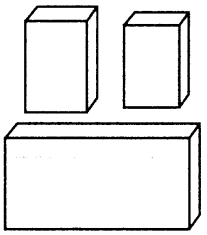

ง

6 ให้หาผ้าที่มีความยาวเพียงพอที่จะทำม่านให้หน้าต่าง 3 บานนี้

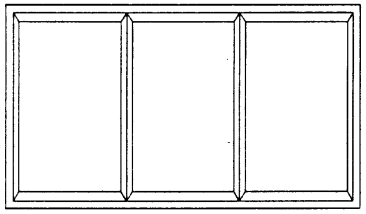

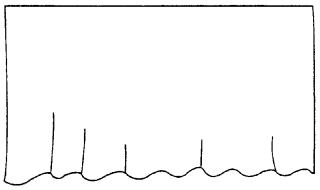

ก

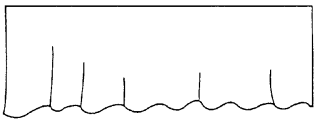

ข

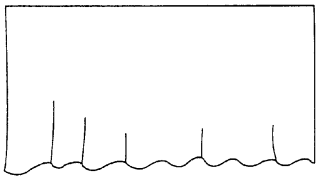

ค

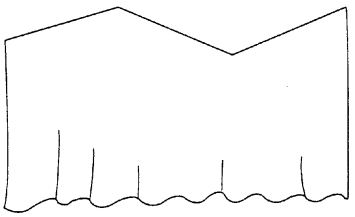

ง

7 สร้อยเส้นใดมีความยาวรวมแล้วเท่ากับสร้อยในภาพแรก

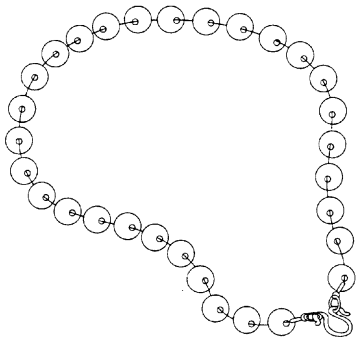

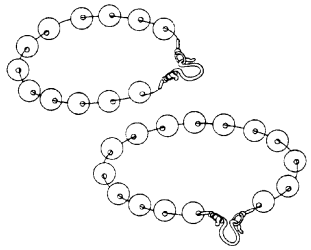

ก

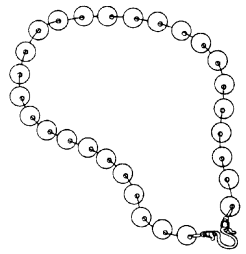

ข

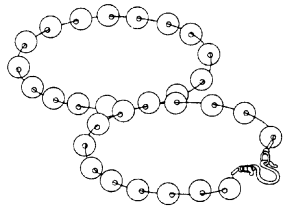

ค

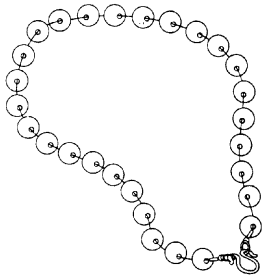

ง

8 เชือกเส้นใดมีความยาวพอที่จะนำมาขดทับภาพแรกได้พอดี

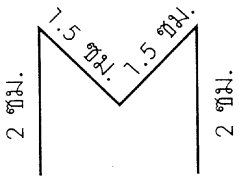

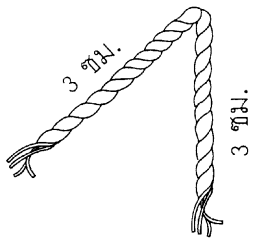

ก

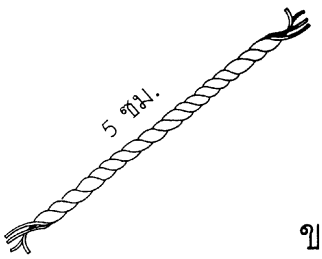

ข

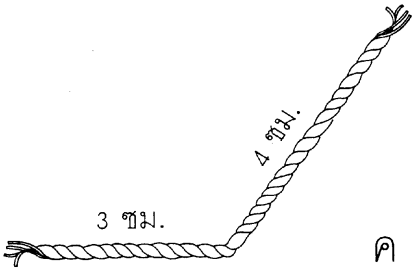

ค

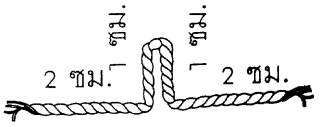

ง

9 กล่องใบใดที่มีความยาวพอที่จะใส่ขนมปังแถวนี้ได้

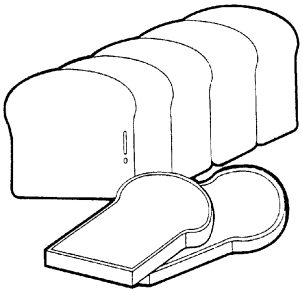

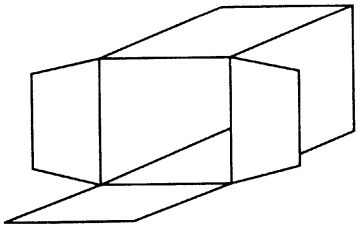

ก

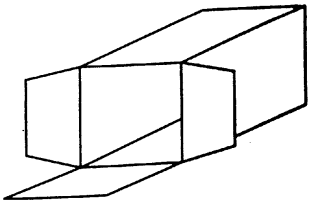

ข

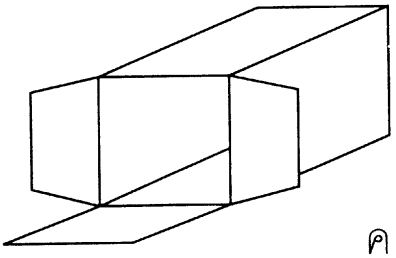

ค

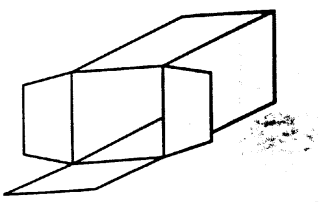

ง

10 ดินสอในภาพใดที่นำมาต่อกันแล้วมีความยาวเท่ากับดินสอในภาพแรก

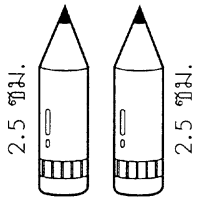

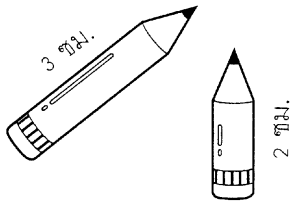

ก

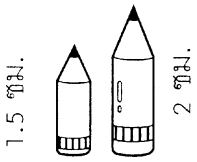

ข

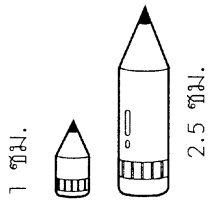

ค

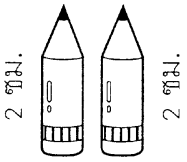

ง

11 ใครที่วิ่งได้ระยะทางเท่ากัน

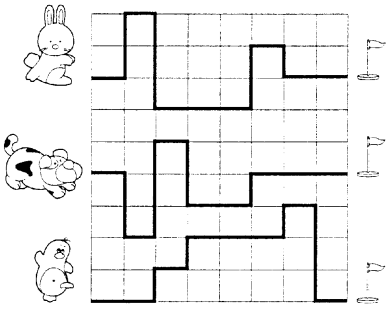

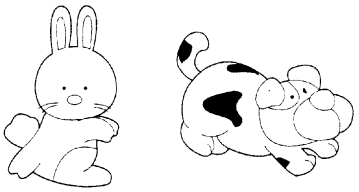

ก

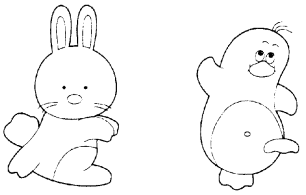

ข

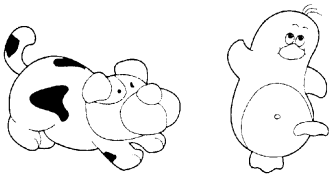

ค

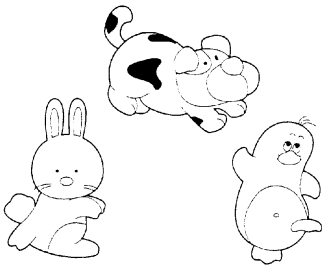

ง

12 ภาพใดพายเรือได้ระยะทางเท่ากับภาพแรก

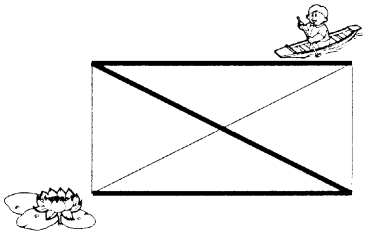

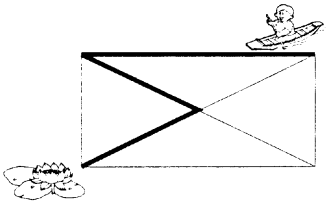

ก

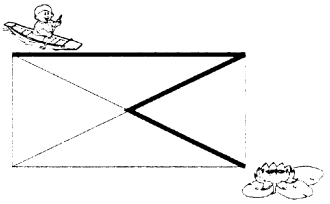

ข

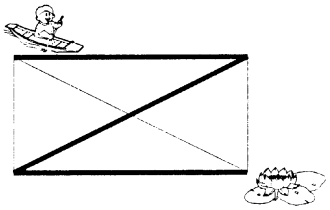

ค

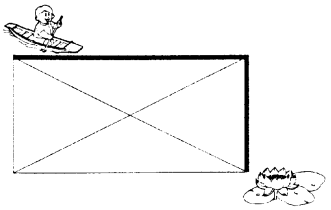

ง

13 กบตัวใดกระโดดขึ้นเนินได้ระยะทางเท่ากับกบในภาพแรก

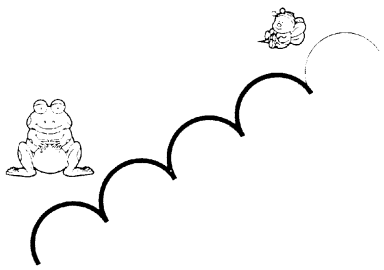

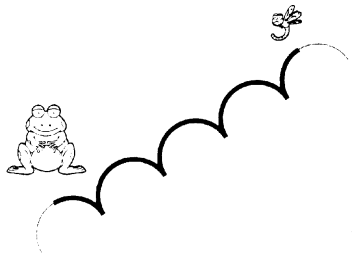

ก

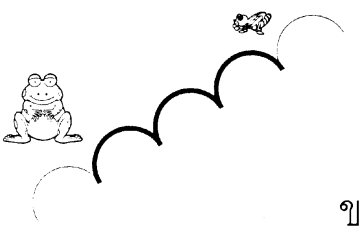

ข

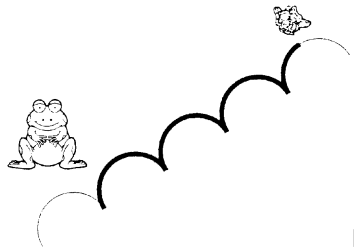

ค

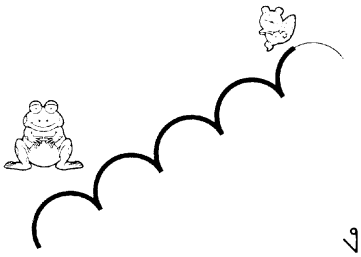

ง

14 เครื่องบินในภาพใดบินได้ระยะทางยาวเท่ากับเครื่องบินในภาพแรก

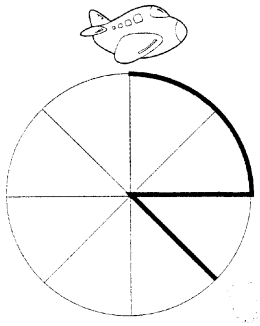

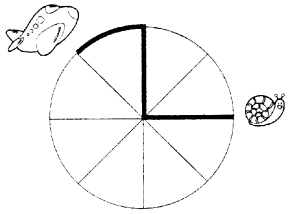

ก

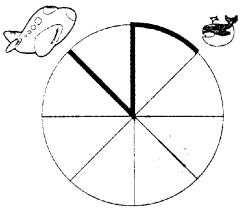

ข

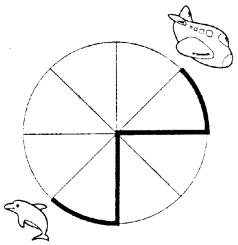

ค

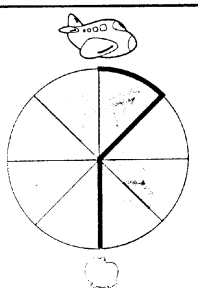

ง

15 ที่คั่นหนังสือในภาพใดเมื่อนำมาต่อกันแล้วจะมีความยาวเท่ากับภาพแรก

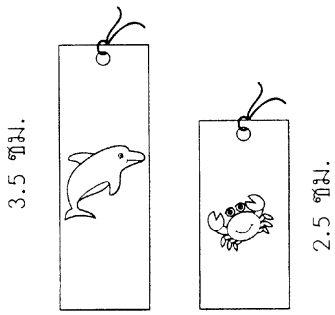

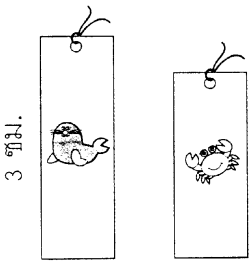

ก

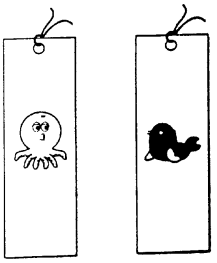

ข

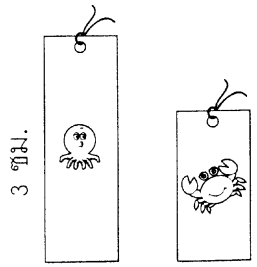

ค

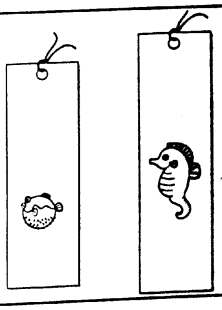

ง

จงขีด ✓ ข้อที่นาฬิกา บอกเวลาตามภาพที่กำหนดในช่องแรก

1 เราควรตื่นนอนเวลาใด

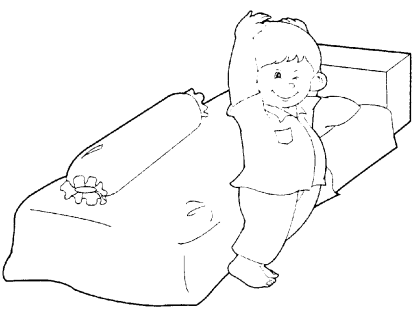

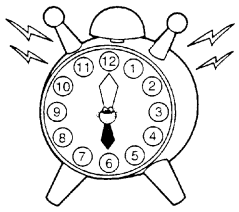

ก

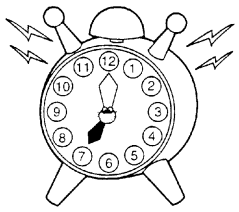

ข

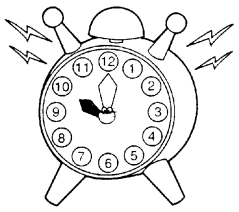

ค

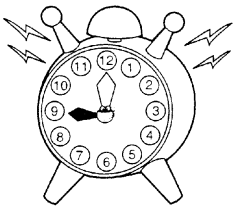

ง

2 นักเรียนรับประทานอาหารที่โรงเรียนเวลาใด

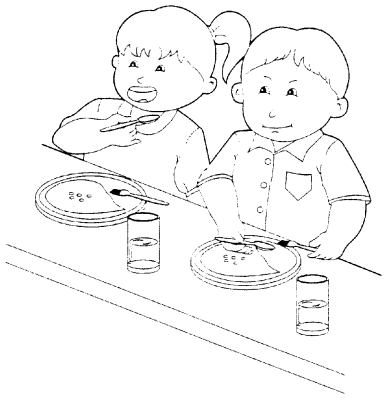

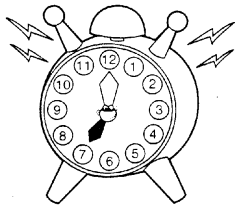

ก

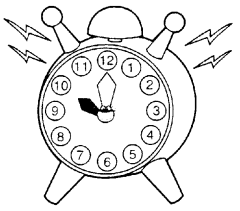

ข

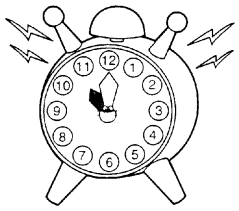

ค

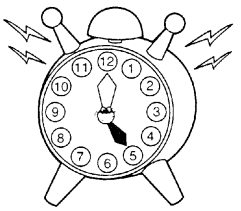

ง

3 นักเรียนเคารพธงชาติตอนเช้าเวลาใด

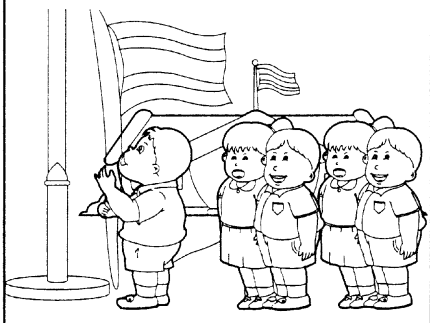

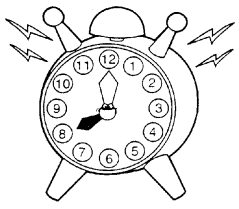

ก

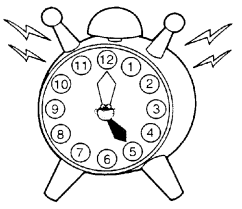

ข

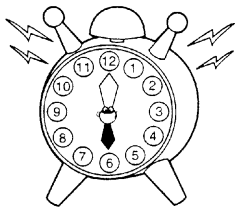

ค

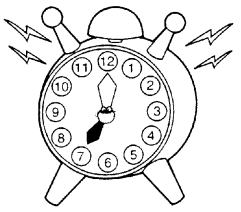

ง

4 นักเรียนนอนกลางวันที่โรงเรียนในเวลาใด

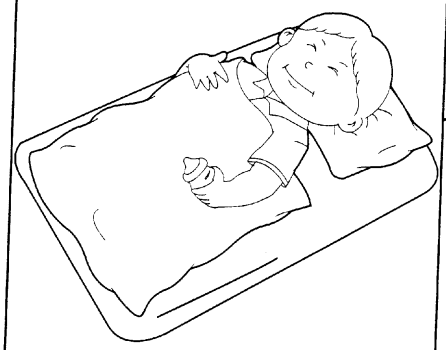

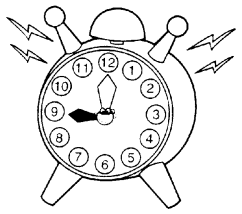

ก

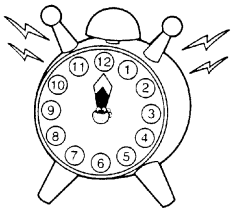

ข

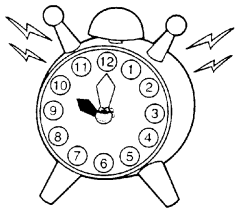

ค

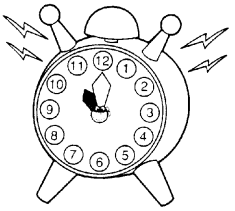

ง

5 นักเรียนรับประทานอาหารเช้าเวลาใด

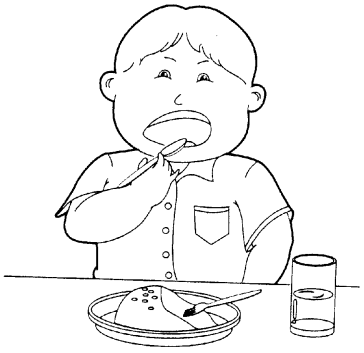

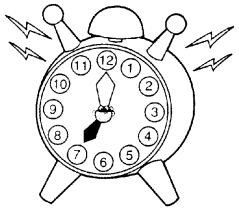

ก

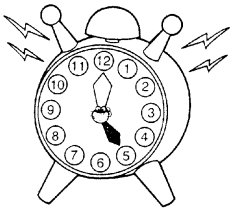

ข

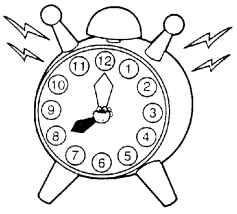

ค

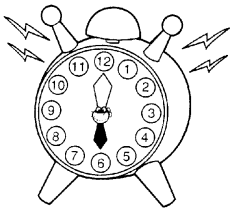

ง

6 นักเรียนเข้านอนเวลาใด

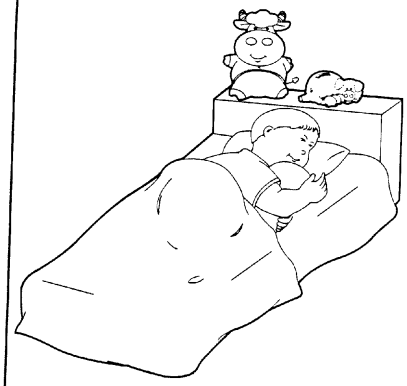

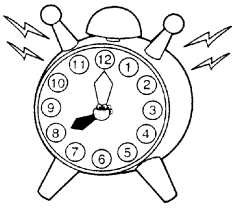

ก

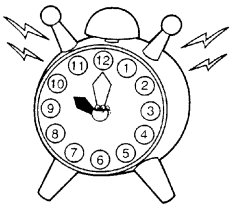

ข

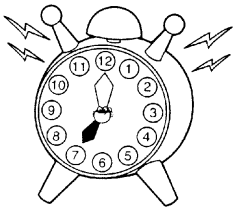

ค

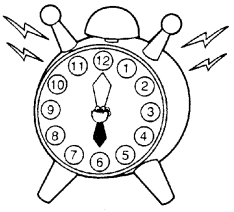

ง

7 นักเรียนดื่มนมที่โรงเรียน
เวลาใด

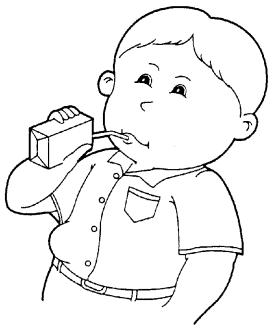

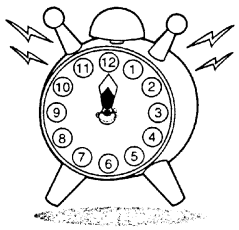
ก

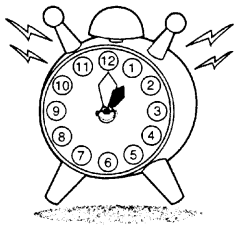
ข

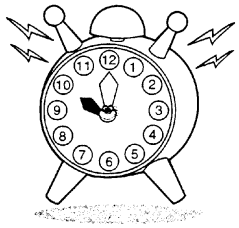
ค

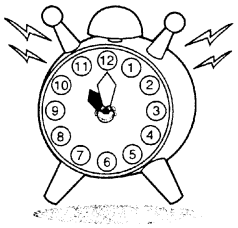
ง

8 เราเชิญธงชาติลงจากเสา
ในตอนเย็นเวลาใด

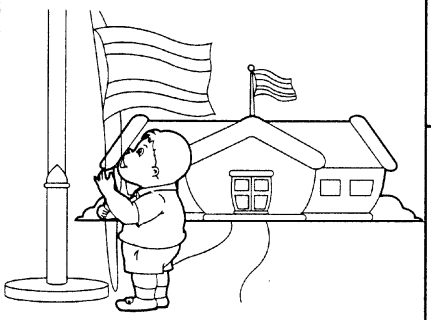

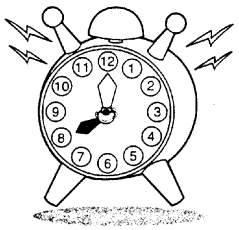
ก

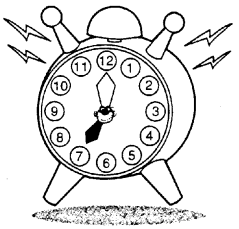
ข

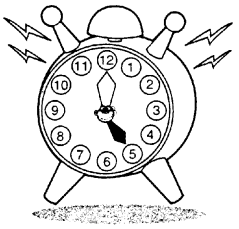
ค

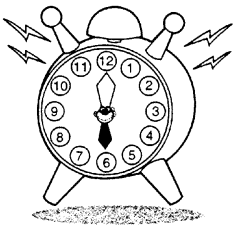
ง

9 นักเรียนทำการบ้าน
ตอนเย็นเวลาใด

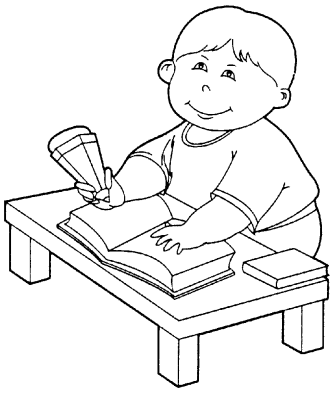

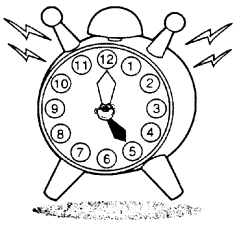
ก

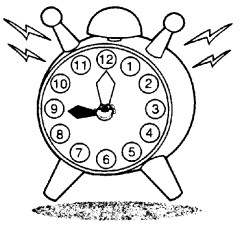
ข

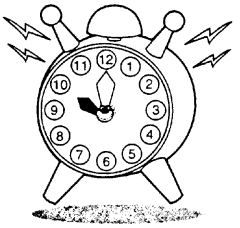
ค

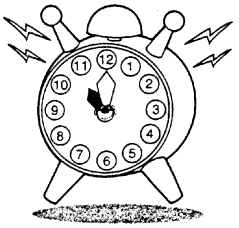
ง

10 เวลาใดที่นักเรียนไปโรงเรียนสาย

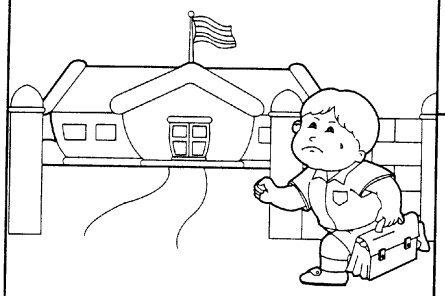

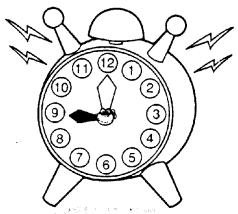

ก

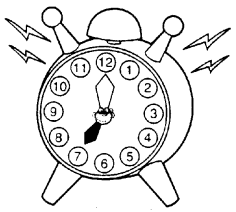

ข

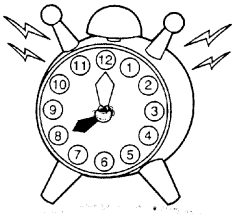

ค

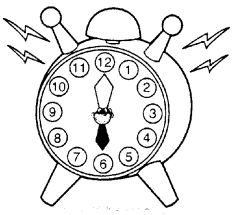

ง

11 โรงเรียนเข้าเวลาใด

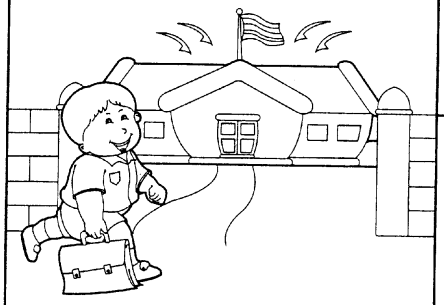

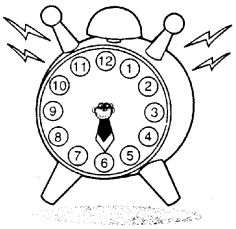

ก

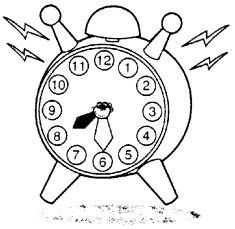

ข

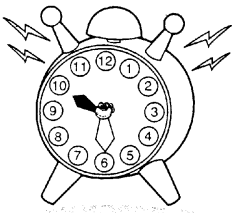

ค

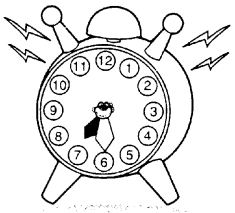

ง

12 โรงเรียนเลิกเวลาใด

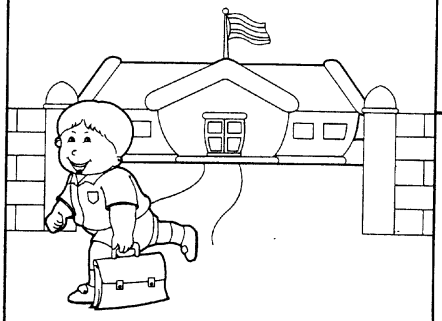

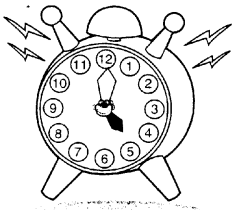

ก

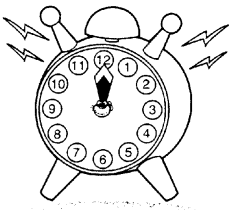

ข

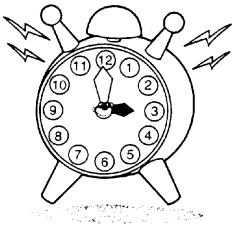

ค

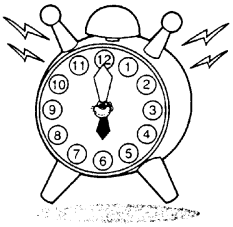

ง

จงขีด ✔ ข้อที่มีพื้นที่ว่างเท่ากับภาพแรก

1 พื้นที่ว่างในชั้นวางรองเท้าใดเท่ากับภาพแรก

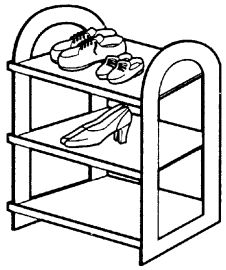

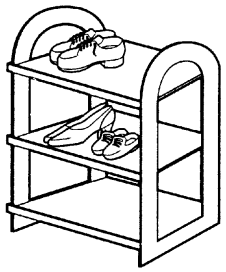

ก

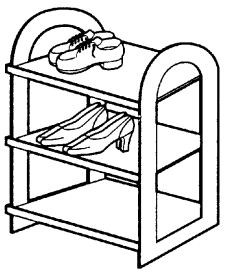

ข

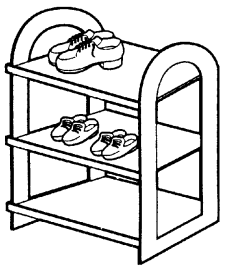

ค

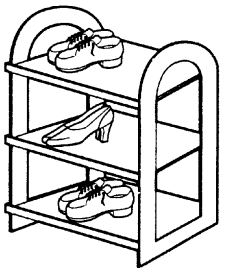

ง

2 พื้นที่ว่างในลังใส่ของใดเท่ากับภาพแรก

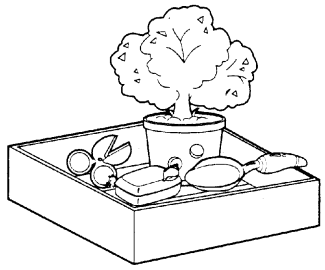

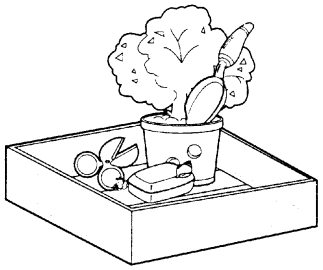

ก

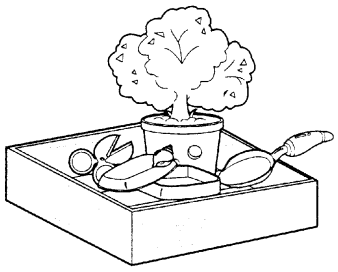

ข

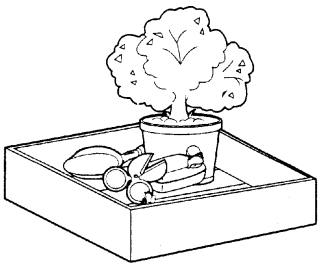

ค

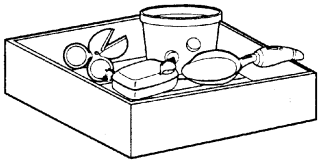

ง

3 พื้นที่ว่างในถาดใบใดเท่ากับภาพแรก

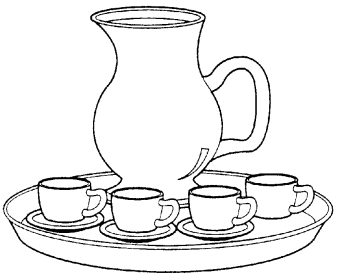

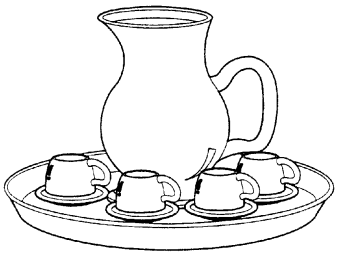

ก

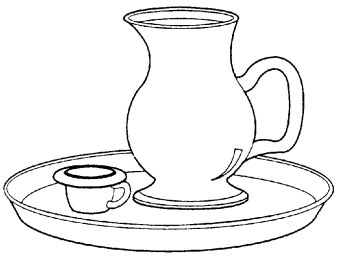

ข

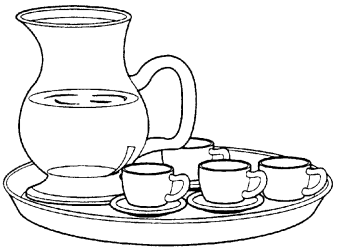

ค

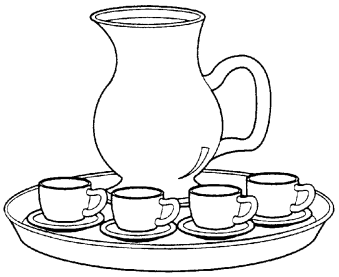

ง

4 พื้นที่ว่างบนเสื่อผืนใด
ที่เท่ากับภาพแรก

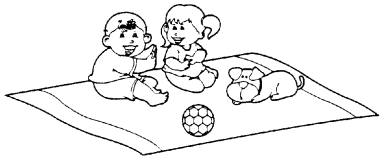

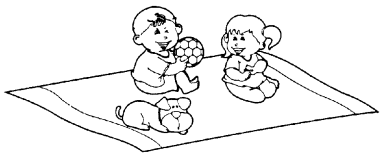

ก

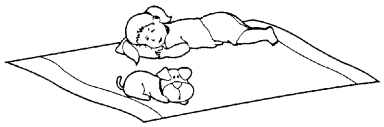

ข

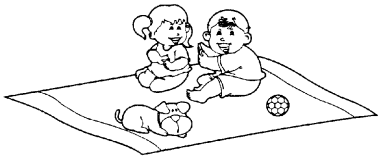

ค

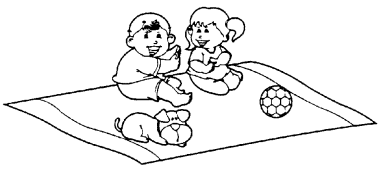

ง

5 พื้นที่ว่างในตู้ใส่เครื่องเขียน
ใดที่เท่ากับภาพแรก

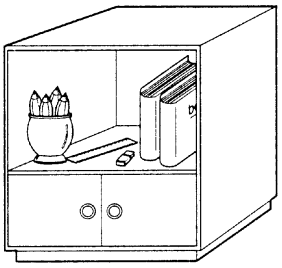

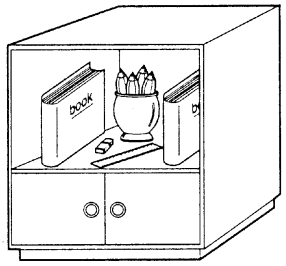

ก

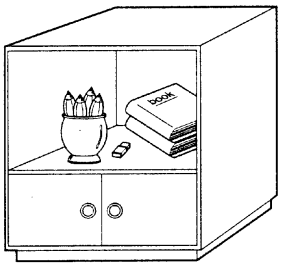

ข

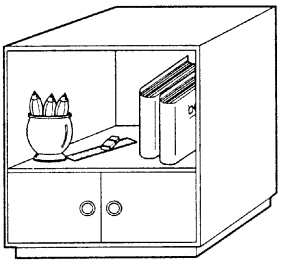

ค

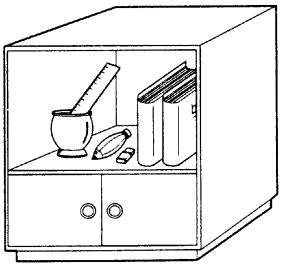

ง

6 พื้นที่ว่างในตู้เสื้อผ้าใด
เท่ากับภาพแรก

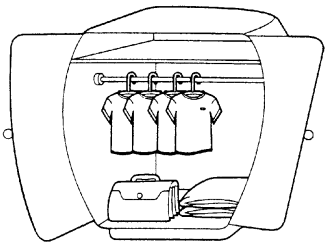

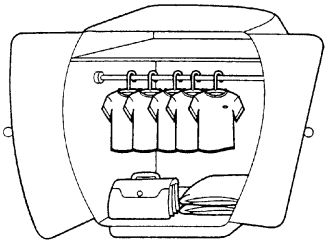

ก

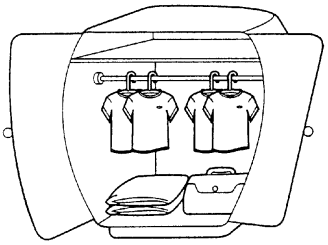

ข

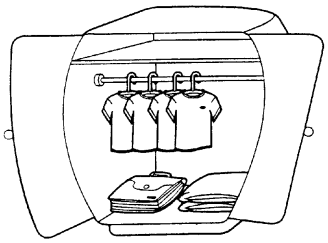

ค

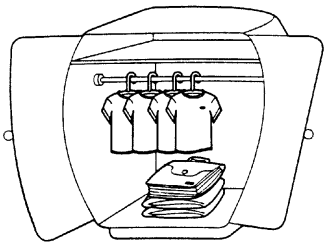

ง

7 ภาพใดที่มีพื้นที่ที่ยังไม่ได้ระบายสีเท่ากับภาพแรก

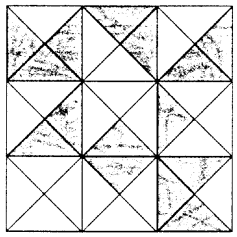

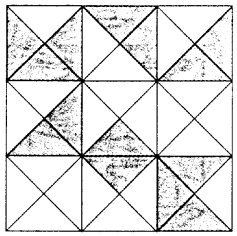

ก

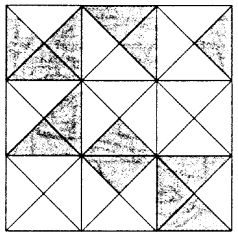

ข

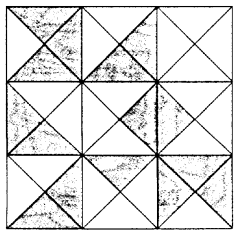

ค

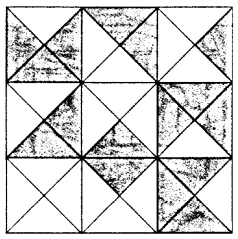

ง

8 พื้นที่ว่างบนโต๊ะภาพใดเท่ากับภาพแรก

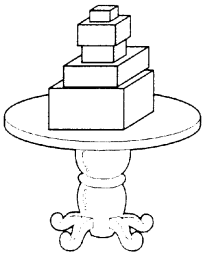

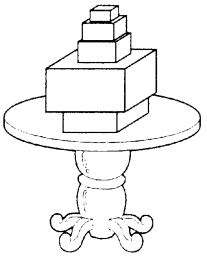

ก

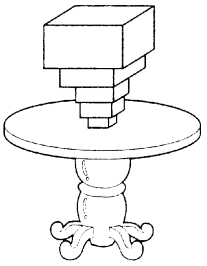

ข

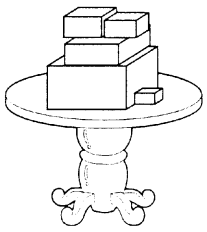

ค

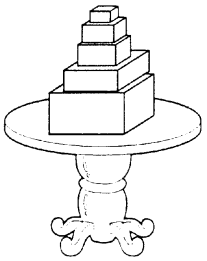

ง

9 พื้นที่ที่ยังไม่ได้ระบายสีภาพใดที่เท่ากับภาพแรก

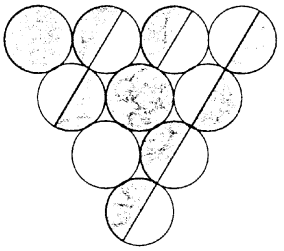

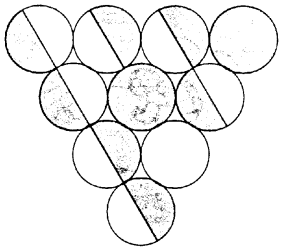

ก

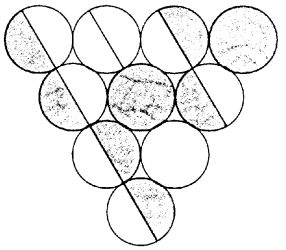

ข

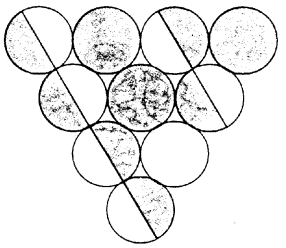

ค

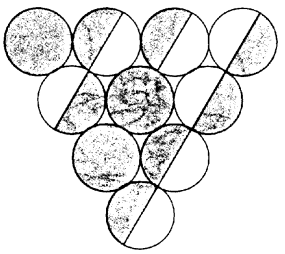

ง

10 ภาพใดที่มีพื้นที่ว่าง
บนม้านั่งที่เท่ากับภาพแรก

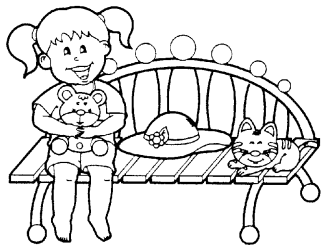

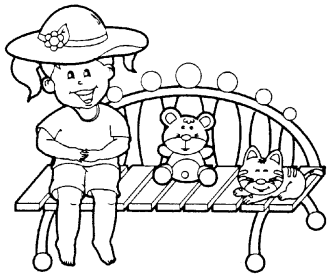

ก

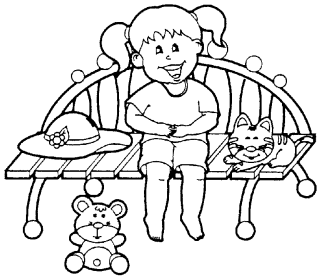

ข

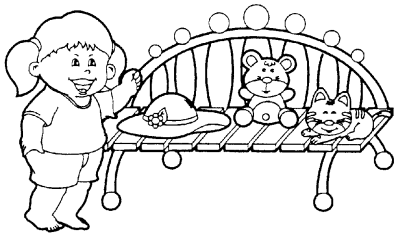

ค

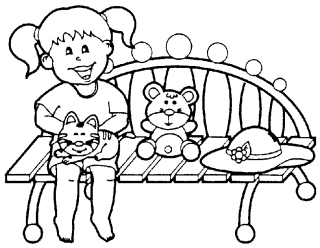

ง

11 ภาพใดที่มีพื้นที่ว่าง
บนรถเข็นที่เท่ากับภาพแรก

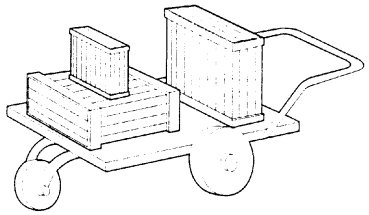

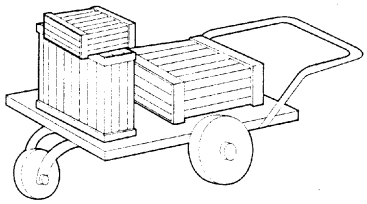

ก

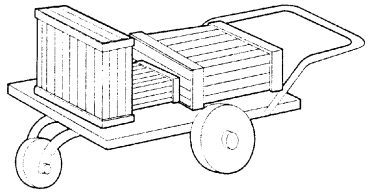

ข

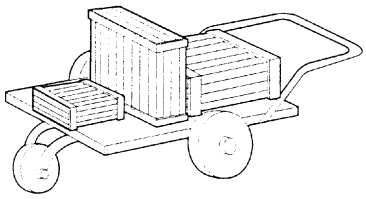

ค

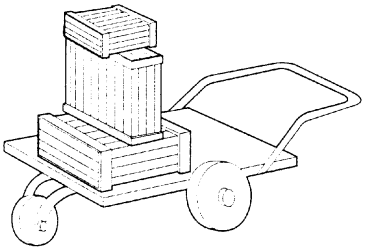

ง

12 พื้นที่ว่างบนเตียงใด
ที่เท่ากับภาพแรก

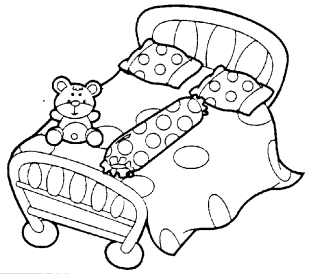

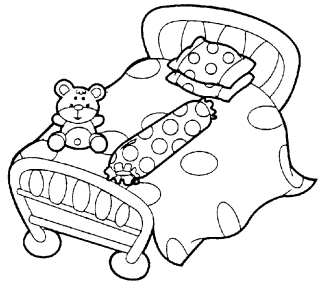

ก

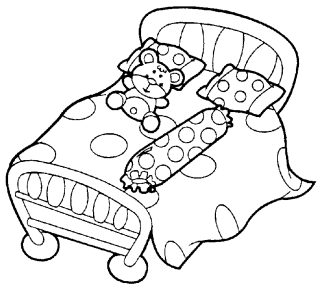

ข

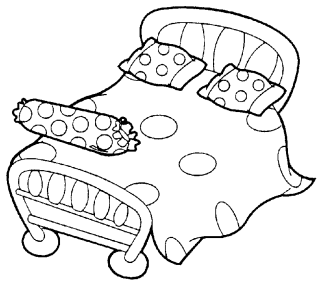

ค

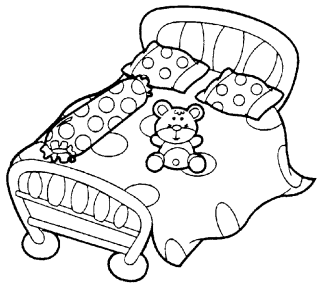

ง

13 ภาพใดมีพื้นที่ว่างบนโต๊ะทำงานเท่าภาพแรก

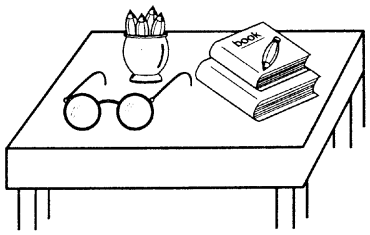

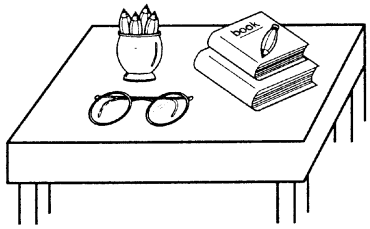

ก

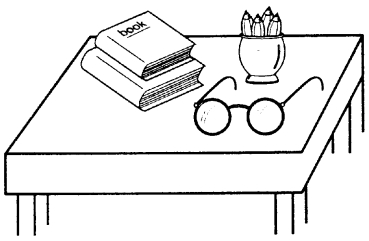

ข

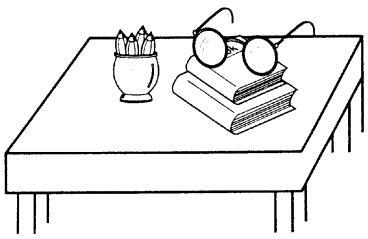

ค

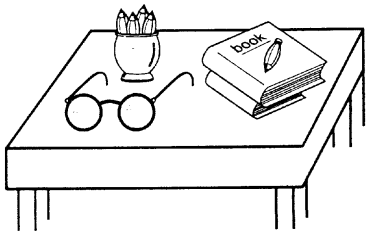

ง

14 ภาพใดมีพื้นที่ว่างในตู้เย็นเท่าภาพแรก

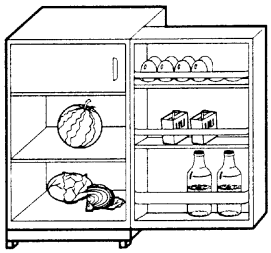

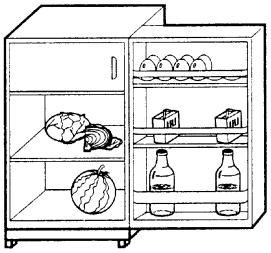

ก

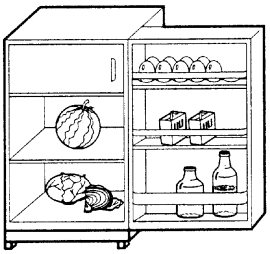

ข

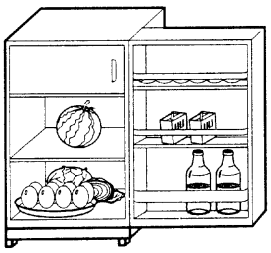

ค

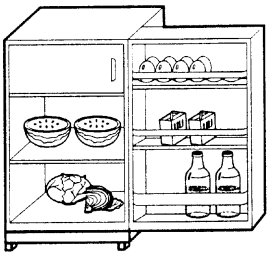

ง

15 ภาพใดมีพื้นที่ว่างบนเรือเท่าภาพแรก

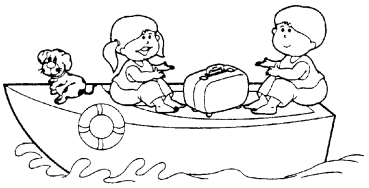

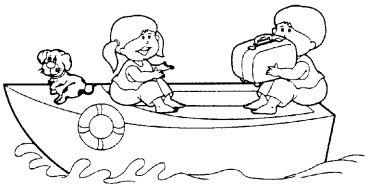

ก

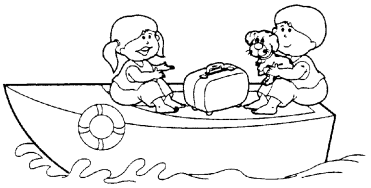

ข

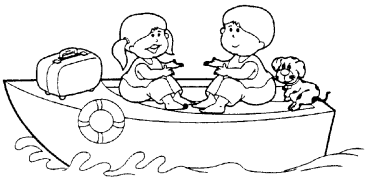

ค

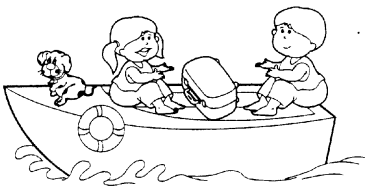

ง

จง ✗ ข้อที่มีชิ้นส่วนที่นำมาเติมภาพที่กำหนดได้พอดี

1

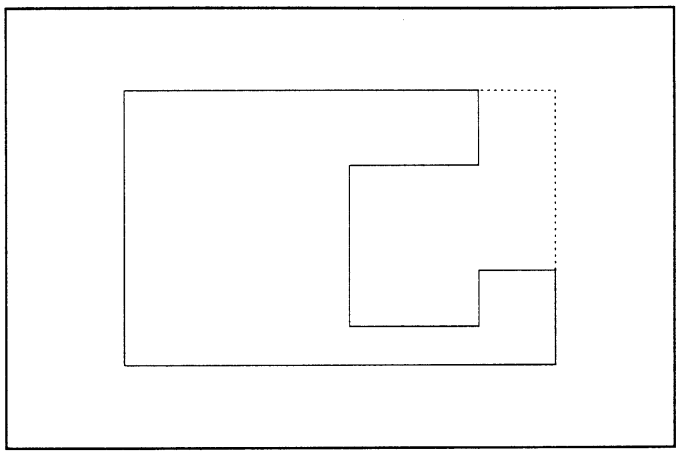

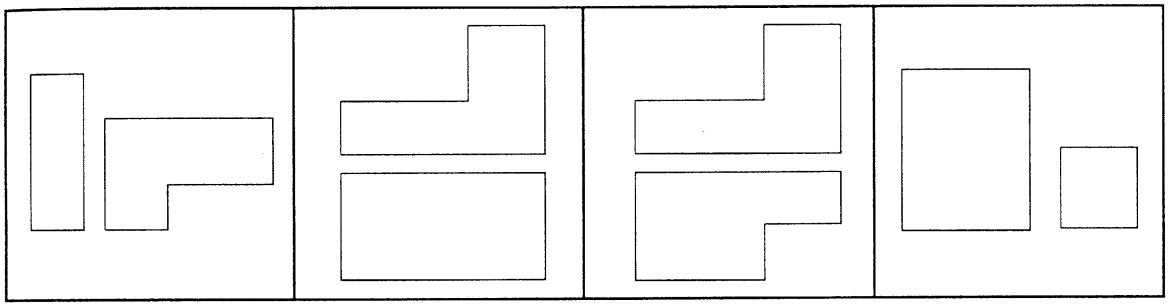

ก ข ค ง

2

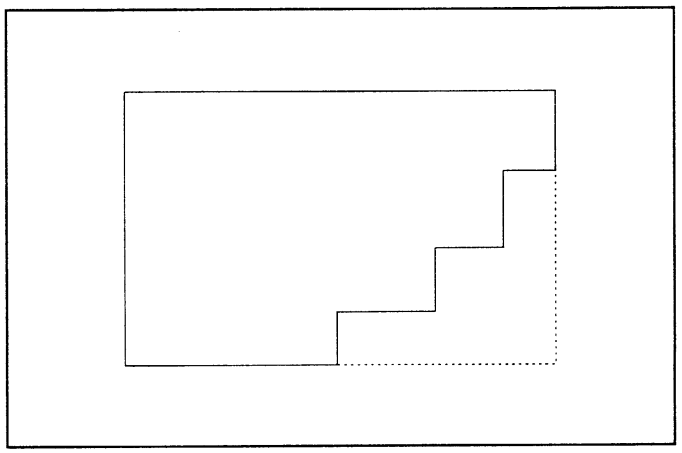

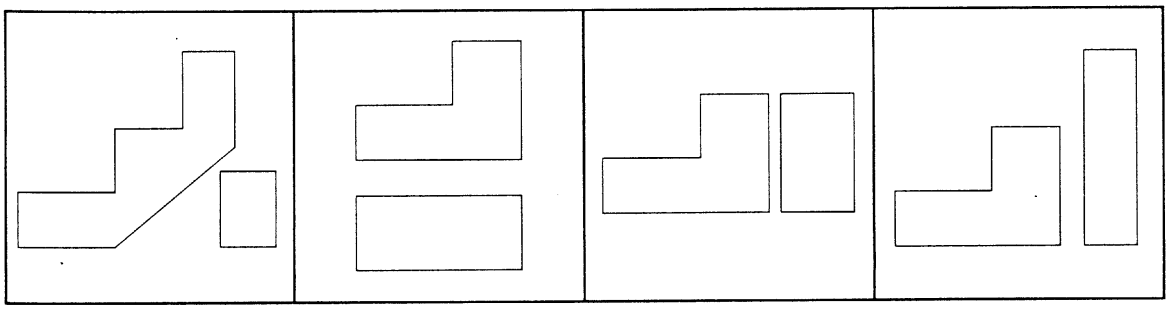

ก ข ค ง

3

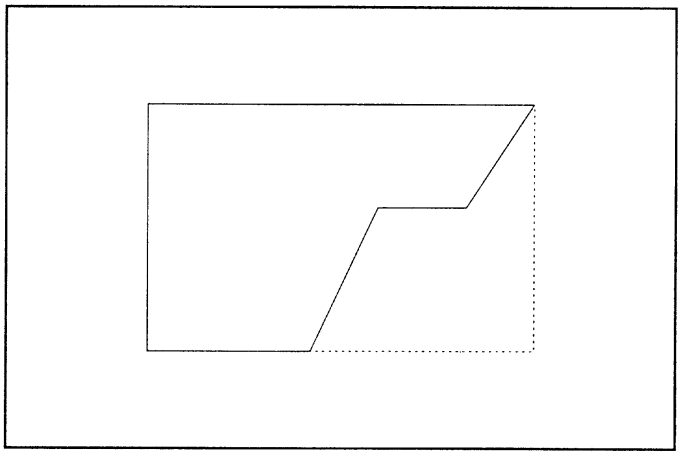

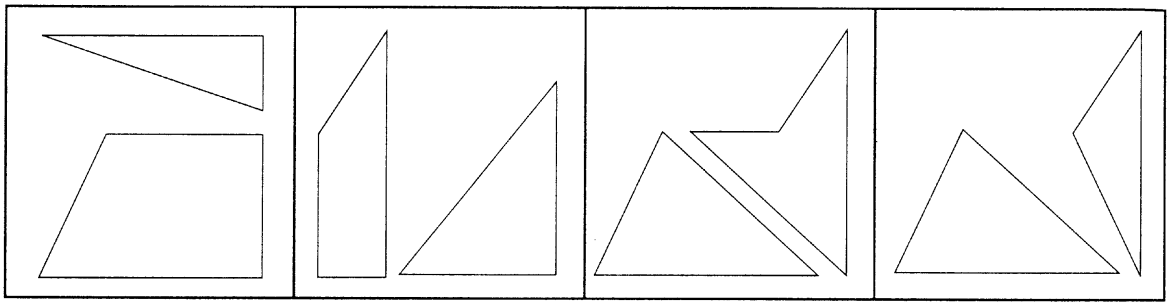

ก ข ค ง

4

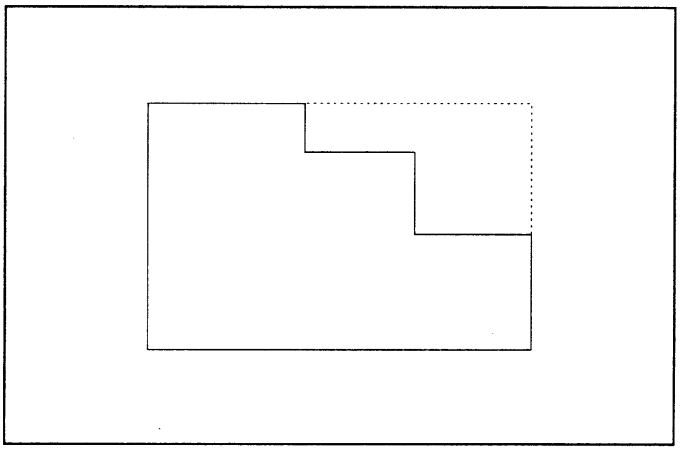

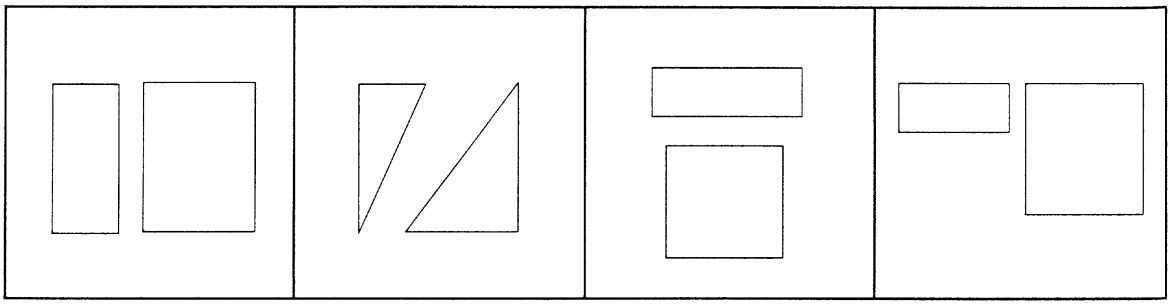

ก ข ค ง

5

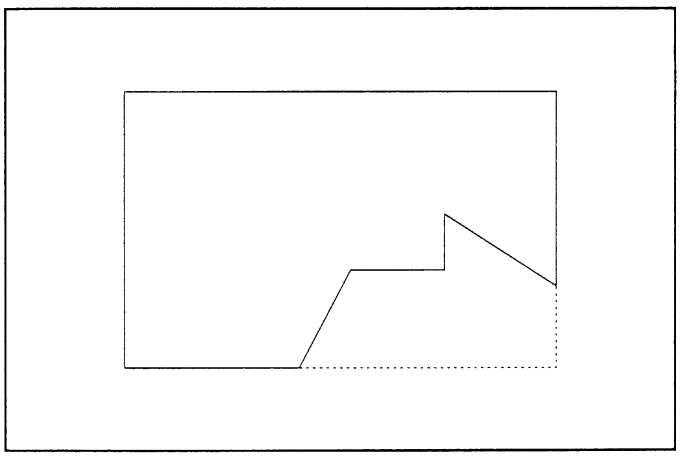

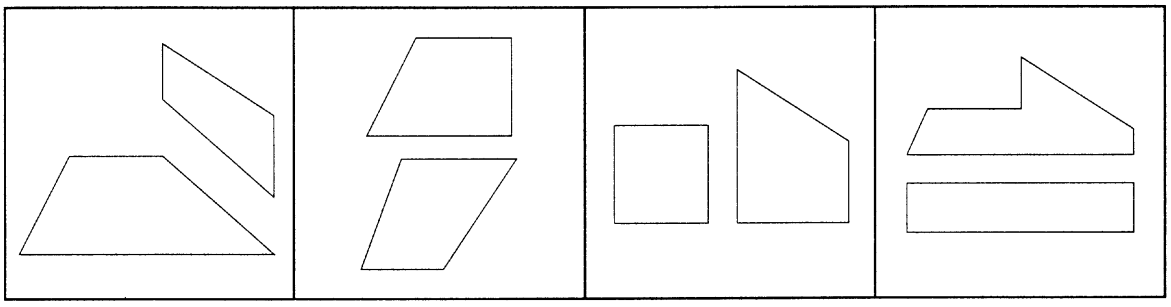

ก ข ค ง

6

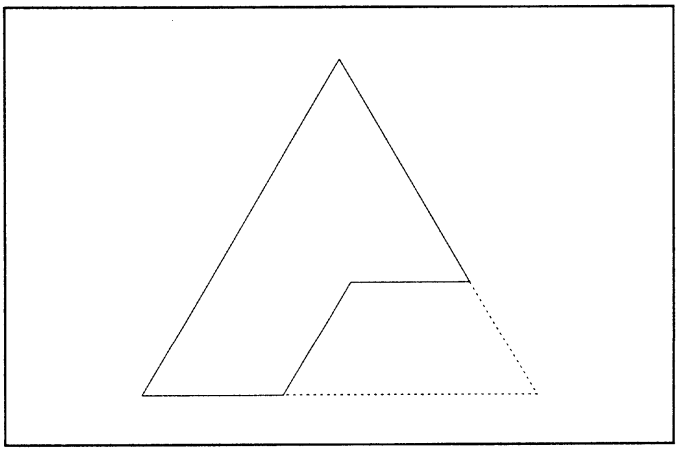

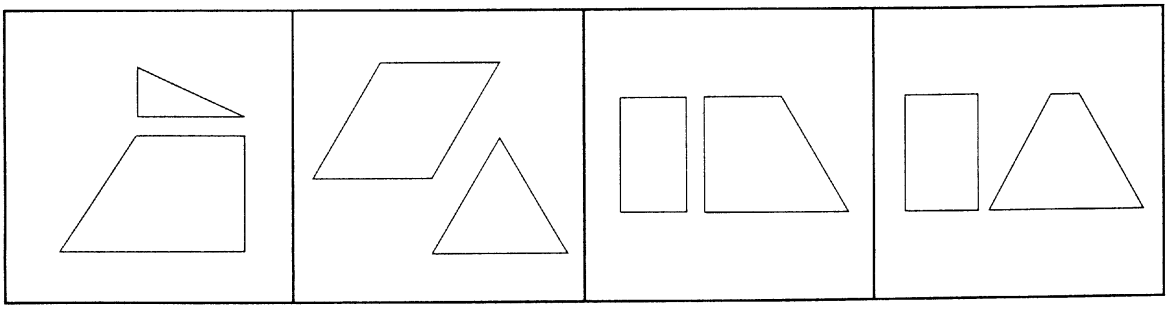

ก ข ค ง

7

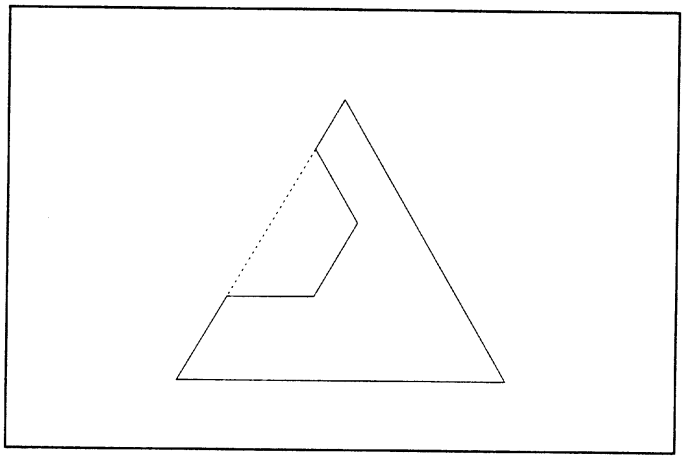

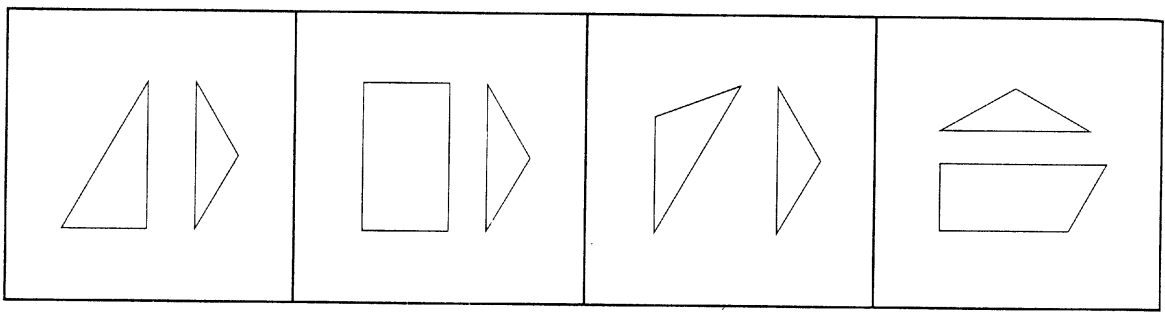

ก ข ค ง

8

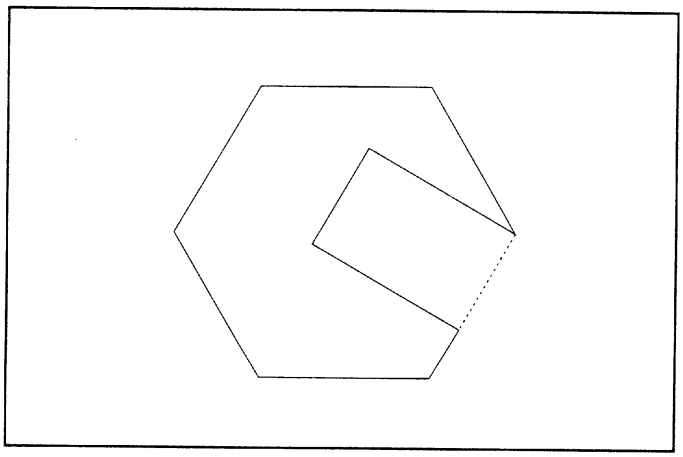

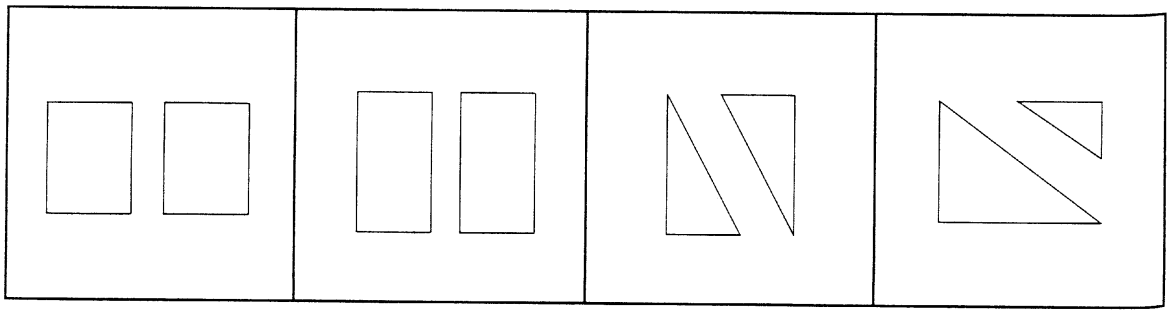

ก ข ค ง

9

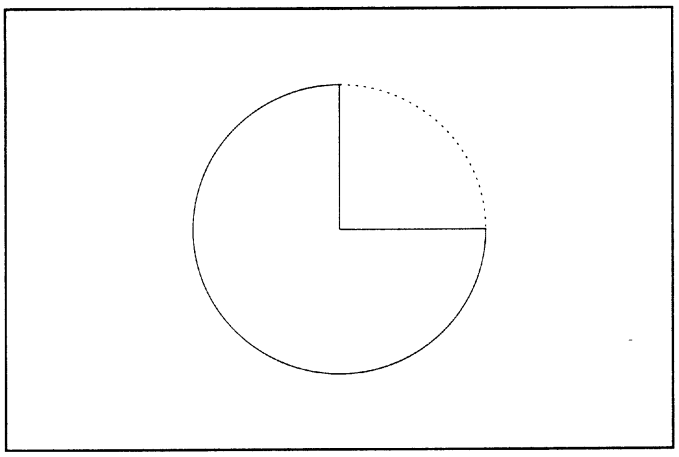

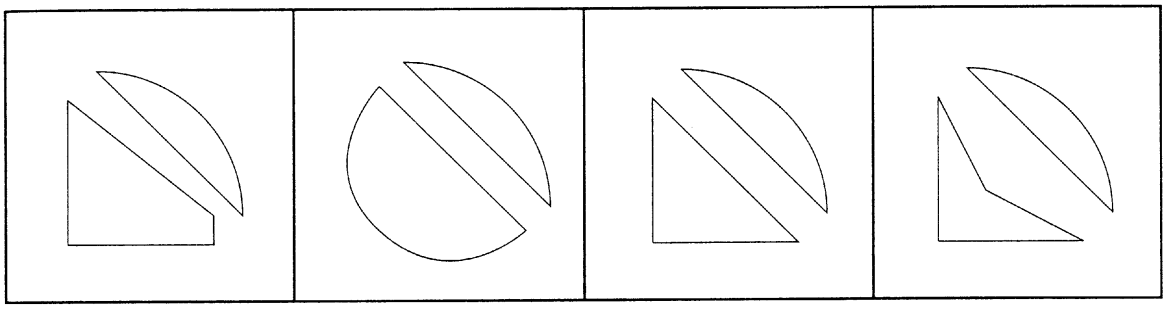

ก ข ค ง

10

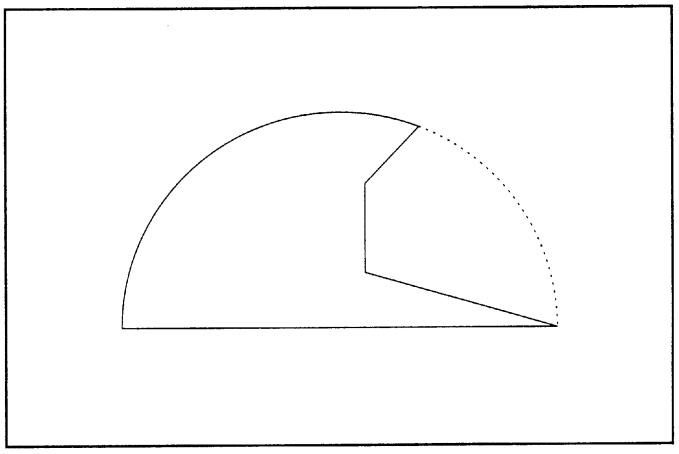

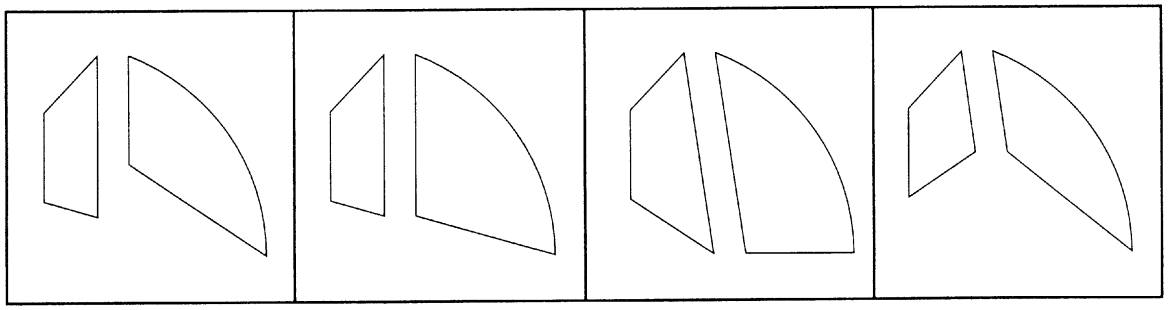

ก ข ค ง

11

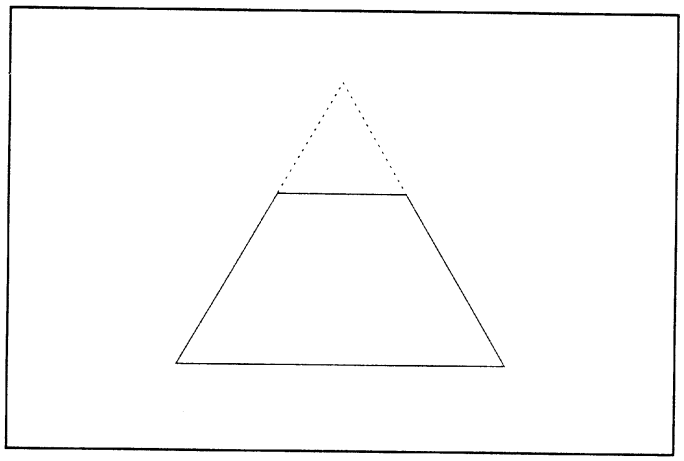

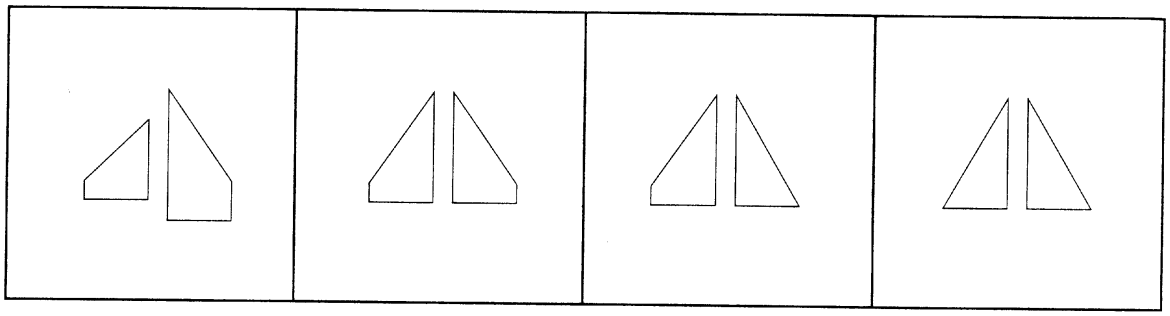

ก ข ค ง

12

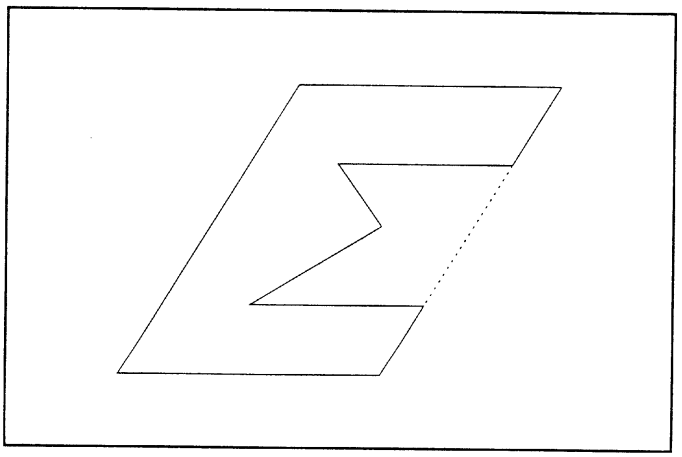

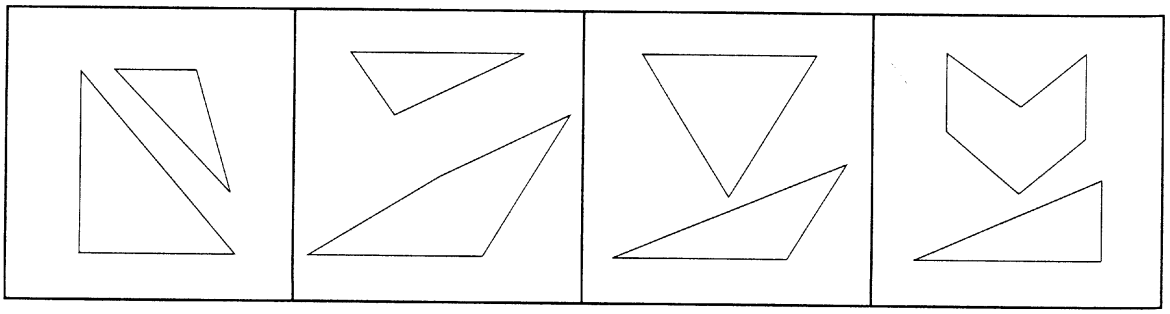

ก ข ค ง

13

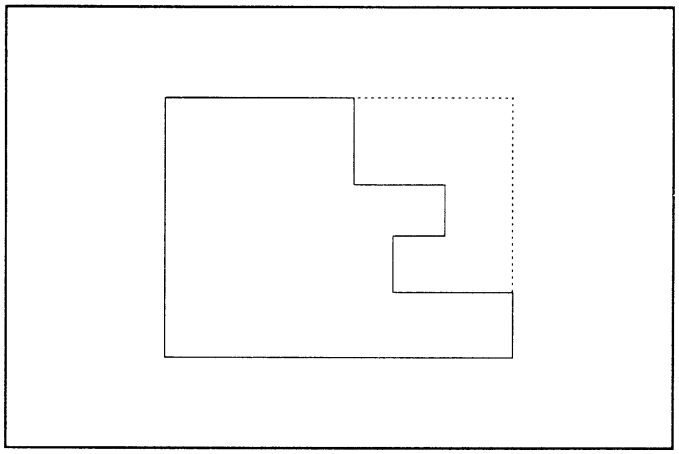

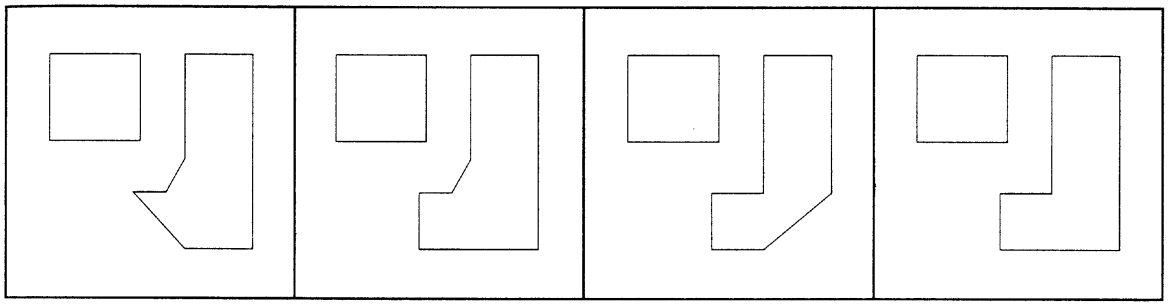

ก ข ค ง

14

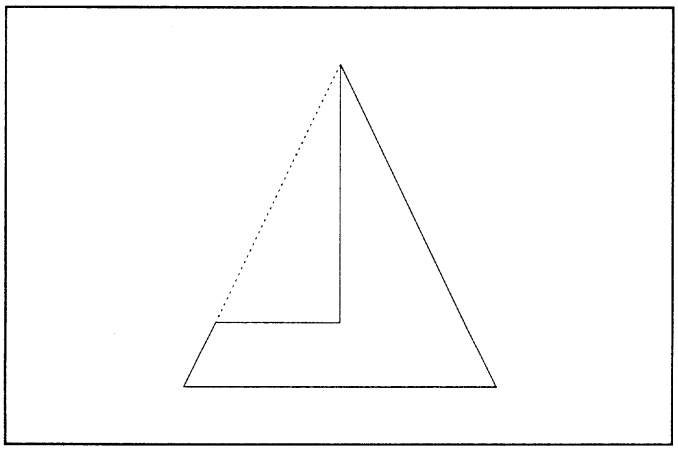

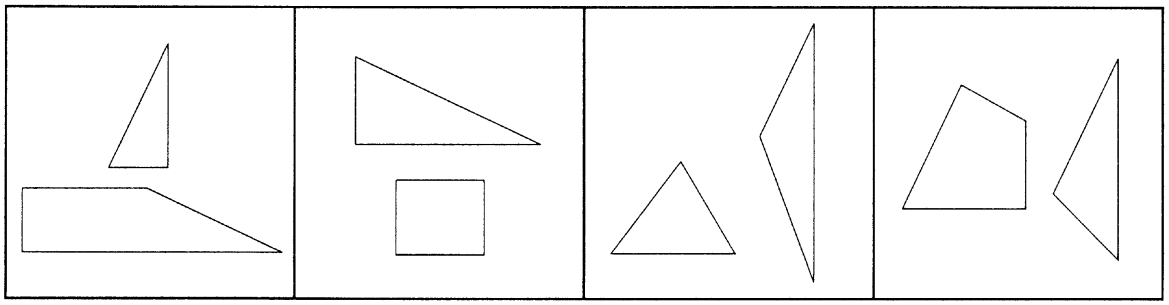

ก ข ค ง

15

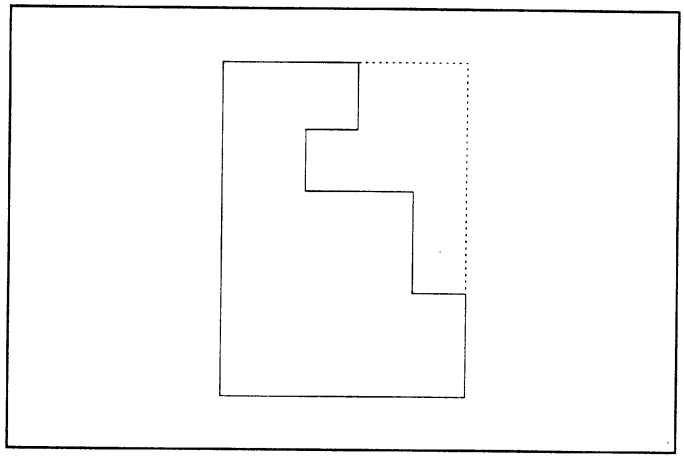

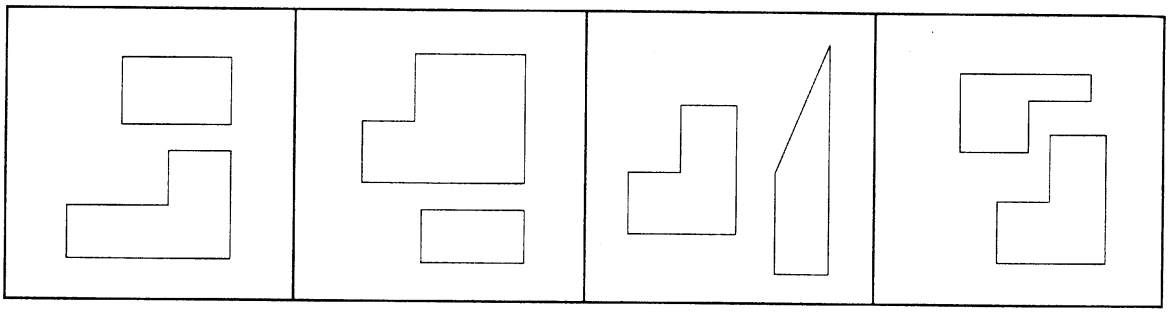

ก ข ค ง

16

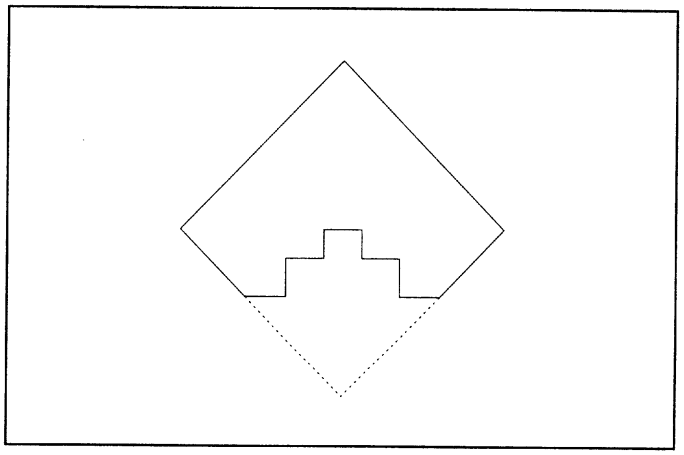

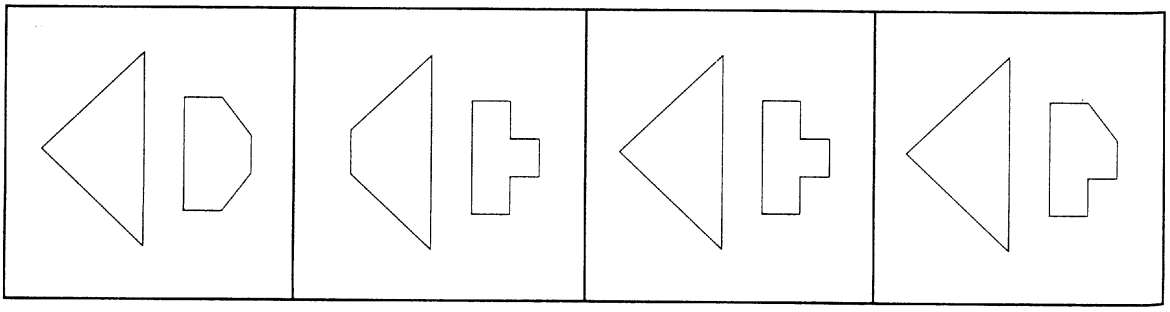

ก ข ค ง

17

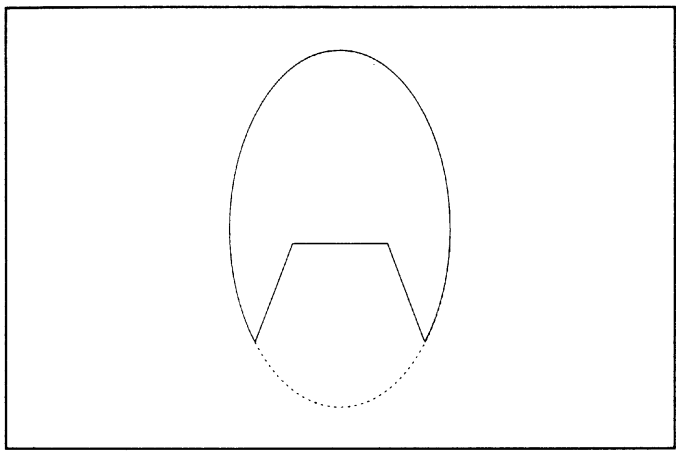

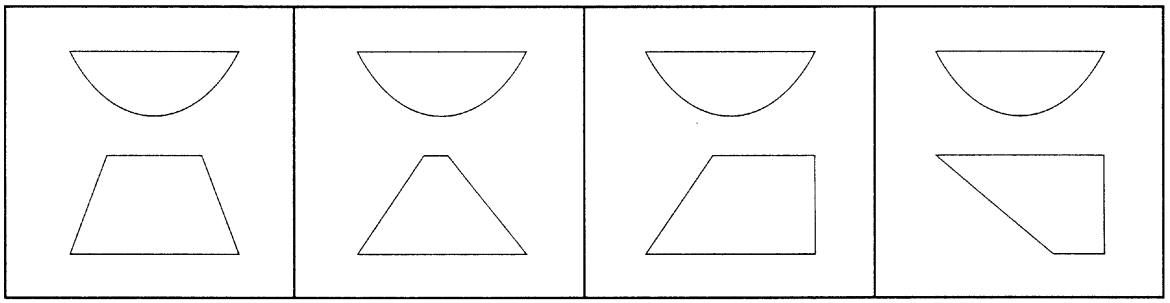

ก ข ค ง

18

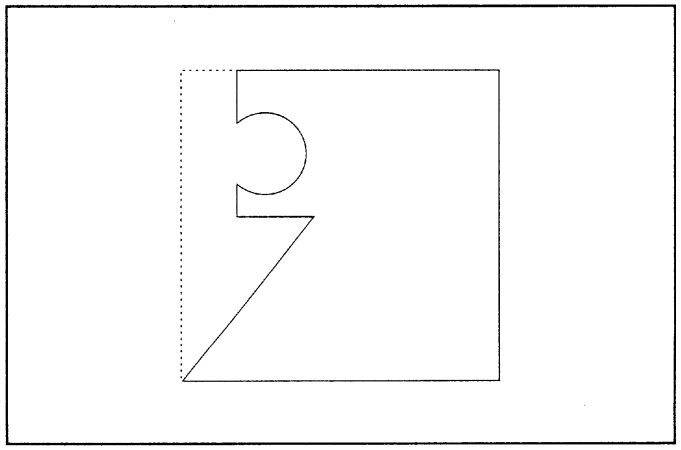

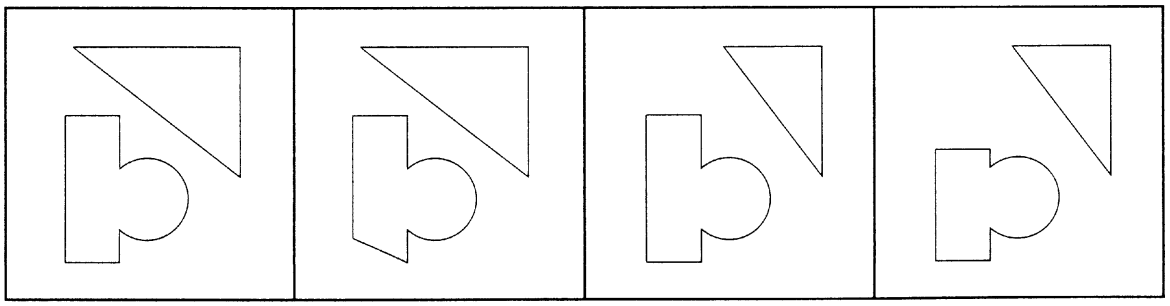

ก ข ค ง

19

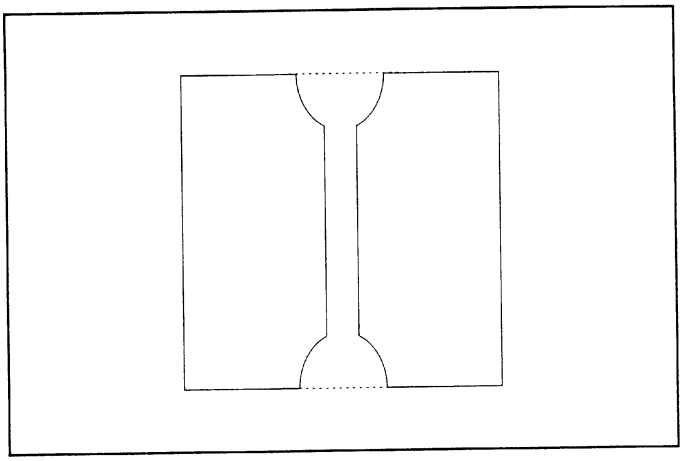

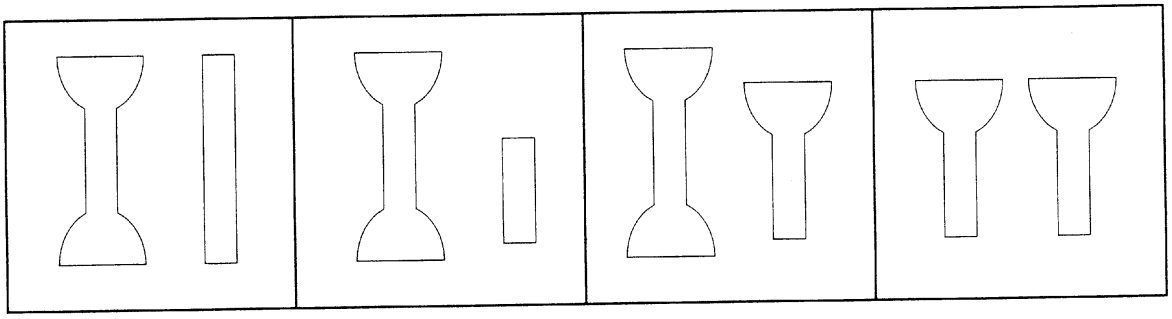

ก ข ค ง

20

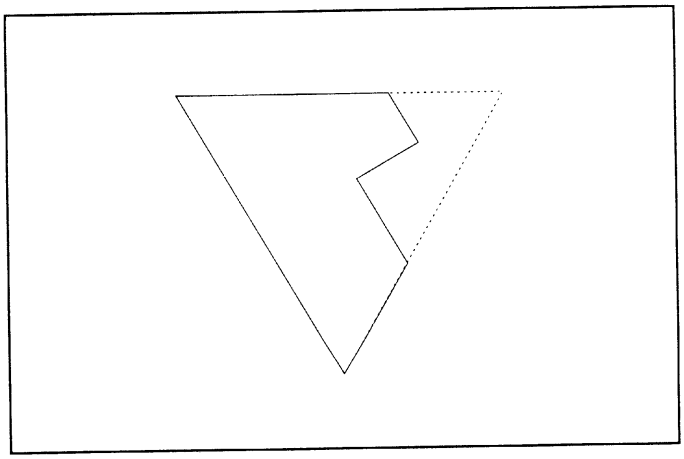

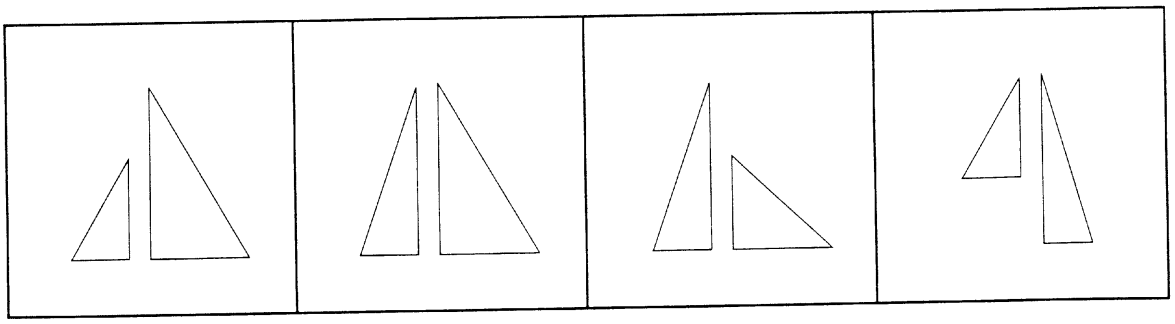

ก ข ค ง

จงขีด ✓ ข้อที่พับแล้วได้กล่องเหมือนภาพในช่องแรก

1

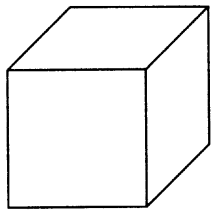

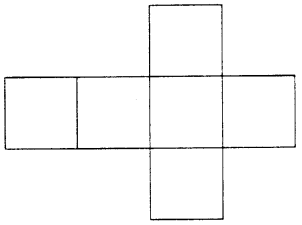

ก

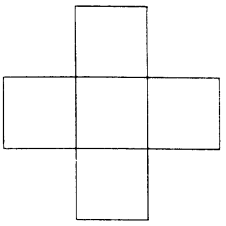

ข

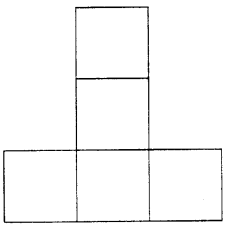

ค

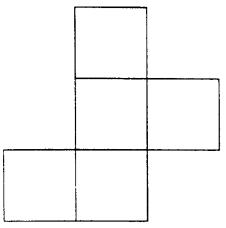

ง

2

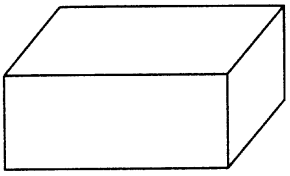

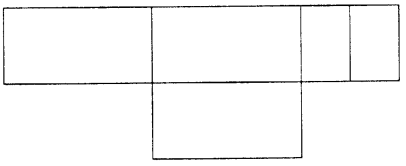

ก

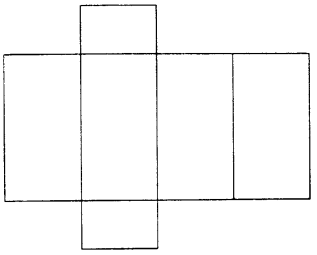

ข

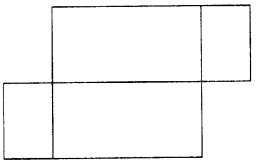

ค

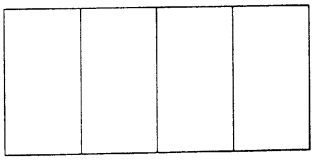

ง

3

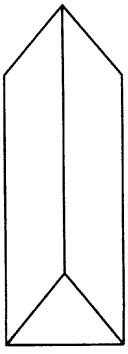

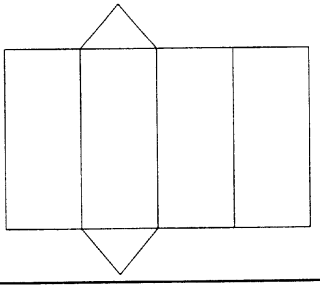

ก

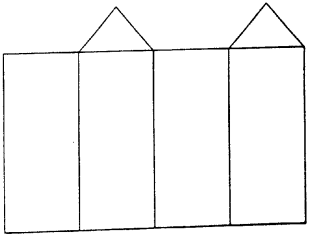

ข

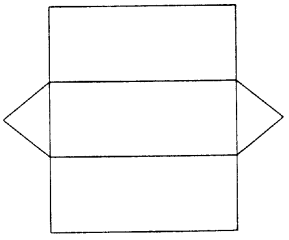

ค

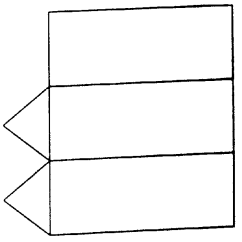

ง

4

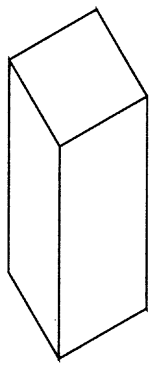

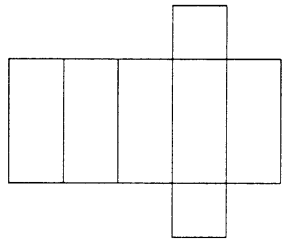

ก

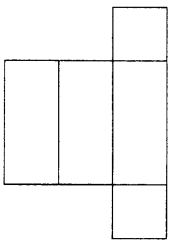

ข

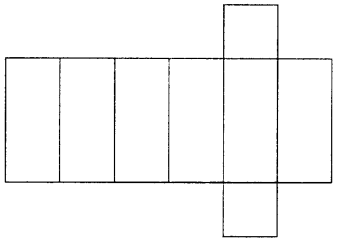

ค

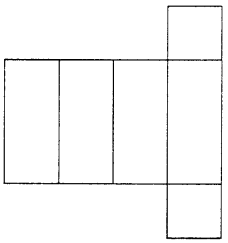

ง

5

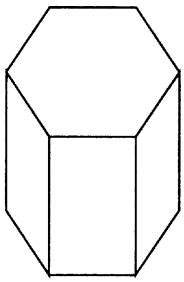

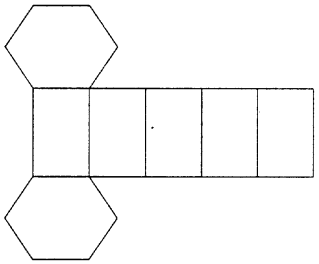

ก

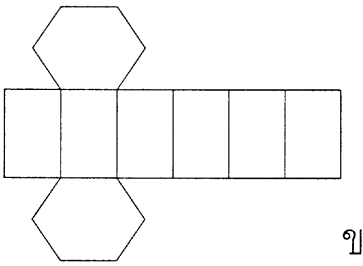

ข

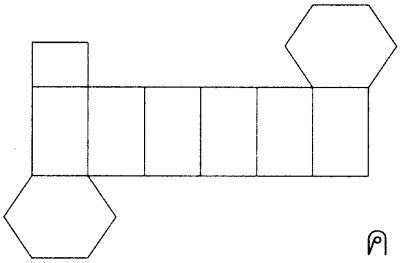

ค

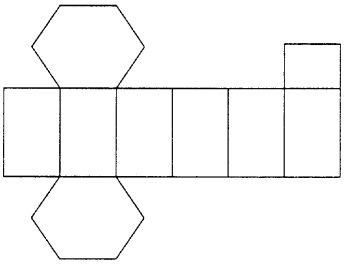

ง

6

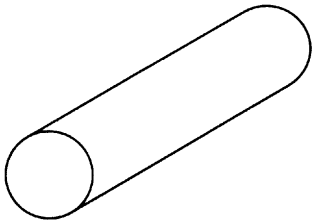

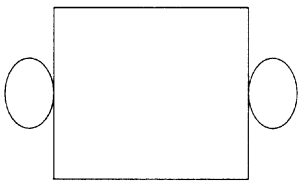

ก

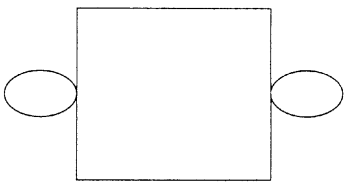

ข

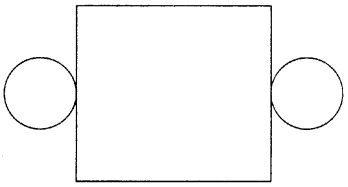

ค

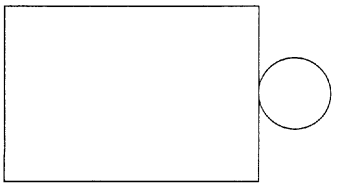

ง

7

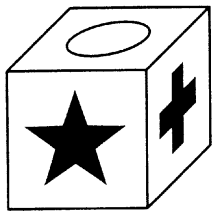

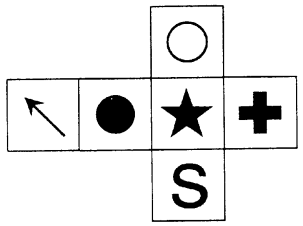

ก

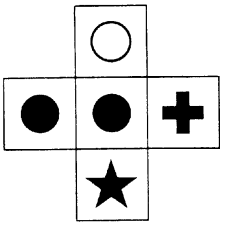

ข

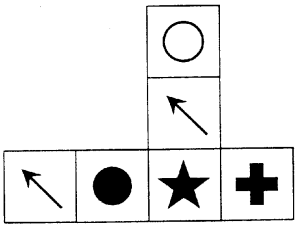

ค

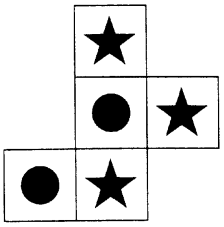

ง

8

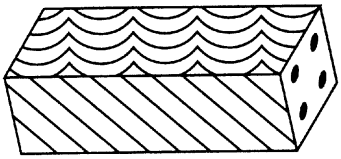

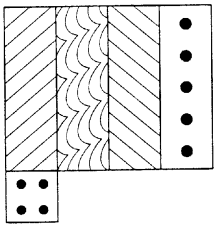

ก

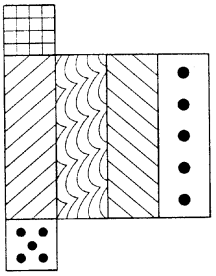

ข

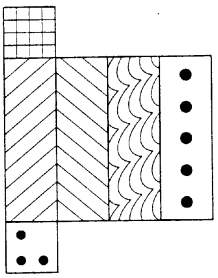

ค

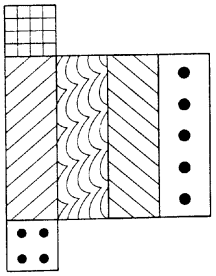

ง

9

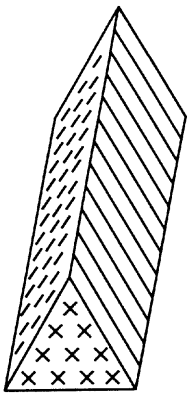

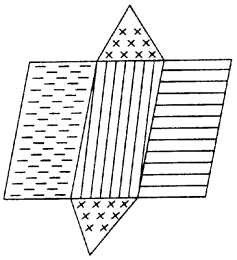

ก

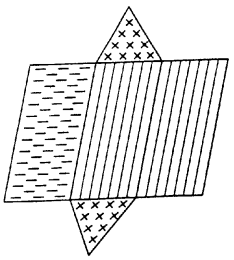

ข

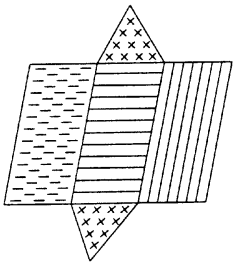

ค

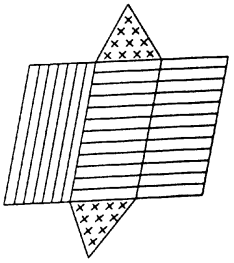

ง

10

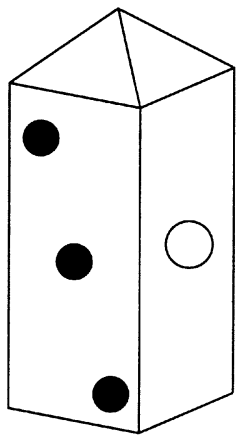

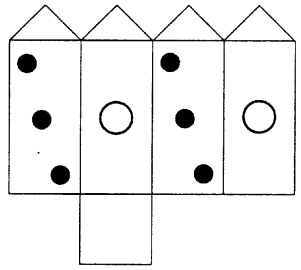

ก

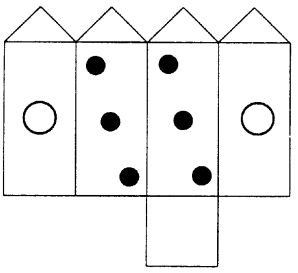

ข

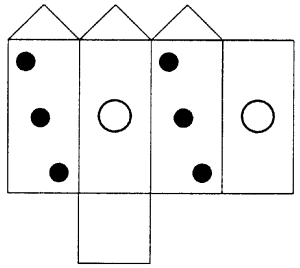

ค

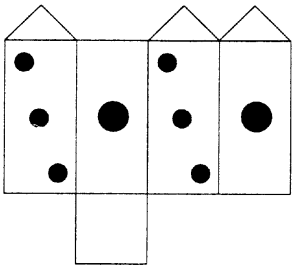

ง

11

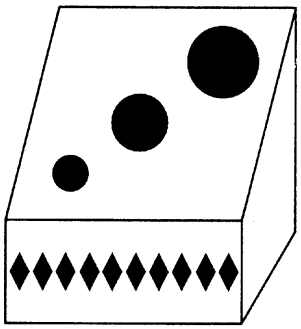

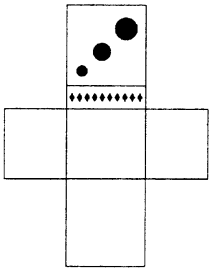

ก

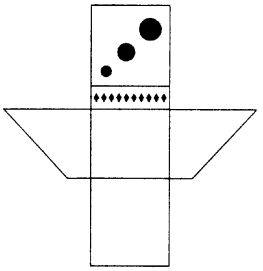

ข

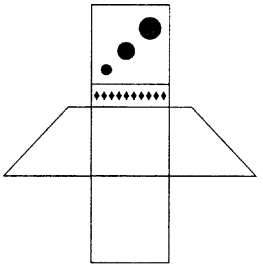

ค

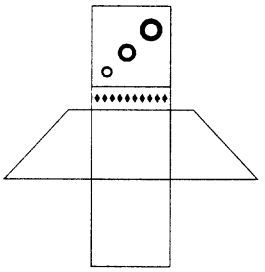

ง

12

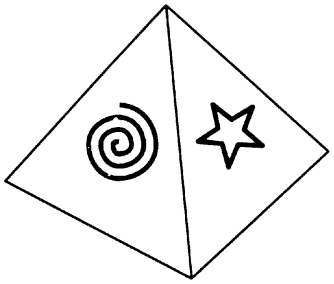

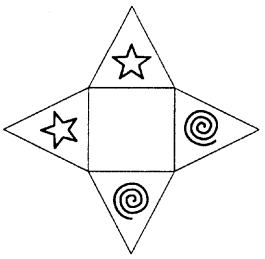

ก

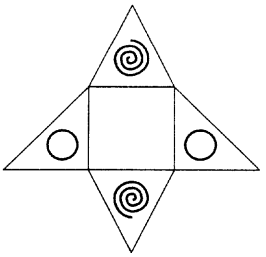

ข

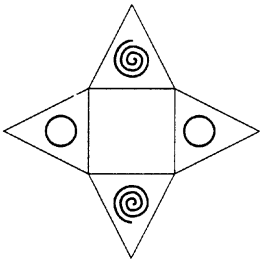

ค

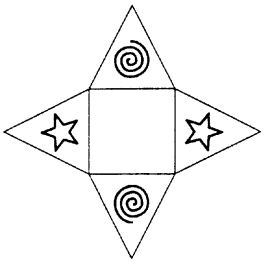

ง

13

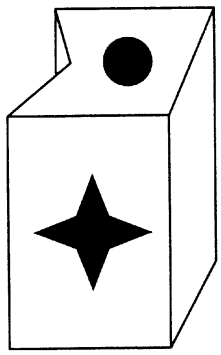

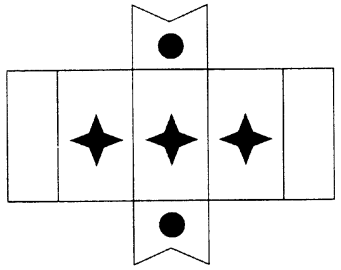

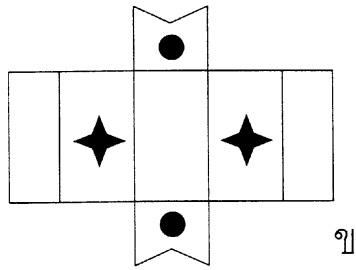

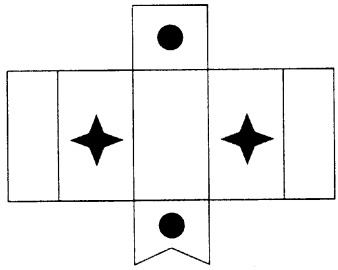

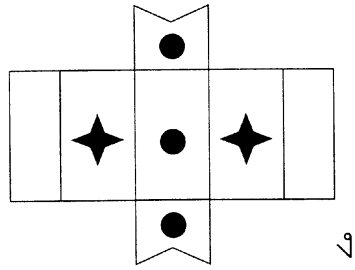

14

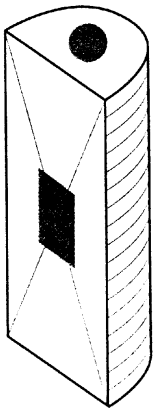

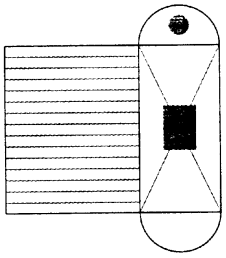

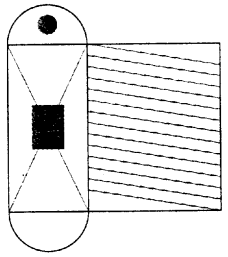

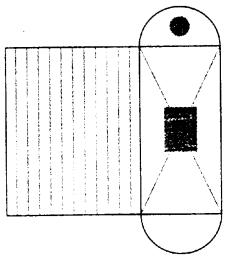

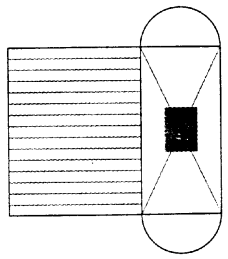

15

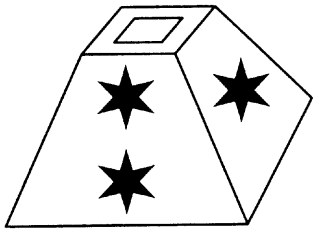

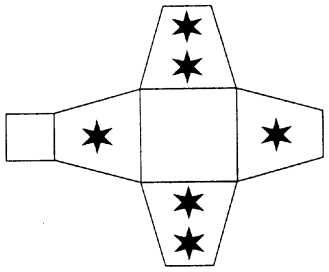

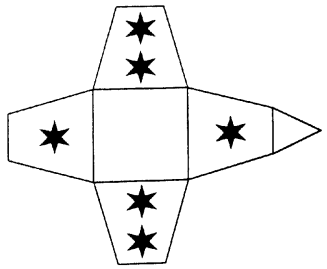

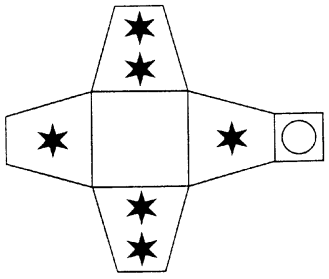

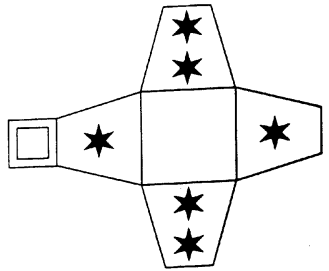

จงขีด ✓ ข้อที่เป็นรูปเต็มของภาพแรกเมื่อกางกระดาษ

1

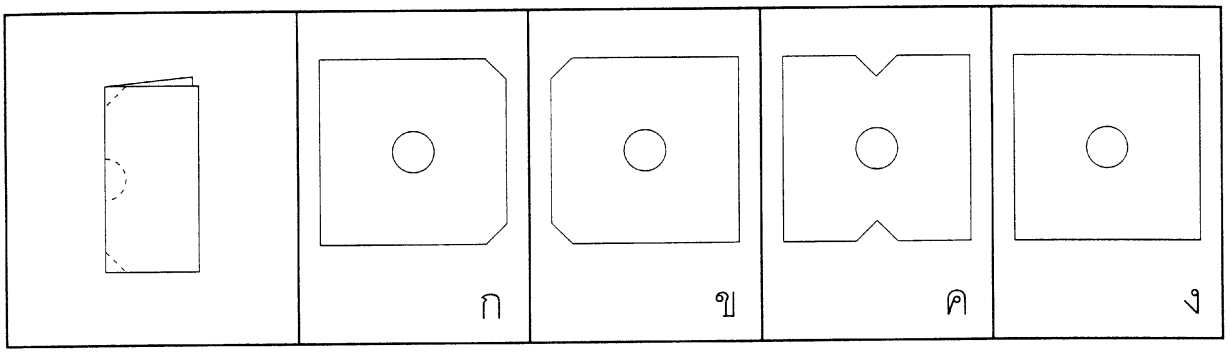

2

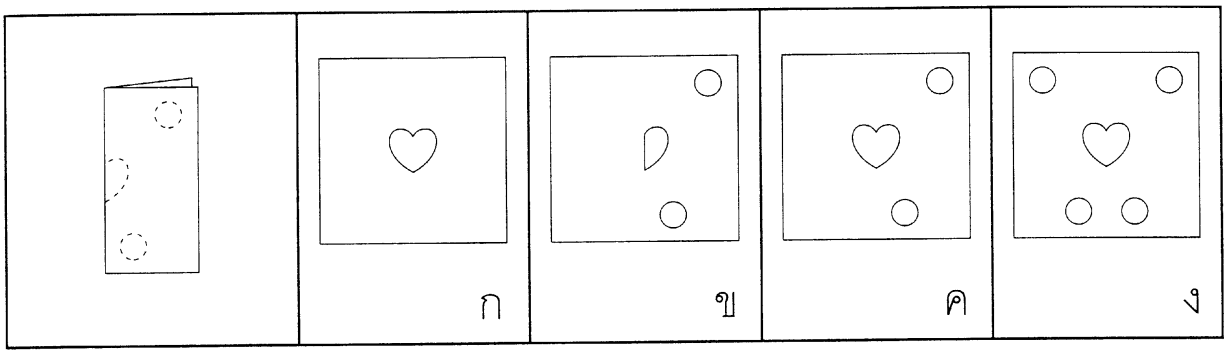

3

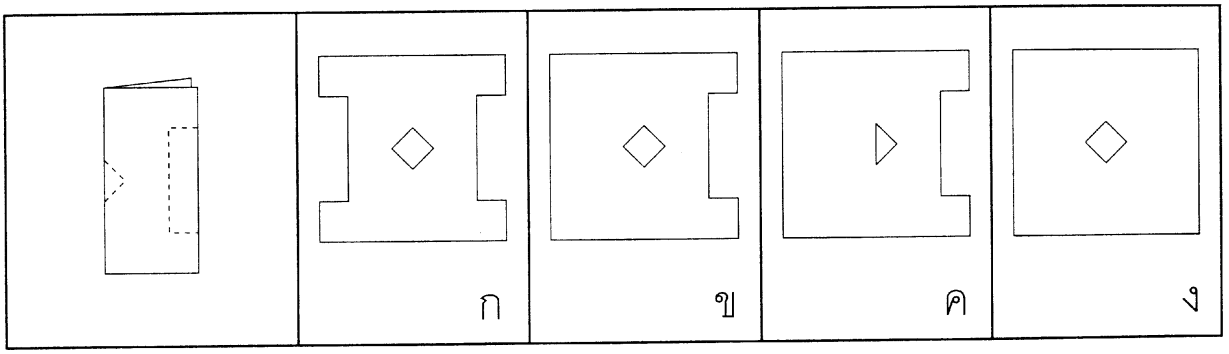

4

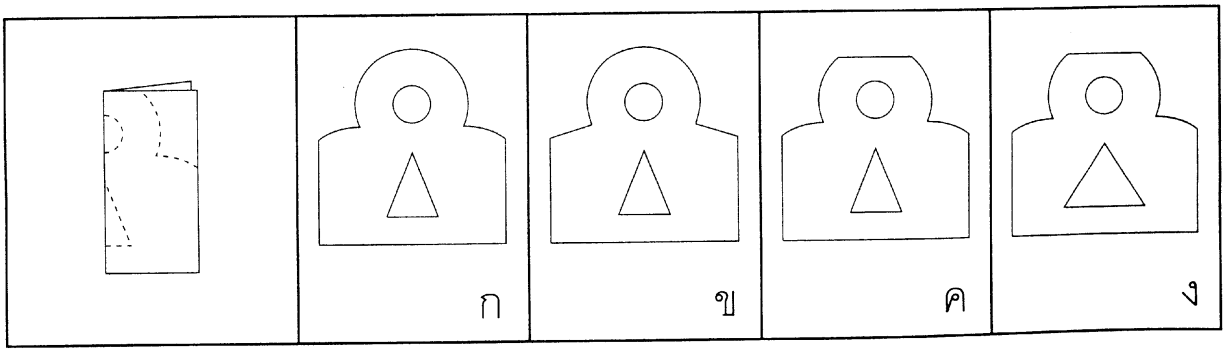

5

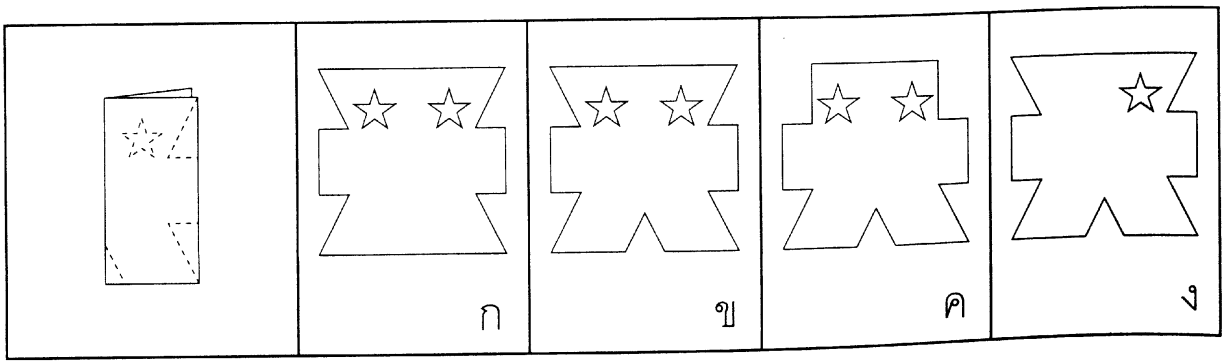

6

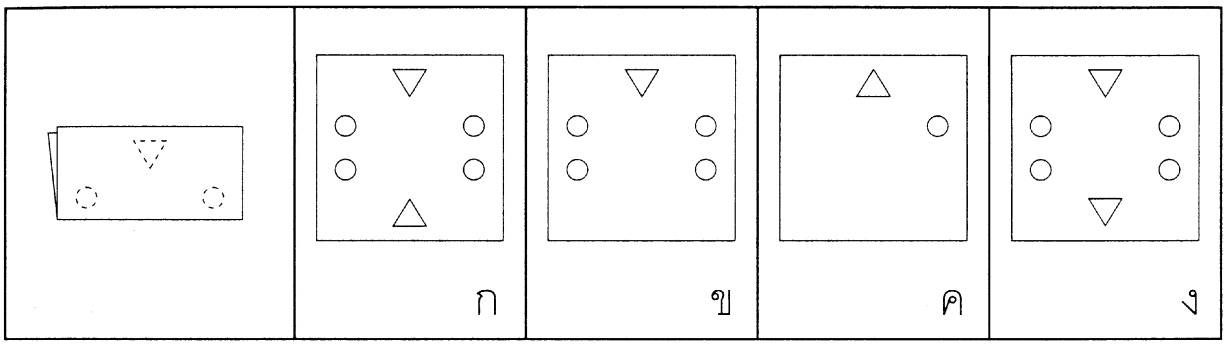

1

7

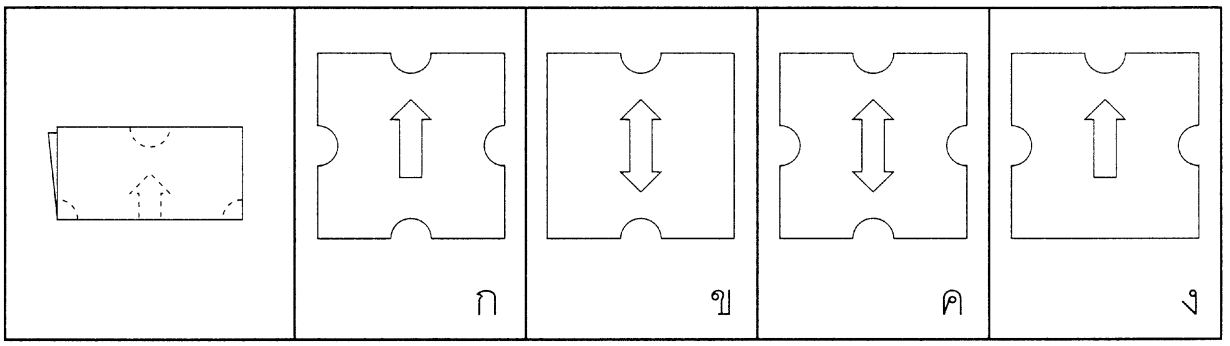

1

8

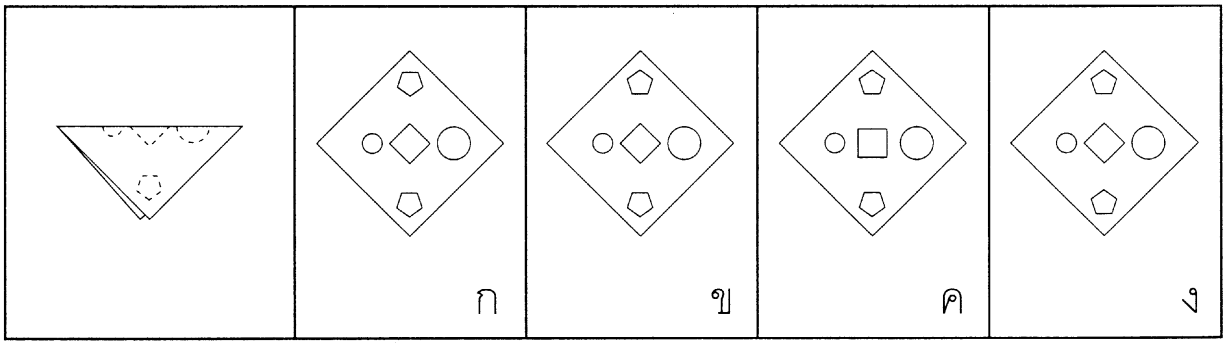

1

9

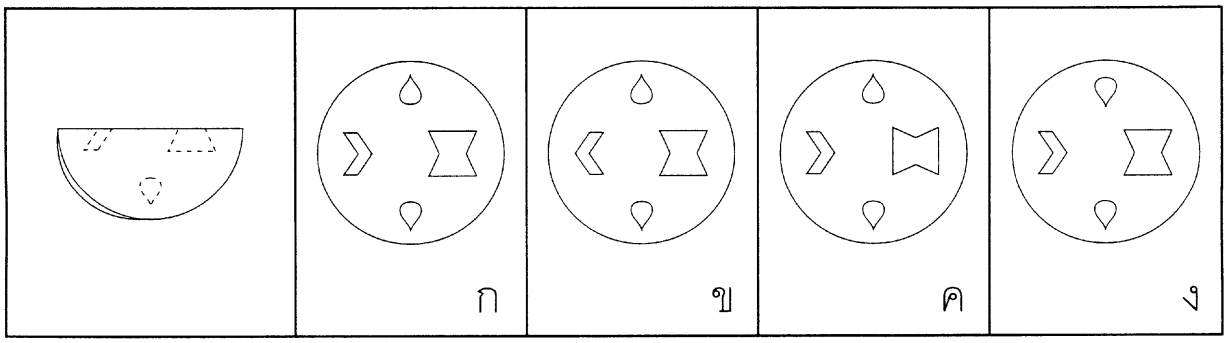

1

10

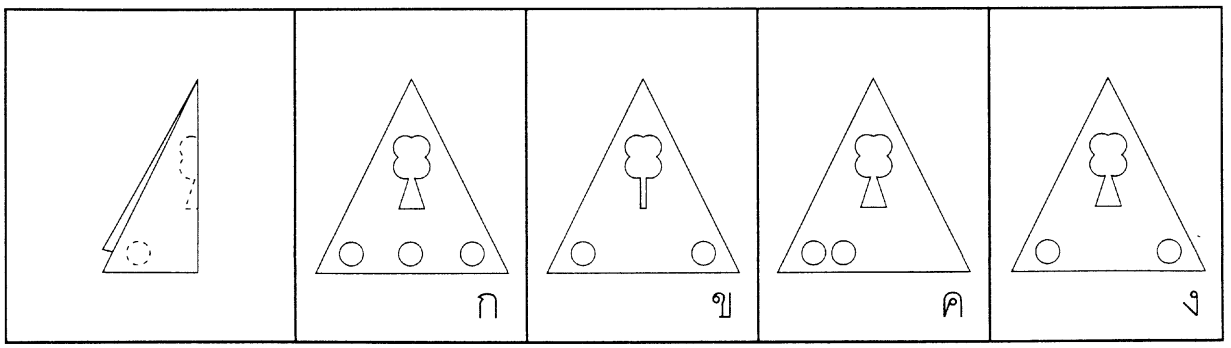

1

11

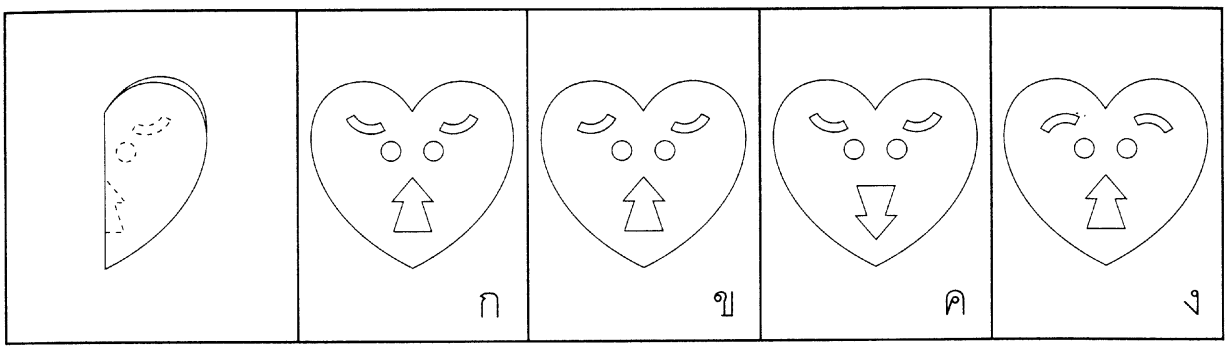

12

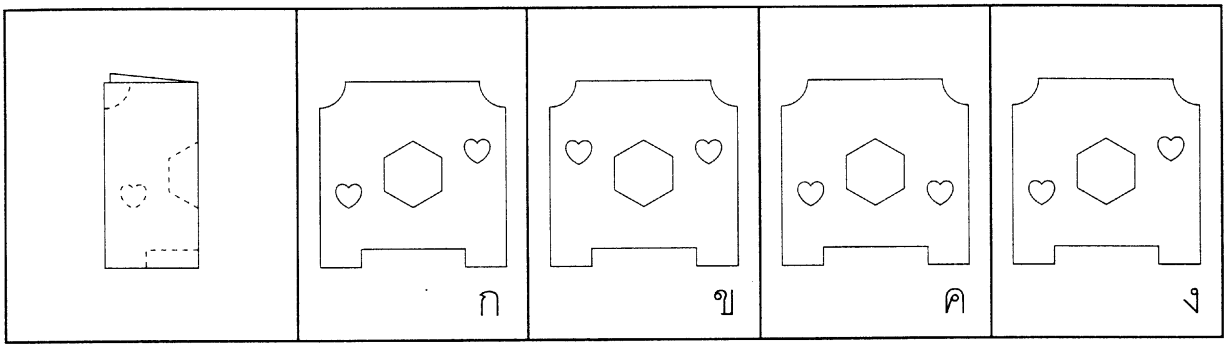

13

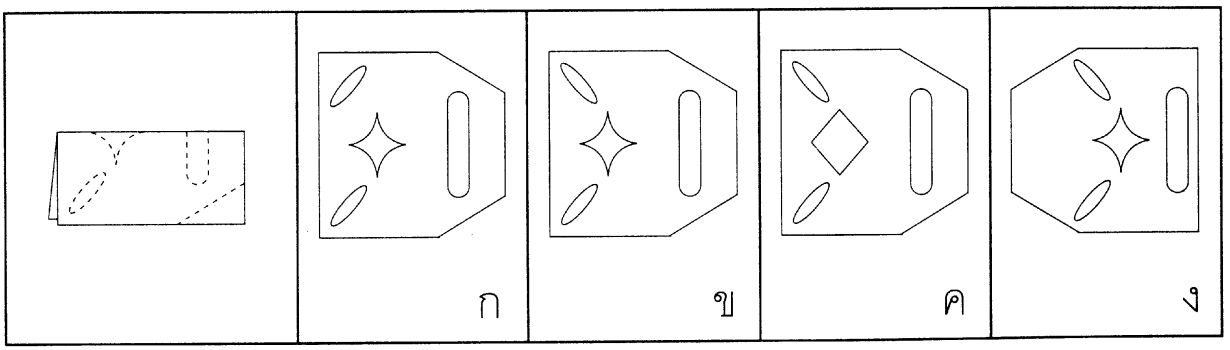

14

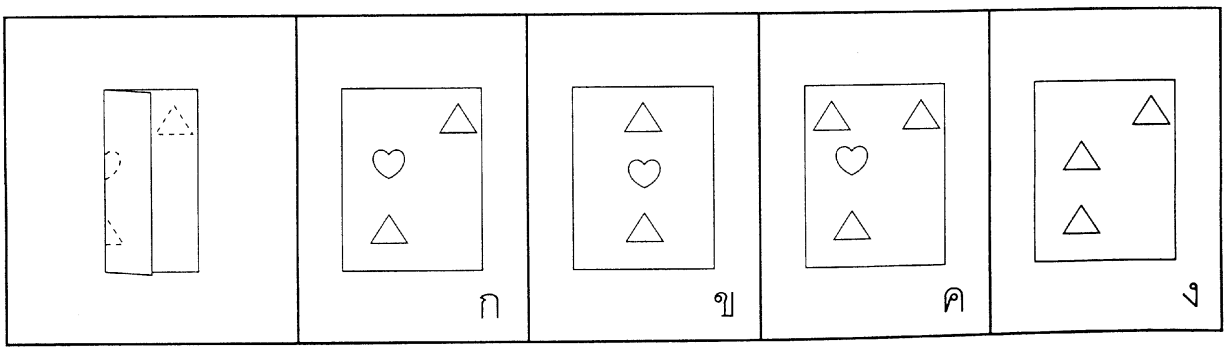

15

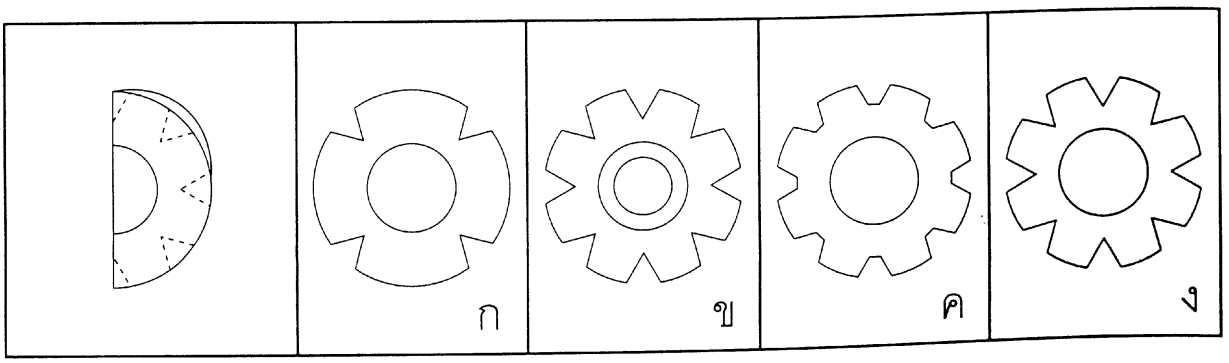

16

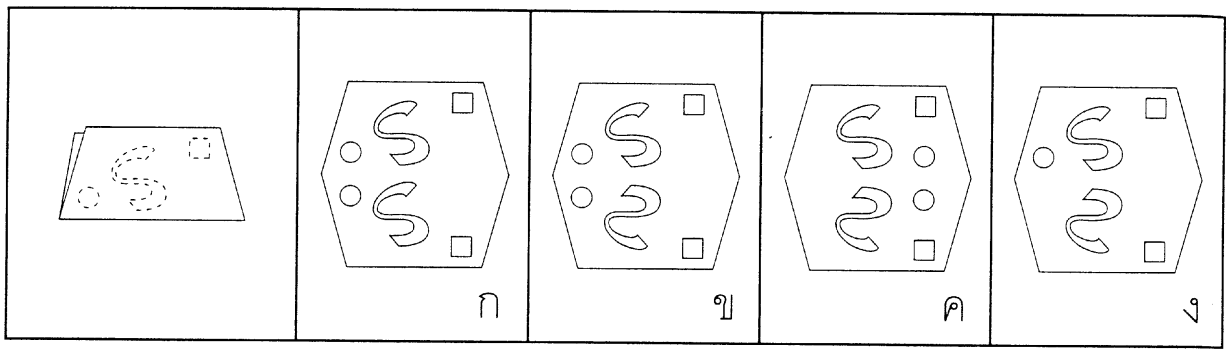

17

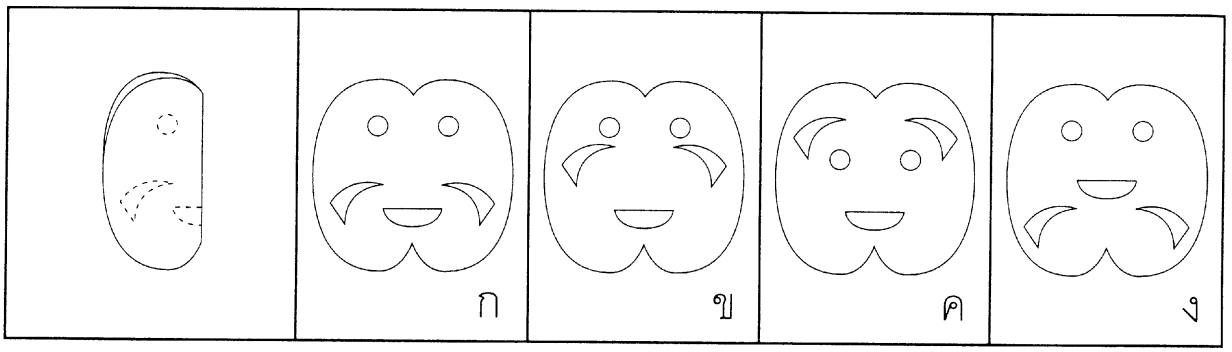

18

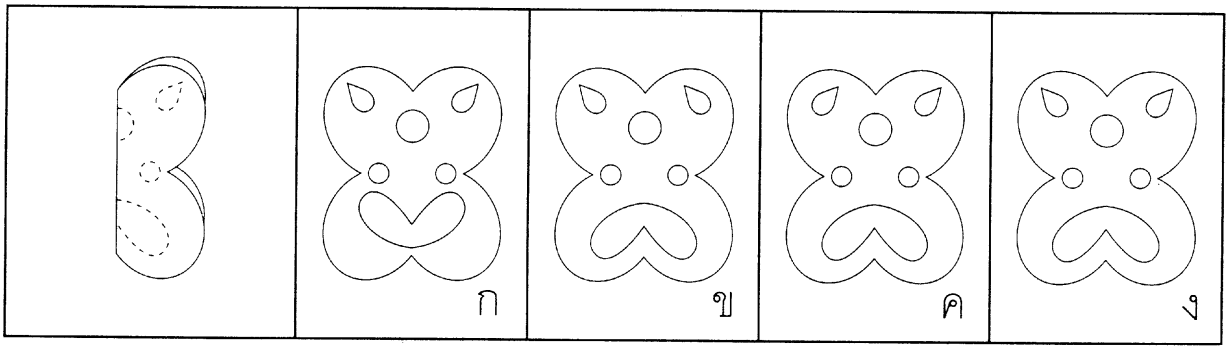

19

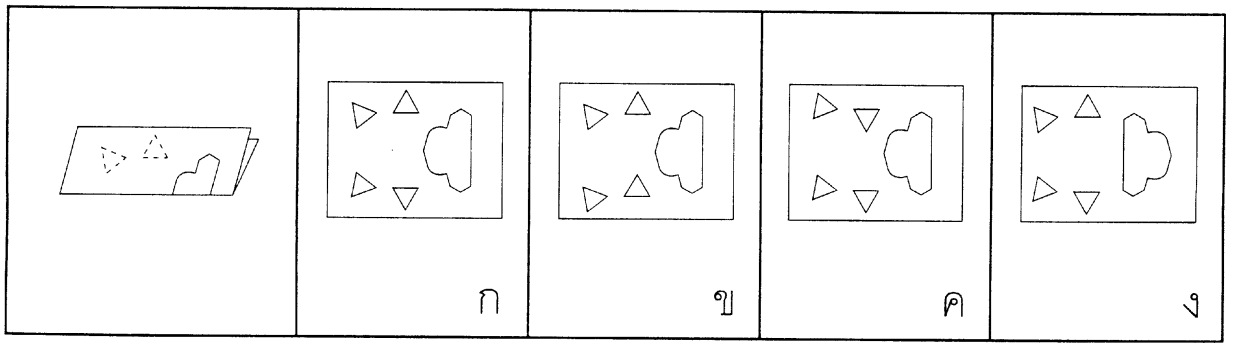

20

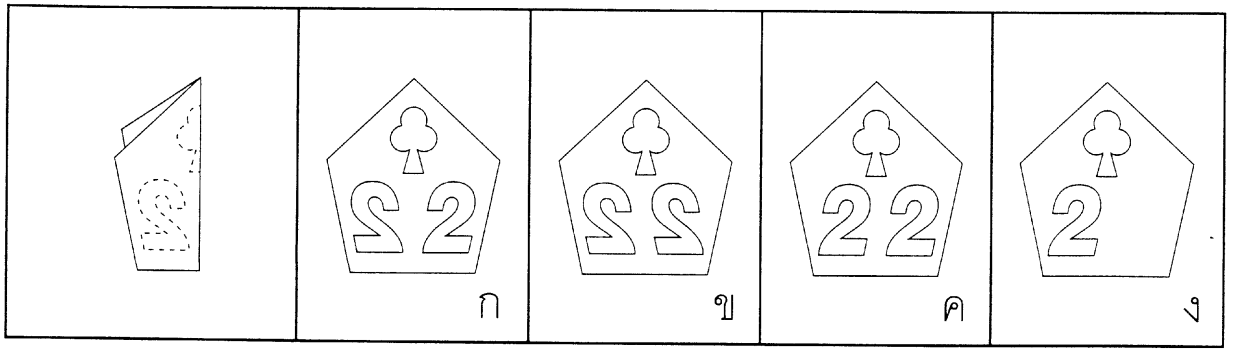

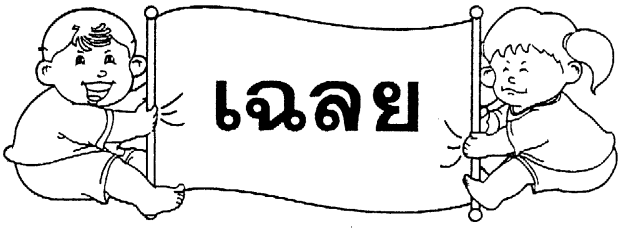

ตอนที่ 1 ความรู้ทางคณิตศาสตร์

หน้า 4

จงขีด ✓ ข้อที่มีจำนวนพระอาทิตย์เท่ากับไม้บล็อก หน้า 5-8

1. ง	2. ง	3. ค	4. ค	5. ง
6. ง	7. ข	8. ค	9. ค	10. ก
11. ง	12. ข	13. ง	14. ค	15. ง
16. ข	17. ข	18. ข	19. ค	20. ก

จงขีด ✓ ข้อที่มีจำนวนเท่ากับภาพในช่องแรก หน้า 9-10

1. ค	2. ข	3. ง	4. ก	5. ง
6. ง	7. ข	8. ก	9. ข	10. ง

จง ◯ ข้อที่มีจำนวนมากกว่าภาพในช่องแรก หน้า 11-12

1. ง	2. ก	3. ค	4. ข	5. ก
6. ง	7. ค	8. ข	9. ค	10. ข

จงขีด ✓ ข้อที่มีจำนวนน้อยกว่าภาพในช่องแรก หน้า 13-14

1. ข	2. ก	3. ค	4. ง	5. ก
6. ก	7. ข	8. ค	9. ง	10. ง

จงขีด ✗ ข้อที่มีจำนวนใกล้เคียงกับภาพแรกในช่องแรก หน้า 15-16

1. ง	2. ก	3. ข	4. ข	5. ค
6. ข	7. ง	8. ก,ค	9. ง	10. ข

อ่านคำถามแต่ละข้อให้นักเรียนฟังแล้วให้ ✓ ทับข้อที่ถูกต้อง หน้า 17-26

1. ค	2. ก	3. ค	4. ง	5. ข
6. ก	7. ค	8. ข	9. ค	10. ง
11. ก	12. ข	13. ง	14. ค	15. ก
16. ข	17. ง	18. ข	19. ก	20. ง
21. ข	22. ก	23. ค	24. ข	25. ง
26. ข	27. ก	28. ข	29. ค	30. ค

จงนับจำนวนกล่องสีขาวที่สัมผัสกับกล่องสีเทาแล้ว ✗ ข้อที่ถูก หน้า 27-31

1. ง	2. ง	3. ข	4. ค	5. ข
6. ง	7. ง	8. ง	9. ค	10. ก
11. ข	12. ก	13. ข	14. ข	15. ก
16. ค	17. ค	18. ข	19. ง	20. ก

จงขีด ✓ ข้อที่พับแล้วได้กล่องเหมือนภาพในช่องแรก หน้า 63-67

1. ก	2. ข	3. ค	4. ง	5. ข
6. ค	7. ก	8. ง	9. ค	10. ก
11. ค	12. ง	13. ข	14. ก	15. ง

ตอนที่ 4 การเปรียบเทียบ ปริมาณ น้ำหนัก ระยะทาง พื้นที่ว่าง

หน้า 68

จงหาความสัมพันธ์ของปริมาณน้ำที่กำหนดในภาพแรกโดย ✓ หน้าข้อ หน้า 69-73

1. ก	2. ข	3. ก	4. ข	5. ค
6. ค	7. ง	8. ข	9. ก	10. ข
11. ง	12. ค	13. ข	14. ข	15. ง

จงขีด ✓ ข้อที่มีน้ำหนักสัมพันธ์กับภาพในช่องแรก หน้า 74-78

1. ง	2. ก	3. ข	4. ค	5. ก
6. ข	7. ง	8. ค	9. ก	10. ง
11. ก	12. ค	13. ข	14. ค	15. ง

จงขีด ✓ ข้อที่มีระยะทางยาวเท่ากับภาพในช่องแรก หน้า 79-83

1. ค	2. ข	3. ก	4. ง	5. ข
6. ก	7. ค	8. ค	9. ค	10. ก
11. ก	12. ค	13. ก	14. ค	15. ข

จงขีด ✓ ข้อที่มีพื้นที่ว่างเท่ากับภาพแรก หน้า 84-88

1. ก	2. ง	3. ค	4. ง	5. ก
6. ข	7. ค	8. ง	9. ก	10. ข
11. ก	12. ง	13. ข	14. ก	15. ค

ตอนที่ 5 ความรู้เรื่องเวลา และนาฬิกา

หน้า 89

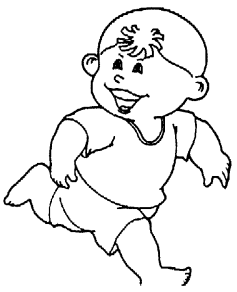

จงขีด ✓ ข้อที่นาฬิกาบอกเวลาตามภาพที่กำหนดในช่องแรก หน้า 90-93

1. ก	2. ค	3. ก	4. ข	5. ก
6. ก	7. ค	8. ง	9. ก	10. ก
11. ข	12. ค			