<u>เลขฝึกสมอง</u>

1.

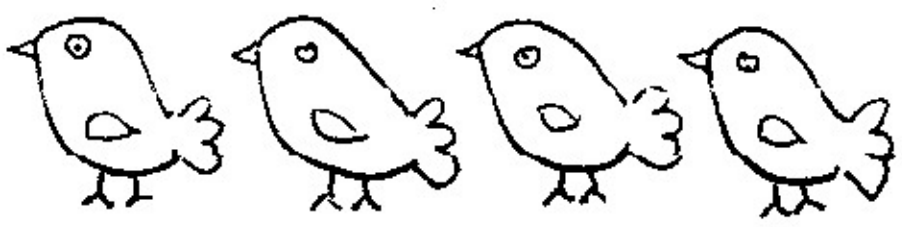

นกเกาะกิ่งไม้อยู่ 4 ตัว นับขารวมกันได้กี่ขา

ตอบ.....

2.

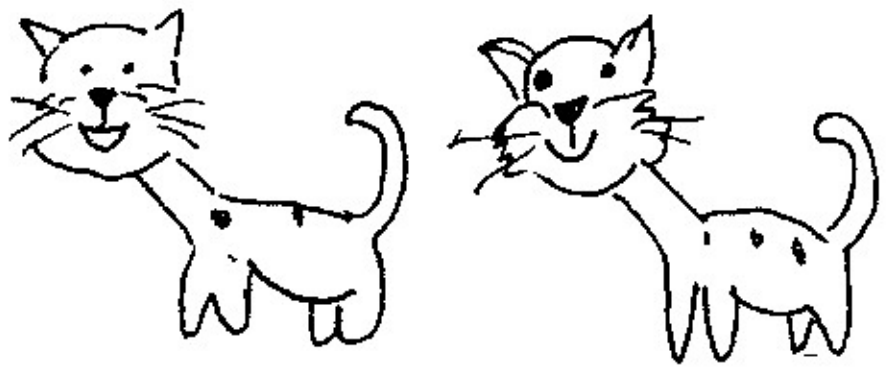

แมว 2 ตัว มีขากี่ขา

ตอบ.....

3.

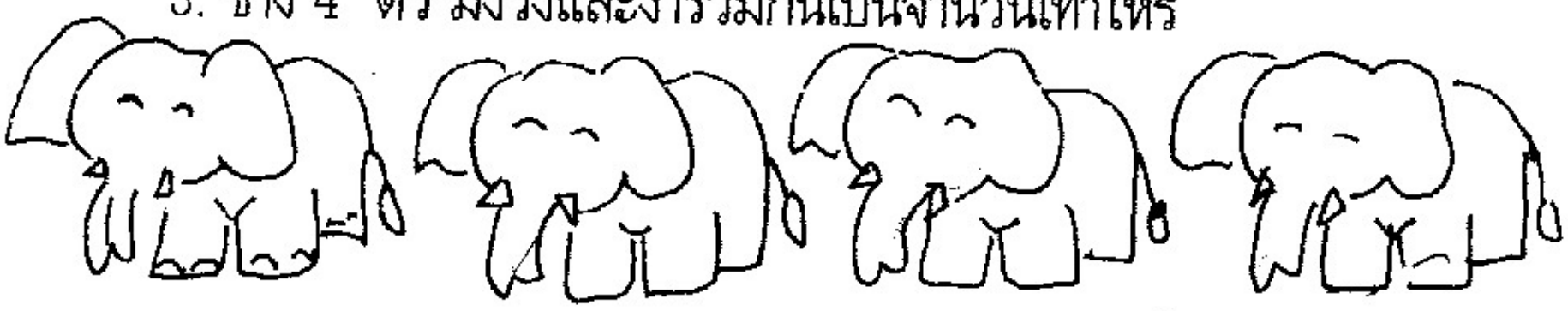

ช้าง 4 ตัว มีงวงและงารวมกันเป็นจำนวนเท่าไหร่

ตอบ.....

4.

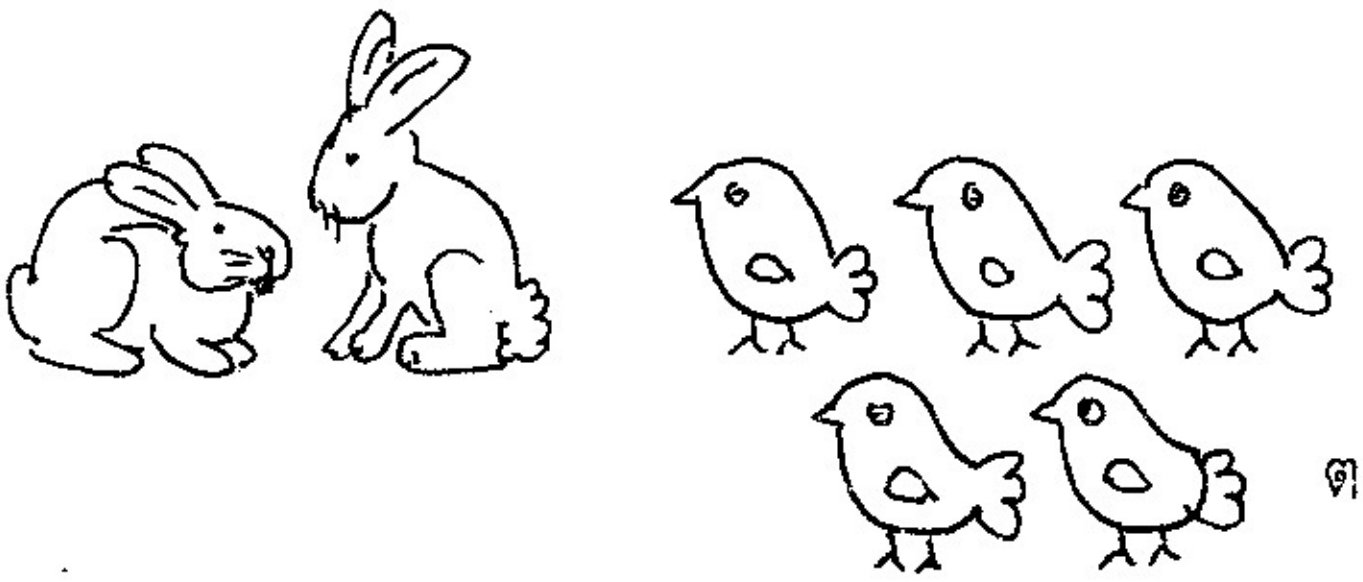

กระต่าย 2 ตัว กับนก 5 ตัว รวมกันมีขากี่ขา

ตอบ.....

จงหาความสัมพันธ์ของน้ำหนักที่กำหนดให้แล้ว กา x

1.

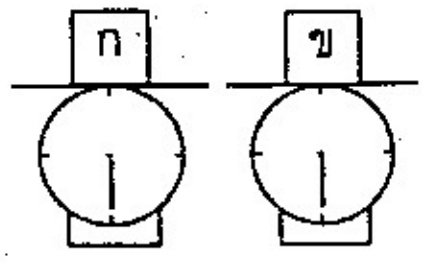

ก.

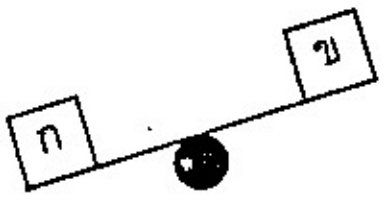

ข.

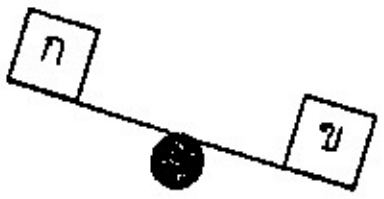

ค.

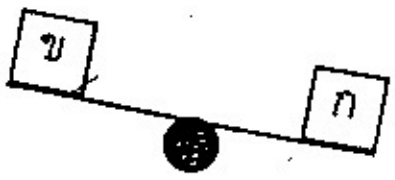

ง.

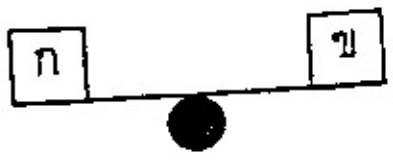

2.

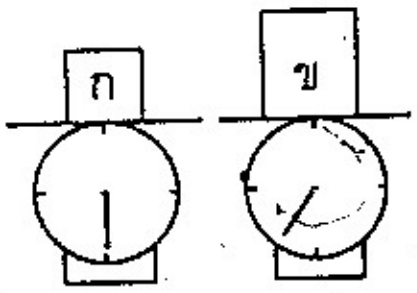

ก.

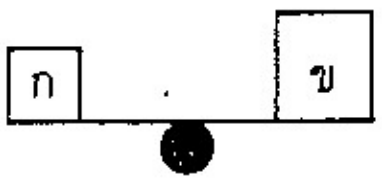

ข.

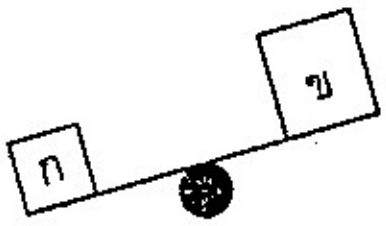

ค.

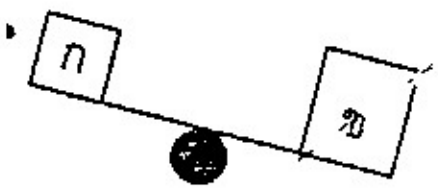

ง.

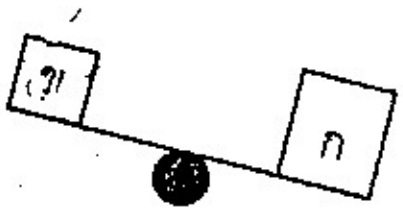

3.

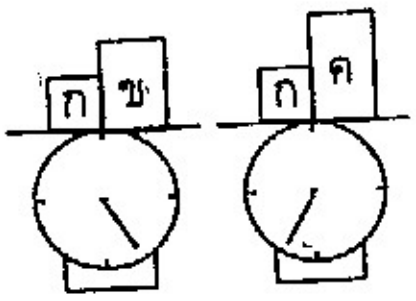

ก.

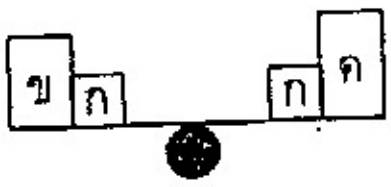

ข.

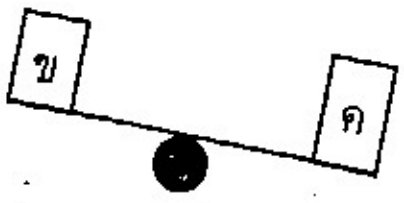

ค.

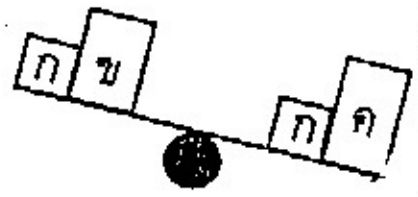

ง.

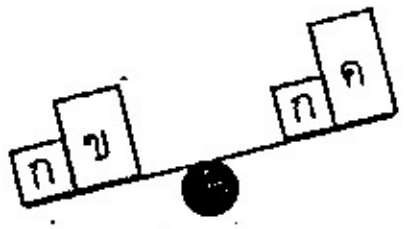

4.

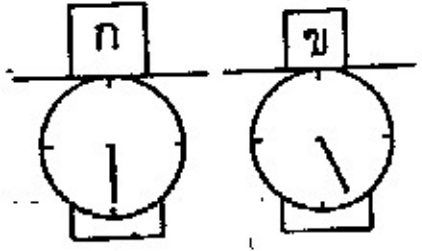

ก.

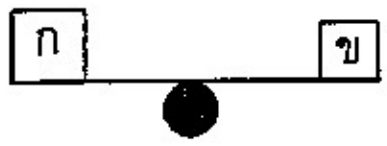

ข.

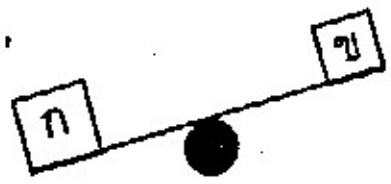

ค.

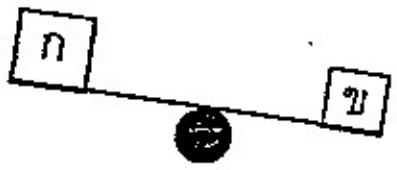

ง.

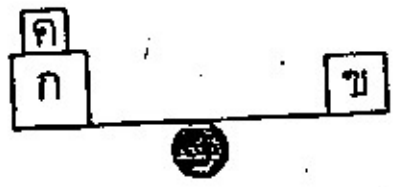

5.

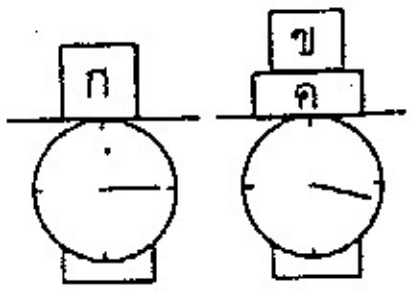

ก.

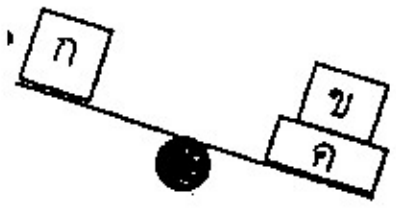

ค.

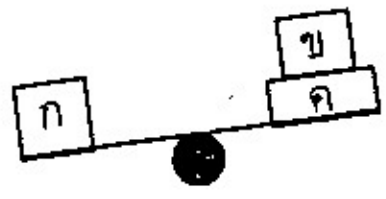

ข.

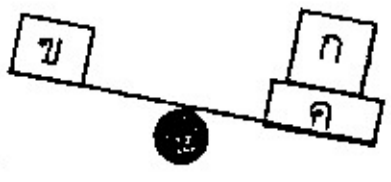

ง.

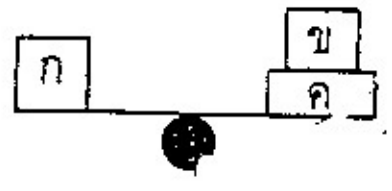

6.

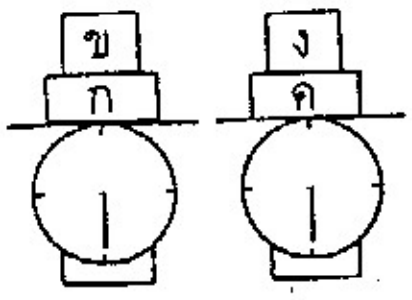

ก.

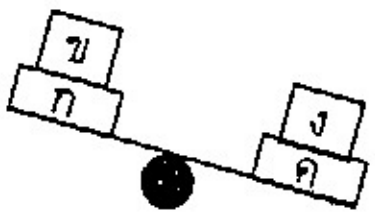

ค.

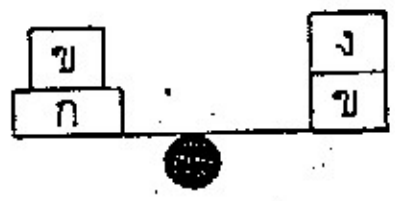

ข.

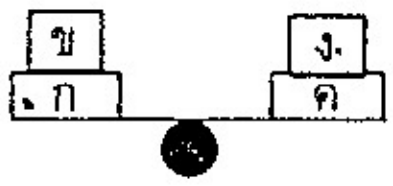

ง.

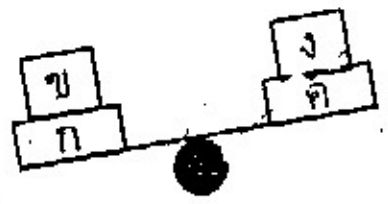

7.

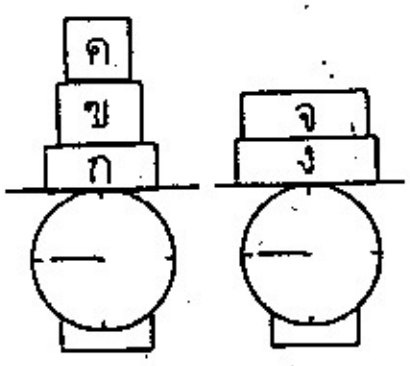

ก.

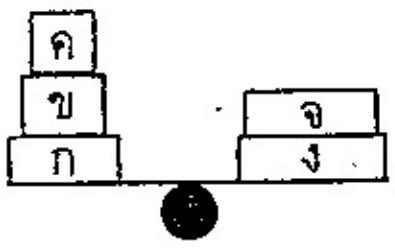

ค.

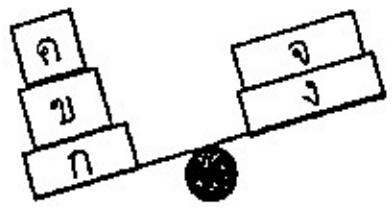

ข.

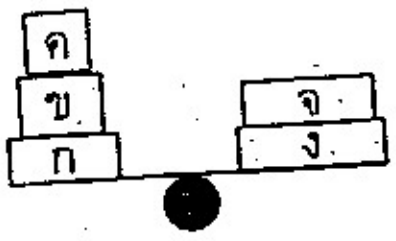

ง.

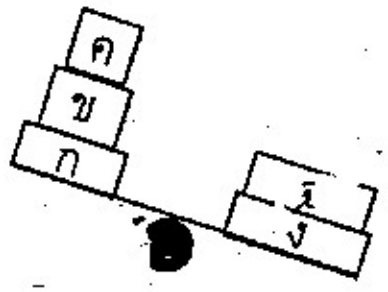

จงหาความสัมพันธ์ของน้ำหนักที่กำหนดให้

1.

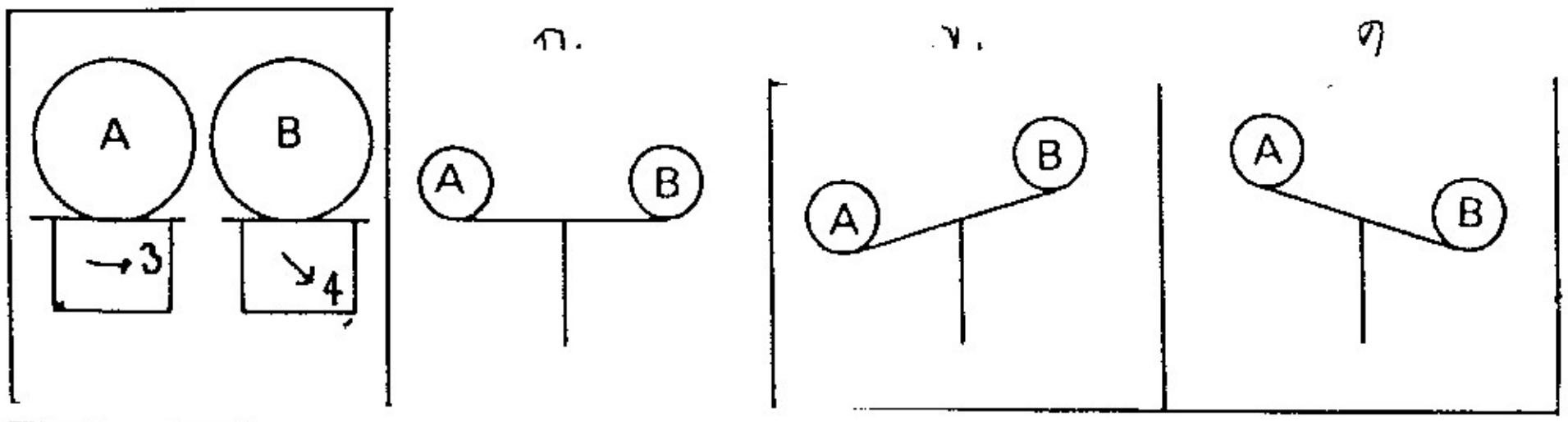

2.

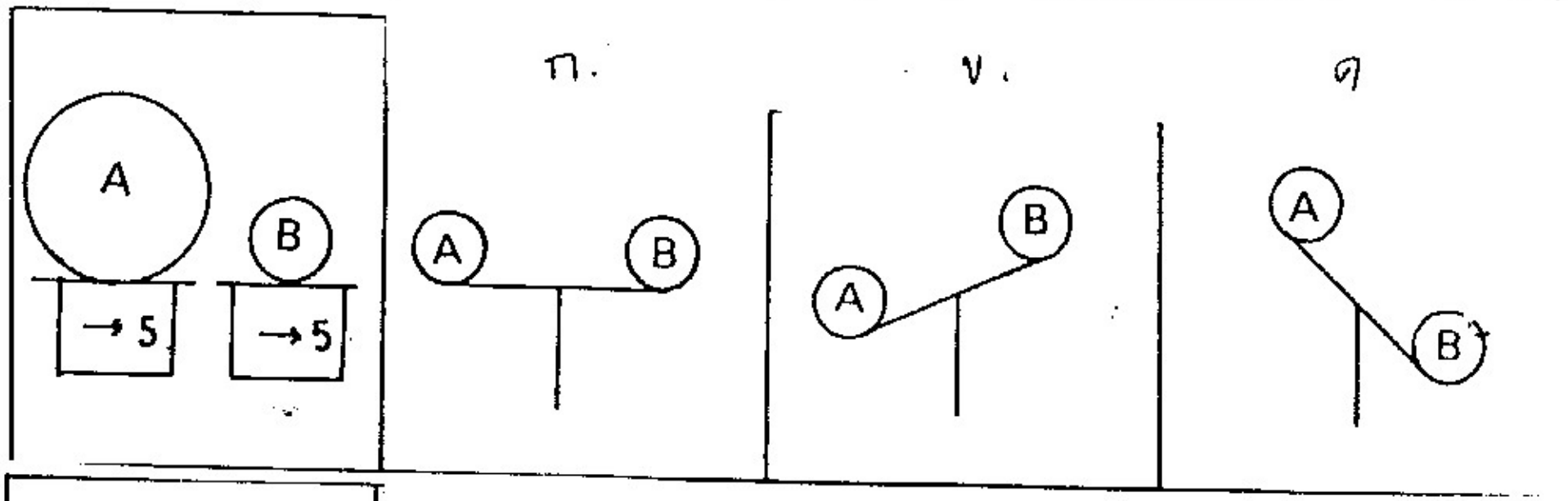

3.

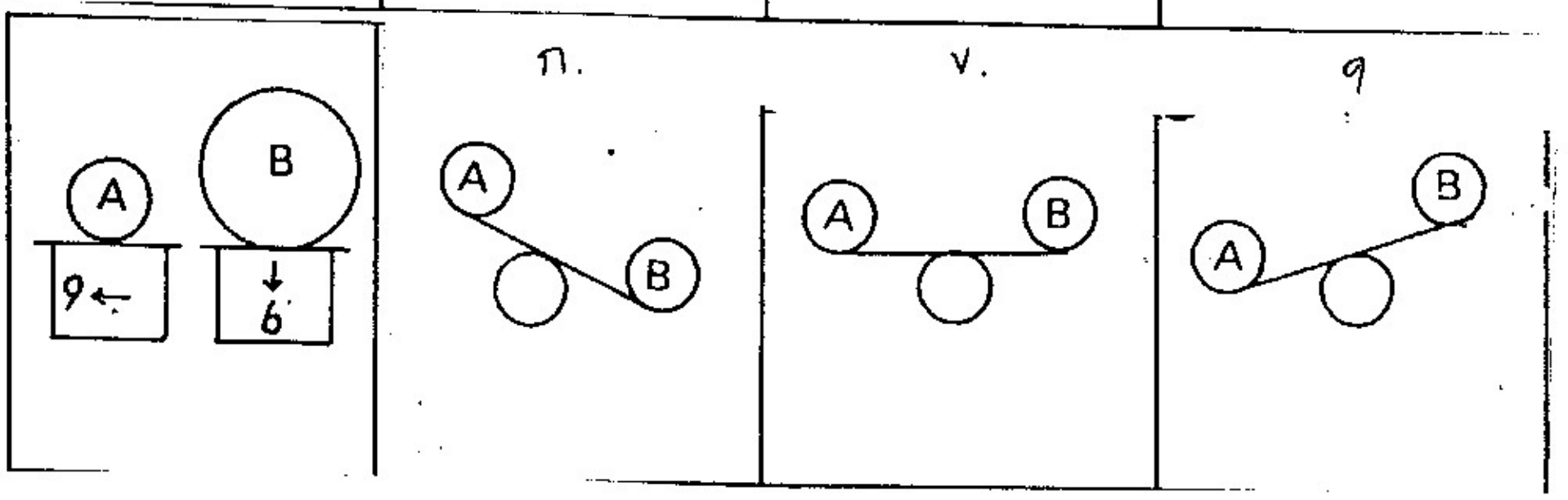

4.

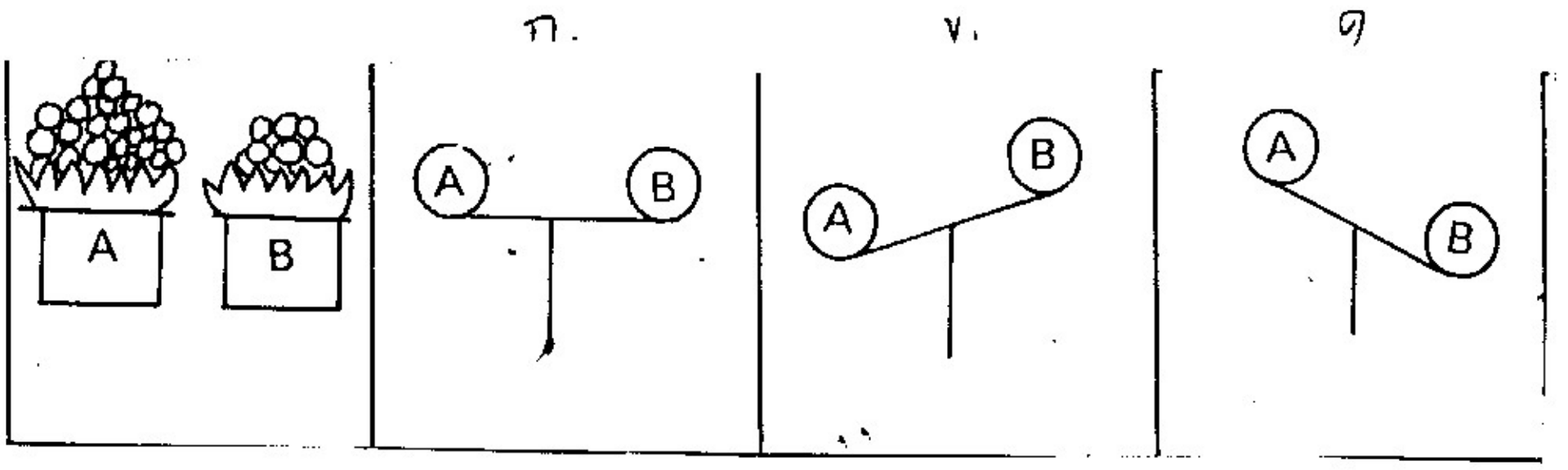

5.

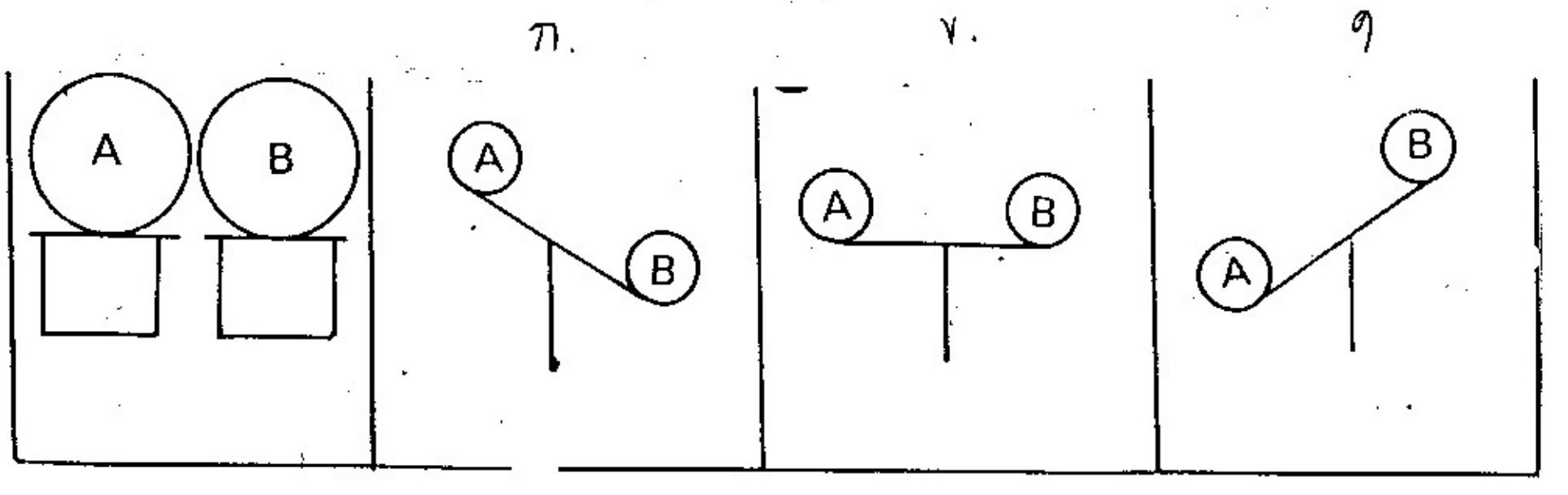

ให้นักเรียนขีด ✗ ทับภาพการชั่งน้ำหนักที่ถูกต้องตามน้ำหนักที่กำหนดให้

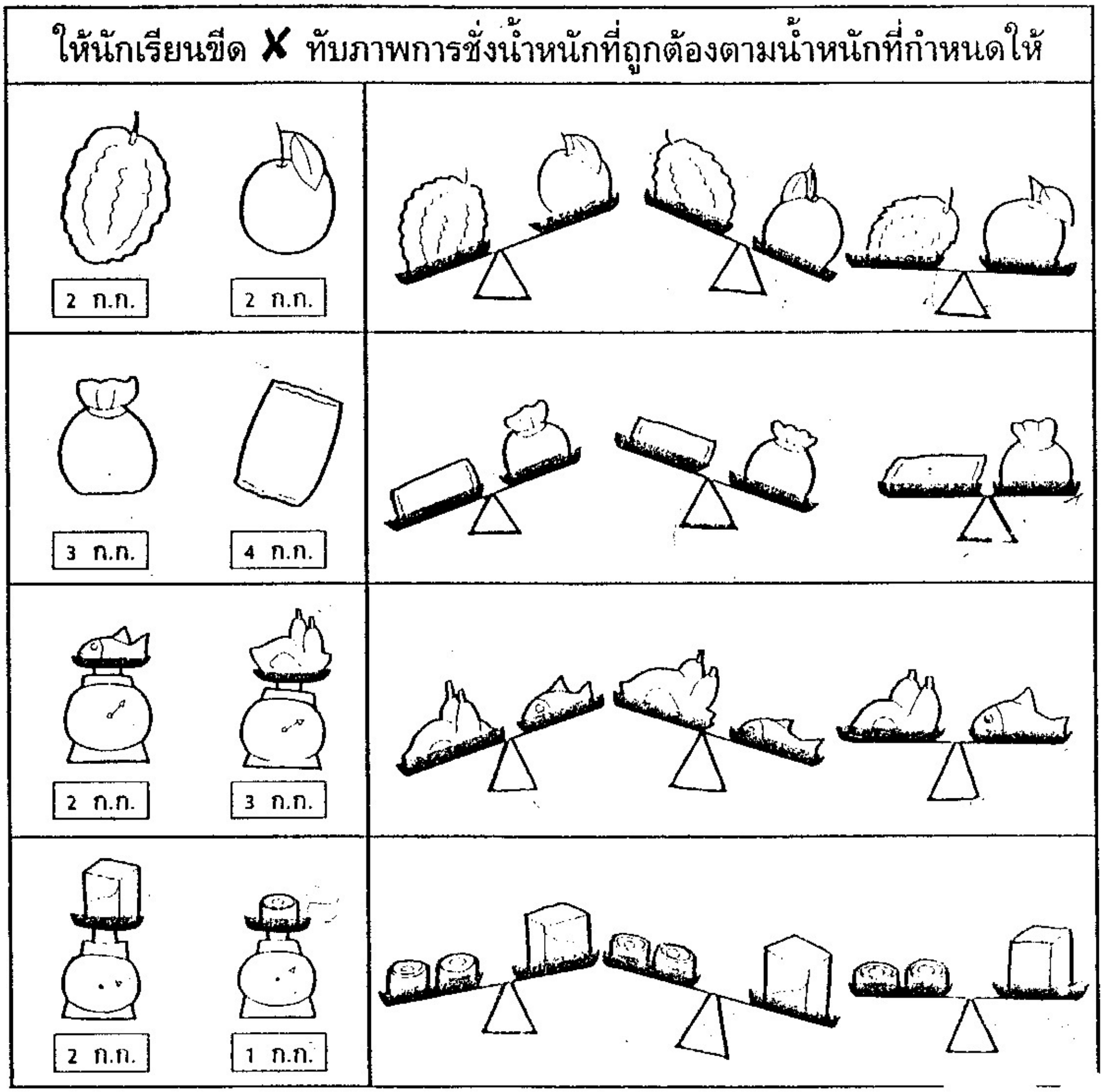

<u>จุดประสงค์</u> 1. เพื่อให้เด็กเข้าใจความสัมพันธ์ของน้ำหนัก โดยเปรียบเทียบจากคานและตาชั่ง

2. เพื่อให้เด็กเปรียบเทียบน้ำหนักบนคานเมื่อเห็นน้ำหนักบนตาชั่ง

<u>คู่มือผู้ปกครอง</u> อธิบายความสัมพันธ์ของน้ำหนักโดยใช้คานและตาชั่ง

เราใช้สิ่งใด เวลาฝนตก

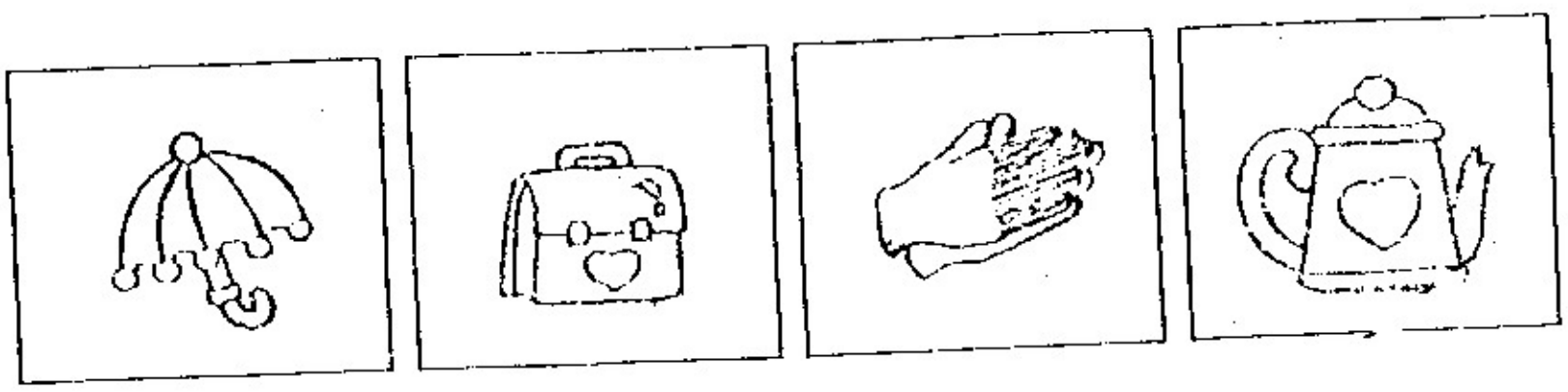

เราใช้สิ่งใด กวาดพื้น

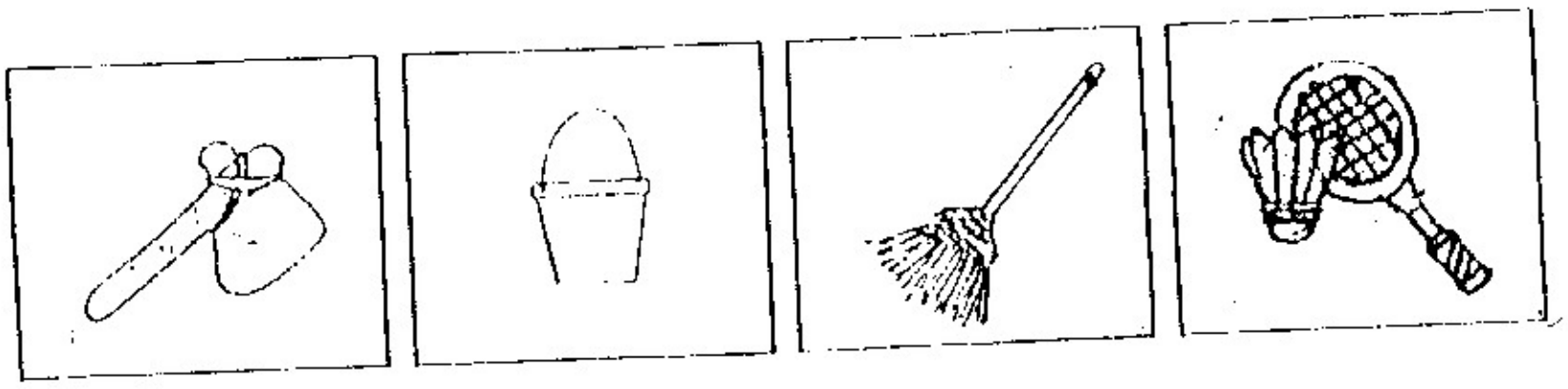

อะไรให้แสงสว่างแก่เรามากที่สุด

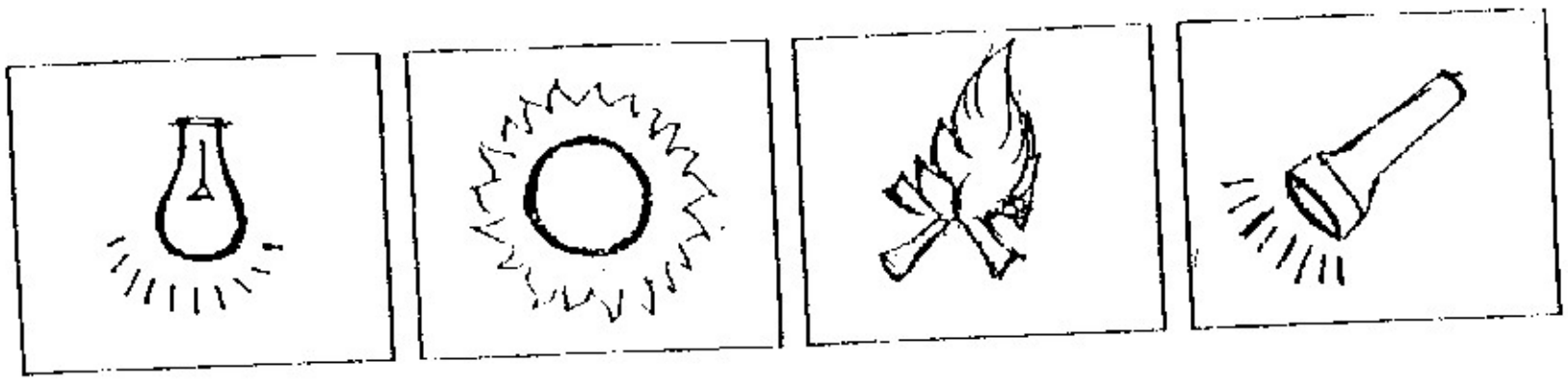

เครื่องดนตรีชนิดใด เป่าแล้วมีเสียงไพเราะ

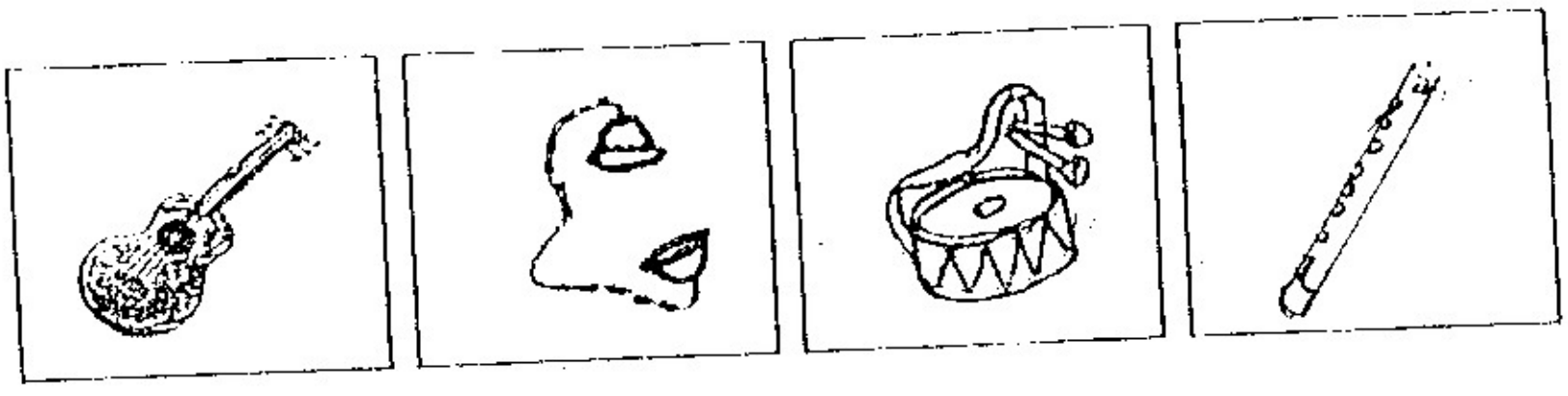

สิ่งใดควรอยู่ในกระเป๋าหนังสือ

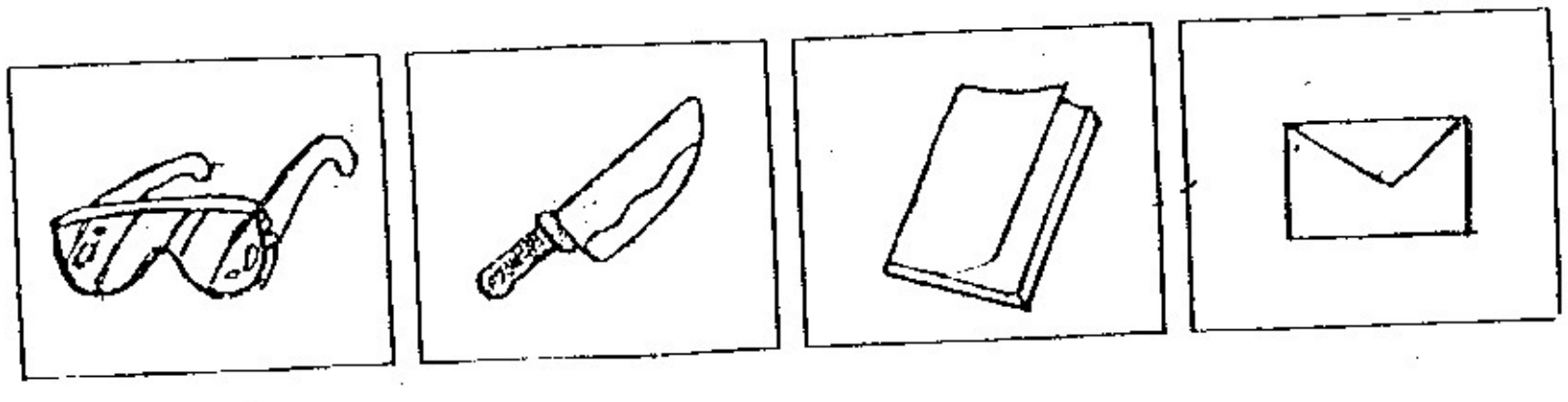

43. สัตว์ชนิดใดให้ น้ำนม

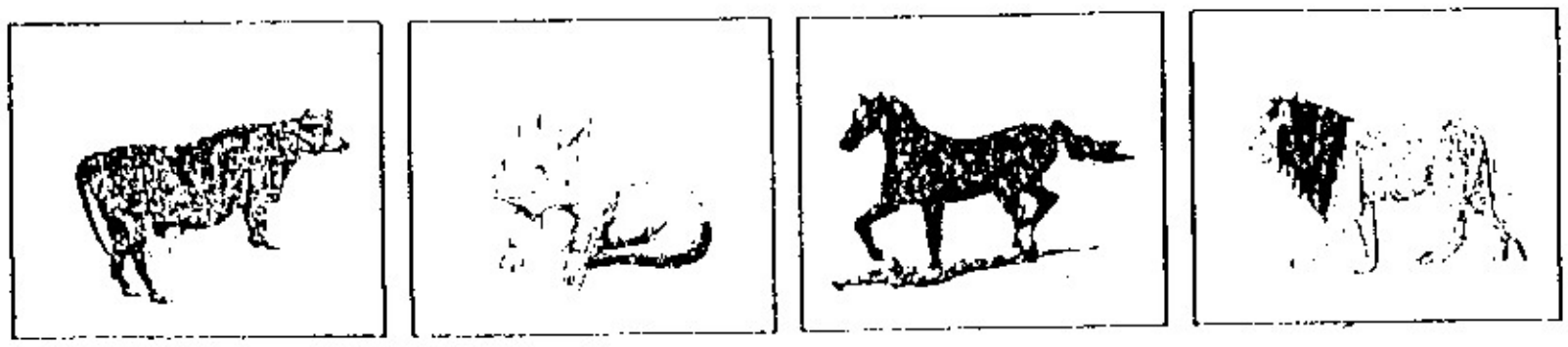

สัตว์ชนิดใดนิยม เลี้ยงไว้ในบ้าน

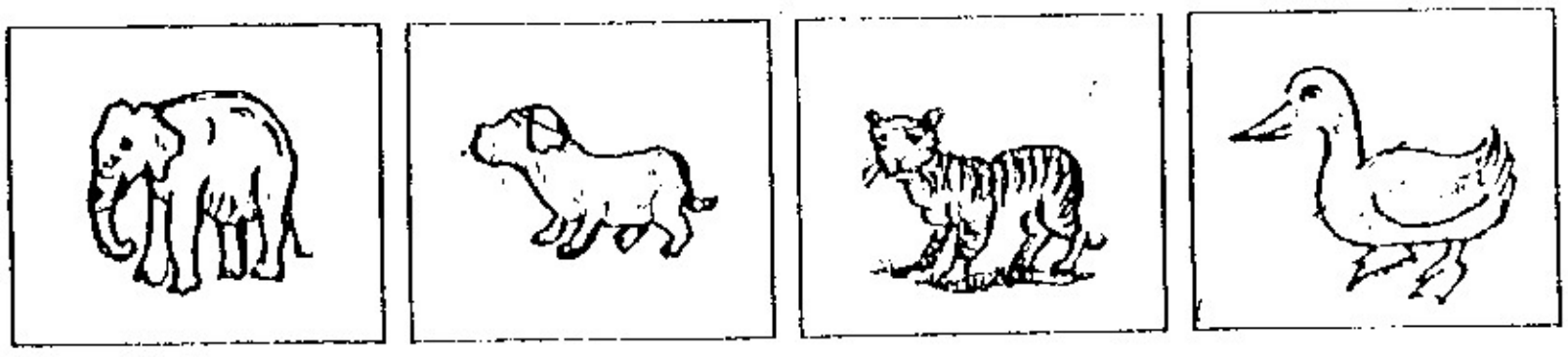

สัตว์ชนิดใดเป็น สัตว์มีพิษ

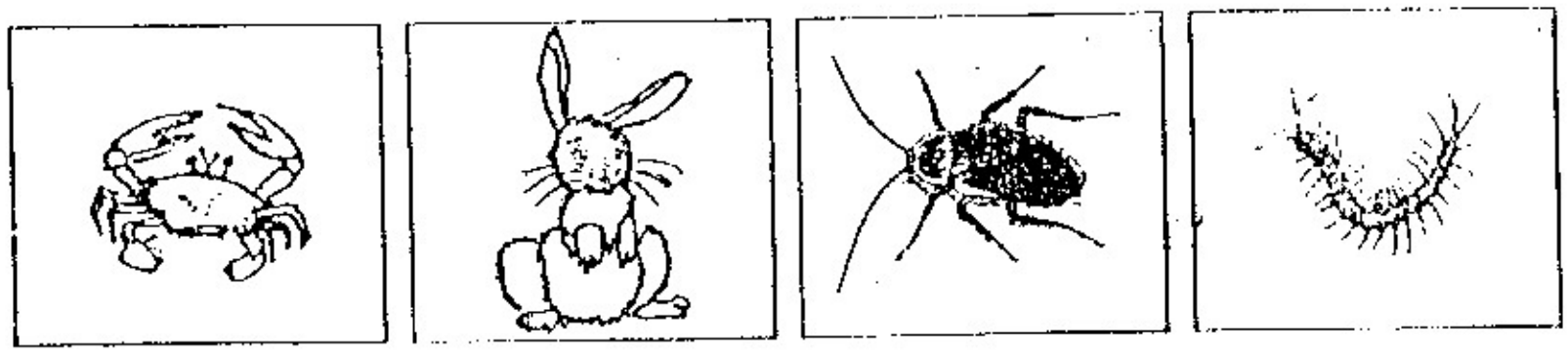

เราใช้สิ่งใด เขียนหนังสือ

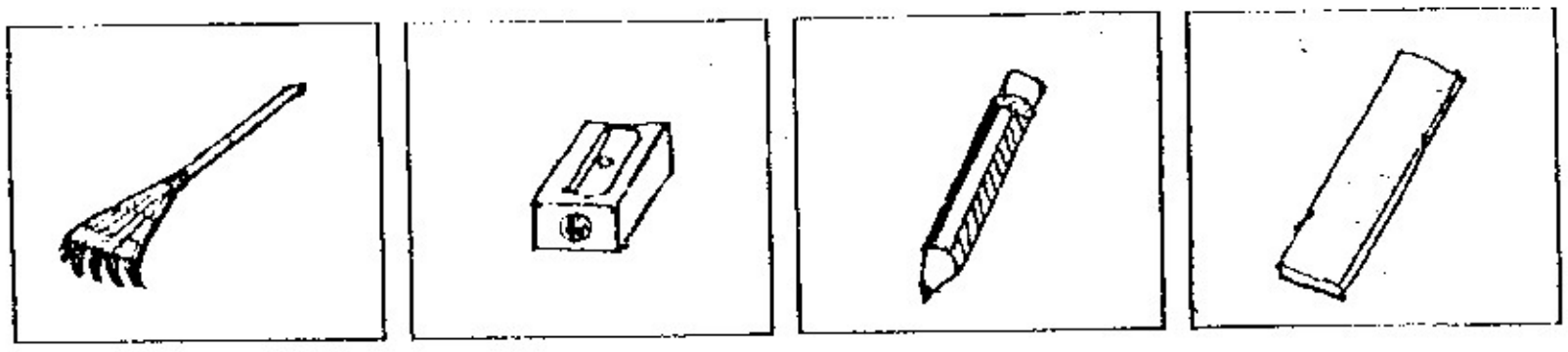

ถ้าจะ เย็บผ้า เราใช้สิ่งใด

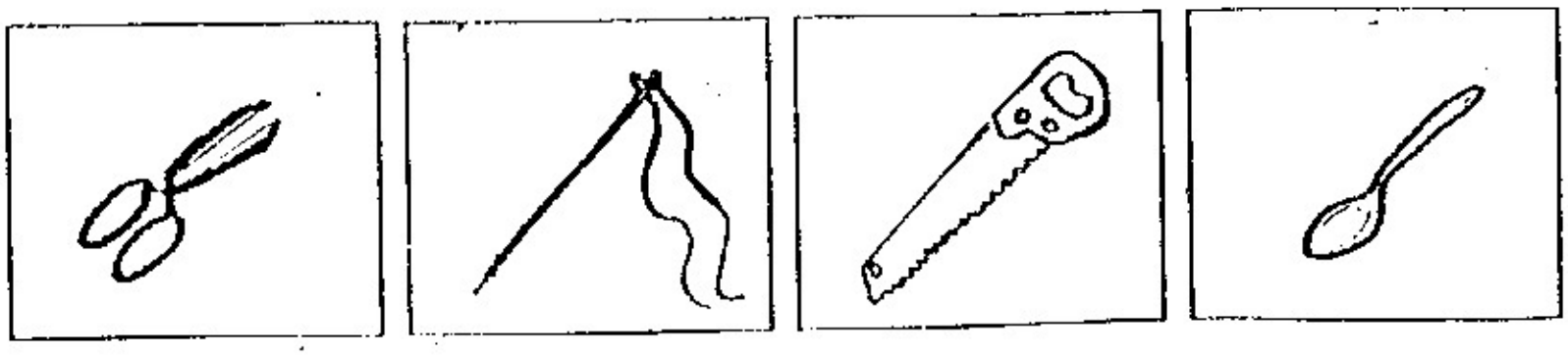

ผลไม้ใดมีรสหวานที่สุด

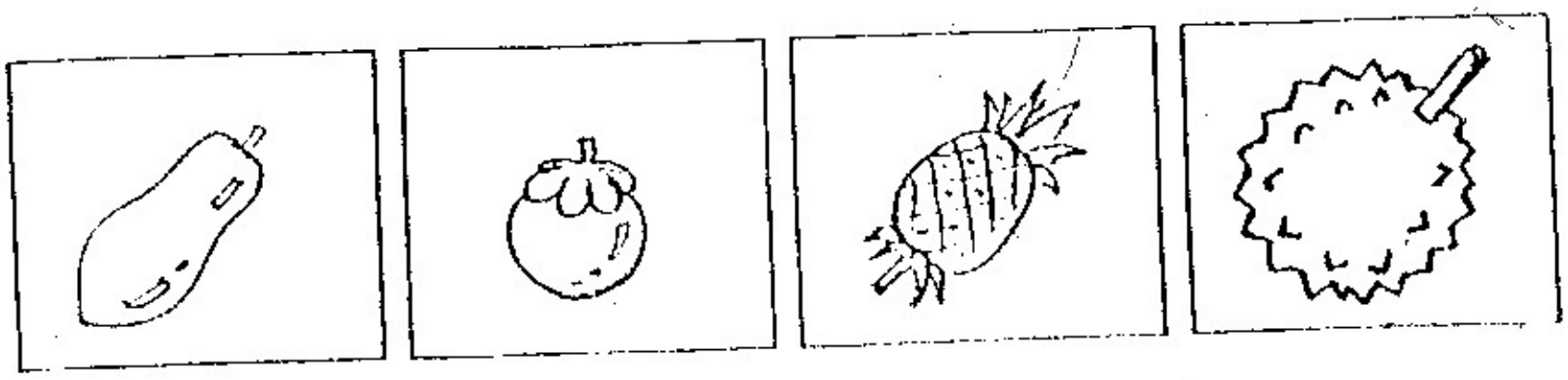

ผลไม้ใด รสเปรี้ยว ที่สุด

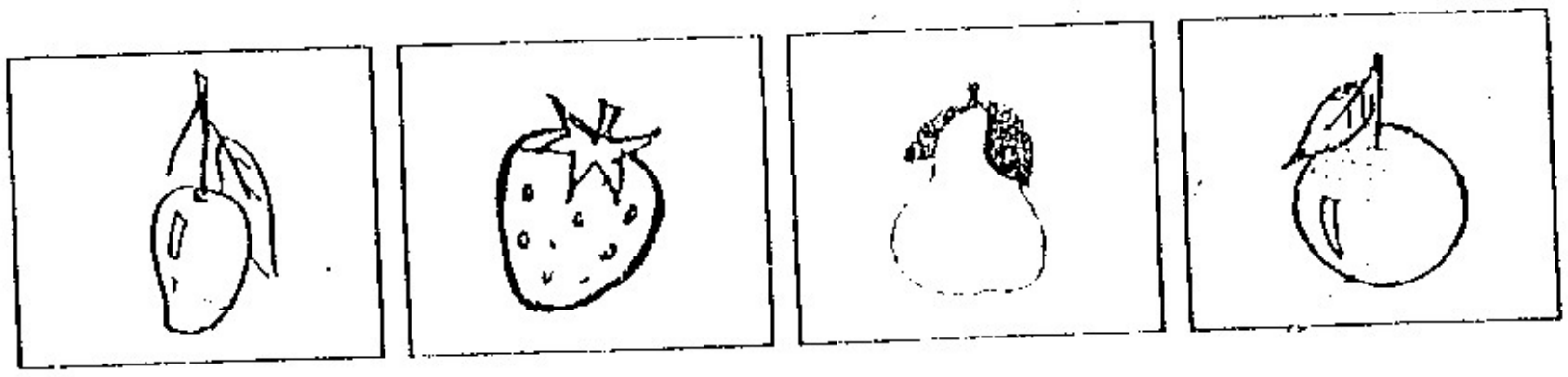

สัตว์ชนิดใดเป็นสัตว์ดุร้าย

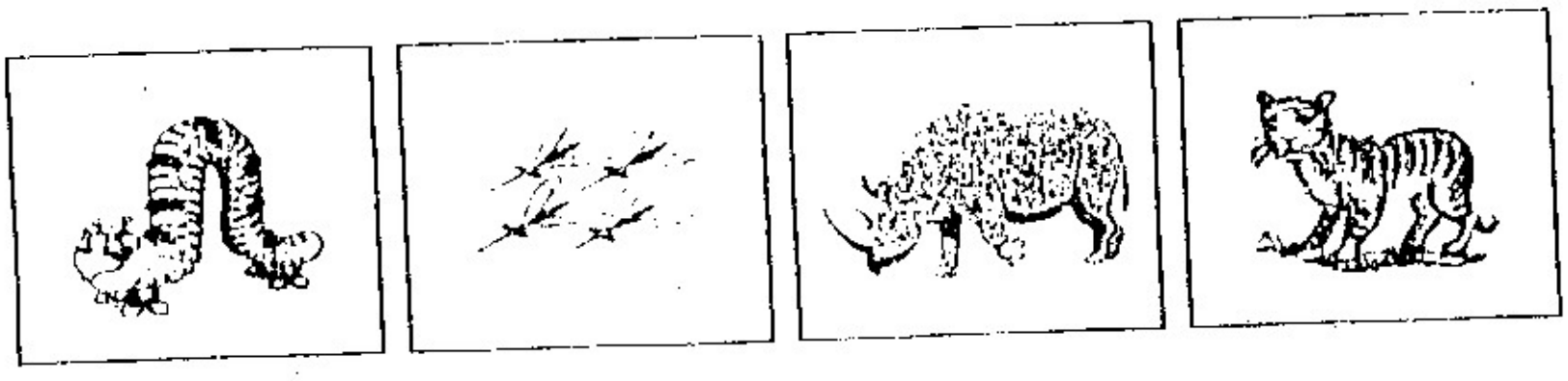

สัตว์ชนิดใดเป็นสัตว์ป่า

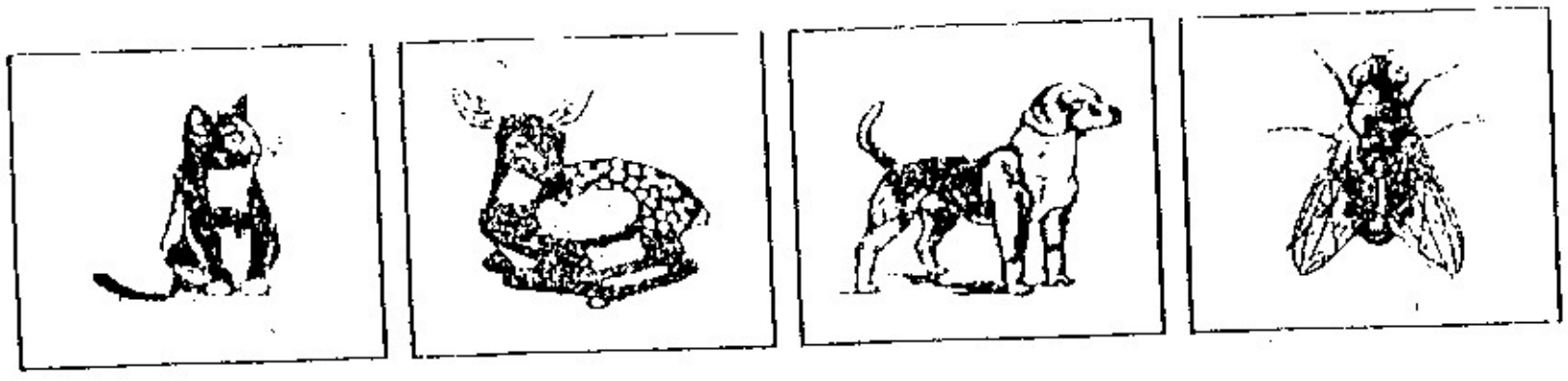

คำใดเป็นคำเรียกชื่อภาพในช่องแรก

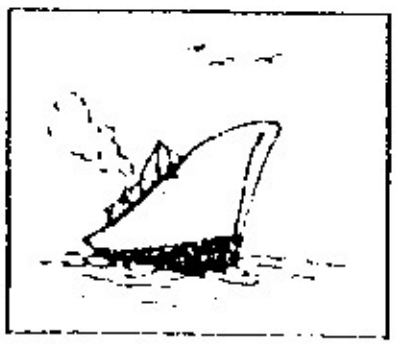

แพ	รถ	ร่ม	เรือ

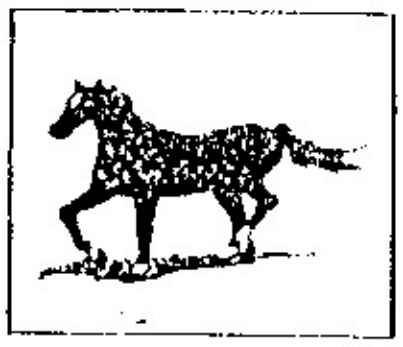

คำใดเป็นคำเรียกชื่อภาพในช่องแรก

ช้าง	ม้า	วัว	ควาย

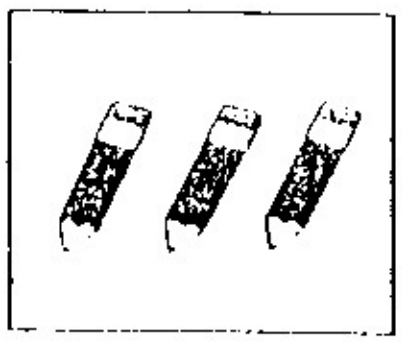

คำใดเป็นตรงกับภาพในช่องแรก

ดินสอ	กล่อง	หนังสือ	ปากกา

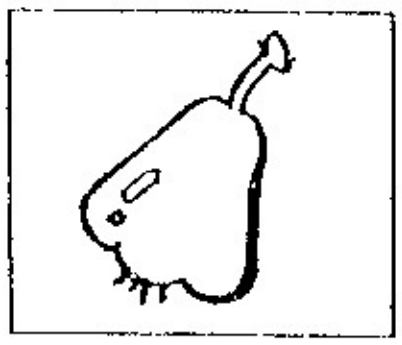

คำใดตรงกับภาพในช่องแรก

มะม่วง	ชมพู่	มะละกอ	มังคุด

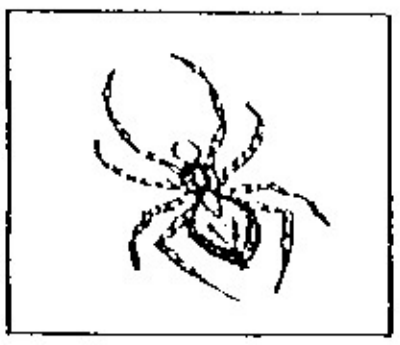

คำใดตรงกับภาพในช่องแรก

แมงป่อง	แมลงสาบ	แมลงวัน	แมงมุม

นำคำใดมาเติมในช่องว่างแล้วได้ความหมายตรงกับภาพ

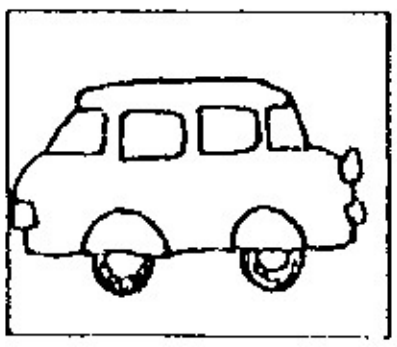	ไฟ	ไถ	ม้า	ยนต์

นำคำใดมาเติมในช่องว่างแล้วได้ความหมายตรงกับภาพ

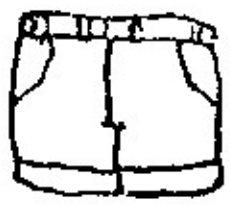 กาง____	แขน	ขา	เกง	ปีก

นำตัวอักษรใดมาเติมในช่องว่างแล้วได้ความหมายตรงกับภาพ

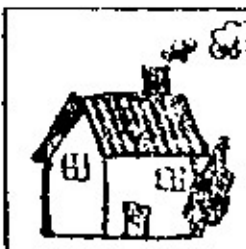 บ้าน	ร	ช	บ	ป

นำตัวอักษรใดมาเติมในช่องว่างแล้วได้ความหมายตรงกับภาพ

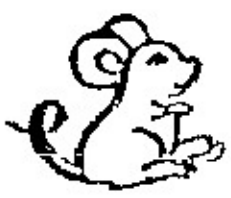 ห_	ม	น	ร	ย

ใช้สระใดในการเขียนคำว่า “ตา”

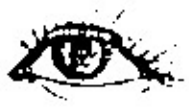 ต_	อา	อิ	อี	อุ

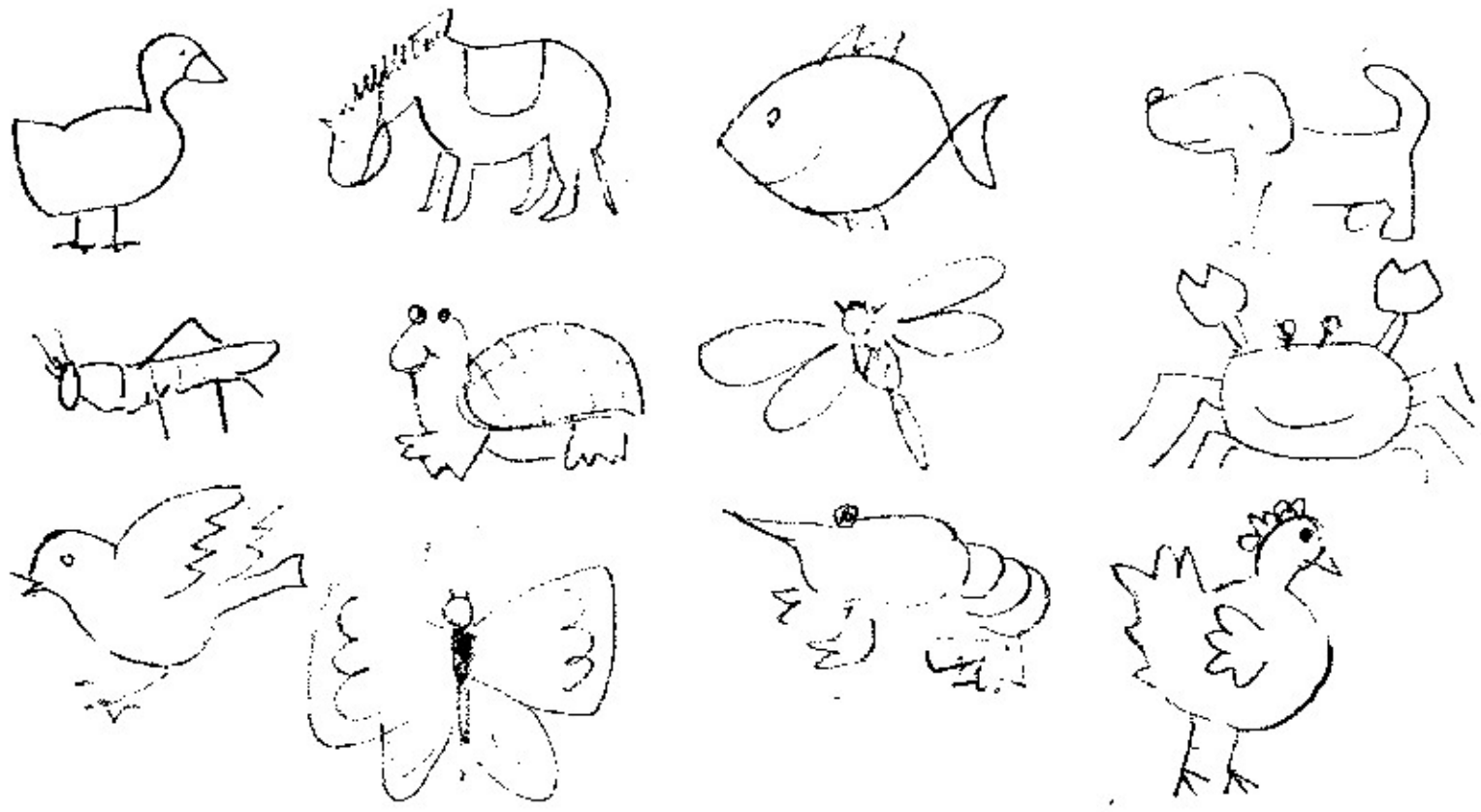

ให้น้องดูภาพสัตว์ แล้วจำแนกออกเป็นประเภทต่างๆ ให้ถูกต้อง

1. สัตว์ที่มี 2 เท้า 1 _____ 2 _____ 3 _____

2. สัตว์ที่มี 4 เท้า 1 _____ 2 _____ 3 _____

3. สัตว์น้ำ 1 _____ 2 _____ 3 _____

4. เองอ 1 _____ 2 _____ 3 _____

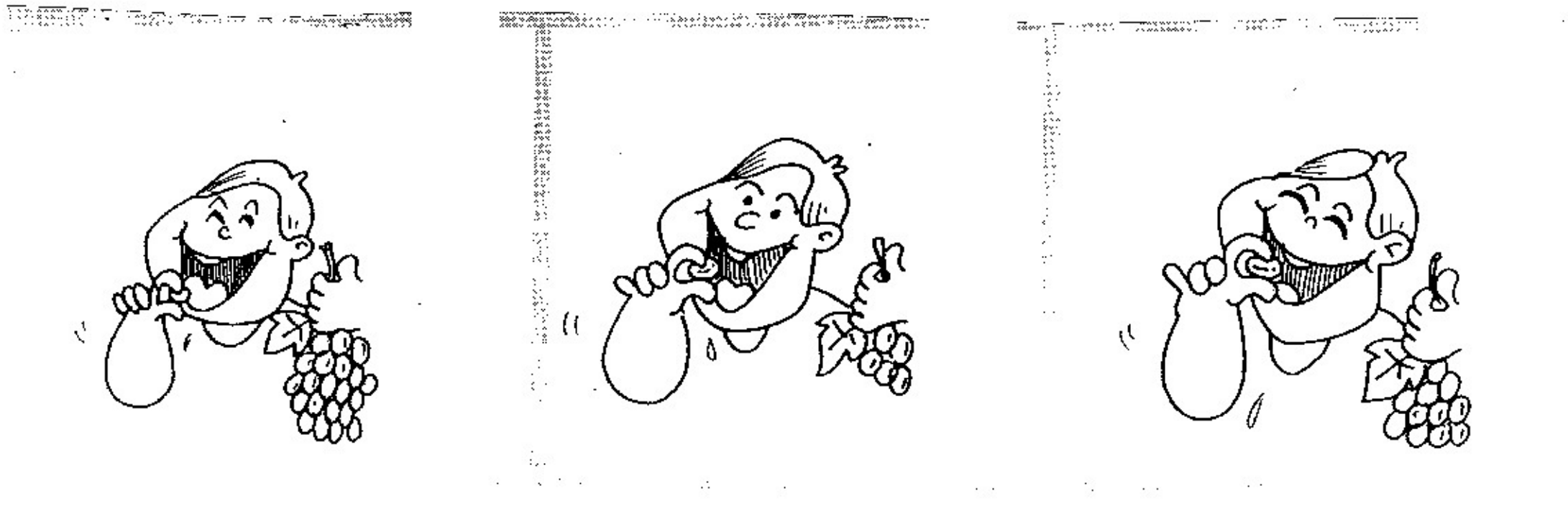

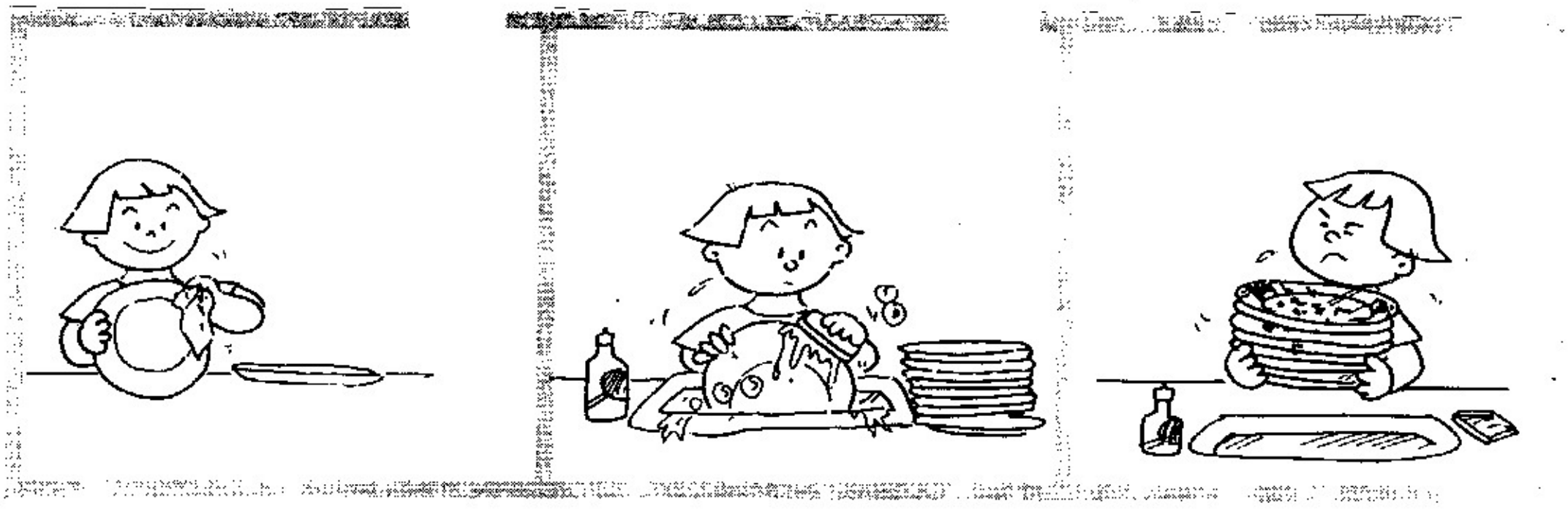

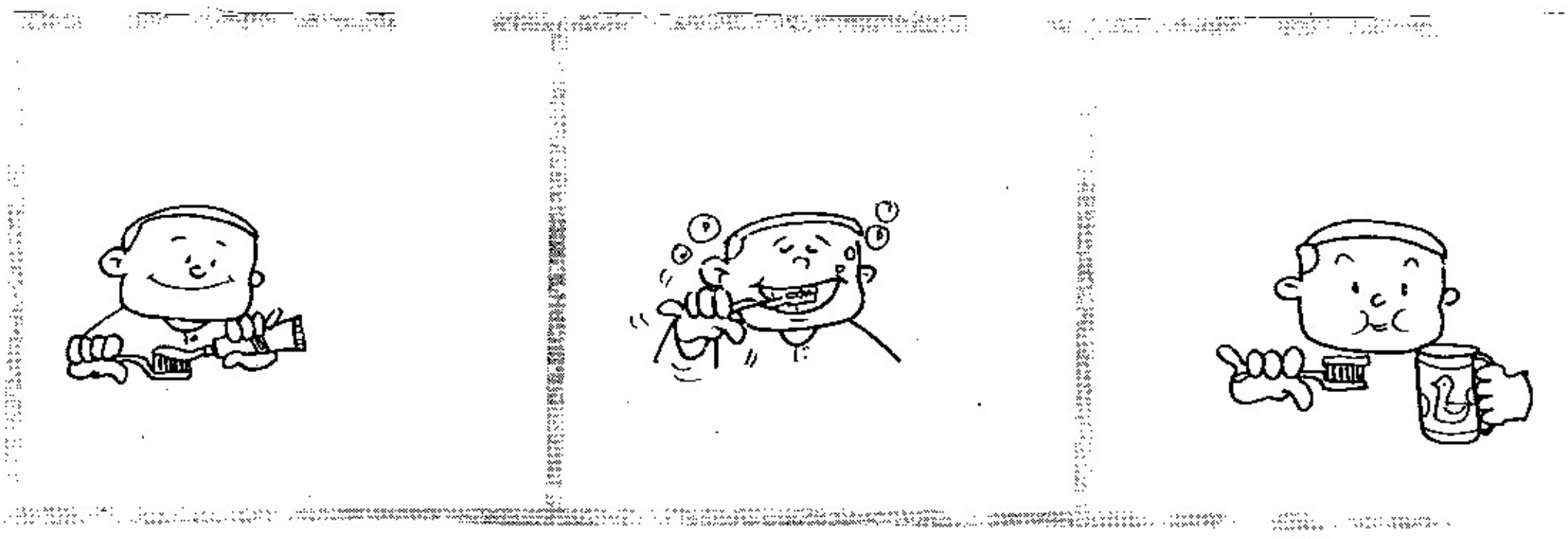

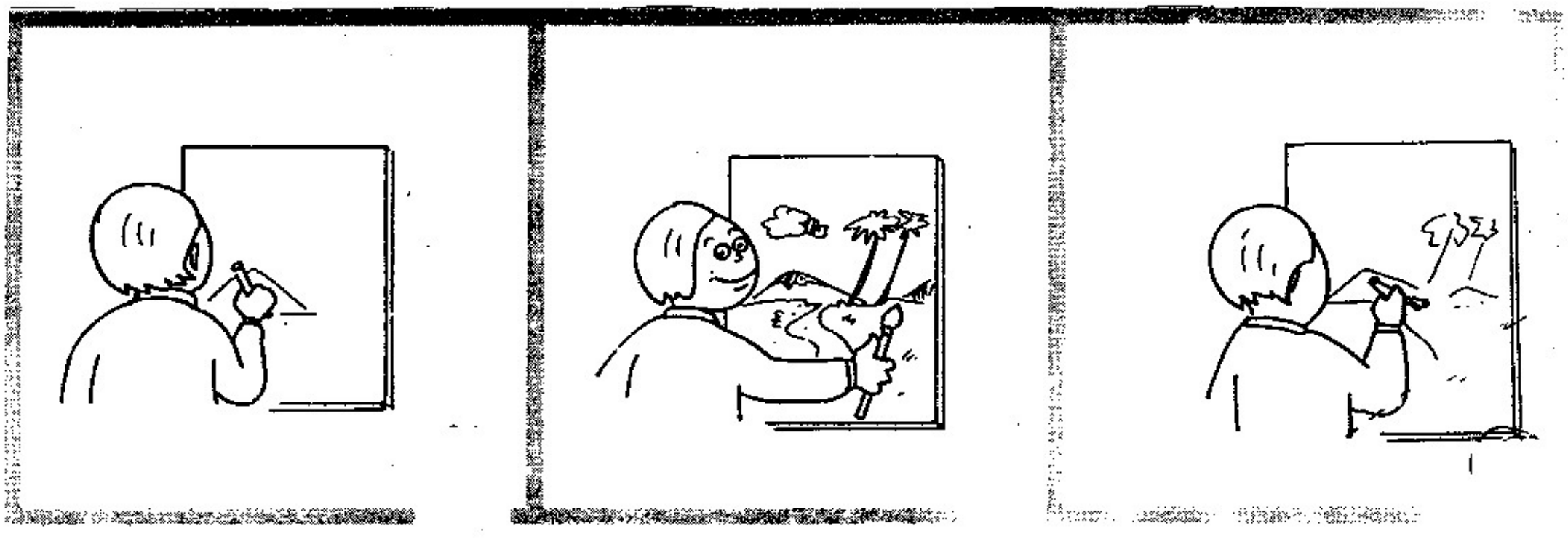

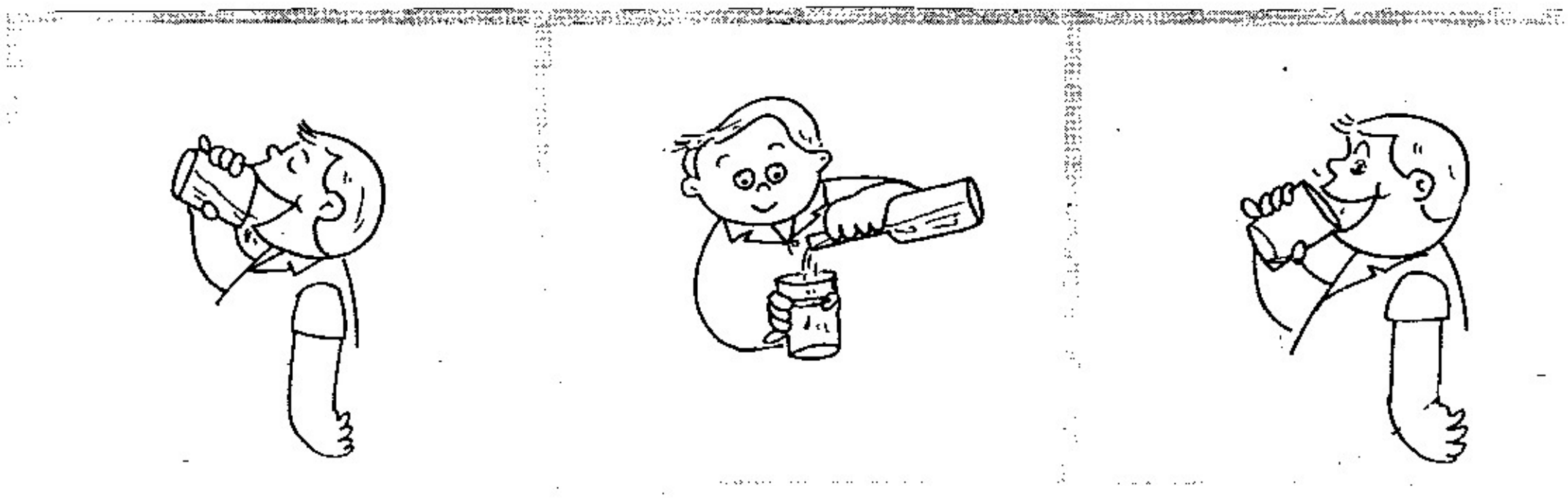

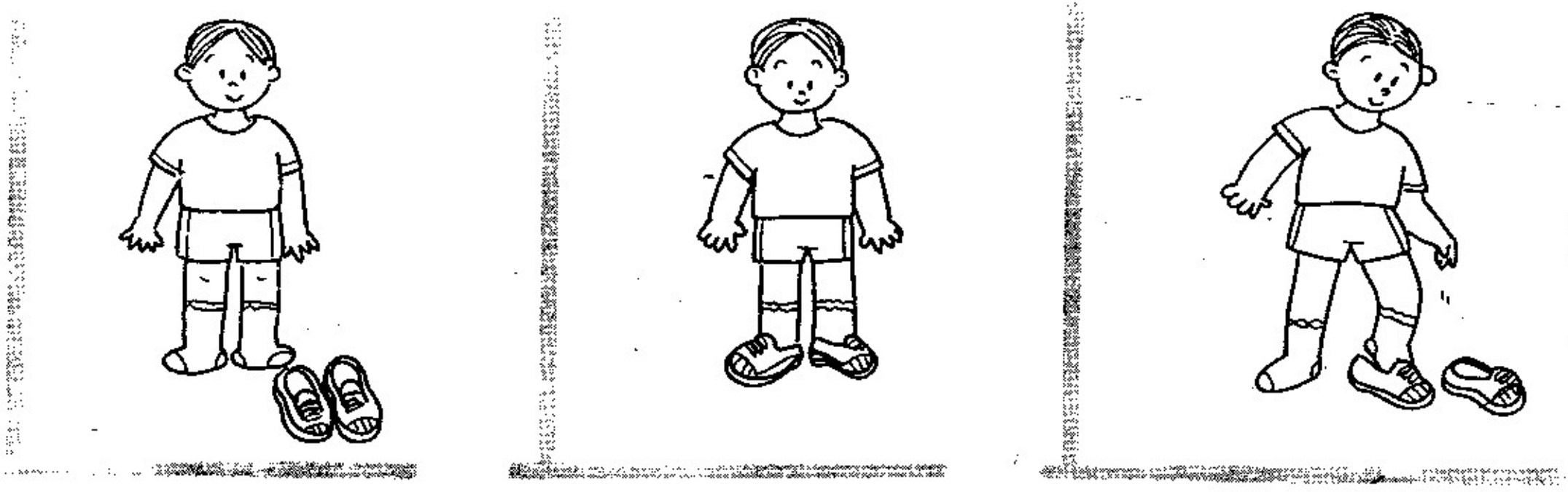

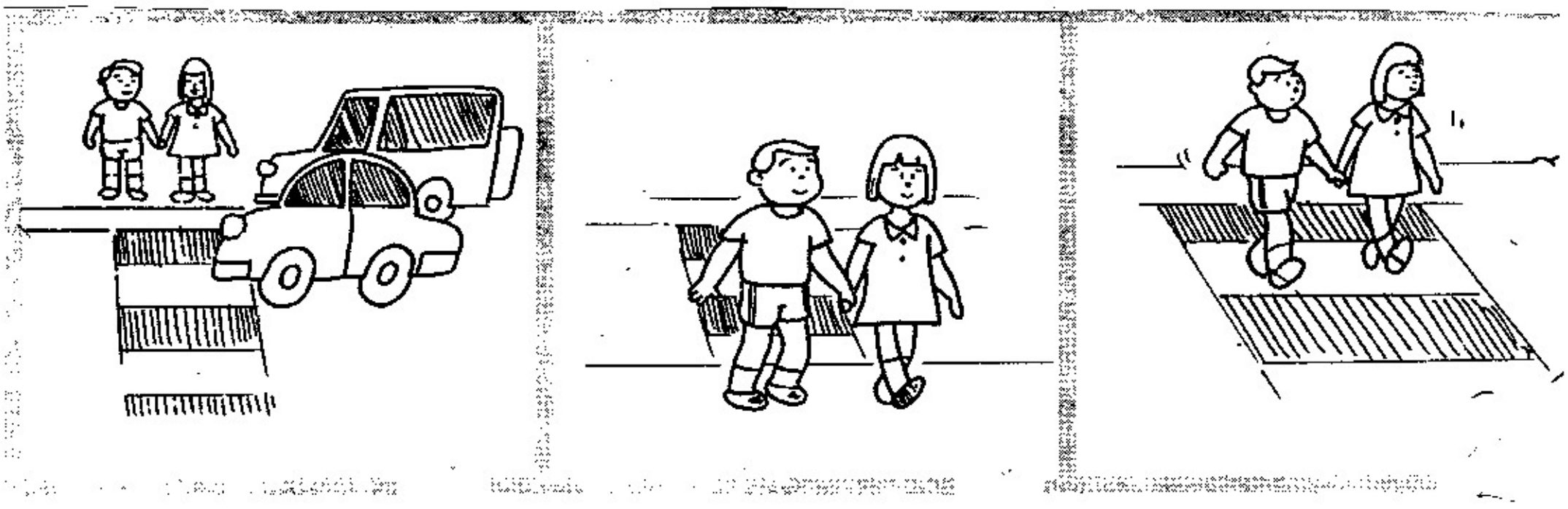

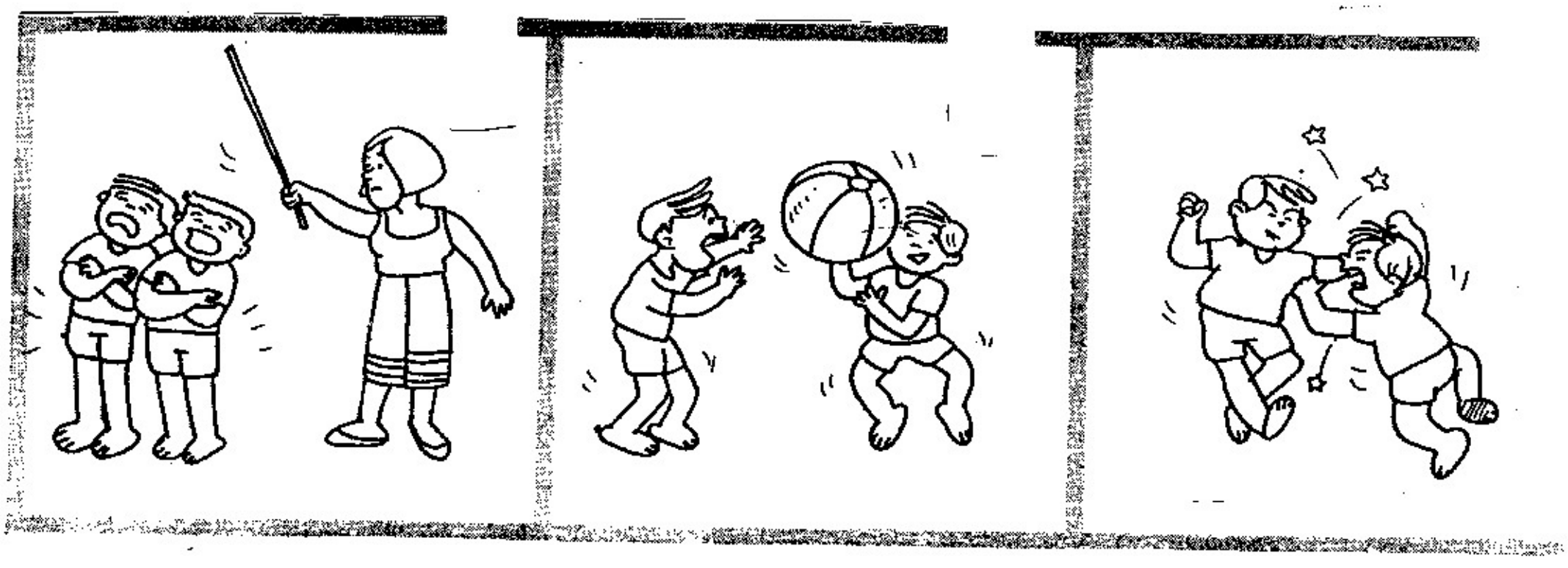

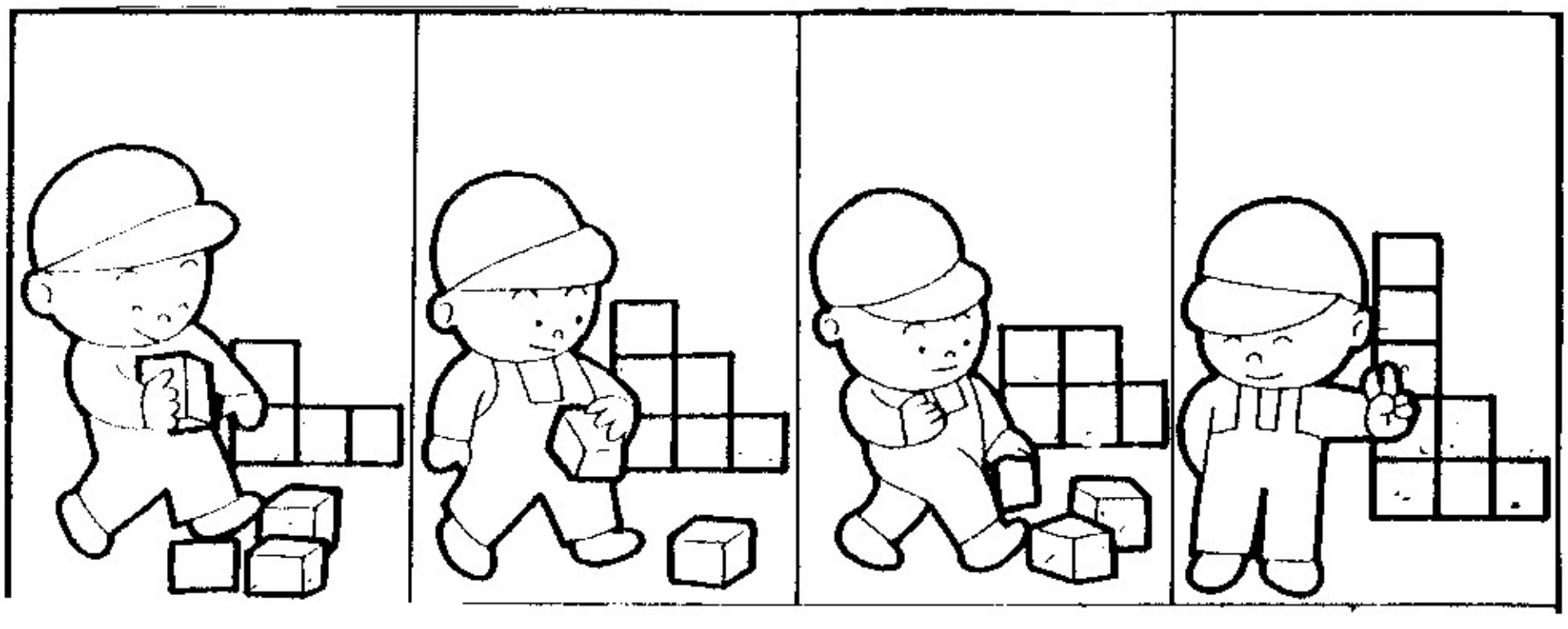

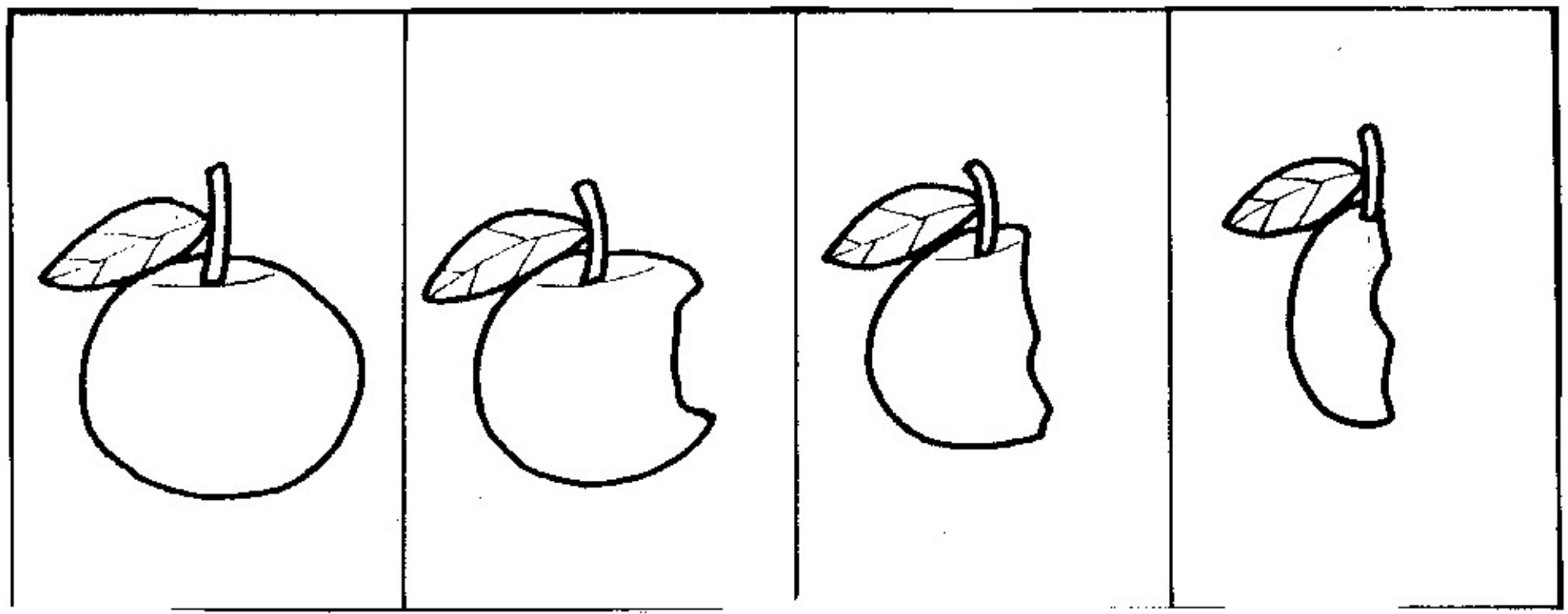

เรียงลำดับเหตุการณ์ 1, 2, 3, 4

รูปภาพ	ชื่อสิ่งของ	จำนวนที่ตวงน้ำได้
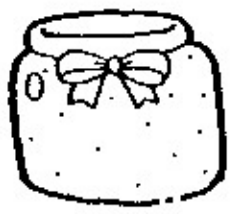	ขวดโหล	2 กระป๋อง
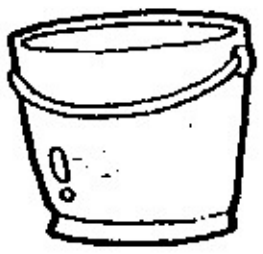	ถัง	4 กระป๋อง
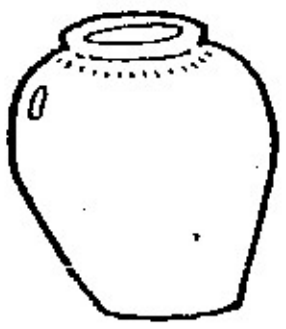	ไห	6 กระป๋อง
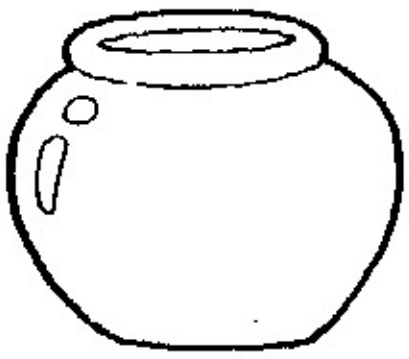	โอ่ง	15 กระป๋อง
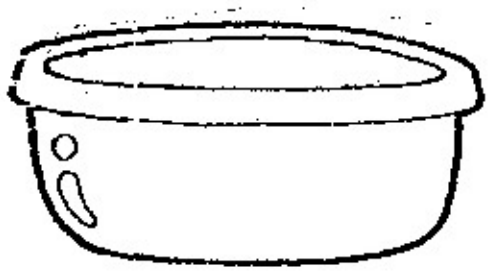	อ่างน้ำ	20 กระป๋อง

2. ให้นักเรียนดูรูปในตารางแล้วตอบคำถามต่อไปนี้โดยเขียน ◯ ล้อมรอบอักษรหน้าคำตอบที่ถูกที่สุด

1. ถัง จุน้ำได้กี่กระป๋อง
   ก. 2 กระป๋อง
   ข. 4 กระป๋อง
   ค. 6 กระป๋อง

2. ไห จุน้ำได้กี่กระป๋อง
   ก. 2 กระป๋อง
   ข. 4 กระป๋อง
   ค. 6 กระป๋อง

3. โอ่ง จุน้ำได้ กี่กระป๋อง

ก. 12 กระป๋อง

ข. 15 กระป๋อง

ค. 20 กระป๋อง

4. ไห จุน้ำมากกว่าขวดโหลเท่าไร

ก. 1 กระป๋อง

ข. 2 กระป๋อง

ค. 4. กระป๋อง

5. ภาชนะอะไรที่จุน้ำได้มากที่สุด

ก. ไห

ข. โอ่ง

ค. อ่างน้ำ

6. ภาชนะอะไรจุน้ำได้น้อยที่สุด

ก. ขวดโหล

ข. ไห

ค. ถัง

7. ถังกับไห รวมกันจุน้ำได้กี่กระป๋อง

ก. 4 กระป๋อง

ข. 6 กระป๋อง

ค. 10 กระป๋อง

8. โอ่ง จุน้ำมากกว่าไหกี่กระป๋อง

ก. 4 กระป๋อง

ข. 6 กระป๋อง

ค. 9 กระป๋อง

9. น้ำ 20 กระป๋องจะใส่ภาชนะอะไรได้พอดี

ก. โอ่ง

ข. อ่างน้ำ

ค. ไห

10. หน่วยการตวงที่ใช้ตวงน้ำคือ

ก. กระป๋อง

ข. ปีบ

ค. ถ้วย

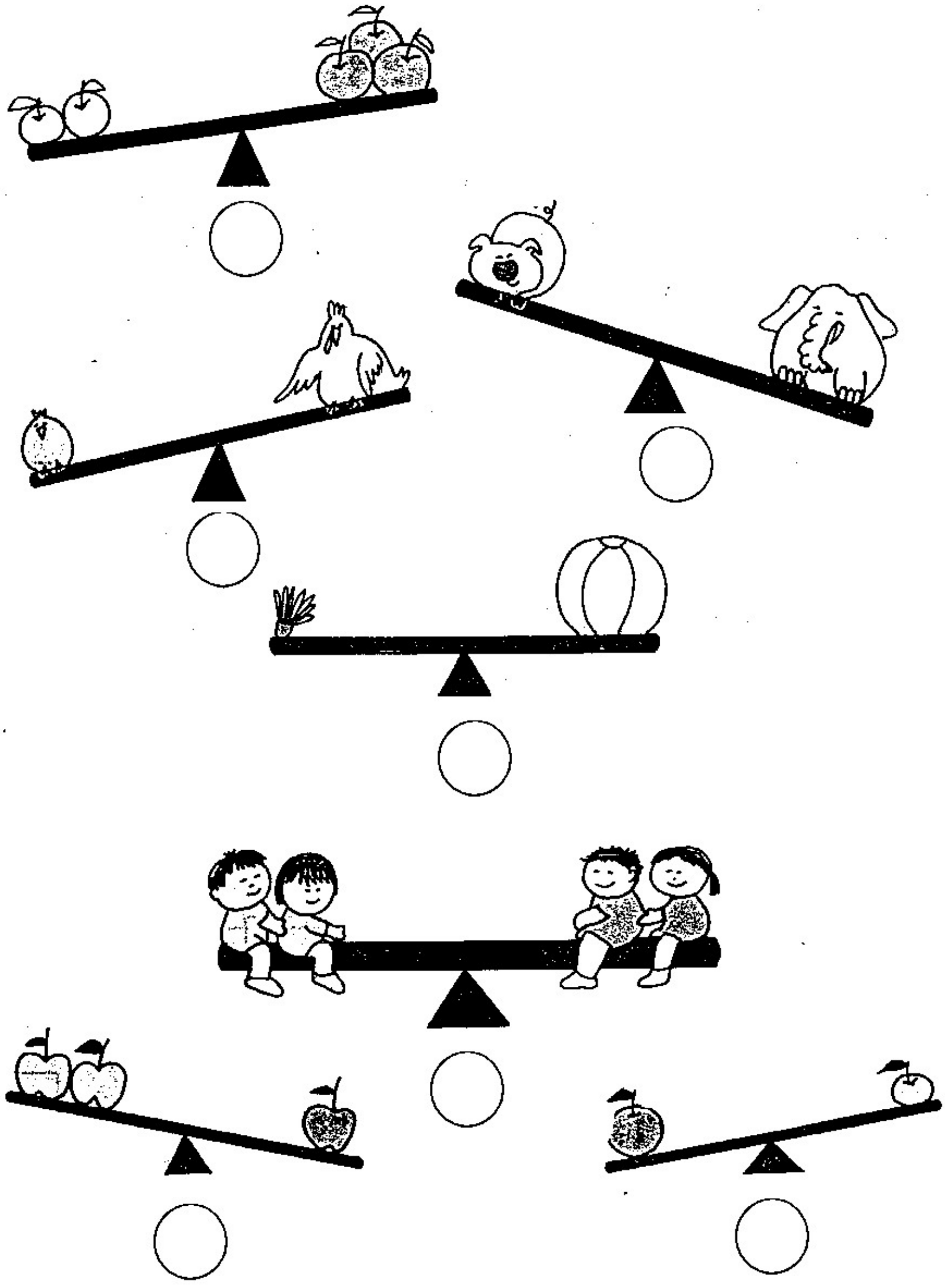

เขียน ✓ ในวงกลมใต้ภาพที่ถูก
เขียน ✕ ในวงกลมใต้ภาพที่ผิด