จงวาดเติมภาพให้สมบูรณ์ครบถ้วน

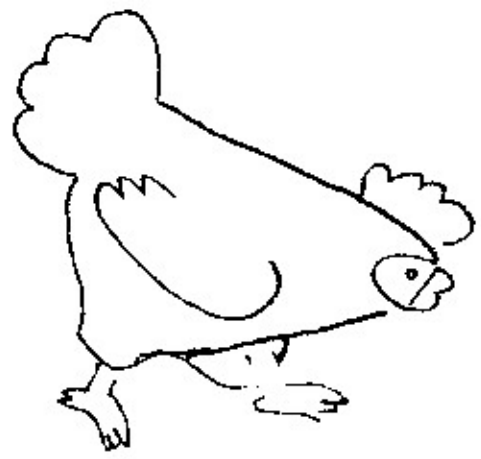

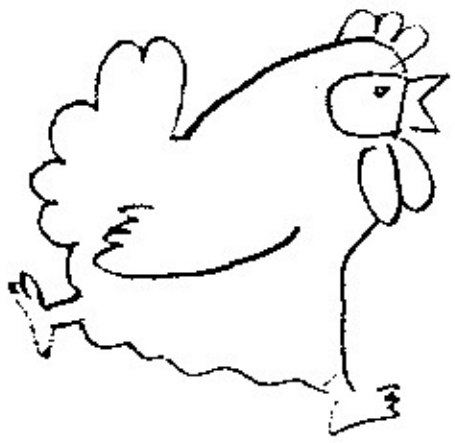

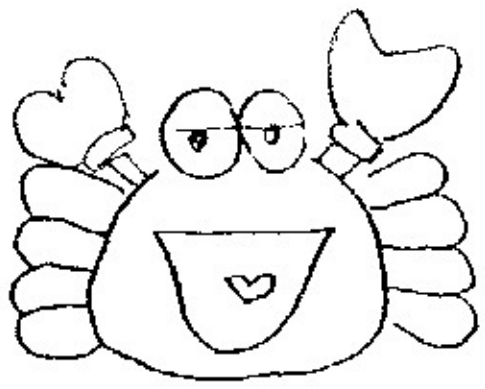

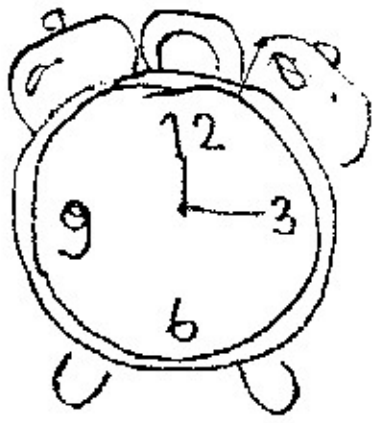

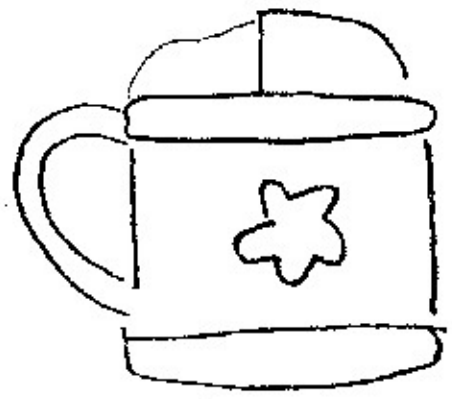

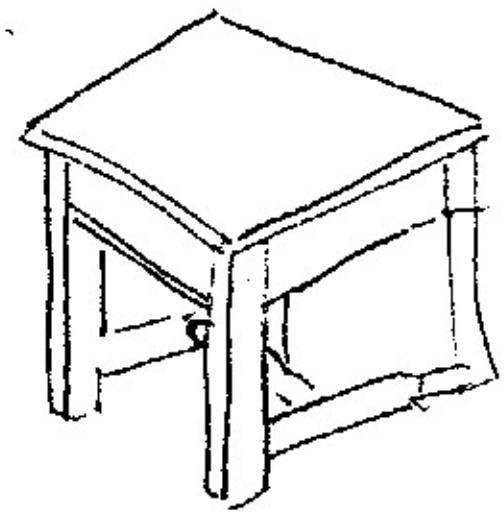

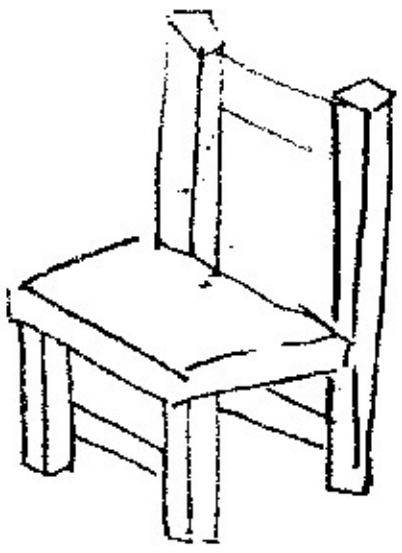

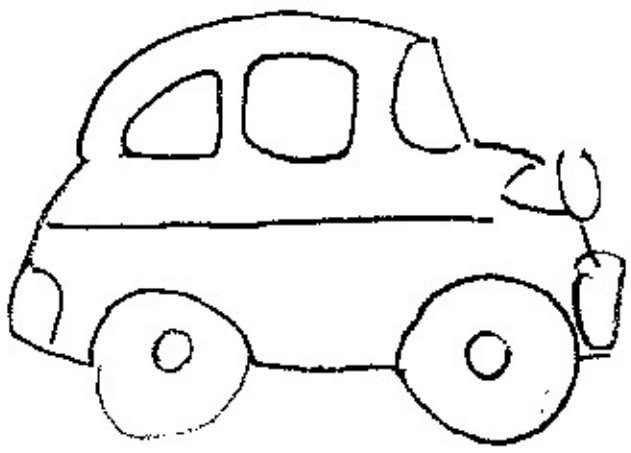

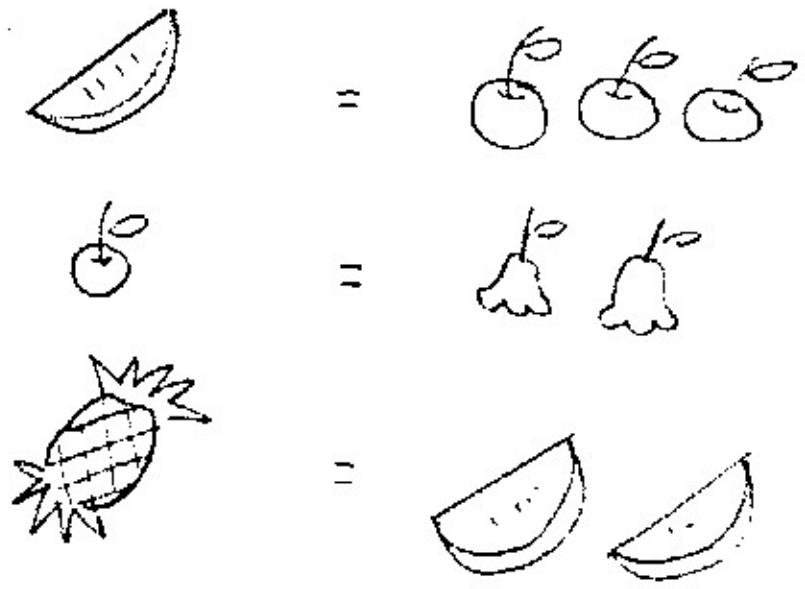

กากบาท (x) หับภาพที่ถูกต้อง

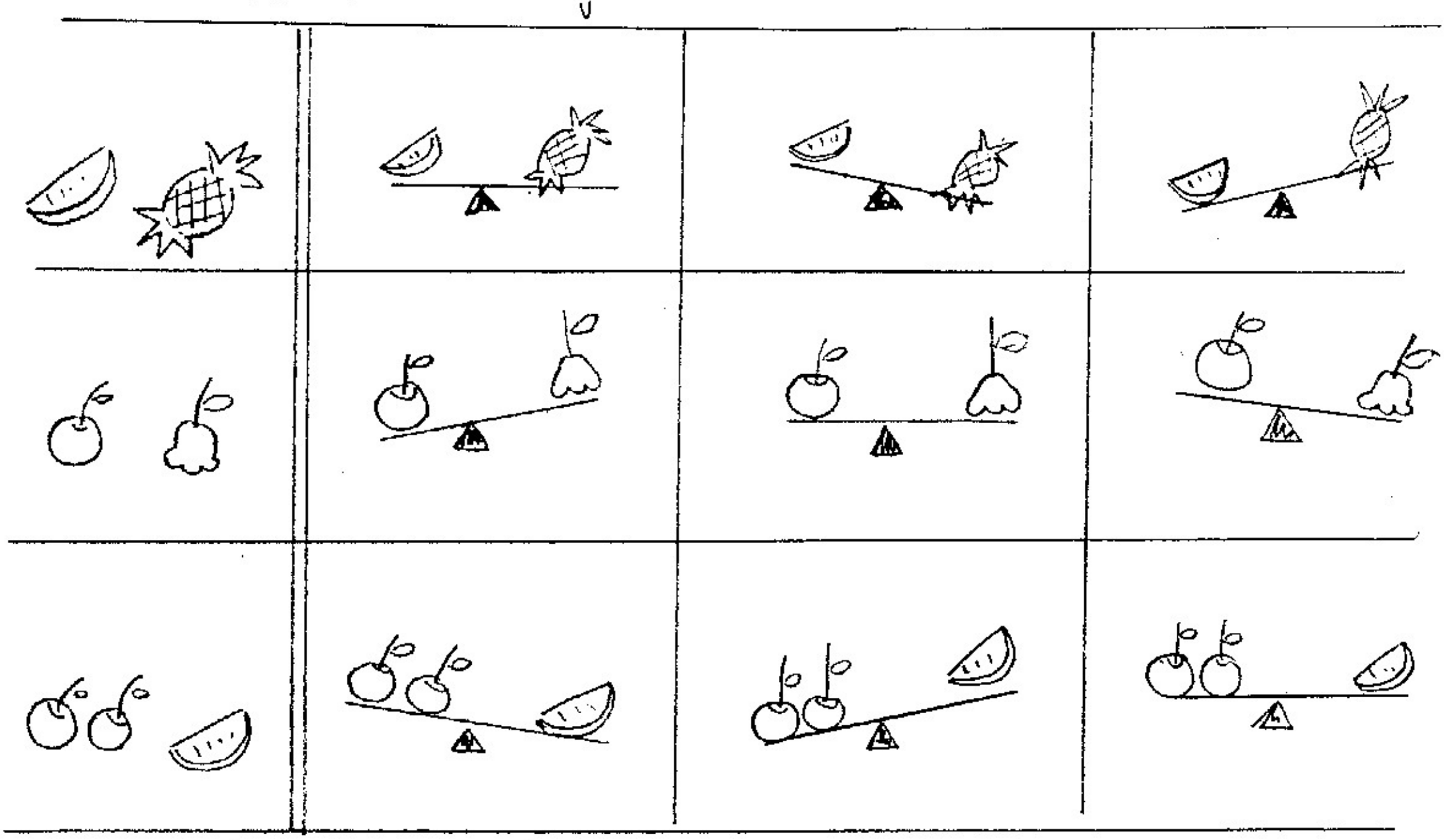

เติมภาพให้ตาชั่งสมดุลย์

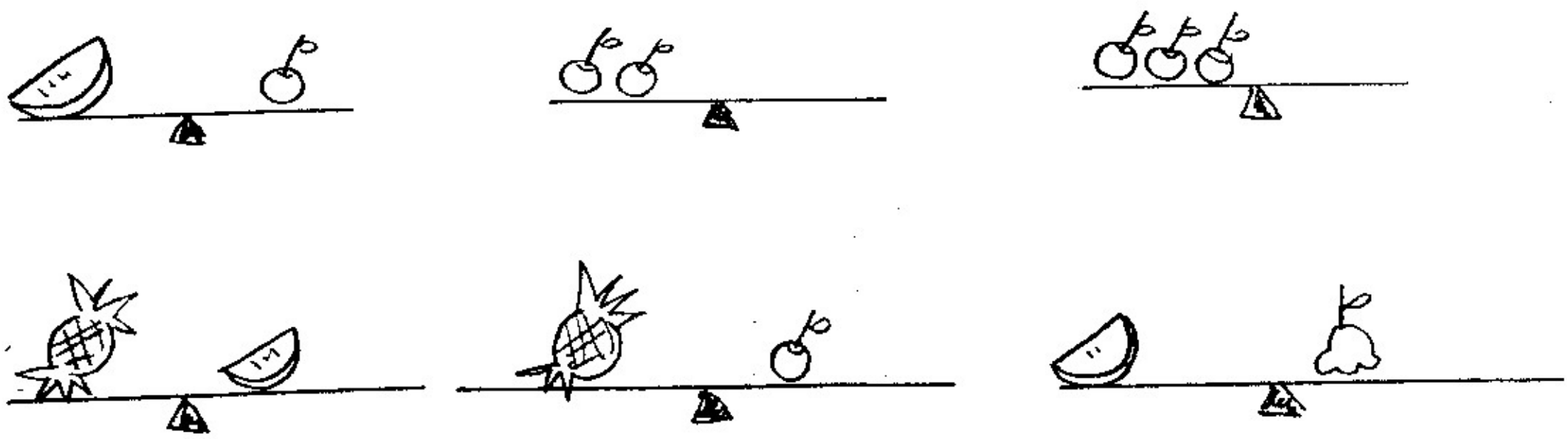

<u>การแบ่งจำนวนครึ่ง</u>

1.

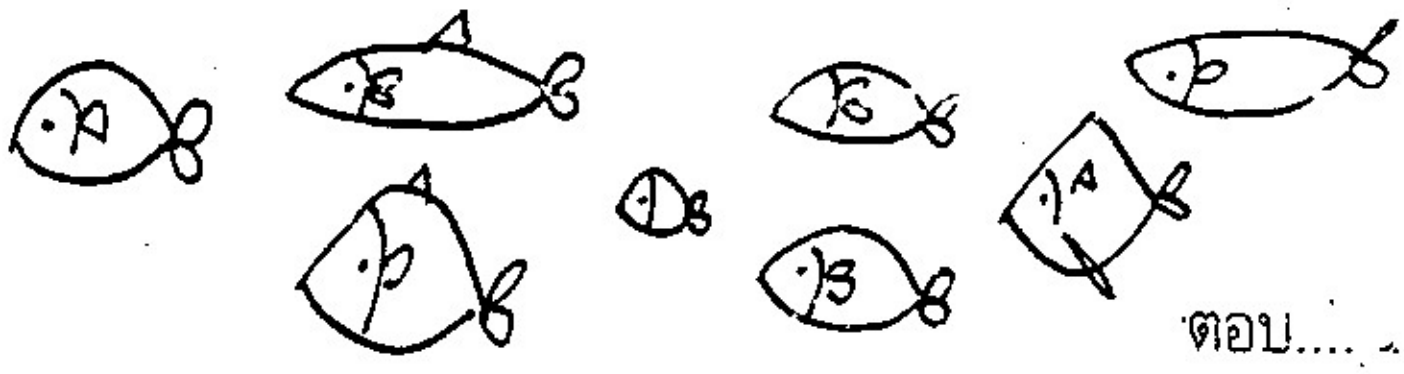

ในบ่อมีปลาอยู่ 8 ตัว ชาลีจับไปครึ่งหนึ่ง จะเหลือกี่ตัว

ตอบ.... .....

2.

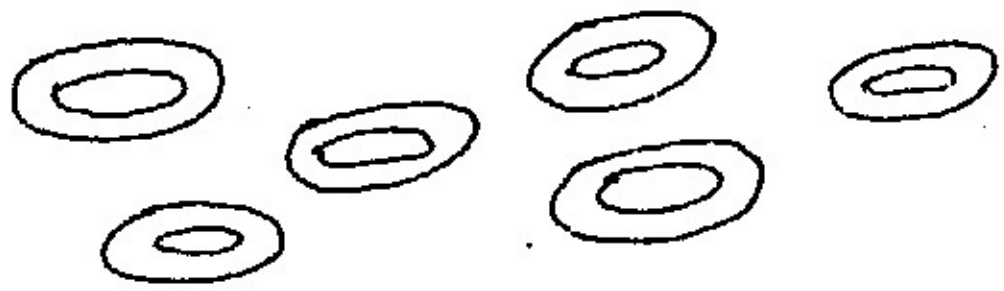

จาน 6 ใบ แตกเสียครึ่งหนึ่ง จะเหลือกี่ใบ

ตอบ.... .....

3.

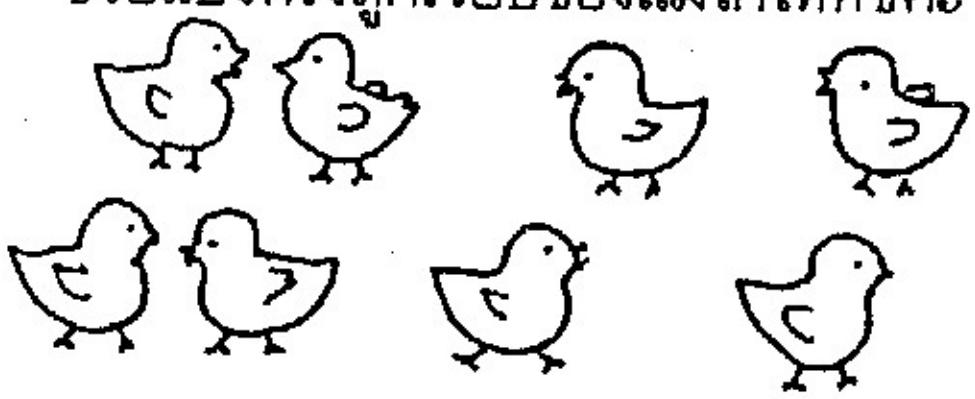

ช่วยแบ่งครึ่งลูกเจี๊ยบของแม่ไก่ให้ทีซีคะ นับว่าครึ่งหนึ่งมีกี่ตัว

ตอบ.... .....

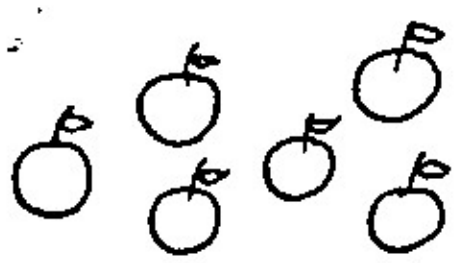

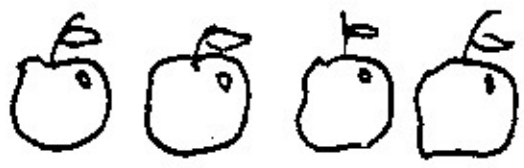

4 ช่วยแบ่งครึ่งแอปเปิ้ล และ ส้ม ว่าครึ่งหนึ่งของส้มและแอปเปิ้ลมีเท่าไหร่

ตอบ ส้ม..... แอปเปิ้ล.....

5. ผลไม้ชนิดใดเมื่อแบ่งครึ่งแล้วมีจำนวนมากกว่า

ตอบ..... .....

<u>เลขฝึกสมอง</u>

1.

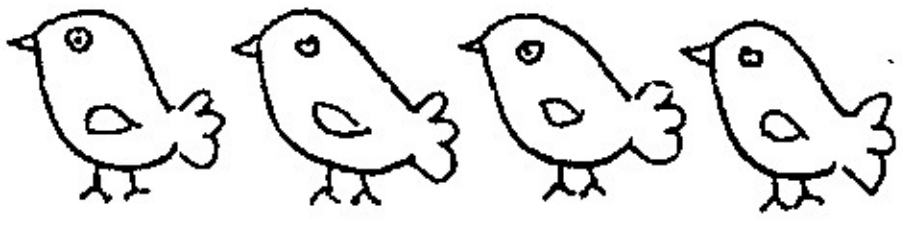

นกเกาะกิ่งไม้อยู่ 4 ตัว นับขารวมกันได้กี่ขา

ตอบ.....

2.

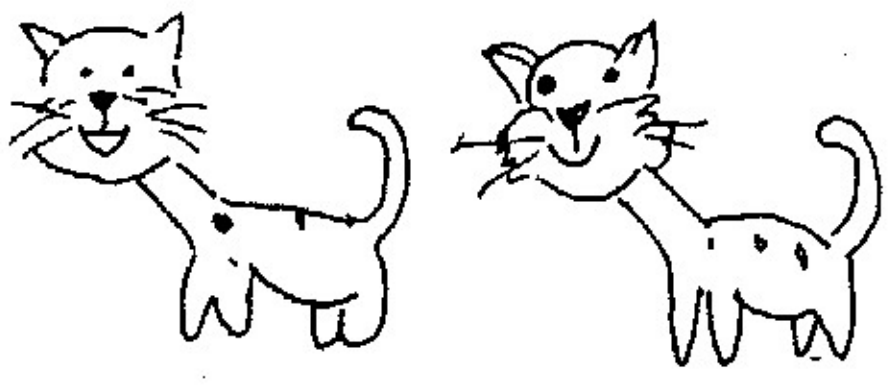

แมว 2 ตัว มีขากี่ขา

ตอบ.....

3.

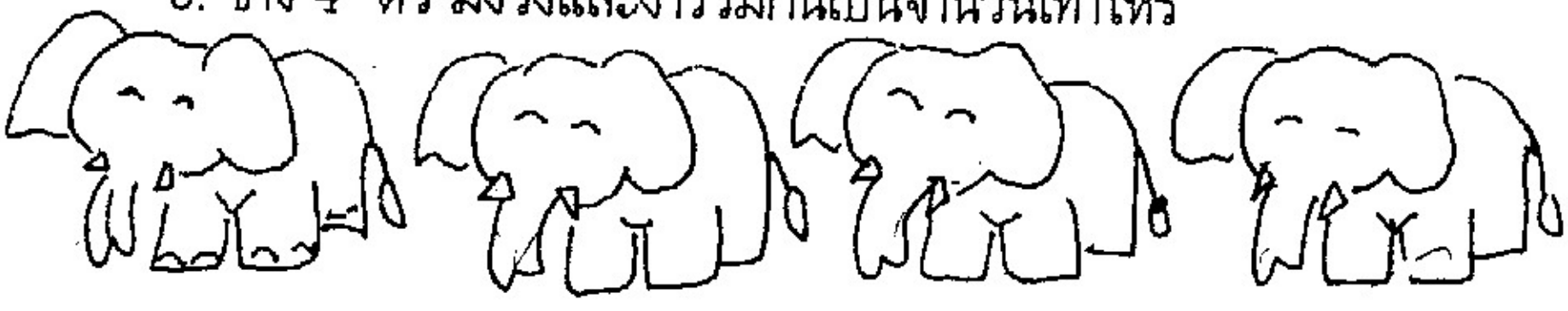

ช้าง 4 ตัว มีงวงและงารวมกันเป็นจำนวนเท่าไหร่

ตอบ.....

4.

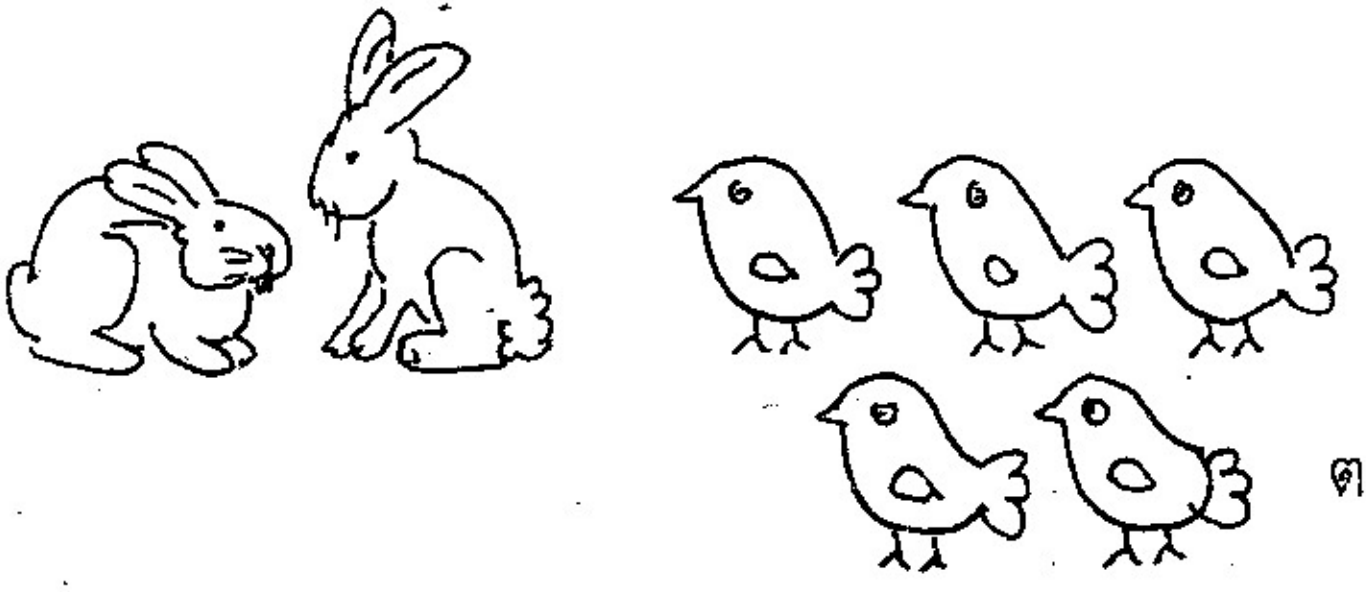

กระต่าย 2 ตัว กับนก 5 ตัว รวมกันมีขากี่ขา

ตอบ.....

จงตอบคำถามต่อไปนี้

1	สุนัข 5 ตัวมีกี่ขา
2	เป็ด 8 ตัวมีกี่ขา
3	โต๊ะ 3 ตัวมีกี่ขา
4	เก้าอี้ 6 ตัวมีกี่ขา
5	ผลลัพท์ของเลข 18 – 13 เป็นเลขคู่หรือเลขคี่
6	ผลลัพท์ของเลข 24 + 6 เป็นเลขคู่หรือเลขคี่
7	รูปสามเหลี่ยมมีมุมทั้งหมดกี่มุม
8	รูปสี่เหลี่ยมจตุรัสมีด้านเท่ากันกี่ด้าน
9	รูปสี่เหลี่ยมมีทั้งหมดกี่มุม
10	101 อ่านว่าอย่างไร
11	905 อ่านว่าอย่างไร
12	ห้าร้อยสามสิบเอ็ด เขียนเป็นตัวเลขว่า
13	หนังสือ 1 เล่มมีกี่มุม
14	เงิน 5 บาท แลกเหรียญห้าสิบสตางค์ได้กี่อัน
15	แมว 7 ตัว ปลา 10 ตัว รวมกันมีกี่ขา

หาความสัมพันธ์ของปริมาณน้ำที่กำหนดในภาพแรก โดย ✓

1 ภาพใดแสดงการรินน้ำจากแก้วลงในอ่างอย่างถูกวิธี

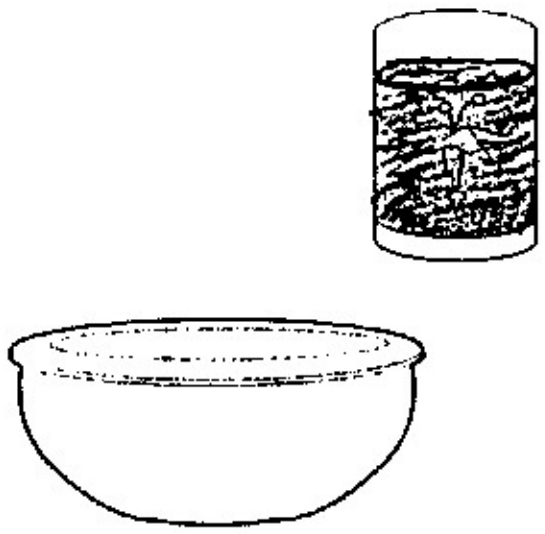

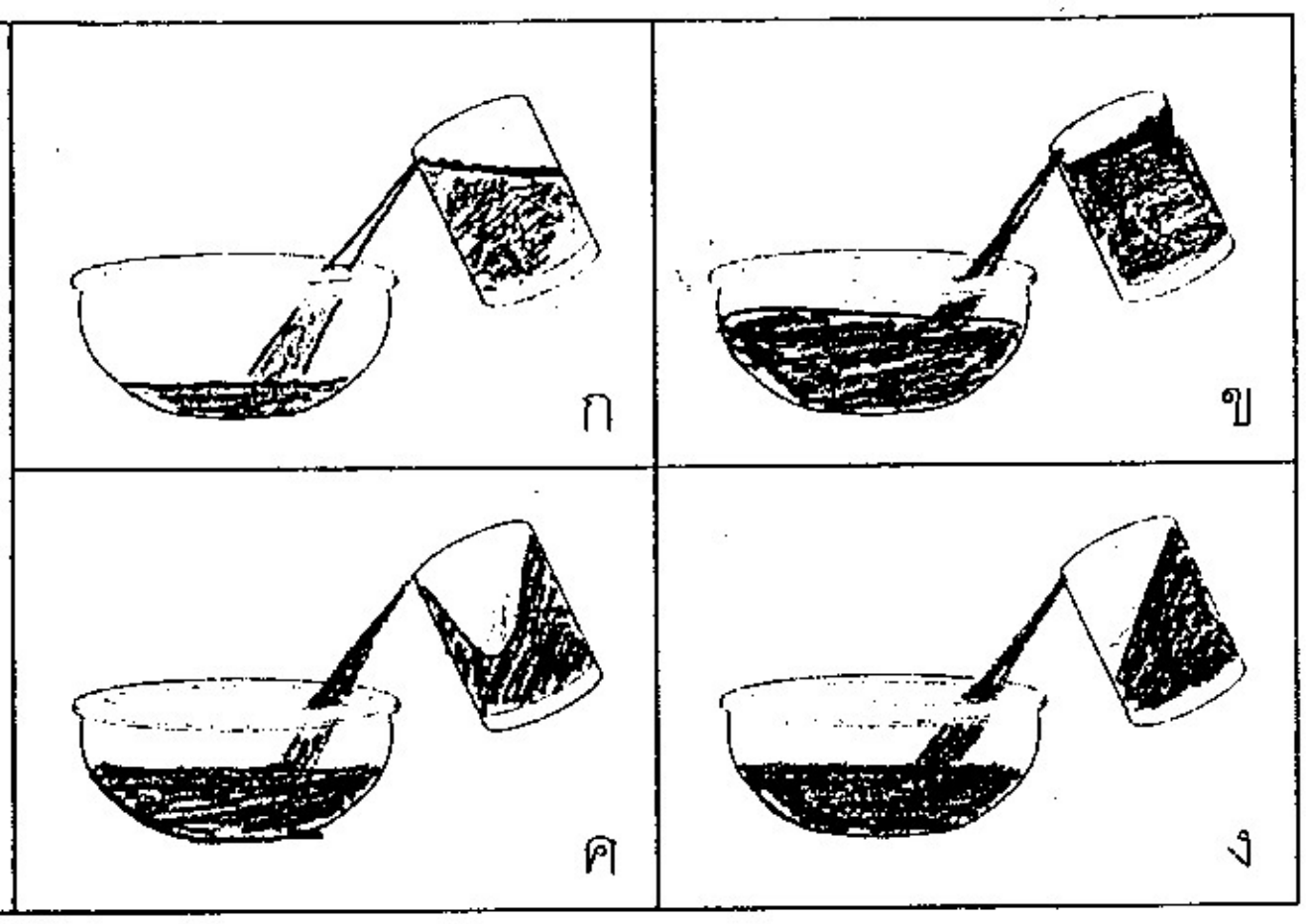

2 น้ำในแก้ว ข้อใดเท่ากับภาพแรก

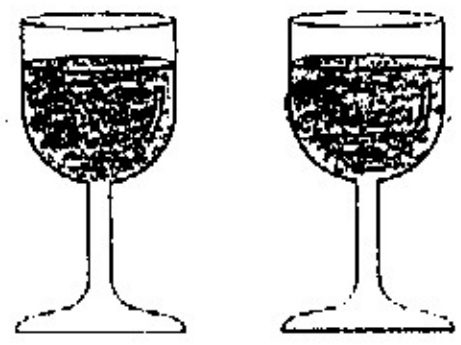

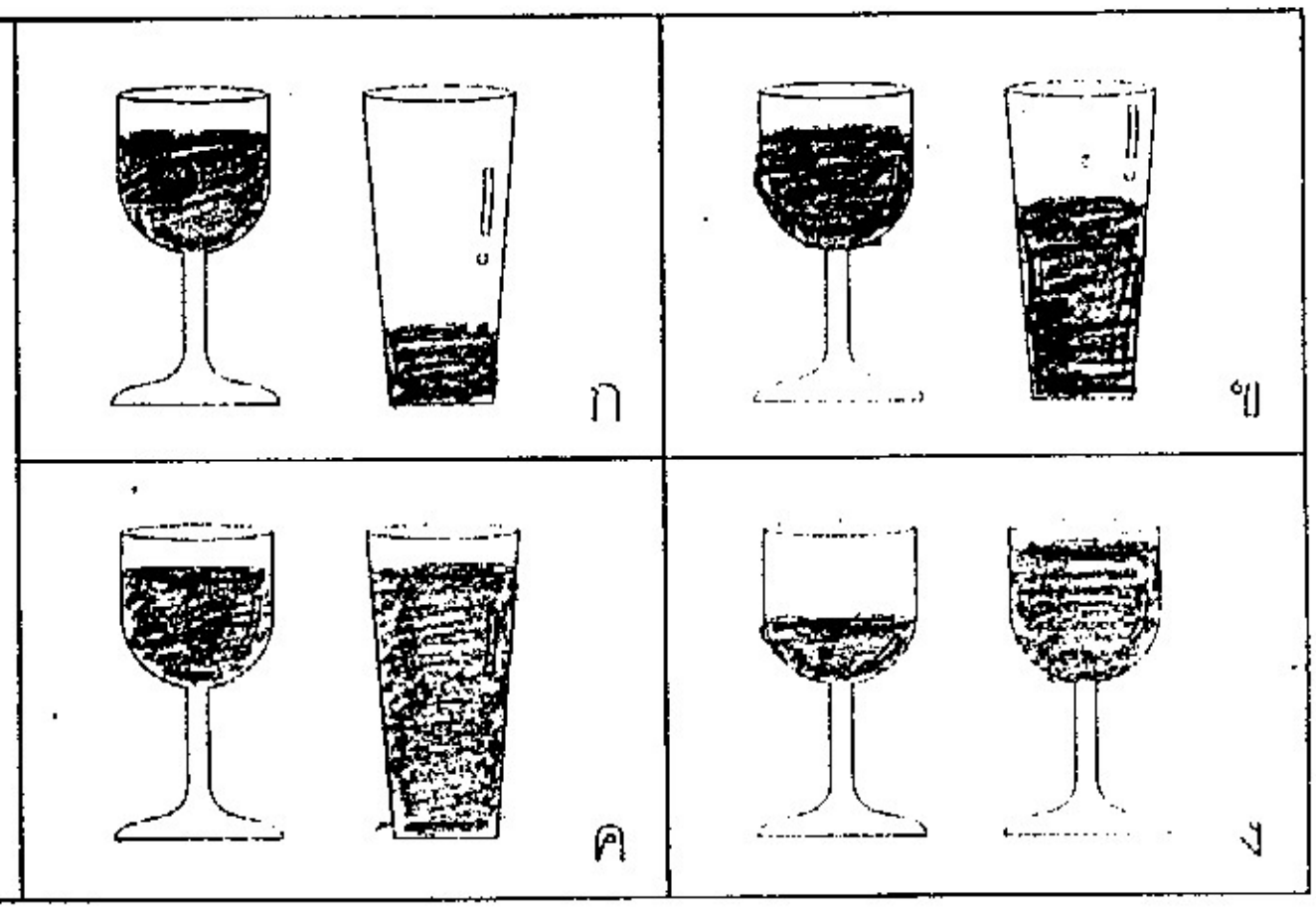

3 น้ำในแก้ว ข้อใดมีปริมาณเท่ากับภาพแรก

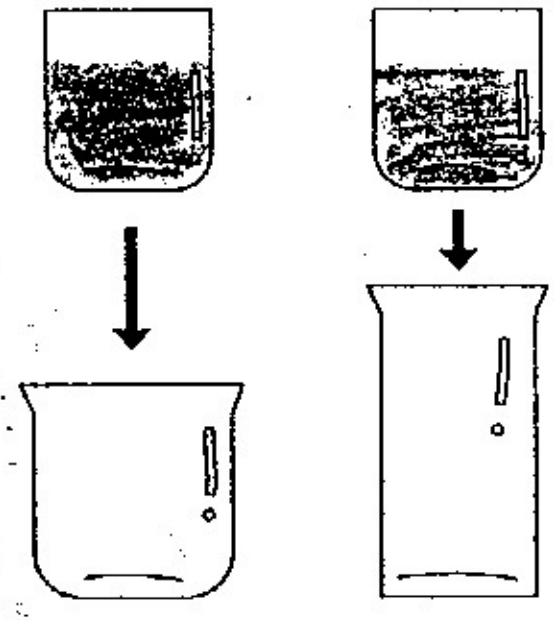

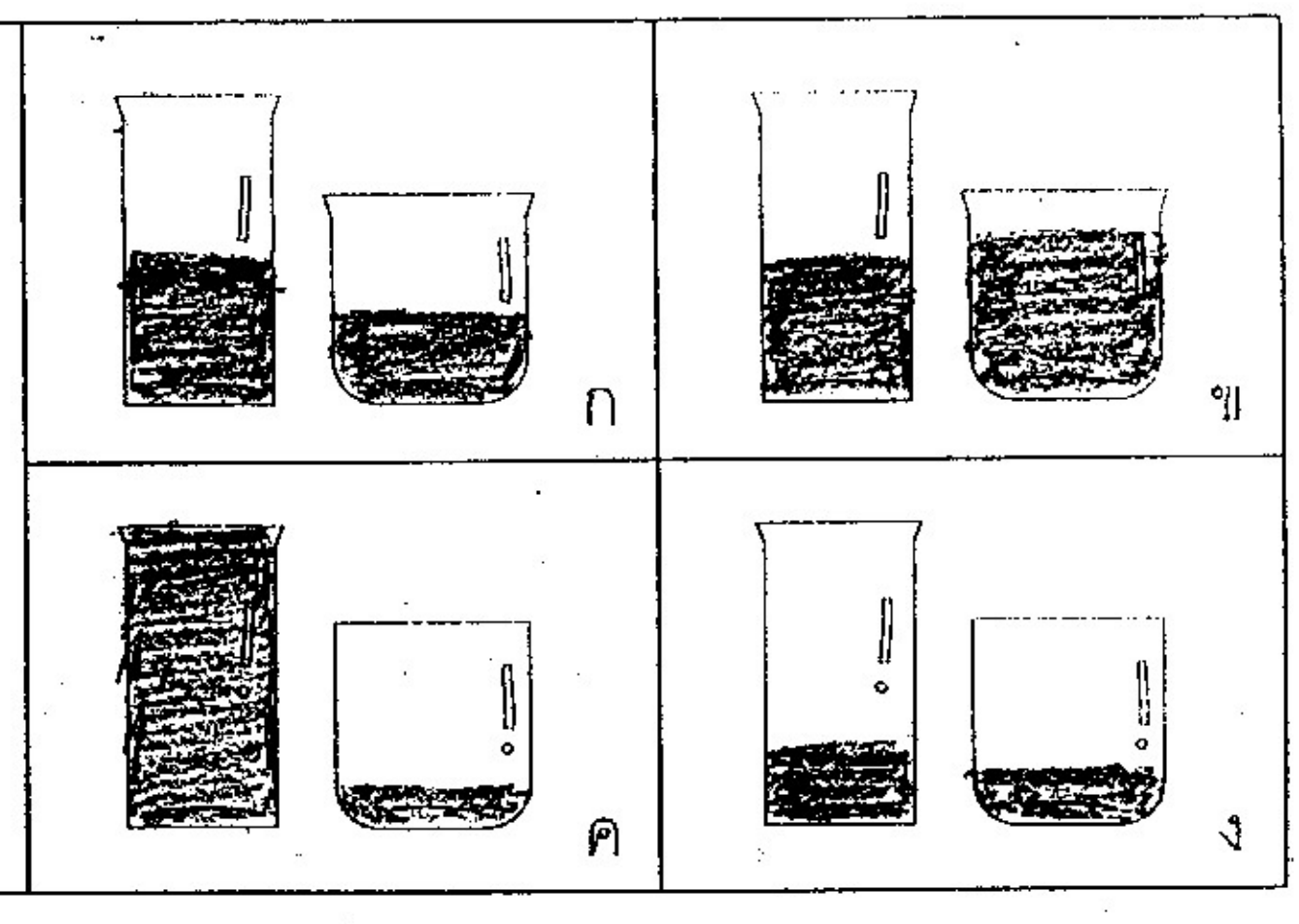

ให้นักเรียนกา X ทับภาพภาชนะที่จุมากที่สุด

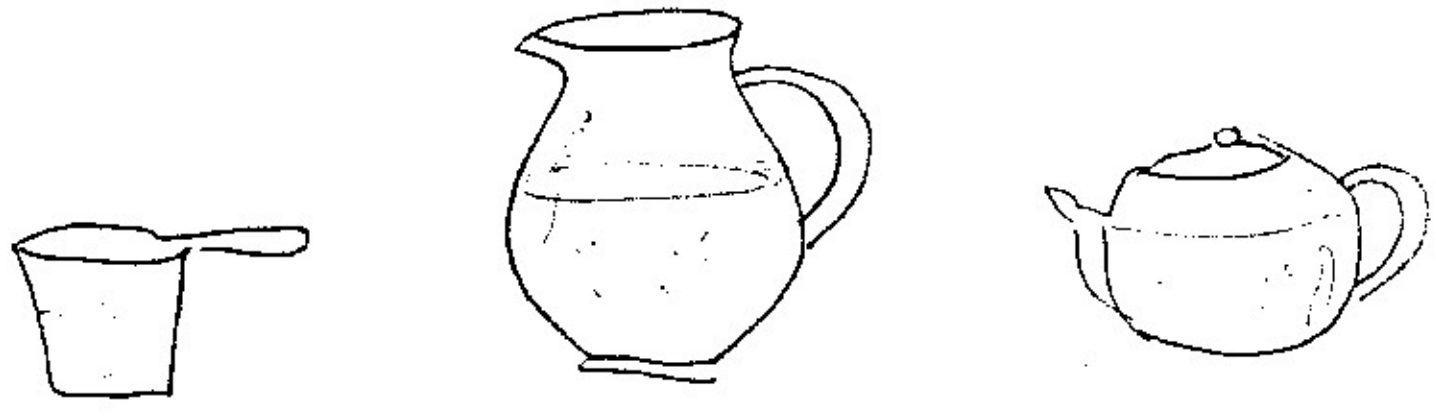

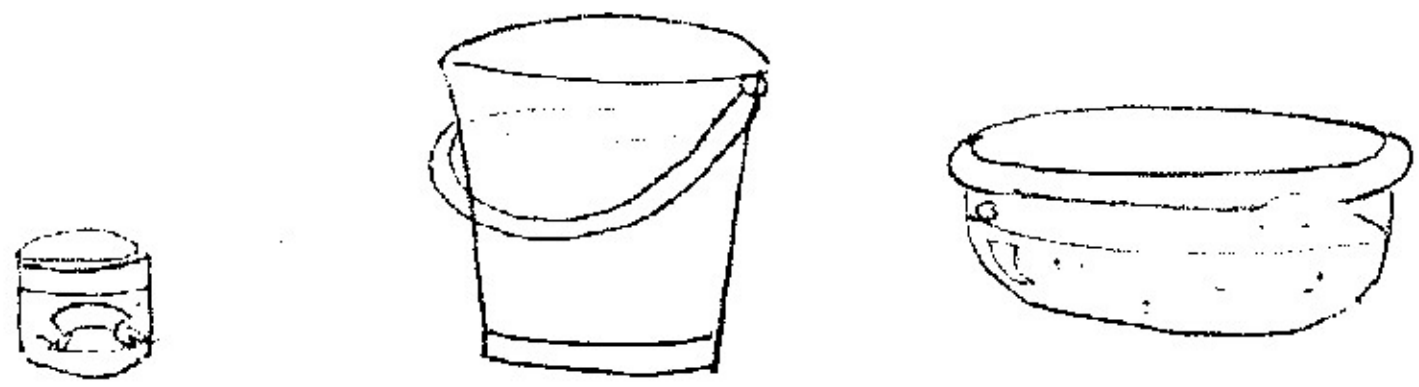

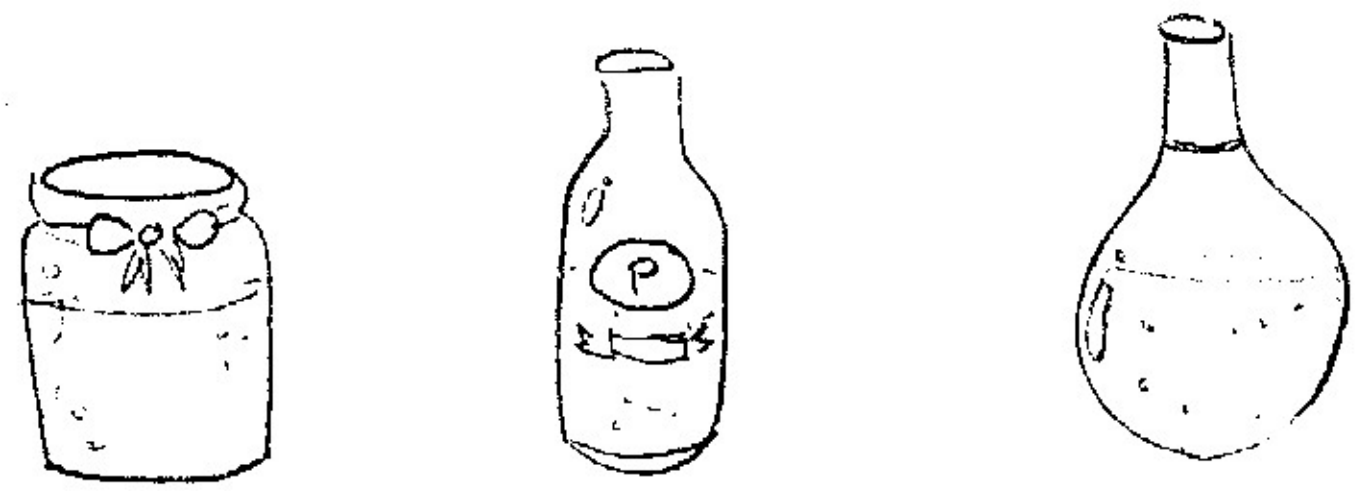

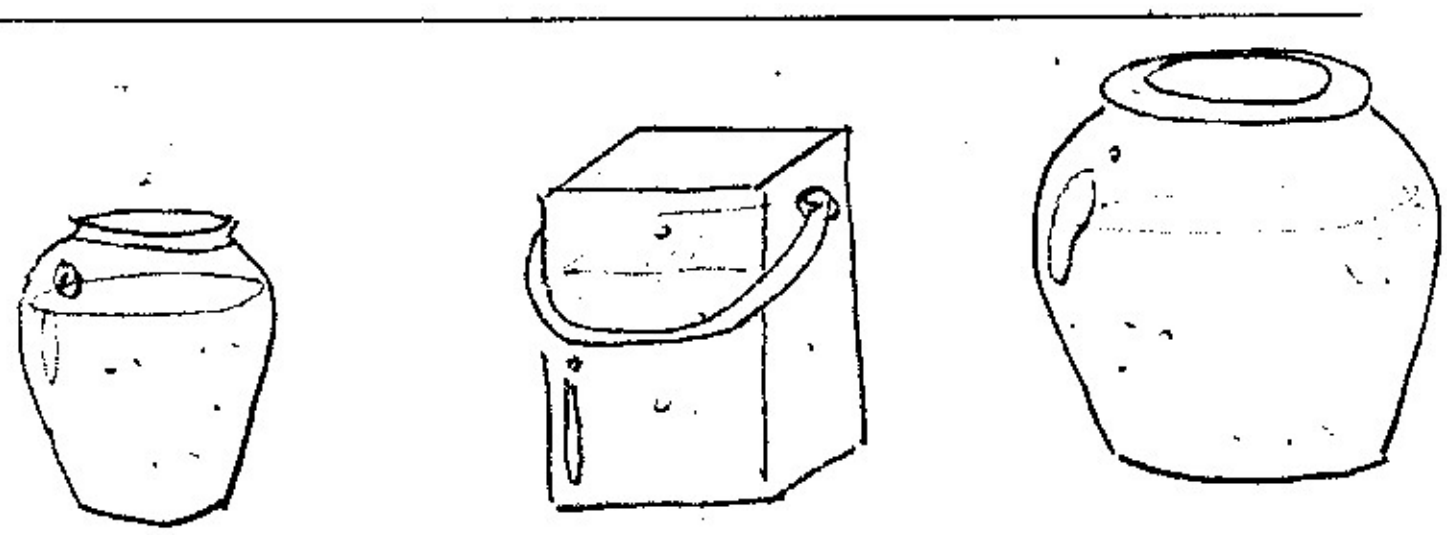

<u>ความรู้รอบตอบเกี่ยวกับเรื่องเครื่องมือ</u>

1.

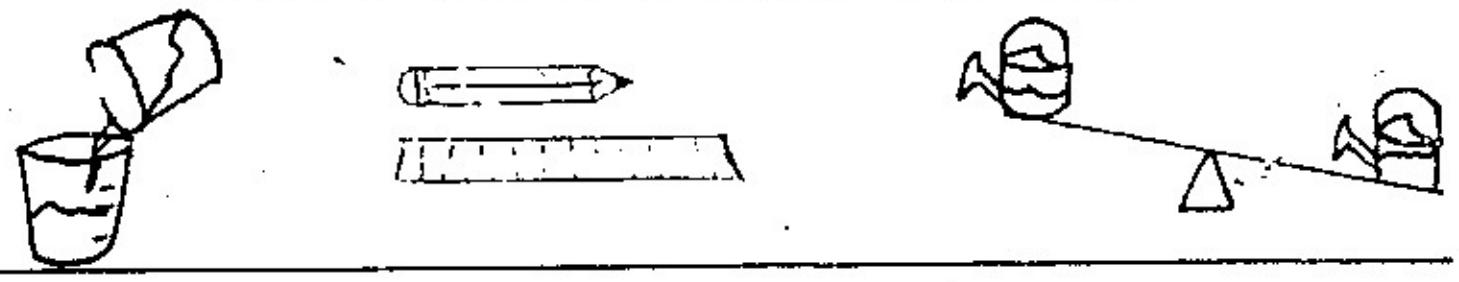

เมื่อเราต้องการทราบน้ำหนักของสิ่งของเราใช้วิธีการได้

2.

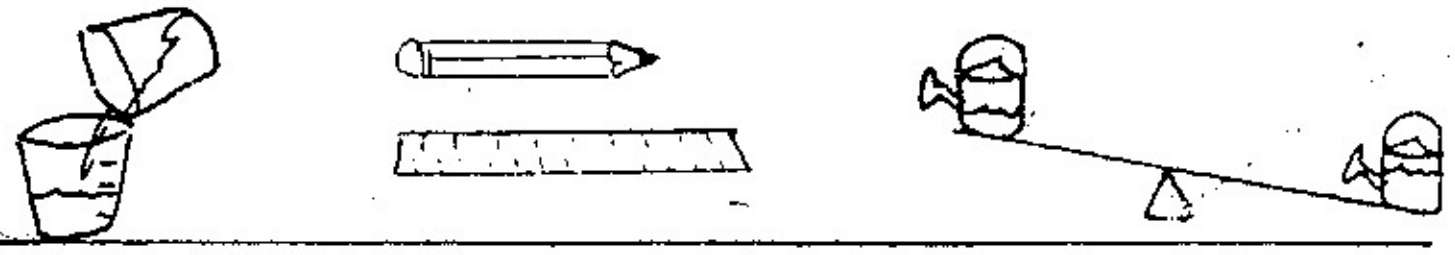

ถ้าเราต้องการทราบขนาดความกว้างยาวของสิ่งของเราใช้วิธีการใด

3.

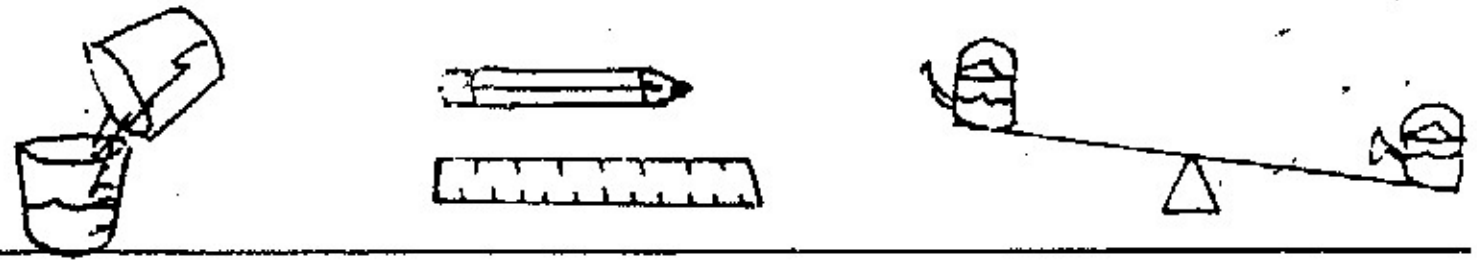

ถ้าเราต้องการทราบปริมาตร หรือจำนวนของสิ่งของ เราใช้วิธีการใด

4.

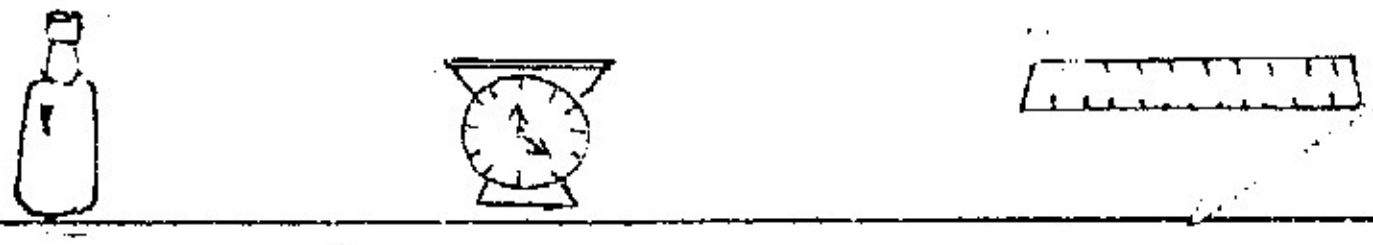

ข้อใดเป็นอุปกรณ์ที่เราสามารถนำมาใช้ตวง

5.

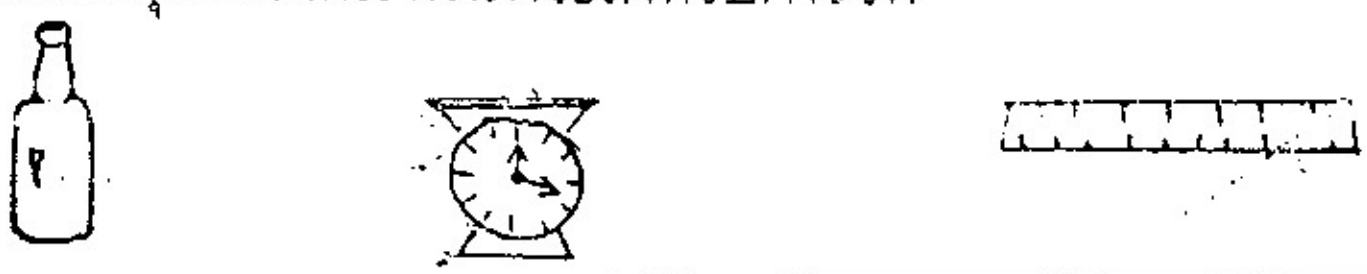

ข้อใดเป็นอุปกรณ์ที่เรานำมาใช้สำหรับการวัด

6.

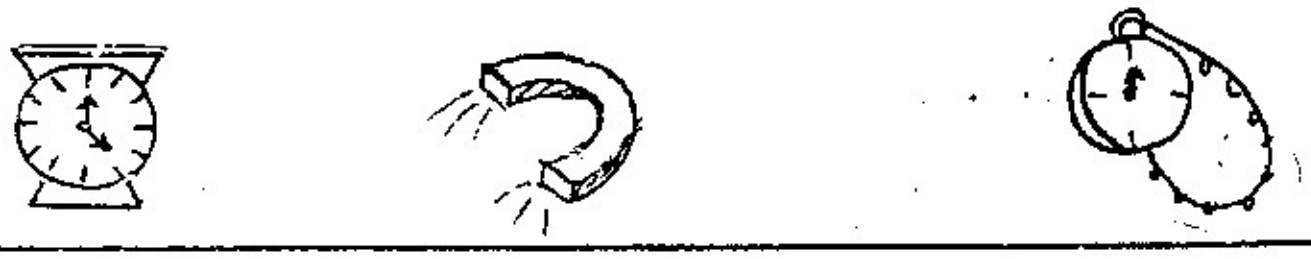

ถ้าเราหลงทางเราจะใช้อุปกรณ์ใดช่วยได้

7. ส้มหนัก 1 กิโล กับก้อนหินหนักหนึ่งกิโลแสดงว่า

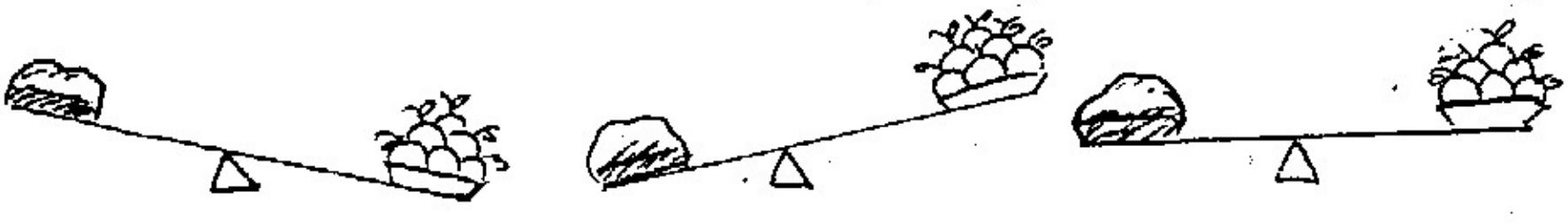

น้ำหนัก

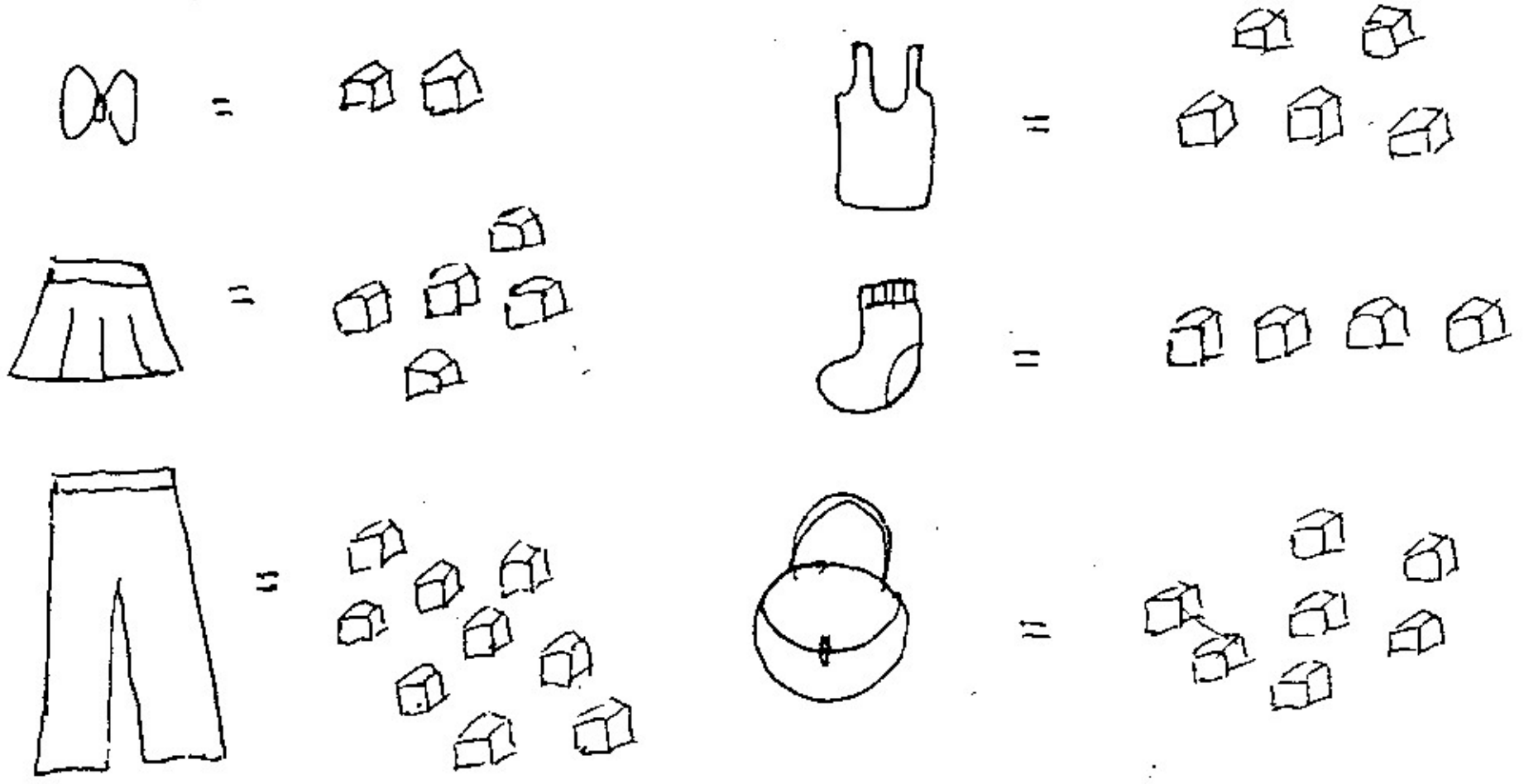

1 อะไรหนักที่สุด _____ 2. อะไรเบาที่สุด _____

3.

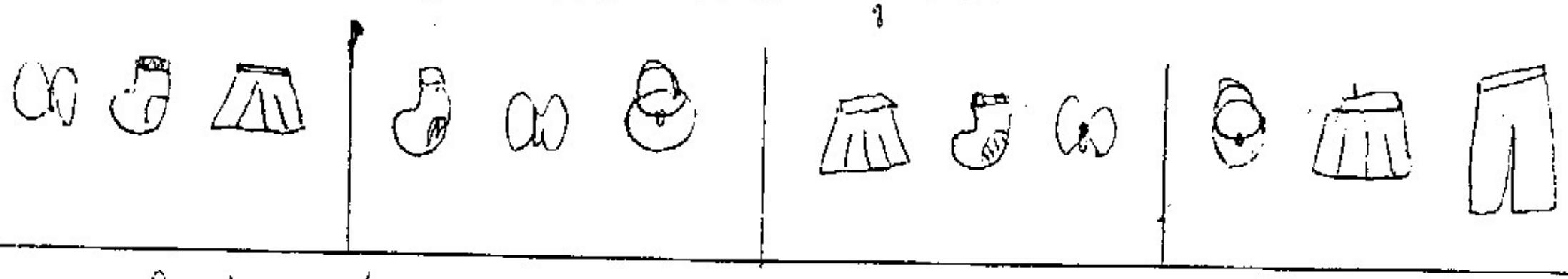

ภาพใดเรียงตามน้ำหนักน้อยไปหามากได้ถูกต้อง

4.

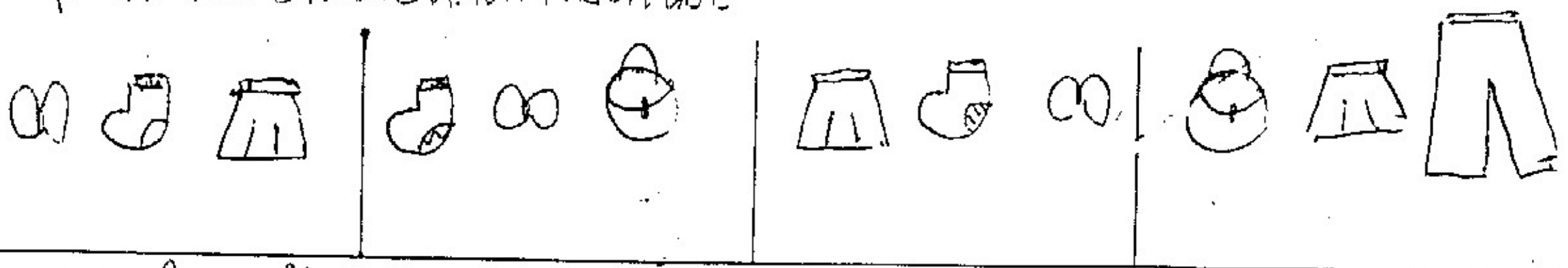

ภาพใดเรียงลำดับจากมากไปหาน้อย

5.

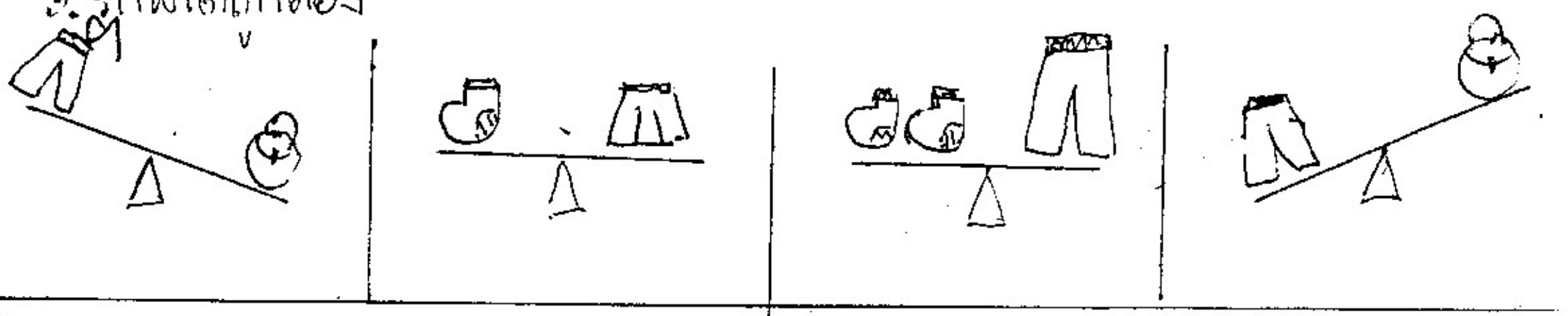

ภาพใดถูกต้อง

6.

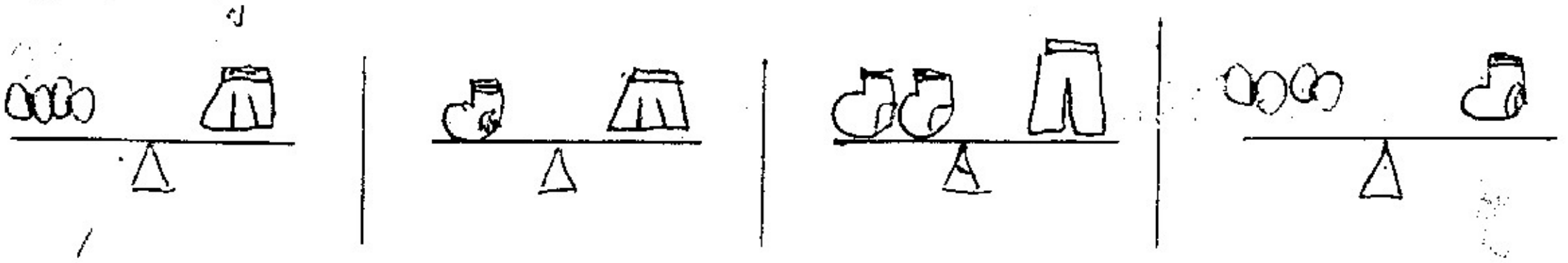

ภาพใดถูกต้อง

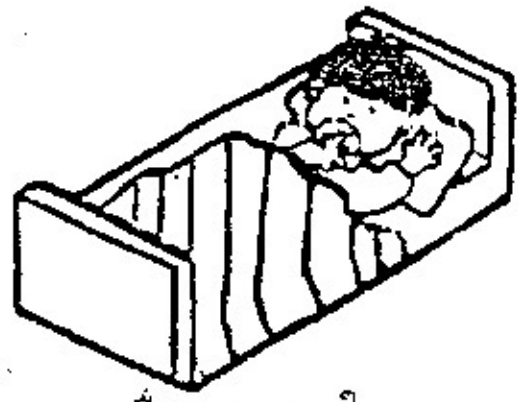 5. เราควรตื่นนอนเวลาใด	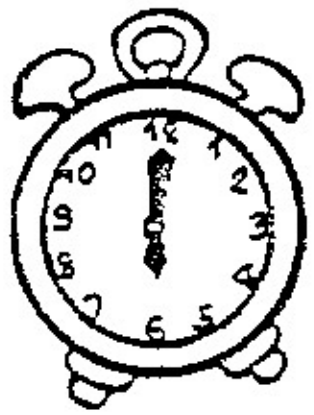 ก	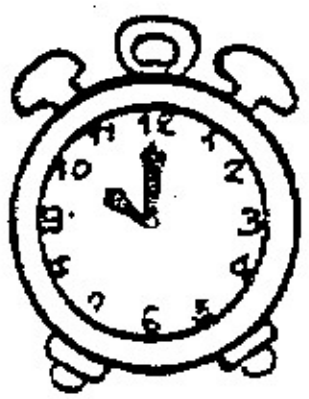 ข	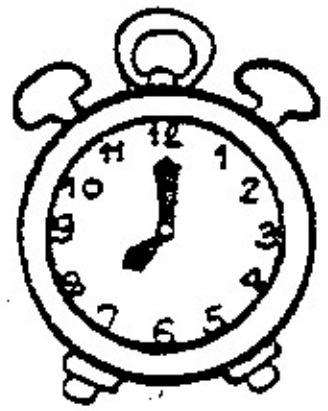 ค	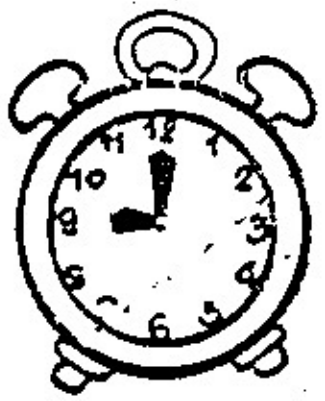 ง
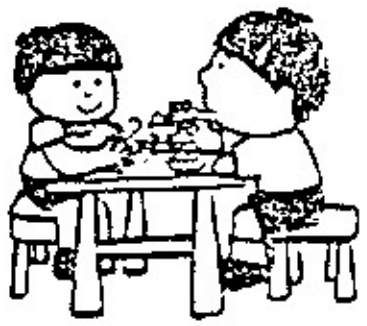 6. นักเรียนรับประทานอาหารที่โรงเรียนเวลาใด	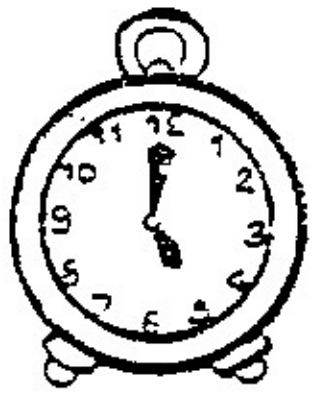 ก	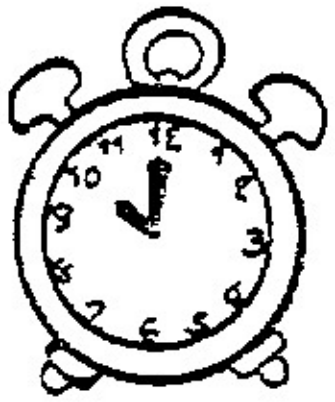 ข	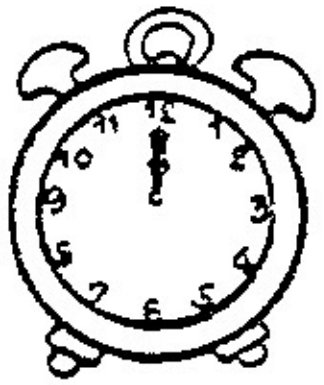 ค	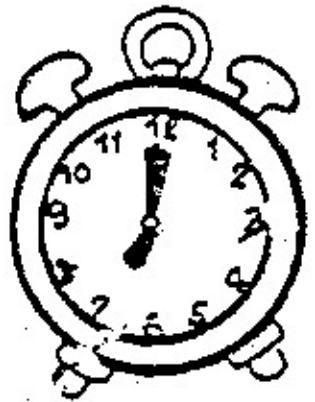 ง
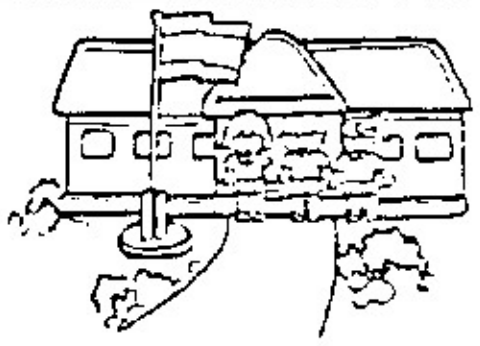 7. นักเรียนเคารพธงชาติเวลาใด	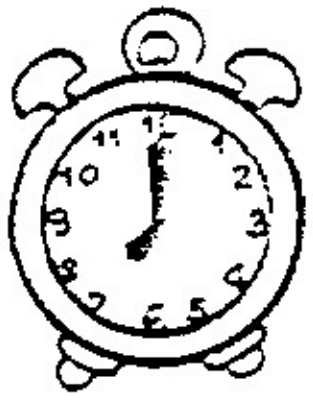 ก	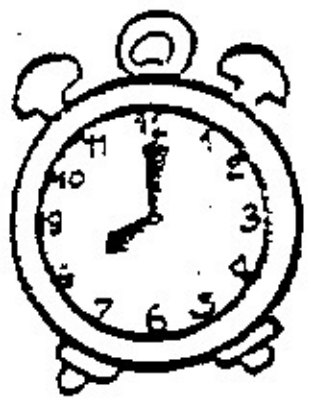 ข	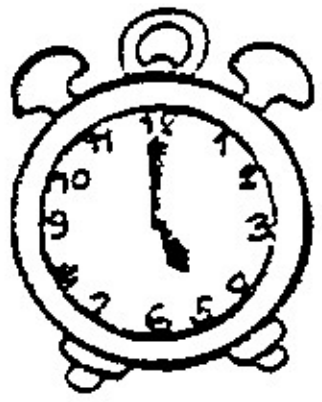 ค	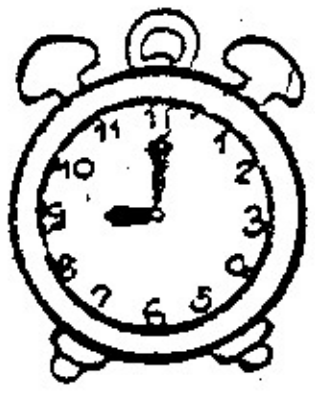 ง
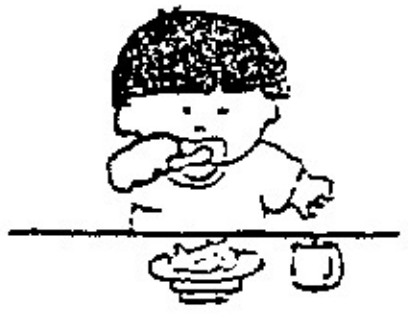 8. หลังรับประทานอาหารเราควรทำอะไร	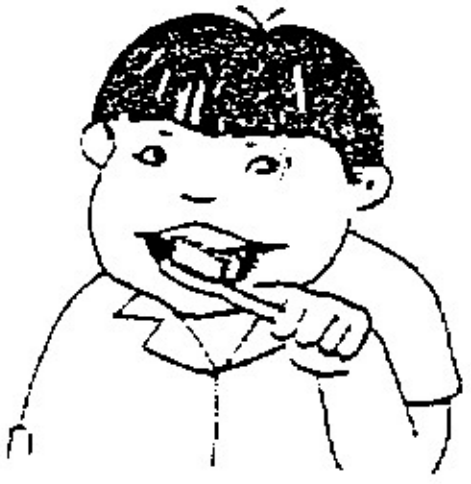 ก	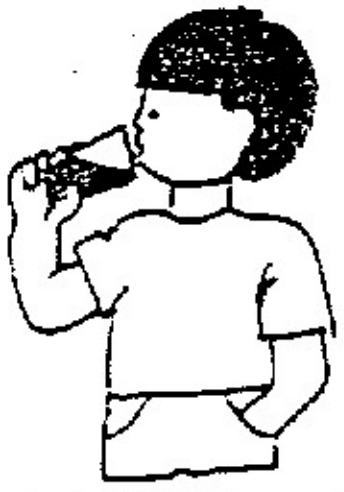 ข	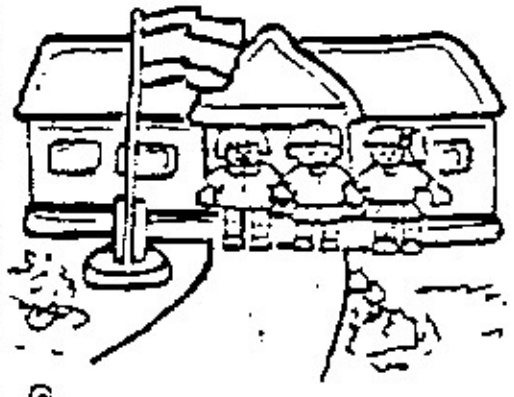 ค	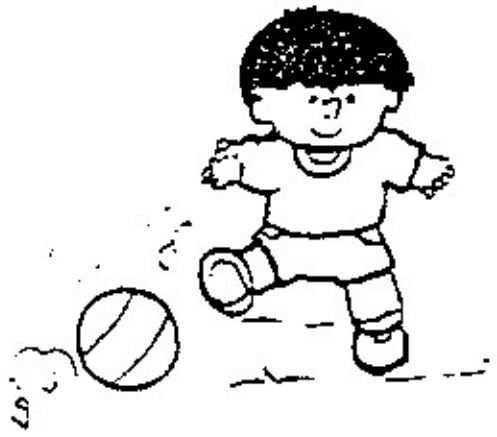 ง

ขีด ✓ ที่ภาพที่เป็นคำตอบที่ถูกที่สุด

1.

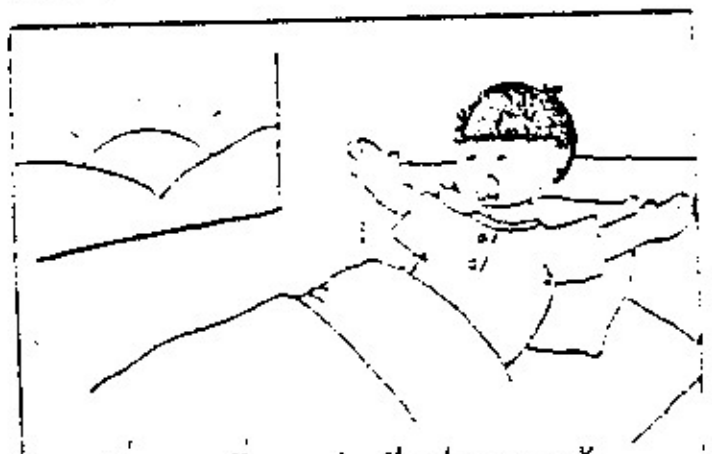

สิ่งแรกที่ควรทำเมื่อตื่นนอนเช้า

ก 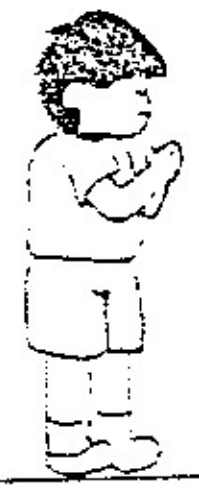

ข 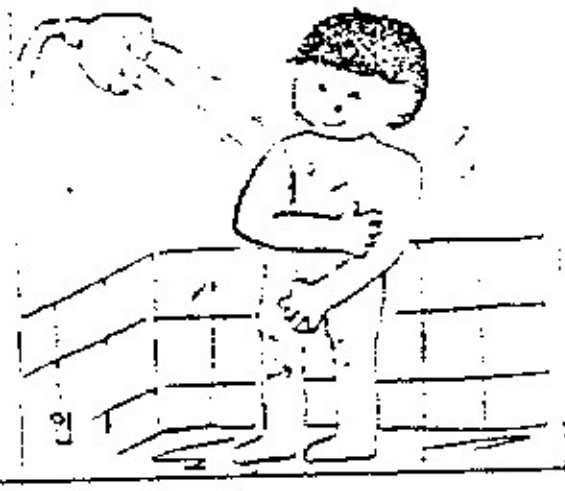

ค 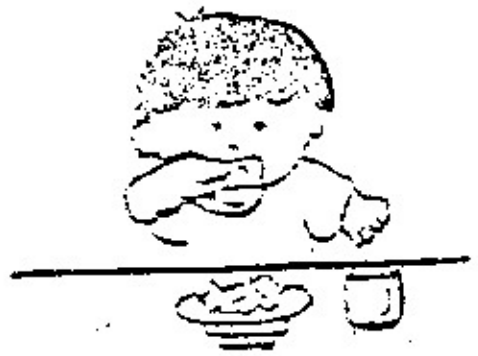

ง 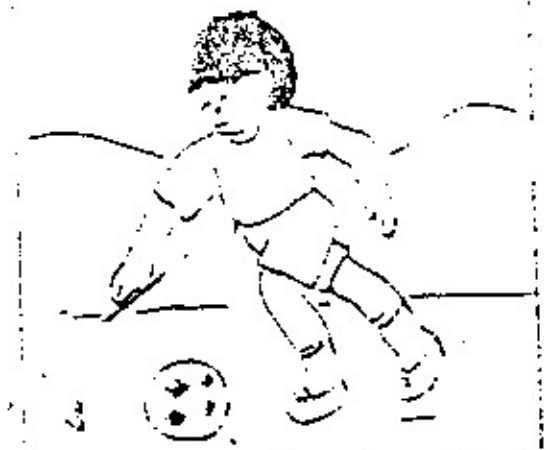

2.

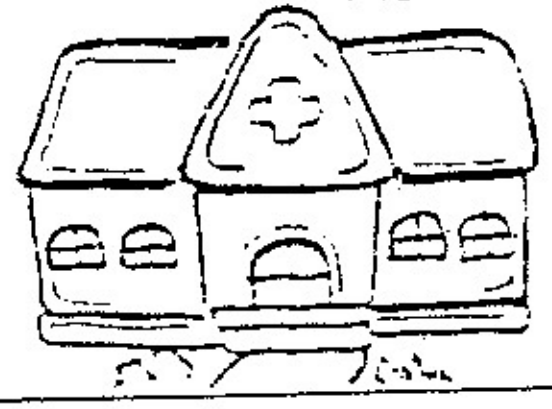

หน้าโรงพยาบาล ควรติด เครื่องหมายใด

ก 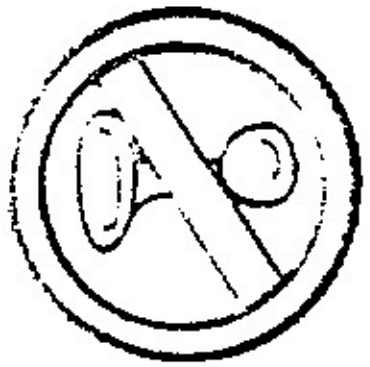

ข 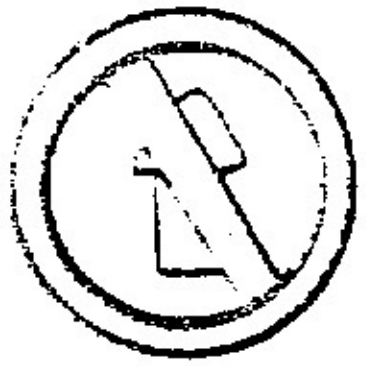

ค 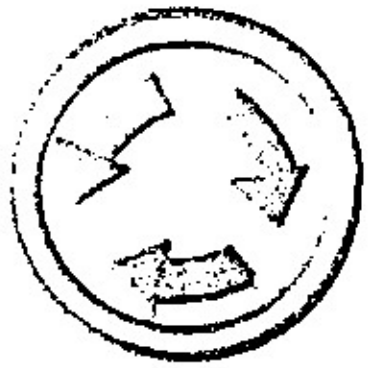

ง 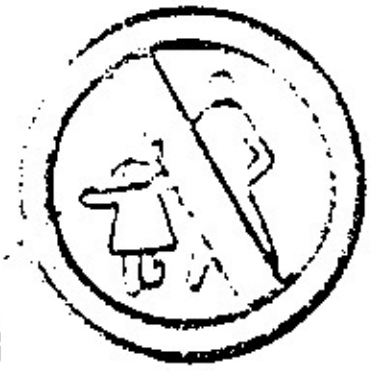

3.

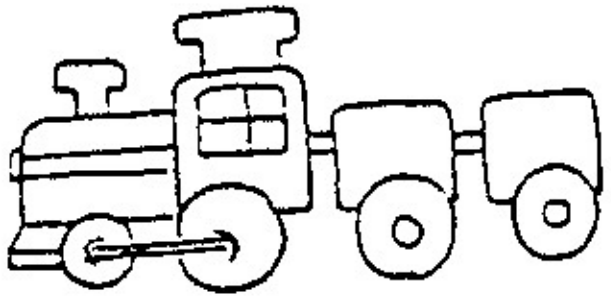

รถไฟควรแล่นที่ไหน

ก 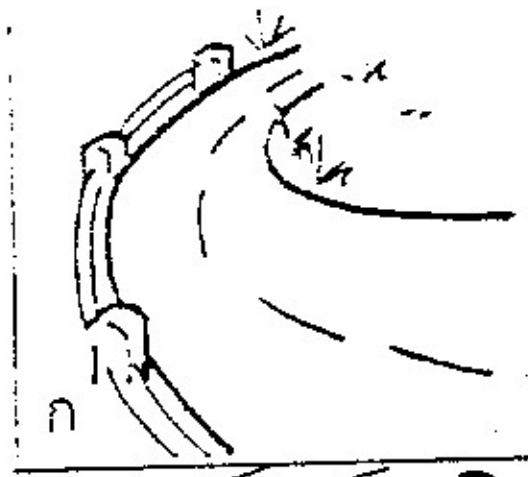

ข 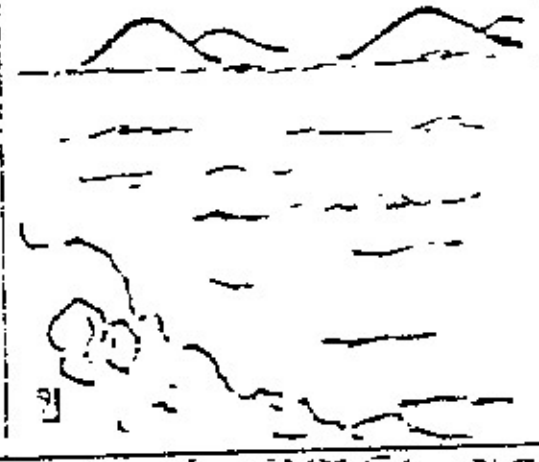

ค 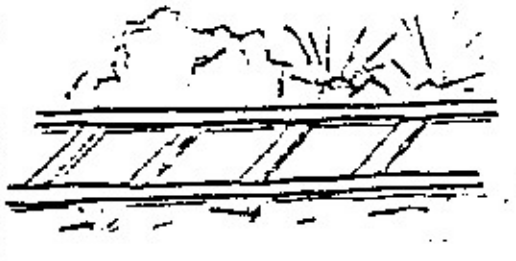

ง 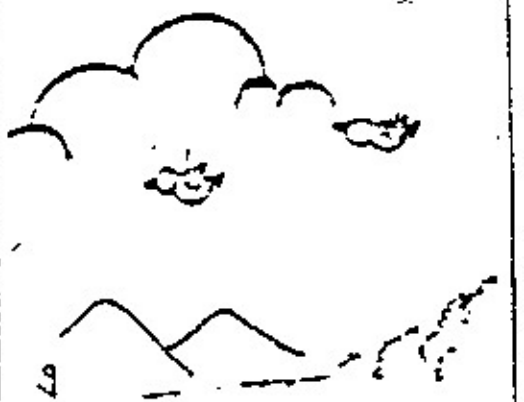

4.

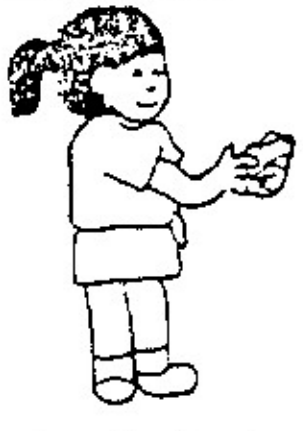

เราควรทิ้งขยะที่ไหน

ก 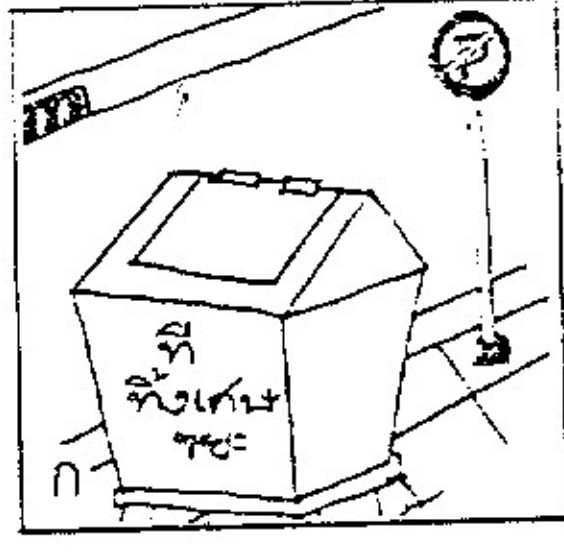

ข 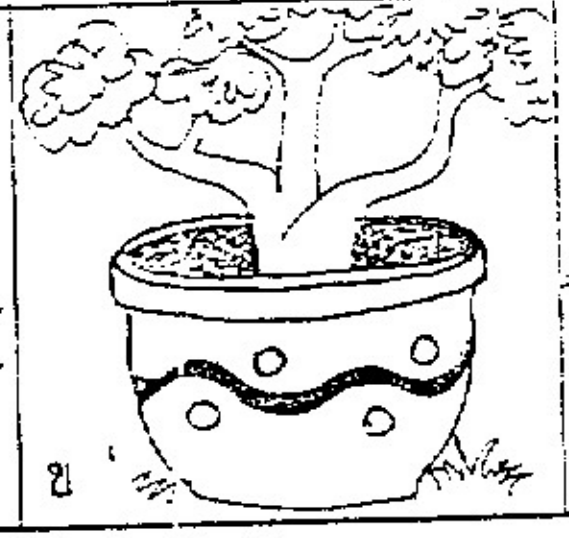

ค 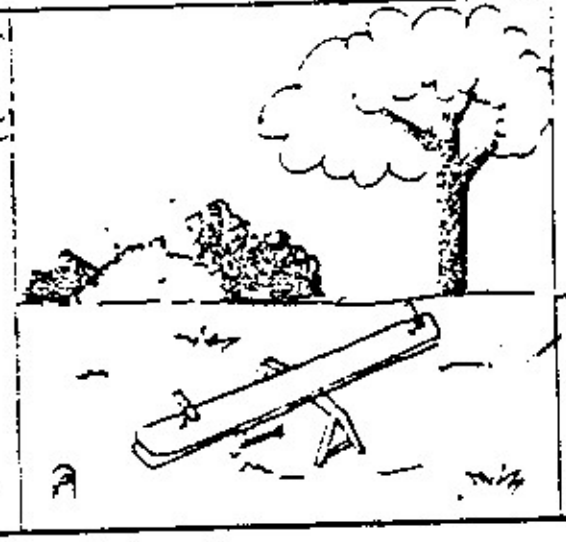

ง 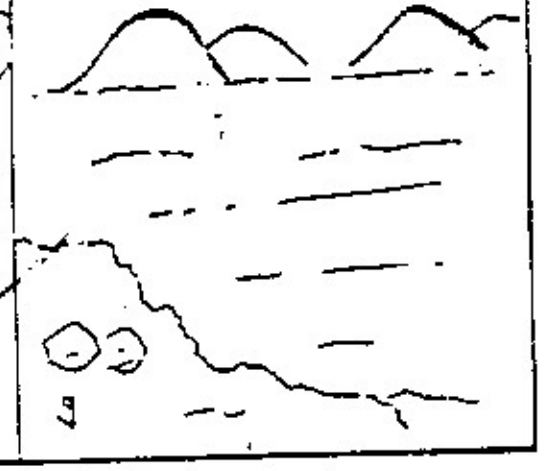

จง เลือกคำตอบที่ถูกที่สุด

ข้อใดไม่ใช่เครื่องใช้ในการไปโรงเรียน

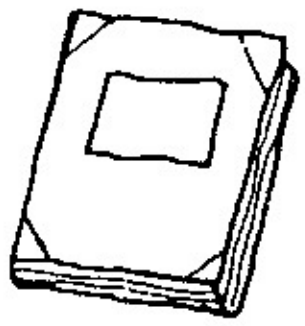
A

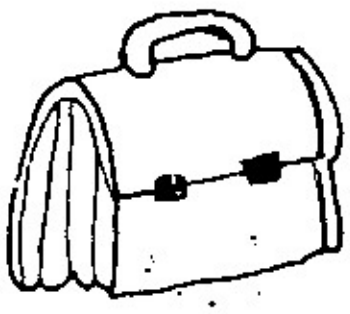
B

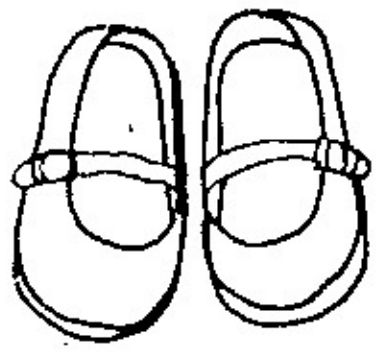
C

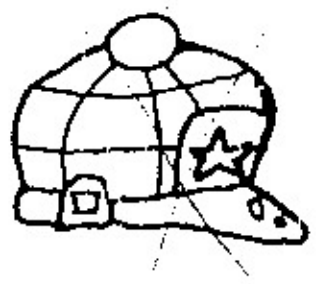
D

2 สิ่งใดให้ความสว่างมากที่สุด

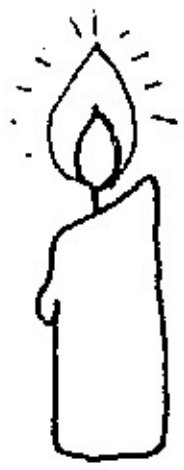
A

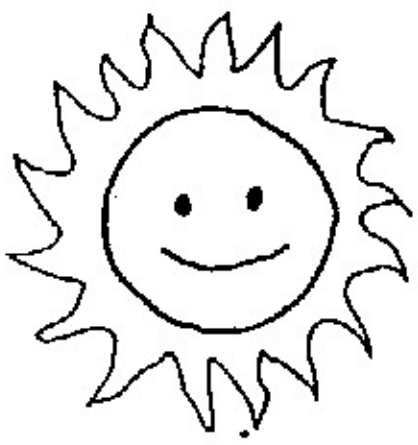
B

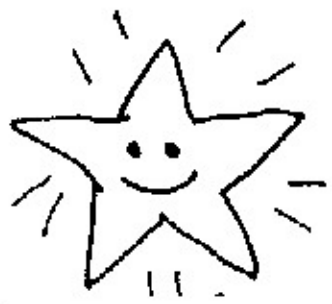
C

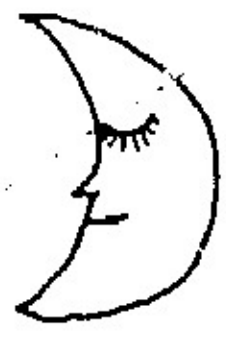
D

3 ผลไม้ใดมีรสเปรี้ยวที่สุด

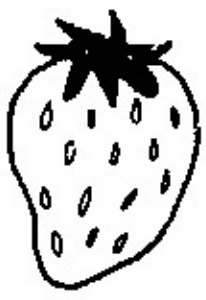
A

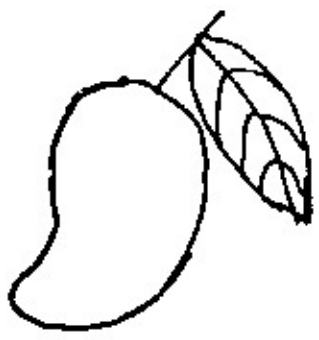
B

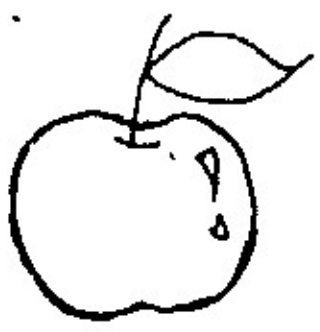
C

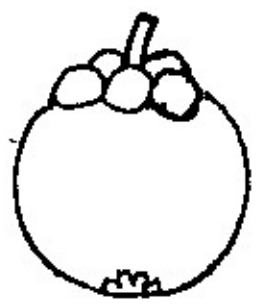
D

4 สิ่งใดไม่ใช่ของผู้ชาย

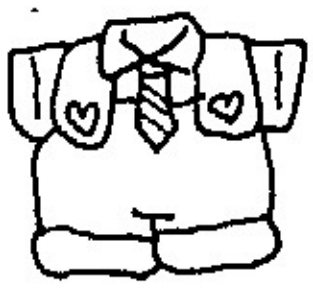
A

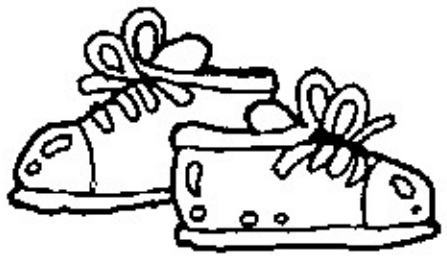
B

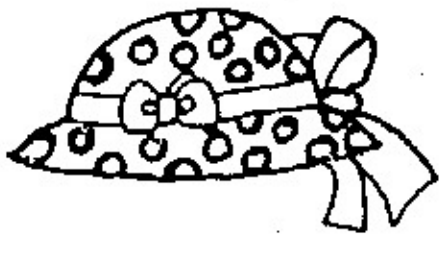
C

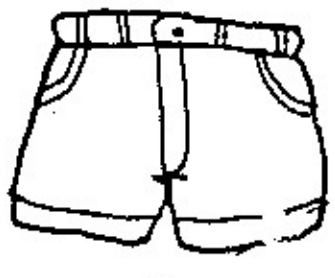
D

ฉันเป็นสิ่งแปลก ถ้าใครมองฉันจะไม่เห็นฉัน แต่จะเห็นตัวเองทุกที่ไป ฉันคืออะไร

ast saved by Suwit

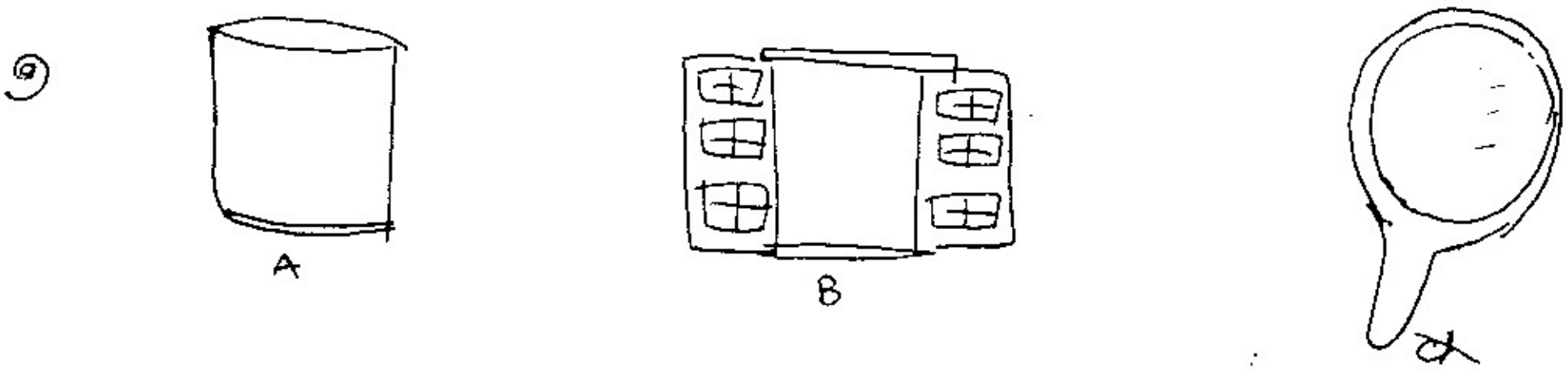

ฉันมีรูปร่างผอมยาว ทำด้วยไม้ มียางเป็นหมวก คนมักใช้ฉันในการเขียนหนังสือ ฉันคืออะไร

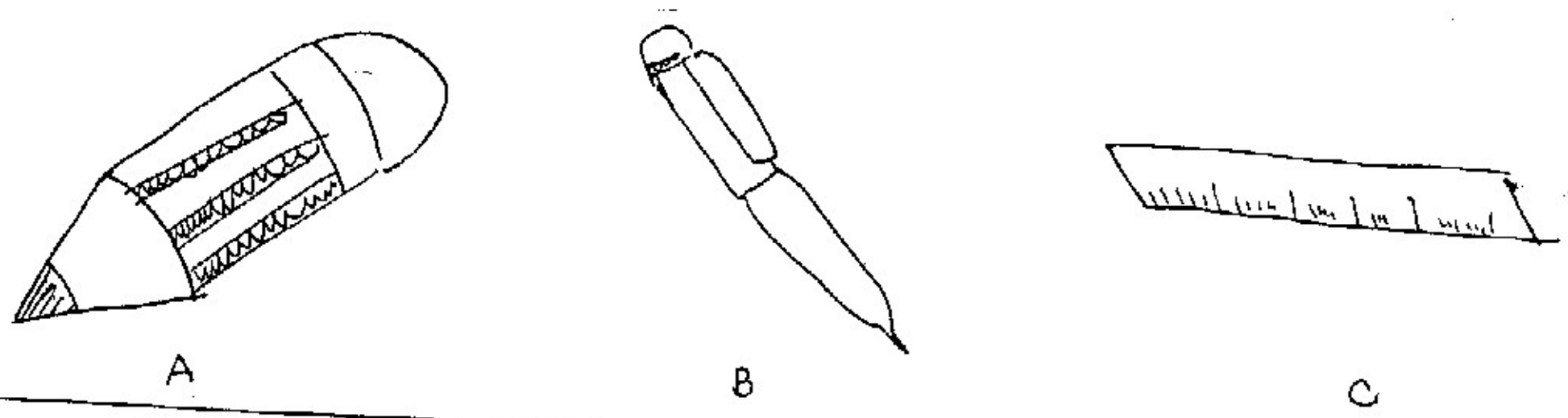

หน้าของฉันกลม ๆ มีแขนสองแขนอยู่บนหน้า เดินไปเดินมาตลอดทั้งวัน คนนับร้อยนับพัน เวลานัดกัน ต้องมองหาฉัน ฉันคืออะไร

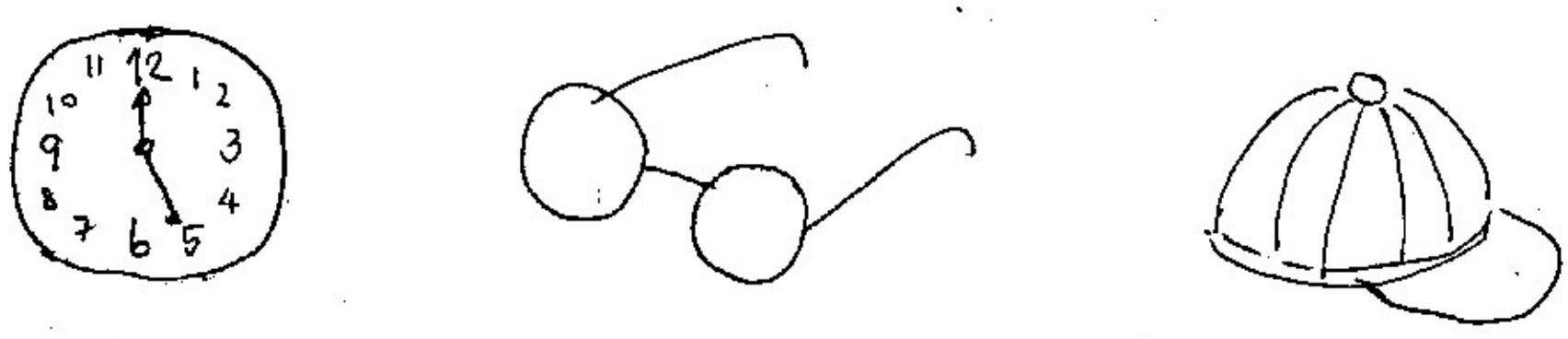

5 สิ่งใดเป็นเครื่องใช้ไฟฟ้า

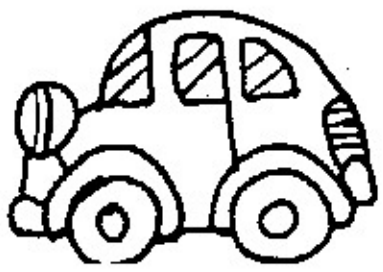
A

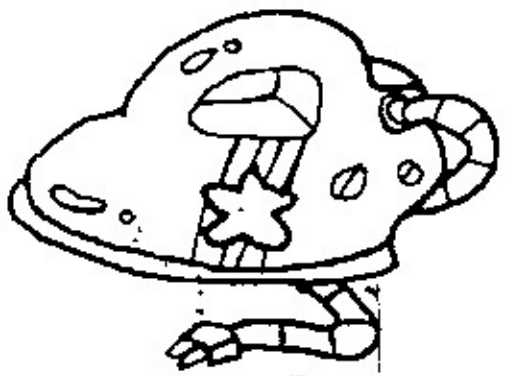
B

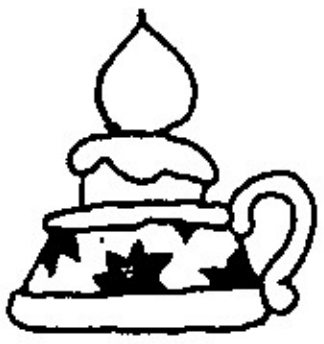
C

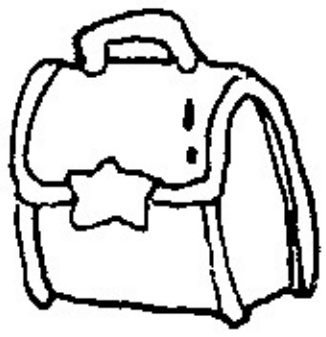
D

6 สัตว์ชนิดใดมี 4 ขา

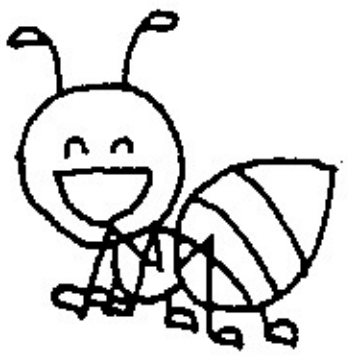
A

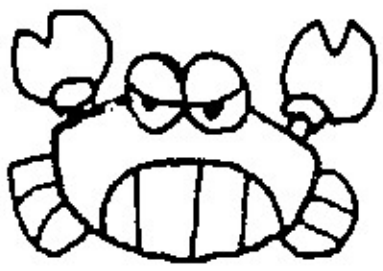
B

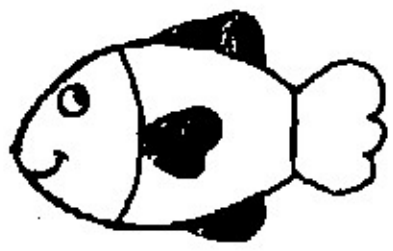
C

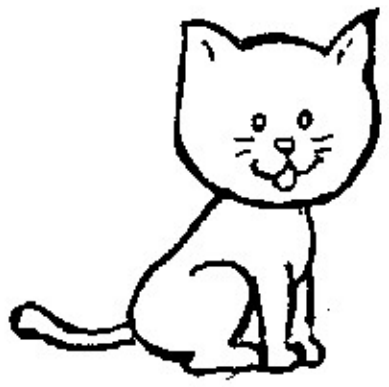
D

7 สิ่งใดไม่ใช่เครื่องกีฬา

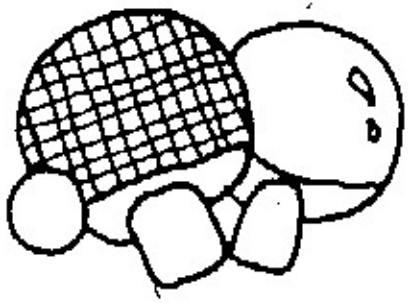
A

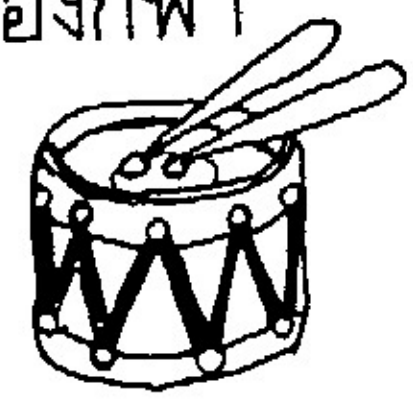
B

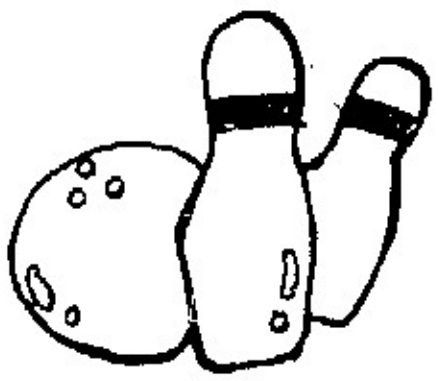
C

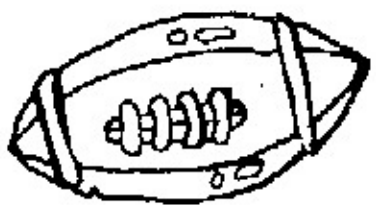
D

8 สิ่งใดไม่ใช่เครื่องครัว

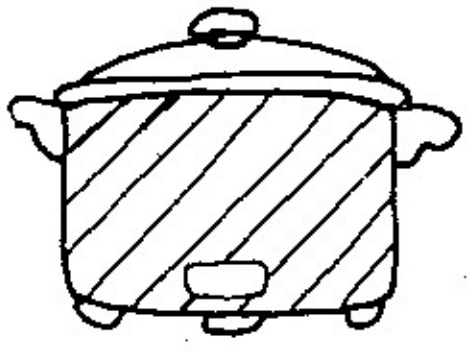
A

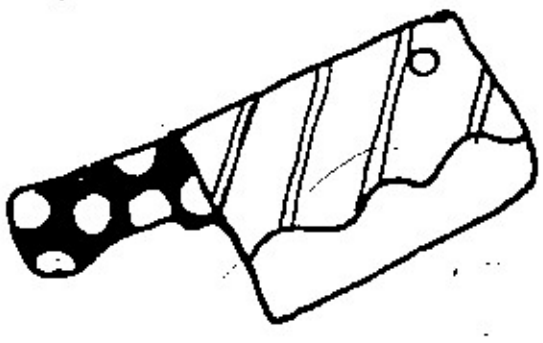
B

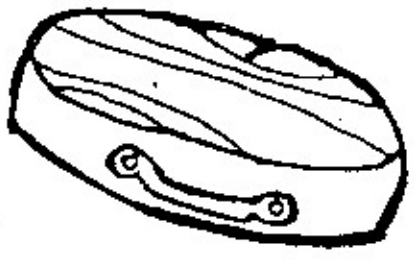
C

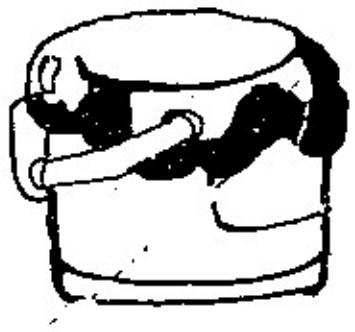
D

ระบายสี ภาพที่สัมพันธ์กัน กับภาพที่กำหนดให้ในช่องแรก

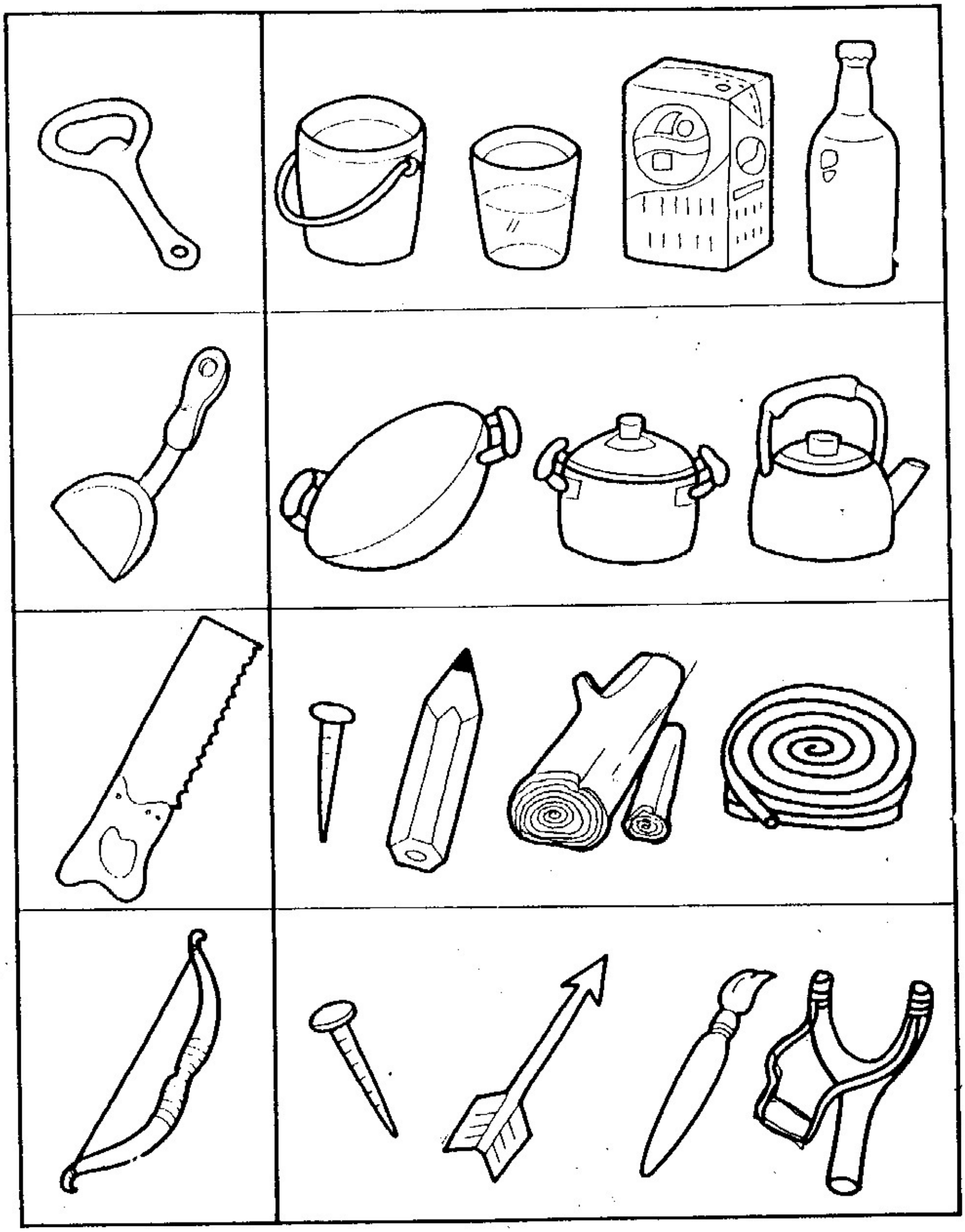

ระบายสี ภาพที่เป็นประเภทเดียวกัน กับภาพในช่องแรก

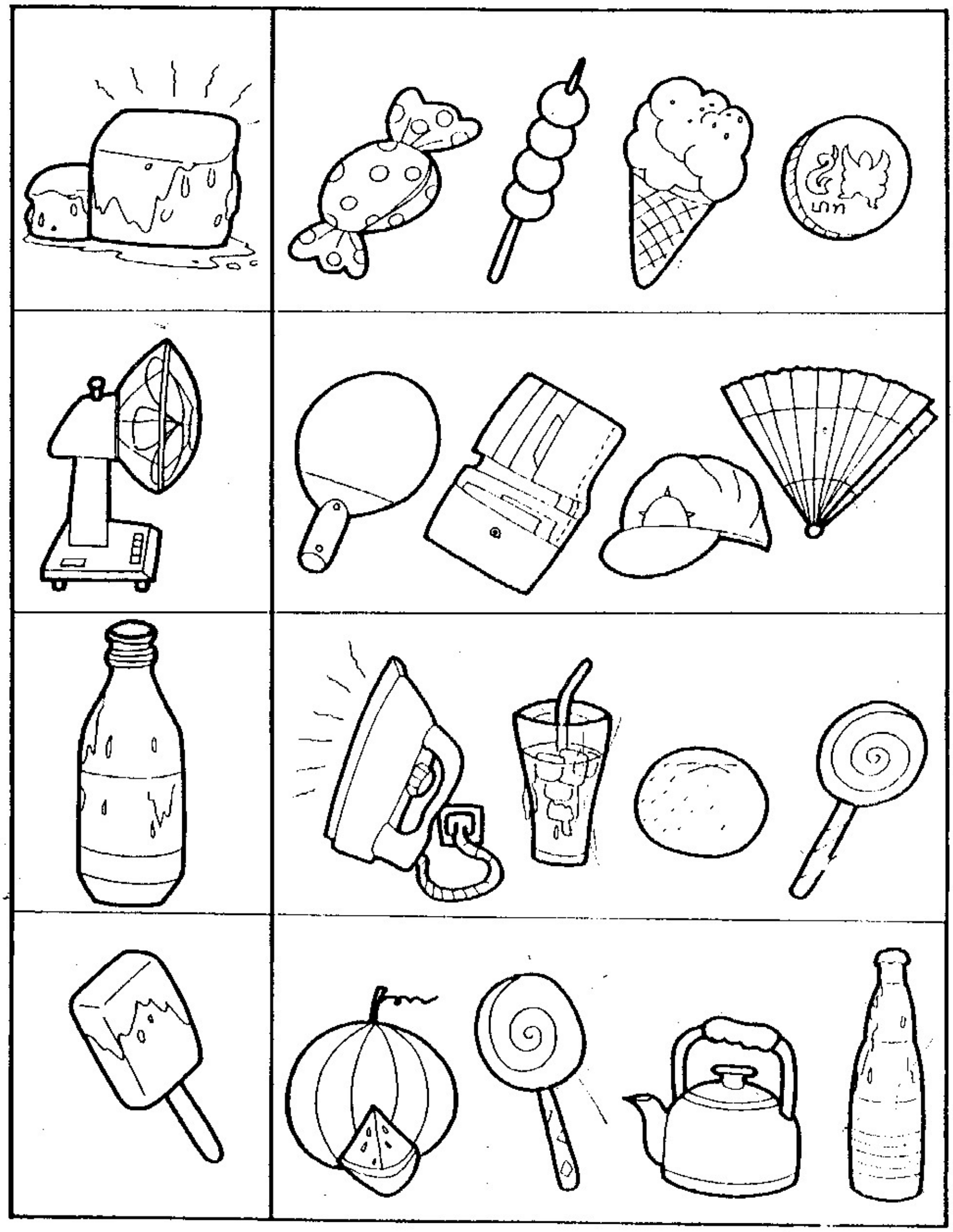

จงกา X ทับภาพที่ถูกต้อง

6 สิ่งใดสว่างที่สุด

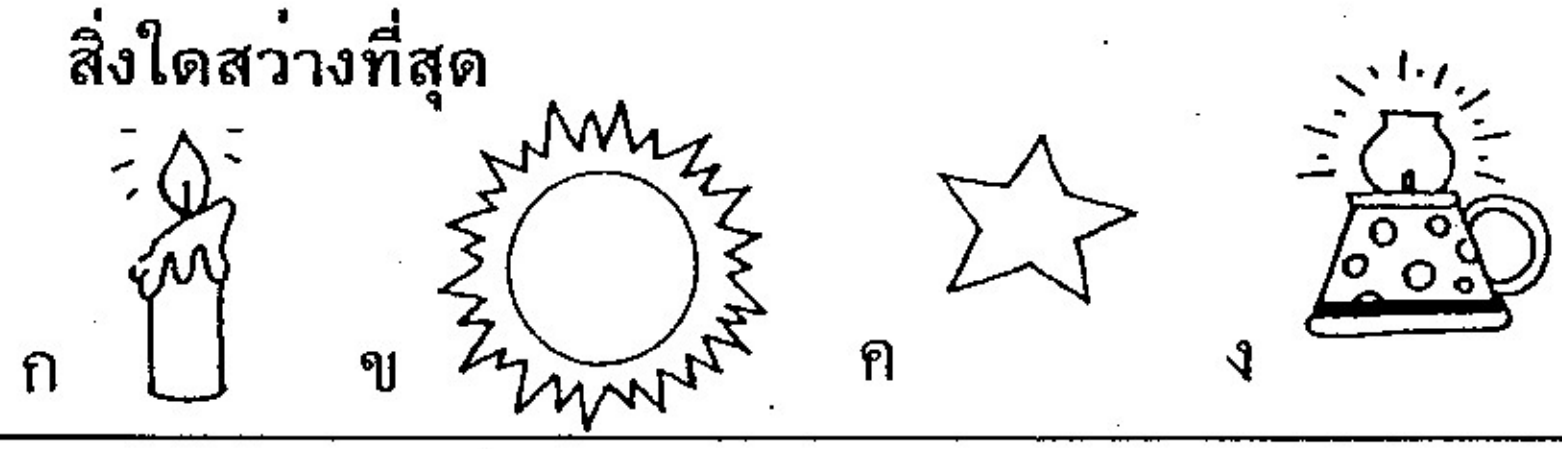

7 ผลไม้ชนิดใดหวานที่สุด

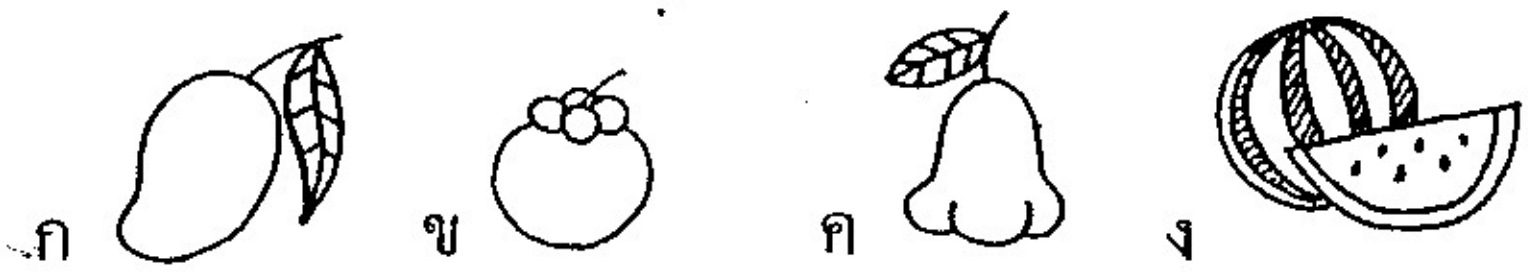

8 สิ่งใดไม่ใช่ของผู้หญิง

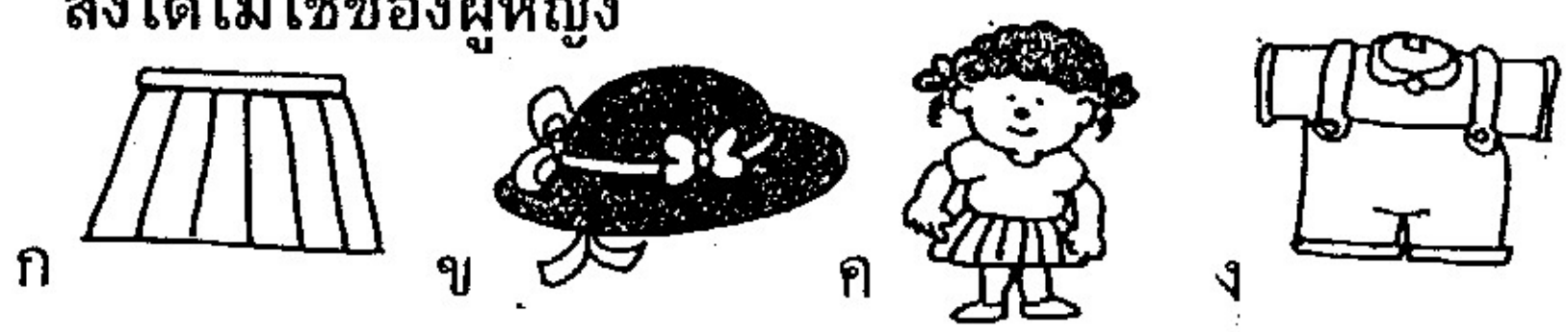

9 สิ่งใดไม่ใช่ของใช้ในครัว

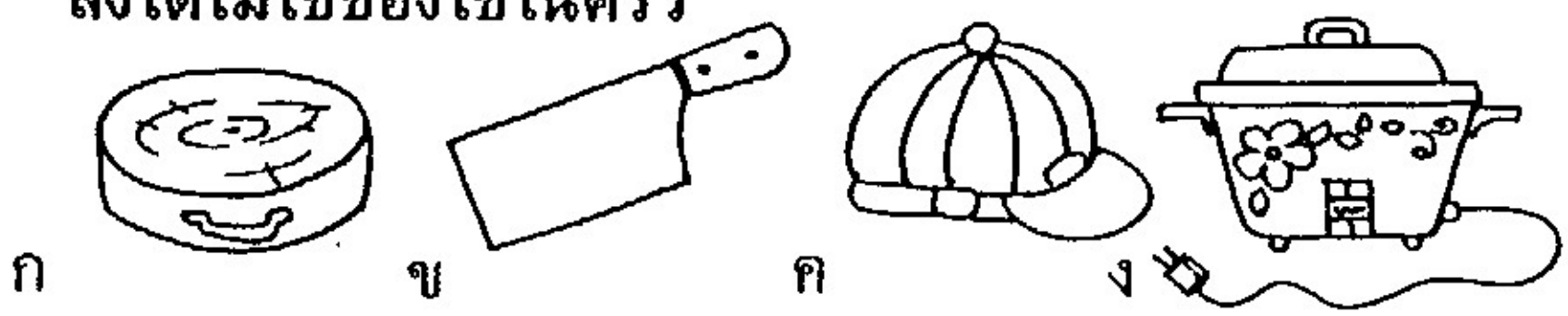

10 สัตว์ชนิดใดมี 2 ขา

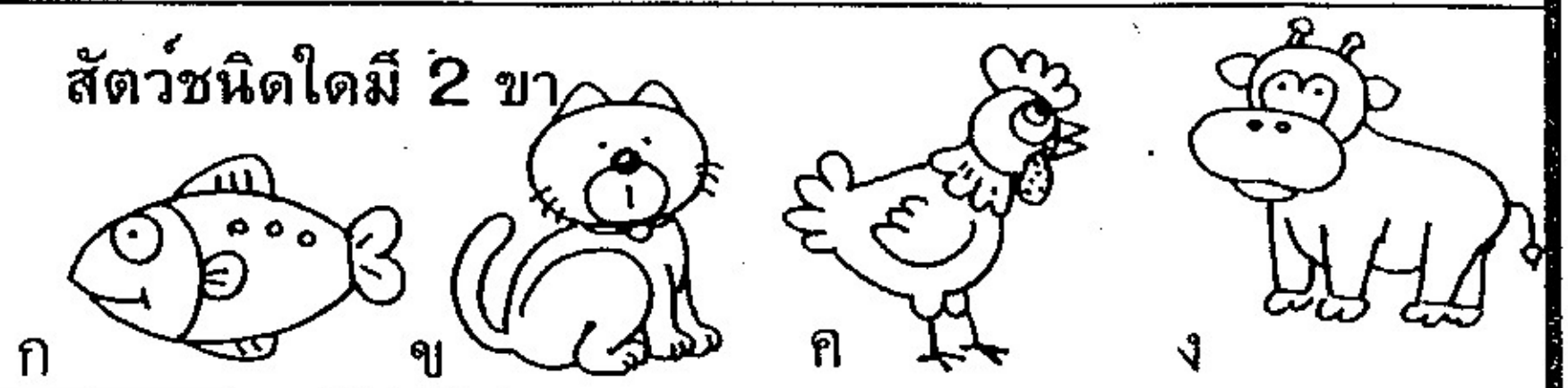

วาดภาพตามแบบ ลองวาดเองในช่องสุดท้าย

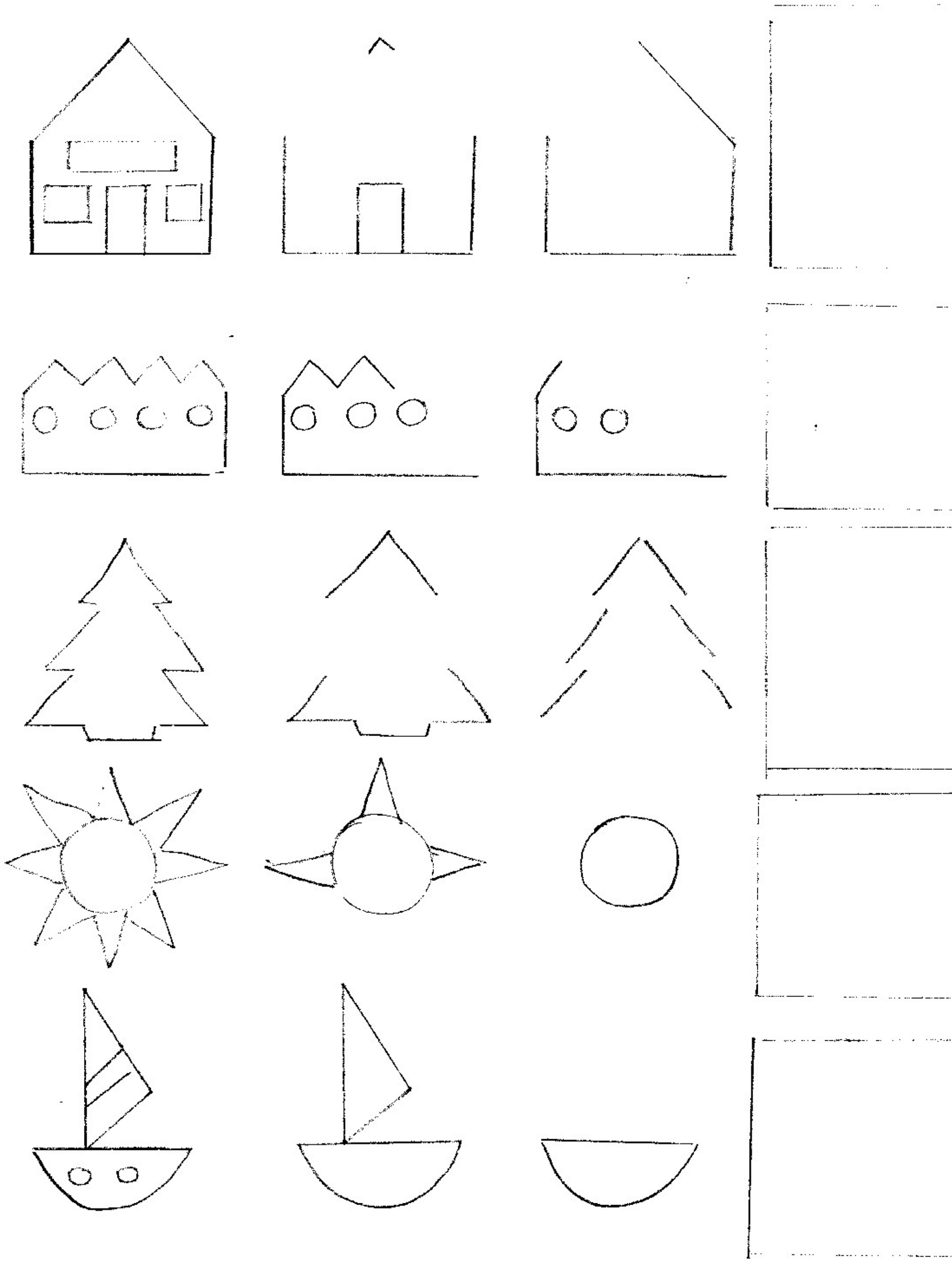

<u>การแบ่งจำนวนครึ่ง</u>

1.

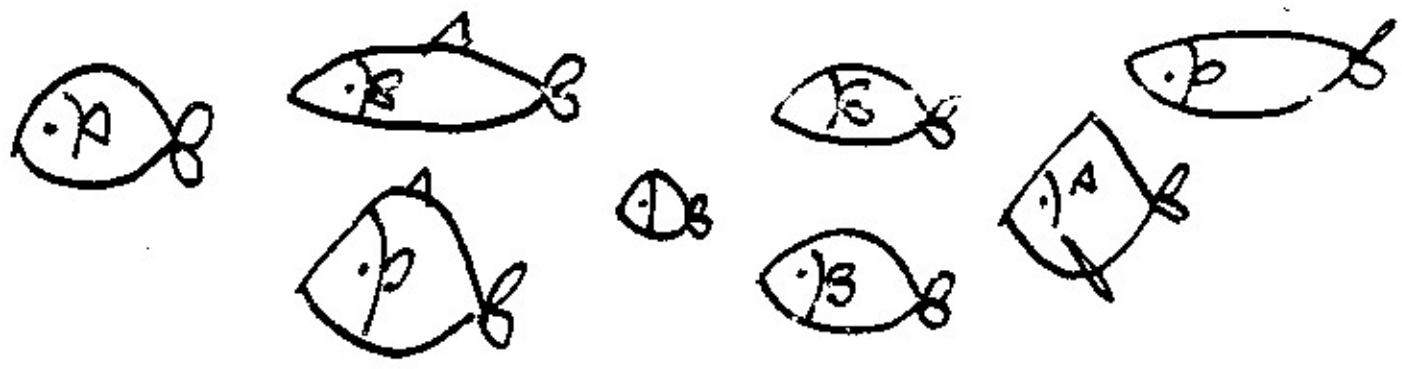

ในบ่อมีปลาอยู่ 8 ตัว ชาลีจับไปครึ่งหนึ่ง จะเหลือกี่ตัว

2.

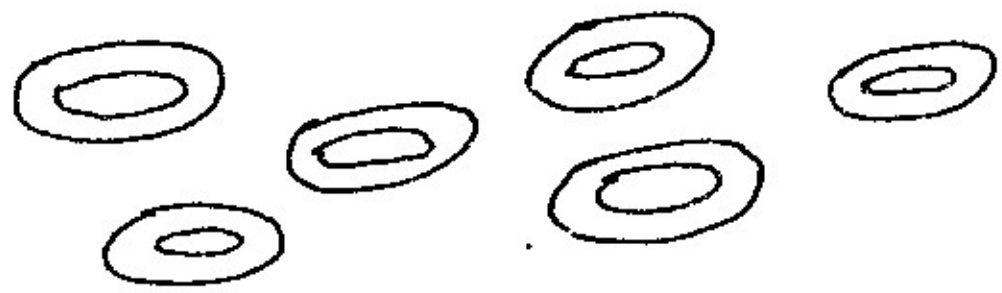

จาน 6 ใบ แตกเสียครึ่งหนึ่ง จะเหลือกี่ใบ

ตอบ.... .....

3.

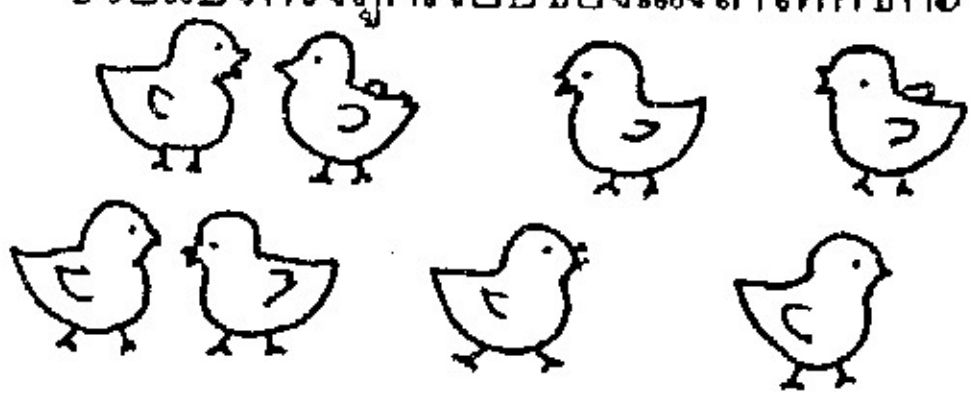

ช่วยแบ่งครึ่งลูกเจี๊ยบของแม่ไก่ให้ทีซีคะ นับว่าครึ่งหนึ่งมีกี่ตัว

ตอบ.....

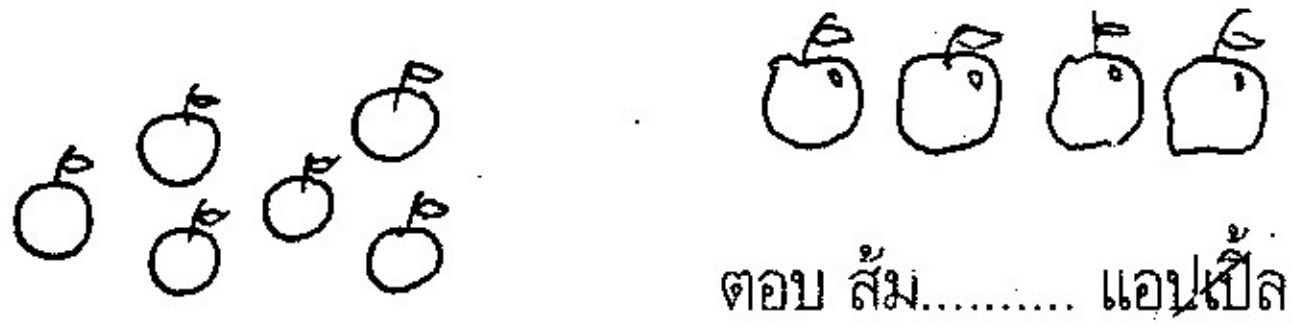

4 ช่วยแบ่งครึ่งแอปเปิ้ล และ ส้ม ว่าครึ่งหนึ่งของส้มและแอปเปิ้ลมีเท่าไหร่

ตอบ ส้ม..... แอปเปิ้ล.....

5. ผลไม้ชนิดใดเมื่อแบ่งครึ่งแล้วมีจำนวนมากกว่า

ตอบ..... .....

<u>เลขฝึกสมอง</u>

1.

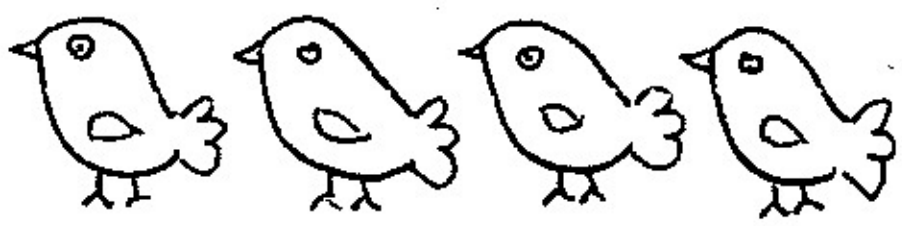

นกเกาะกิ่งไม้อยู่ 4 ตัว นับขารวมกันได้กี่ขา

ตอบ.....

2.

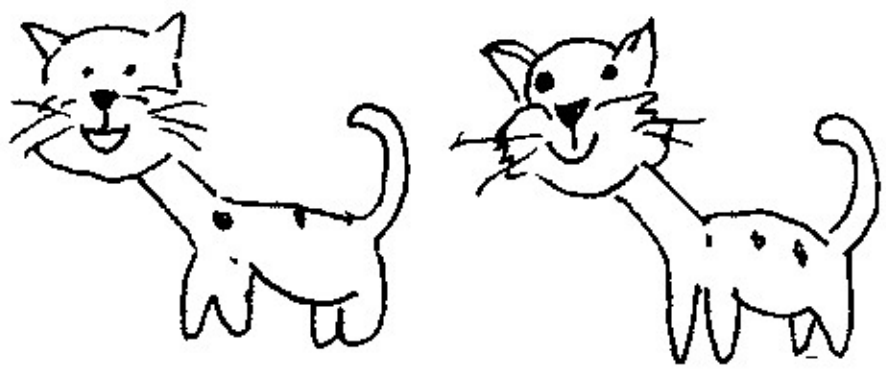

แมว 2 ตัว มีขากี่ขา

ตอบ.....

3.

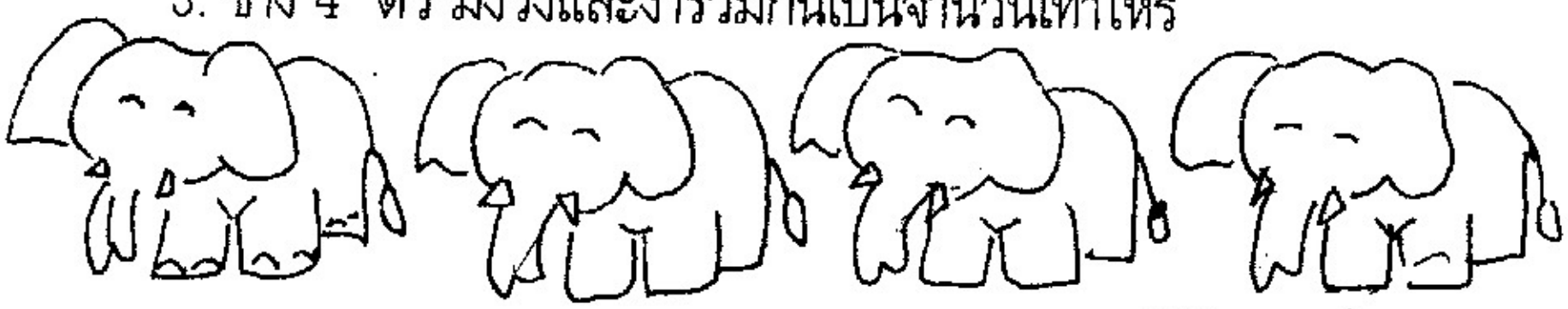

ช้าง 4 ตัว มีงวงและงารวมกันเป็นจำนวนเท่าไหร่

ตอบ.....

4.

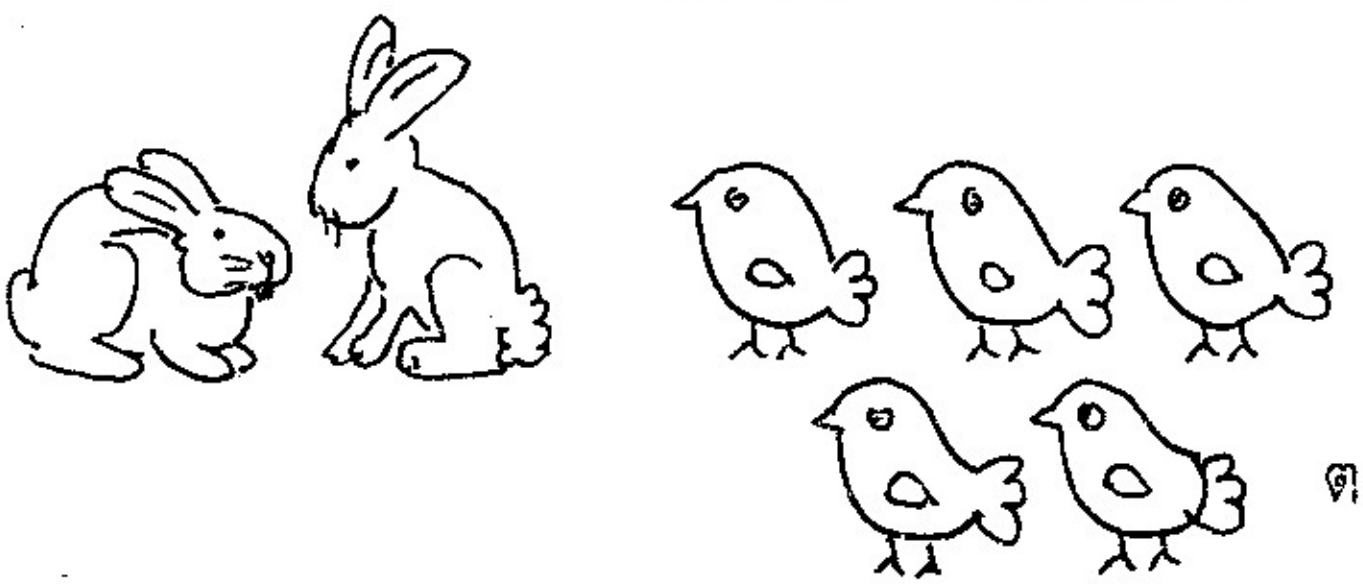

กระต่าย 2 ตัว กับนก 5 ตัว รวมกันมีขากี่ขา

ตอบ.....